د پوهنې وزارت

د تعلیمي نصاب د پراختیا، د ښوونکو د روزنې او د ساینس
د مرکز معینیت
د تعلیمي نصاب د پراختیا او درسي کتابونو د تالیف لوی ریاست

ریاضي ۱۱

ټولګی

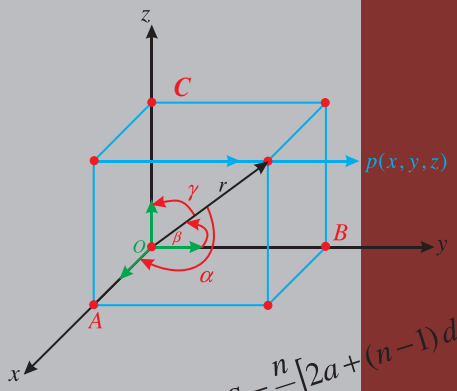

$$S = \frac{n}{2}[2a + (n-1)d]$$

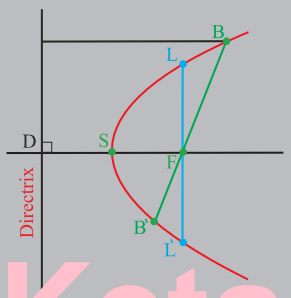

ریاضي ۱۱ ټولګی

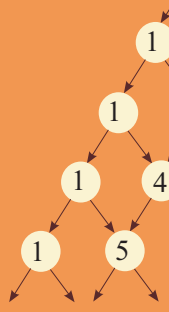

ـه لري. پیرودل
ونکو سره به یې

د چاپ کال: ۱۳۹۰

Ketabton.com

د پوهنې وزارت

د تعلیمي نصاب د پراختیا، د ښوونکو د روزنې او

د ساینس د مرکز معینیت

د تعلیمي نصاب د پراختیا او درسي کتابونو د تالیف

لوی ریاست

ریاضي ۱۱

ټولګی

د چاپ کال: ۱۳۹۰ هـ. ش.

(c) ketabton.com: The Digital Library

لیکوالان:

- پوهنمل طلاباز حبیب زی د پوهنې وزارت د درسي کتابونو د تألیف د پروژې غړی
- مهریه ناصر د پوهنې وزارت د درسي کتابونو د تألیف د پروژې غړې
- پوهندوی خالقداد فیروزکوهي د پوهنې وزارت د درسي کتابونو د تألیف د پروژې غړی
- د مؤلف مرستیال محمد خالد ستوری(ځدرانې) د تعلیمي نصاب د پراختیا او درسي کتابونو د تألیف علمي غړی

ژباړونکي:

- سرمؤلف نظام الدین د تعلیمي نصاب د پراختیا او درسي کتابونو د تألیف علمي غړی
- پوهنمل طلاباز حبیب زی د پوهنې وزارت د درسي کتابونو د تألیف د پروژې غړی
- د مؤلف مرستیال محمد خالد ستوری(ځدرانې) د تعلیمي نصاب د پراختیا او درسي کتابونو د تألیف علمي غړی
- مختار نوید د تعلیمي نصاب د پراختیا او درسي کتابونو د تألیف علمي غړی

علمي او مسلکي ایډیټ:

- ډاکټر عطاء الله واحدیار د پوهنې وزارت ستر سلاکار او د نشراتو رئیس.
- حبیب الله راحل د پوهنې وزارت سلاکار د تعلیمي نصاب د پراختیا په لوی ریاست کې.
- د مؤلف مرستیال محمد خالد ستوری(ځدرانې) د تعلیمي نصاب د پراختیا او درسي کتابونو د تألیف علمي غړی

د ژبې ایډیټ:

- محمد قدوس ذکوخیل

دیني، سیاسي او کلتوري کمیټه:

- مولوي عبدالوکیل د اسلامي تعلیماتو علمي غړی.
- حبیب الله راحل د پوهنې وزارت سلاکار د تعلیمي نصاب د پراختیا په لوی ریاست کې.

د څارنې کمیټه:

- دکتور اسدالله محقق د تعلیمي نصاب د پراختیا، د ښوونکو د روزنې او د ساینس مرکز معین
- دکتور شېر علي ظریفي د تعلیمي نصاب د پراختیا د پروژې مسؤول
- د سرمؤلف مرستیال عبدالظاهر گلستاني د تعلیمي نصاب د پراختیا او درسي کتابونو د تالیف لوی رئیس

طرح او ډیزاین:

ولید «نوید» نسیمي

(c) ketabton.com: The Digital Library

بسم الله الرحمن الرحيم

(c) ketabton.com: The Digital Library

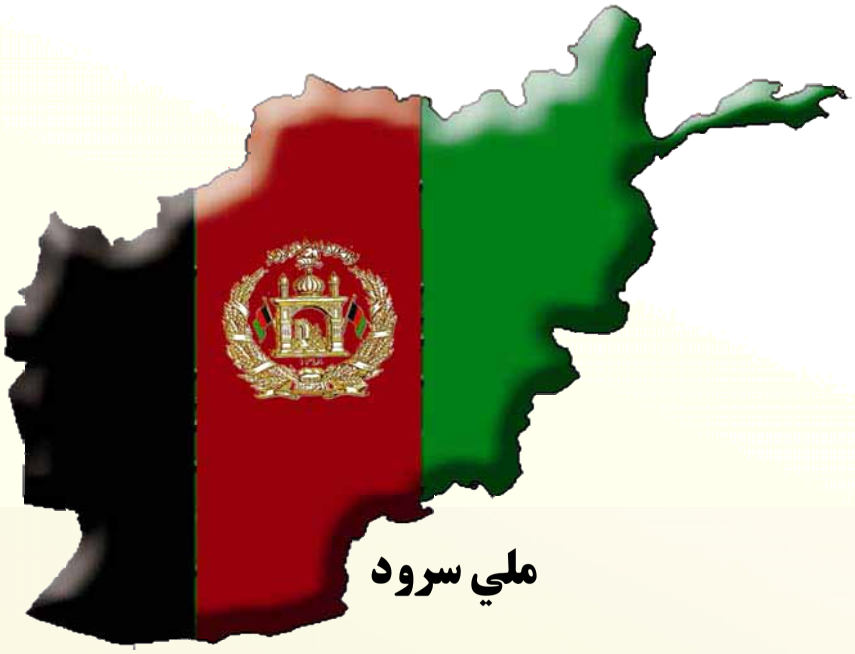

ملي سرود

دا وطـــن افغانـــستان دی دا عـــزت د هـــر افغـــان دی

کـور د سـولې کـور د تـورې هـــر بچـــی یـــې قهرمـــان دی

دا وطـــن د ټولـــو کـــور دی د بلوڅـــــــو د ازبکـــــــو

د پـــښتـــون او هـــزاره وو د ترکمنـــــــو د تاجکـــــــو

ورســـره عـــرب، ګوجـــر دي پامیـــــریان، نورستانیـــــان

براهـــوي دي، قزلبـــاش دي هـــم ایمـــاق، هـــم پـــشه یـــان

دا هیـــواد بـــه تـــل ځلیـــږي لکـــه لمـــر پـــر شـــنه آسمـــان

پـــه سینـــه کـــې د آسیـــا بـــه لکـــــه زړه وي جـــــاویدان

نـــوم د حـــق مـــودی رهبـــر وایـــو الله اکبـــر وایـــو الله اکبـــر

(c) ketabton.com: The Digital Library

بسم الله الرحمن الرحیم

د پوهنې د وزیر پېغام

ګرانو ښوونکو او زده کوونکو،

ښوونه او روزنه د هر هېواد د پراختیا او پرمختګ بنسټ جوړوي. تعلیمي نصاب د ښوونې او روزنې مهم توکی دی چې د معاصر علمي پرمختګ او ټولنې د اړتیاوو له مخې رامنځته کیږي. څرګنده ده چې علمي پرمختګ او ټولنیزې اړتیاوې تل د بدلون په حال کې وي. له دې امله لازمه ده چې تعلیمي نصاب هم علمي او رغنده انکشاف ومومي. البته نه ښایي چې تعلیمي نصاب د سیاسي بدلونونو او د اشخاصو د نظریو او هیلو تابع شي.

دا کتاب چې نن ستاسو په لاس کې دی، پر همدې ارزښتونو چمتو او ترتیب شوی دی. علمي ګټورې موضوعګانې پکې زیاتې شوې دي. د زده کړې په بهیر کې د زده کوونکو فعال ساتل د تدریسي پلان برخه ګرځیدلې ده.

هیله من یم دا کتاب له لارښوونو او تعلیمي پلان سره سم د فعالې زده کړې د میتودونو د کارولو له لارې تدریس شي او د زده کوونکو میندې او پلرونه هم د خپلو لوړو او زامنو په باکیفیته ښوونه او روزنه کې پرله پسې ګډه مرسته وکړي چې د پوهنې د نظام هیلې ترسره شي او زده کوونکو او هېواد ته ښې بریاوې ور په برخه کړي.

پر دې ټکي پوره باور لرم چې زموږ ګران ښوونکي د تعلیمي نصاب په رغنده پلي کولو کې خپل مسؤولیت په ریښتوني توګه سرته رسوي.

د پوهنې وزارت تل زیار کاږي چې د پوهنې تعلیمي نصاب د اسلام د سپېڅلي دین له بنسټونو، د وطن دوستی د پاک حس په ساتلو او علمي معیارونو سره سم د ټولنې د څرګندو اړتیاوو له مخې پراختیا ومومي.

په دې ډګر کې د هېواد له ټولو علمي شخصیتونو، د ښوونې او روزنې له پوهانو او د زده کوونکو له میندو او پلرونو څخه هیله لرم چې د خپلو نظریو او رغنده وړاندیزونو له لارې زموږ له مؤلفانو سره د درسي کتابونو په لا ښه تألیف کې مرسته وکړي.

له ټولو هغو پوهانو څخه چې د دې کتاب په چمتو کولو او ترتیب کې یې مرسته کړې، له ملي او نړیوالو درنو مؤسسو، او نورو ملګرو هېوادونو څخه چې د نوي تعلیمي نصاب په چمتو کولو او تدوین او د درسي کتابونو په چاپ او وېش کې یې مرسته کړې ده، مننه او درناوی کوم.

ومن الله التوفیق

فاروق وردګ

د افغانستان د اسلامي جمهوریت د پوهنې وزیر

(c) ketabton.com: The Digital Library

لړلیک

سرلیک	مخونه
لومړی څپرکی مخروطي مقاطع	
• مخروطي مقاطع	۳
• بیضوي	۵
• د بیضوي معادله	۹
• د بیضوي معادله چې مرکز یې یو کیفي ټکی وي	۱۳
• پارابولا	۱۷
• د پارابولا معادله	۱۹
• د هغې پارابولا معیاري معادله چې راس یې یو اختیاري ټکي وي	۲۳
• هایپربولا	۲۷
• د هایپربولا معادله	۲۹
• د هغې هایپربولا معادله چې مرکز یې یو اختیاري ټکی وي	۳۳
• دیوې کرښې مو قعیت نظرمخروطي مقاطعو ته	۳۷
• د څپرکي مهم ټکي	۴۱
• د څپرکي پوښتنې	۴۴
دویم څپرکی مثلثات	
• د ساین قانون	۴۹
• د کوساین قانون	۵۵
• د ټانجنټ قانون	۵۹
• مثلثاتي مطابقتونه	۶۳
• مثلثاتي معادلې	۶۹
• دویمه درجه مثلثاتي معادلې	۷۵
• د دوه مجهوله مثلثاتي معادلو یا سیستمونوحل	۷۹
• د څپرکي مهم ټکي	۸۹
• د څپرکي پوښتنې	۹۱

(c) ketabton.com: The Digital Library

دریم څپرکی فضايي هندسه

- اساسي مفاهیم او اکسیومونه ۹۵
- په درې بُعدې فضا کې کرښه او مستوي ۹۷
- په فضا کې موازي مستقیمونه ۱۰۱
- په فضا کې د دوو مستقیمو کرښو تر منځ زاویه ۱۰۳
- په فضا کې موازي مستقیمونه او موازي مستوي‌گانې ۱۰۵
- په فضا کې متعامدې مستقیمې کرښې او مستوي‌گانې ۱۰۷
- په فضا کې موازي مستوي‌گانې ۱۰۹
- د څپرکي مهم ټکي ۱۱۱
- د څپرکي پوښتنې ۱۱۳

څلورم څپرکی ترادفونه

- ترادفونه ۱۱۷
- حسابي ترادف ۱۱۹
- هندسي ترادف ۱۲۷
- د ترادفونو قسمي مجموعه ۱۳۳
- د حسابي ترادف د n لومړیو حدونو قسمي مجموعه ۱۳۷
- د یوه هندسي ترادف د n حدونو د جمعې حاصل ۱۴۱
- لایتناهي هندسي سلسلې ۱۴۳
- د څلورم څپرکي مهم ټکي ۱۴۷
- د څپرکي پوښتنې ۱۴۹

پنځم څپرکی لوگاریتم

- اکسپوننشیل تابع گانې ۱۵۳
- لوگاریتم ۱۵۷
- لوگاریتمي تابع گانې ۱۵۹
- معمولي لوگاریتم ۱۶۳
- د لوگاریتم قوانین ۱۶۷
- د لوگاریتم د قاعدې اړول په بله قاعده ۱۷۱
- کرکټرستیک او مانتیس ۱۷۵
- د لوگاریتم جدول ۱۷۹
- انتي لوگاریتم ۱۸۳
- خطي انټرپولېشن ۱۸۵
- د لوگاریتمي او اکسپوننشیل معادلو حل ۱۸۹
- دریاضیکی عملیوپه سرته رسولوکې له لوگاریتم څخه کار اخېستنه ۱۹۳
- د څپرکي مهم ټکي ۱۹۷
- د څپرکي پوښتنې ۱۹۹

(c) ketabton.com: The Digital Library

شپږم څپرکی متریکسونه

- متریکسونه ۲۰۵
- د متریکسونو ډولونه ۲۰۹
- د متریکسونو جمع او تفریق ۲۱۳
- په متریکس کې د سکالر ضرب ۲۱۵
- د دوو متریکسونو ضرب ۲۱۷
- د یوه متریکس ترانسپوز متریکس ۲۲۱
- دیترمینانت ۲۲۳
- د دیترمینانت خاصیتونه ۲۲۷
- د 2×2 مرتبې متریکسونو ضربي معکوس ۲۲۹
- له معکوس متریکس څخه په کاراخېستني د خطي معادلو د سیستم حل ۲۳۱
- د خطي معادلو د سیستم حل د کرامر په طریقه ۲۳۵
- د معادلو د سیستم حل د ګوس(Gouse) په طریقه ۲۳۹
- د شپږم څپرکي مهم ټکي ۲۴۳
- د څپرکي پوښتنې ۲۴۵

اووم څپرکی وکتورونه

- د وضیعه کمیتونو په قایم سیستم کې وکتورونه ۲۴۹
- د دوو ټکو ترمنځ واټن او منځنی ټکی ۲۵۱
- وکتورونه په سطح او فضا کې ۲۵۳
- په درې بعدي فضا کې د ټکي مختصات ۲۵۵
- د یوه وکتور د جهت زاویې او کوساینونه ۲۵۹
- د دوو وکتورونو د سکالري ضرب حاصل ۲۶۱
- د وکتوري ضرب حاصل ۲۶۵
- د څپرکي مهم ټکي ۲۷۵
- د څپرکي پوښتنې ۲۷۷

(c) ketabton.com: The Digital Library

اتم څپرکی احصایه

- دبدلونونو ضریب ۲۸۱
- په نورمال منحني کې پراګنده‌ګي(تېتوالی) ۲۸۳
- دنورمال توزیع دډول شاخصونه ۲۸۵
- څو متحوله ټولنې ۲۸۷
- د پراګنده ګي ګراف ۲۸۹
- پیوستون او دپیوستون ضریب ۲۹۱
- د خطي میلان معادله ۲۹۵
- د اتم څپرکي مهم ټکي ۲۹۹
- د څپرکي پوښتنې ۳۰۱

نهم څپرکی احتمالات

- پرموټیشن یا ترتیب ۳۰۵
- ترکیب یا کمبینیشن ۳۰۹
- ترکیب ۳۱۱
- تبدیل ۳۱۳
- د بینوم قضیه ۳۱۷
- دوه جمله یي احتمال ۳۱۹
- د څپرکي مهم ټکي ۳۲۳
- د څپرکي پوښتنې ۳۲۴

(c) ketabton.com: The Digital Library

لومړی څپرکی

مخروطي مقاطع

(c) ketabton.com: The Digital Library

(c) ketabton.com: The Digital Library

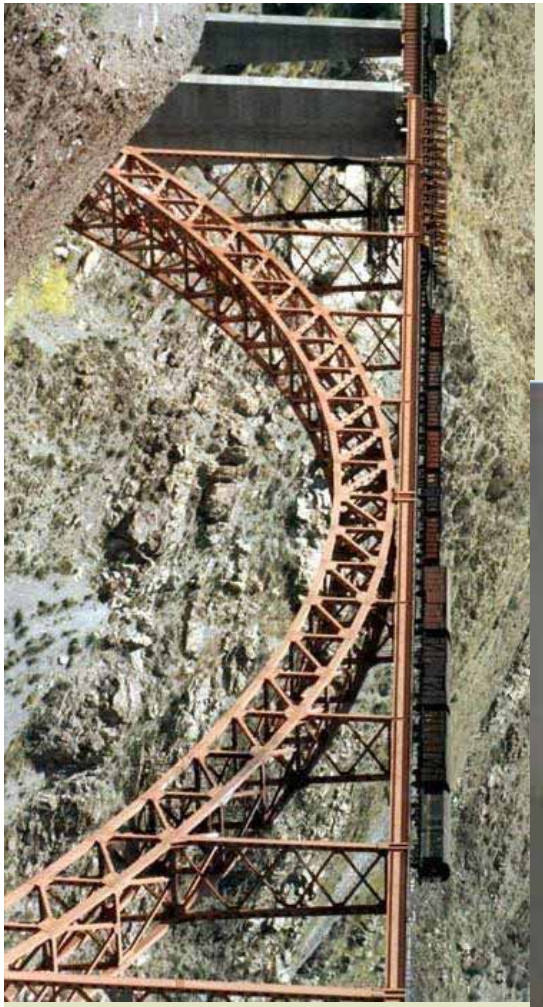

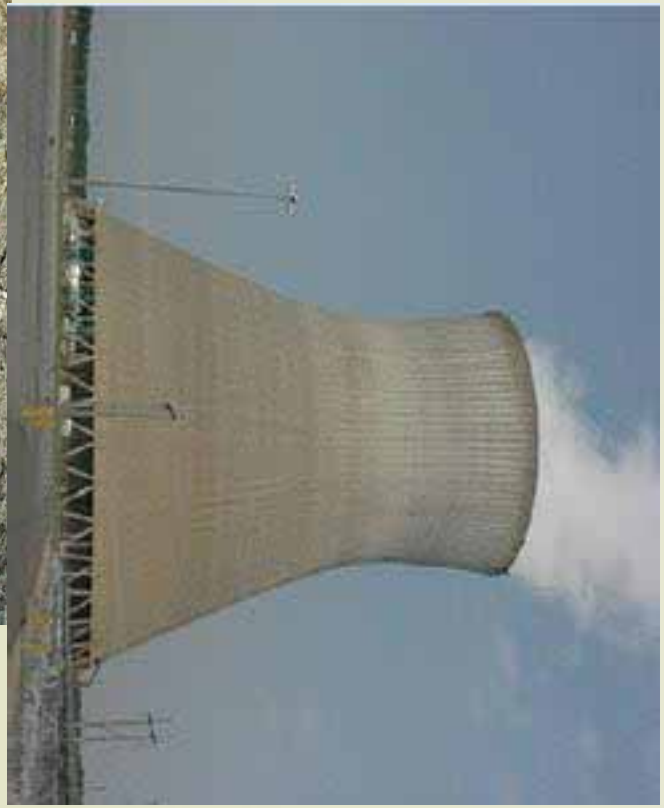

مخروطي مقاطع

sections of Conic

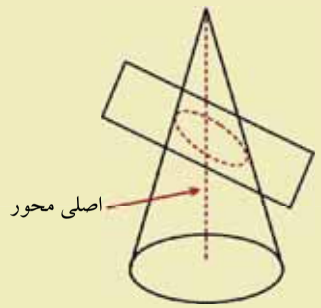

آیا ویلای شئ چې د یوې مستوي او مخروط د تقاطع له گډ فصل څخه څه ډول منحنې گانې په لاس راځي.

د مخروطي مقاطعو تعریف

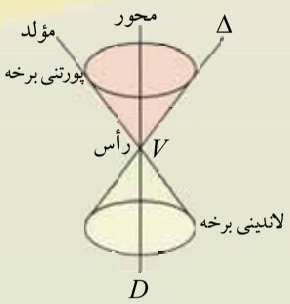

د Δ او D دوه مستقیم خطونه داسې په پام کې نیسو چې یو بل د V په ټکې کې قطع (پرې) کړي. که چیرې د D خط ثابت او د Δ خط د هغه په چاپیرو څرخیږي، له دې څرخولو څخه په فضا کې دوه شکلونه چې یو یې د V (ټکې) پورته او بل یې د V د ټکي کښته خواته جوړیږي. هر یو یې مخروط دی، لکه مخامخ شکل د D مستقیم خط د مخروط محور او د Δ

مستقیم خط د هغه مولد دی. د یوې مستوي په واسطه د یوه مخروط قطع کول مختلف حالتونه لري چې مختلفې منحني گانې منځ ته راځي چې مخروطي مقاطع بلل کیږي. په راتلونکې کې به هر یو په تفصیل سره ولوستل شي.

فعالیت

- یو مخروط د مستوي په واسطه داسې قطع کړئ چې مستوي د مخروط په اصلي محور باندې عمود او یا له قاعدو سره موازي وي، ویلاي شئ، گډ فصل یې څه ډول منحني ده؟
- یو مخروط د یوې مستوي په واسطه داسې قطع کړئ چې د مستوي او مخروط له اصلي محور سره یې زاویه قایمه نه وي (نسبت اصلي محور ته مایل)، گډ فصل یې څه ډول منحني ده؟
- یو مخروط د یوې مستوي په واسطه داسې قطع کړئ چې مستوي د مخروط له مولد سره موازي وي، تقاطع یا گډ فصل یې څه ډول منحني ده؟
- دوه مخروطه چې راسونه یې سر په سر (منطبق) او قاعدې یې موازي وي، د یوې متسوي په واسطه چې اصلي محور سره موازي وي قطع کړئ. ویلای شئ چې له گډ فصل څخه یې څه ډول منحني په لاس راځي؟
- یو مخروط د یوې مستوي په واسطه داسې قطع کړئ چې مستوي د مخروط اصلي محور په بر کې ولري، تقاطع یا گډ فصل یې څه ډول هندسي شکل دی؟

(c) ketabton.com: The Digital Library

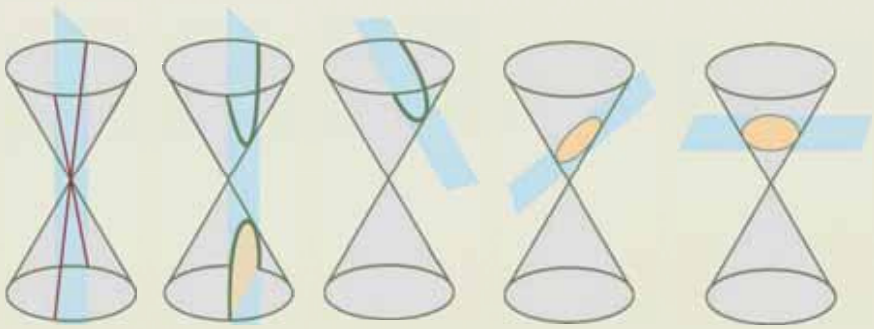

له پورته فعالیت څخه لاندې پایله په لاس راځي:

دایره　　الپس　　پارابولا　　هایپرابولا　　متقاطع کرښې

پایله:

- که چېرې مستوي یو مخروط داسې قطع کړي چې مستوي د مخروط په اصلي محور عمود او یا موازي له قاعدو سره وي، نو ګډ فصل یې یوه دایره ده.
- که چېرې مستوي مخروط داسې قطع کړي چې مستوي اومخروط له اصلي محور سره یې زاویه قایمه نه وي، (مایل) لاس ته راغلي شکل الپس (Ellipse) یا بیضوي ده.
- که چېرې یوه مستوي یو مخروط داسې قطع کړي وي چې اصلي محور ته موازي او هغه په برکې ونه لري، نو په دې حالت کې د هغوی له ګډ فصل څخه پارابولا (Parabola) په لاس راځي.
- که چېرې یوې مستوي دوه سر په سر یا څوکه په څوکه مخروطونه چې اصلي محور ته موازي وي قطع کړي وي، له ګډ فصل څخه یې هایپربولا (Hyperbola) په لاس راځي.
- که چېرې یوه مستوي اصلي محور په برکې ولري، نو ګډ فصل یې له دوو متقاطع کرښو څخه عبارت دی. چې هر یو یې په پورته شکلونو کې ښودل شوي دي.

پوښتنې

1- د پورتني شکل په پام کې نیولو سره، د مستوي او مخروط هغه متقاطع حالت رسم کړئ چې ګډ فصل یې یوه دایره او یا یو ټکی وي.

2- که چېرې یوه مستوي دوه څوکه په څوکه مخروطونه داسې قطع کړي چې د دواړو مخروطونو اصلي محورونه په برکې ولري، ګډ فصل یې څه ډول هندسي شکل دي؟

3- د یوې مستوي او مخروط ګډ فصل په کوم حالت کې یوه کرښه ده؟ په دې حالت کې شکل رسم کړئ؟

(c) ketabton.com: The Digital Library

بیضــوي

Ellipse

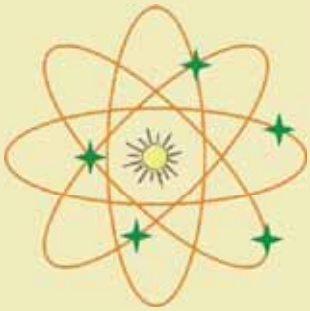

د سیارو حرکت د لمر په شاوخوا یا شمسي نظام څه ډول منحني ګانې جوړوي؟

فعالیت

- د یوې سپینې کاغذي پاڼې پر مخ دوه ستنې په یوه معین ا و ثابت واټن سره د F او F′ په دوو ټکو کې وټومبئ.

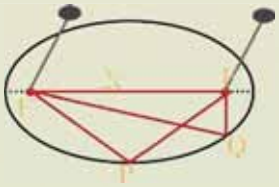

- د یو تار څوکې چې اوږدوالی یې د $\overline{FF'} = 2c$ څخه زیات دي، په دواړو ستنو کې وتړئ، د لاندې شکل په پام کې نیولو سره یو پنسل د تار په غاړه د ستنو په شاوخوا وخرخوئ.

- هغه شکل چې د یوې بشپړې دورې په لاس راځي څه ډول منحني ده؟

له پورته فعالیت څخه لاندې پایله بیانولای شو:

پایله: هغه شکل چې ددوو ستنو تر منځ د معین او ثابت واټن په اندازه د تار په غاړه د پنسل له څرخولو څخه په لاس راځي، د الپس منحني بلل کیږي، د F او F′ ټکي د الپس د محراقونو په نامه یادیږي.

فعالیت

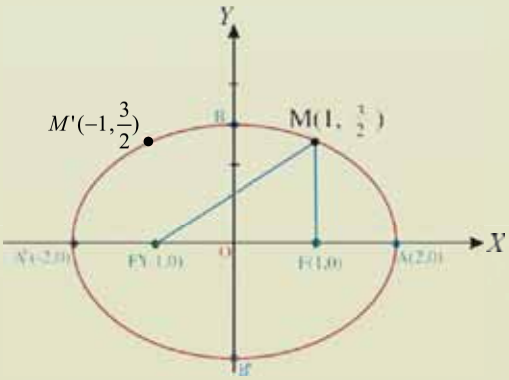

- په مخامخ شکل کې د F،F′، M،M′، A′ او A ټکو مختصات درکړل شوي، د دوو ټکو ترمنځ د فاصلې د پیدا کولو له فارمول څخه په کار اخیستنې د $|MF'|$، $|MF|$ او $|AA'|$ اوږدوالی پیدا کړی او بیا د $|AA'|$ او $|MF| + |MF'|$ اوږدوالی یو له بل سره پرتله کړئ.

(c) ketabton.com: The Digital Library

- د $M'(-1,\frac{3}{2})$ ټکی د الپس په محیط باندې په نښه او همدارنګه د M′ ټکی هم په پام کې ونیسئ.
- وروسته د $|M F|+|M F'|$ او $|M' F|+|M' F'|$ قیمتونه یو له بله سره پرتله کړئ.

له پورتني فعالیت څخه لاندې تعریف بیانولای شو:

تعریف: په یوه مستوي کې د ټولو هغو ټکو هندسي محل چې له دوو ځای پر ځای ټکو څخه یې د فاصلو د جمعې حاصل تل مساوي یا ثابت اوږدوالی ولري، بیضوي بلل کیږي، مستقر ټکی چې په F او F′ تورو ښودل شوي، د الپس محراقونه او A', A د الپس راسونه چې $AA'=2a$ ثابت اوږدوالی دی.

$$|M' F|+|M' F'|=2a \quad , \quad |M F|+|M F|=2a$$

$$|M' F|+|M' F'|=|M F|+|M F'|=2a$$

د الپس قطرونه او راسونه:

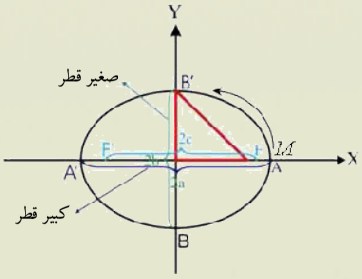

الپس بې شمېره قطرونه لري، لوی یې کبیر قطر یا اوږد قطر چې له محراقونو څخه تیریږي او بیضوي په دوو ټکو د A', A کې قطع کوي، د کبیر قطر یا Major axis په نامه او کوچنی قطر یې د FF′ د نیمایي په ټکي عمود دی چې د صغیر قطر یا Minor axis په نامه یادیږي. د A, A' او B, B' ټکی د الپس راسونه دي، کبیر قطر په A, A' چې اوږدوالی یې یعنې $AA'=2a$ او صغیر قطر په B, B' چې اوږدوالی یې $BB'=2b$ دی، ښودل کیږي.

یادداښت

که چېرې د M ټکی د صغیر قطر په راسونو یعنې په B یا B′ باندې منطبق شي، په دې صورت کې له پورته شکل څخه لیکلای شو: $\overline{MF}=\overline{MF'}$

له بلې خوا پوهیږو چې:

$$|MF|+|MF'|=2a$$

$$2\overline{MF}=2a$$

$$\overline{MF}=a$$

(c) ketabton.com: The Digital Library

د محراقونو او قطرونو ترمنځ رابطه:

د محراقونو او قطرونو ترمنځ اړيکي د فيثاغورث د قضيې له مخې ليکلای شو:

$$a^2 = b^2 + c^2$$

$$c^2 = a^2 - b^2$$

$$c = \pm\sqrt{a^2 - b^2}$$

د الپس تناظري مرکز او تناظري محور:

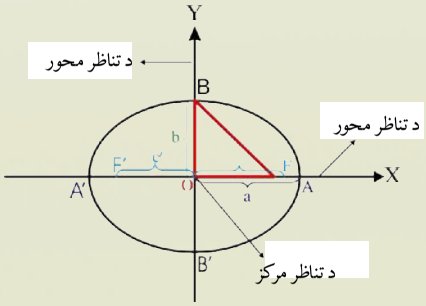

الپس دوه تناظري محورونه لري چې يو يې لوی محور د $A\ A'$ پر قطر باندې منطبق دی چې محراقي محور هم بلل کيږي او بل يې کوچنی تناظري محور چې د $B\ B'$ پر قطر باندې منطبق دی.

د دې دواړو محورونو د تقاطع ټکی د الپس تناظري مرکز بلل کيږي او په (O) سره ښودل کيږي.

$$\overline{OA} = \overline{OA'} = a$$

$$\overline{OB} = \overline{OB'} = b$$

$$\overline{OF} = \overline{OF'} = c$$

عن المرکزيت (Eccentricity): د يوې بيضوي شکل د عن المرکزيت په واسطه ټاکل کيږي عن المرکزيت د محراق او لوی محور له نسبت څخه عبارت دی، د بيضوي عن المرکزيت په e سره ښودل کيږي او د $e = \frac{c}{a}$ په شکل تعريف شوی دی.

$$e = \frac{2c}{2a} = \frac{c}{a}$$

پوهيږو چې په هره بيضوي کې $0 < c < a$ دی، نو $0 < e < 1$ کيږي. د بيضوي د عن المرکزيت او قطرونو تر منځ داسې رابطه شته $e = \sqrt{1 - \frac{b^2}{a^2}}$

زده‌کوونکي دې د قطرونو او محورونو ترمنځ د رابطې په کارونې سره نوموړي رابطه په لاس راوړي.

(c) ketabton.com: The Digital Library

یادونه: که چیرې د e قیمت صفر ته نژدې شي، محراقونه یې د مرکز خوا ته نژدې کیږي. دلته بیضوي تقریباً دایروي شکل غوره کوي. که چیرې e د 1 عدد ته نژدې شي، په دې صورت کې محراقونه د قطرونو د راسونو خواته نژدې کیږي چې یو اوږد شکل غوره کوي، د بیضوي په ډیرو مسایلو کې د عن المرکزیت څخه کار اخیستل کیږي.

پوښتنې

1 – که چیرې په بیضوي کې د کبیر قطر او صغیر قطر اوږدوالی یو له بل سره مساوي وي، څه ډول منحنی په لاس راځي؟

2 – که چیرې د بیضوي عن المرکزیت $\frac{2}{3}$ وي، په دې صورت کې د کبیر قطر او صغیر قطر نسبت پیدا کړئ.

(c) ketabton.com: The Digital Library

د بیضوي معادله

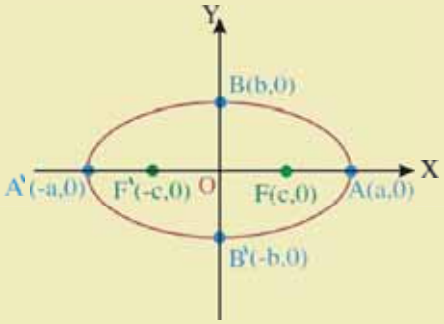

آیا د هغې بیضوي معادله چې مرکز یې د وضعیه کمیاتو په مبدا کې وي، پیدا کولای شئ؟

فعالیت

- داسې بیضوي رسم کړی چې مرکز یې د وضیعه کمیاتو په مبدا کې وي او محراقونه یې د x د محور په مخ وټاکئ.
- د $M(x,y)$ یو اختیاري ټکی، د بیضوي پر محیط باندې وټاکئ او هغه له محراقونو سره ونښلوئ.
- د بیضوي د تعریف رابطه نظر د M ټکی ته ولیکئ.
- د M او F د ټکو ترمنځ واټن او همدارنګه د M او F′ د ټکو ترمنځ واټن پیدا کړئ او د دوو ټکو ترمنځ د فاصلې د پیدا کولو له فارمول څخه په کار اخیستنې د بیضوي معادله په لاس راوړئ.

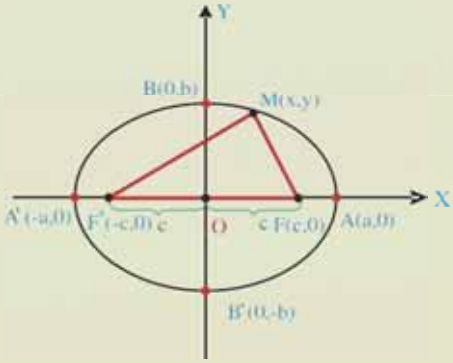

ثبوت لومړی حالت: موږ لرو:

$$|MF|+|MF'|=2a$$

$$\sqrt{(x-c)^2+(y-0)^2}+\sqrt{(x+c)^2+(y-0)^2}=2a$$

$$\sqrt{(x-c)^2+y^2}+\sqrt{(x+c)^2+y^2}=2a$$

یا:

$$\sqrt{(x-c)^2+y^2}=2a-\sqrt{(x+c)^2+y^2}$$

د دواړو خواوو له مربع کولو وروسته لیکو چې:

$$(x-c)^2+y^2=4a^2-4a\sqrt{(x+c)^2+y^2}+(x+c)^2+y^2$$

$$x^2-2cx+c^2+y^2=4a^2-4a\sqrt{(x+c)^2+y^2}+x^2+2cx+c^2+y^2$$

$$x^2-2cx+c^2+y^2-4a^2-x^2-2cx-c^2-y^2=-4a\sqrt{(x+c)^2+y^2}$$

$$-4cx-4a^2=-4a\sqrt{(x+c)^2+y^2}\quad /\div(-4)$$

(c) ketabton.com: The Digital Library

یا $a^2+cx=a\sqrt{(x+c)^2+y^2}$

د پورته رابطې دواړه خواوې بیا مربع کوو او لیکو:

$$(a^2+cx)^2=(a\sqrt{(x+c)^2+y^2})^2$$
$$a^4+2a^2cx+c^2x^2=a^2[(x+c)^2+y^2]$$
$$a^4+2a^2cx+c^2x^2=a^2(x^2+2cx+c^2+y^2)$$
$$a^4+2a^2cx+c^2x^2=a^2x^2+2a^2cx+a^2c^2+a^2y^2$$
$$a^4+c^2x^2-a^2x^2-a^2c^2-a^2y^2=0$$
$$a^2x^2+a^2c^2+a^2y^2-c^2x^2-a^4=0$$
$$x^2(a^2-c^2)+a^2y^2=a^4-a^2c^2$$
$$x^2(a^2-c^2)+a^2y^2=a^2(a^2-c^2)$$

څرنګه چې $a^2=b^2+c^2$ دي، نو $b^2=a^2-c^2$ کیږي، په دې صورت کې پورته معادله په لاندې توګه لیکو:

$$x^2b^2+a^2y^2=a^2b^2 \quad / \div a^2b^2$$
$$\frac{x^2}{a^2}+\frac{y^2}{b^2}=1 \quad , \qquad a>b$$

پورتنۍ معادله دداسې بیضوي معادله را ښیي چې د محراقونو وضعیه کمیات یې $(-C,0),\ (C,0)$ او د x پر محور باندې واقع دي.

ثبوت دویم حالت: که چیرې د بیضوي محراقونه د y په محور باندې وي، په دې صورت کې د بیضوي معادله عبارت ده له: $\frac{y^2}{a^2}+\frac{x^2}{b^2}=1$

زده کوونکي دې بیضوي رسم، د اوږد قطر، لنډ قطر او محراقونو مختصات دې ولیکي.

لومړی مثال: که چیرې د y پر محور باندې د بیضوي د اوږد قطر اوږدوالی یعنې $|AA'|=6$ او لنډ قطر اوږدوالی یعنې $|BB'|=4$ واحده وي، د بیضوي معادله پیدا کړئ.

حل :

$$|AA'|=2a=6$$
$$2a=6 \quad \Rightarrow \quad a=3$$
$$|BB'|=2b=4 \quad \Rightarrow \quad b=2$$

اوس د a او b قیمتونه په عمومي معادله کې ایږدو او معادله لیکو: $\frac{x^2}{b^2}+\frac{y^2}{a^2}=1 \quad \Rightarrow \quad \frac{x^2}{4}+\frac{y^2}{9}=1$

(c) ketabton.com: The Digital Library

دویـم مثـال:کـه چیـرې د یـوې بیـضوي د اوږده قطـر اوږدوالـی $|AA'|=10$ او لنـډ قطـر اوږدوالـی یـې $|BB'|=8$ واحده وي، د بیضوي د اوږده او لنډ قطرونو د راسونو او محراقونو مختصات، محراقي فاصله، د عن‌المرکزیت قیمت پیدا او گراف یې رسم کړئ.

حل: پوهېږو چې:

$$|AA'|=2a=10 \quad \Rightarrow \quad a=\pm 5$$
$$|BB'|=2b=8 \quad \Rightarrow \quad b=\pm 4$$

لیدل کیږي چې $a>b$ دی، نو اوږد قطر یې د x پر محور باندې پروت دی، د اوږده قطر د راسونو مختصات له $A(5,0)$ او $A'(-5,0)$ څخه عبارت دي.

د لنډ قطر د راسونو مختصات له: $B(0,4)$ او $B'(0,-4)$ څخه عبارت دي.

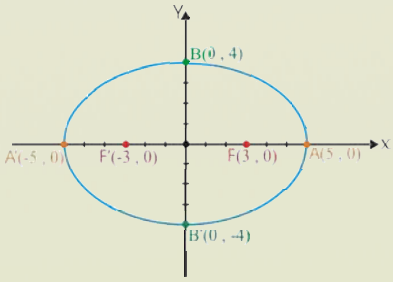

د محراقونو د مختصاتو د پیدا کولو لپاره د c قیمتونه پیدا کوو:

$$a^2=b^2+c^2$$
$$\Rightarrow (5)^2=(4)^2+c^2$$
$$c^2=a^2-b^2 \Rightarrow 5^2-4^2=25-16=9$$
$$c=\pm 3$$

د محراقونو مختصات له $F(3,0)$ او $F'(-3،0)$ څخه عبارت دي.

عن‌المرکزیت: $e=\frac{c}{a}=\frac{3}{5}$ دي

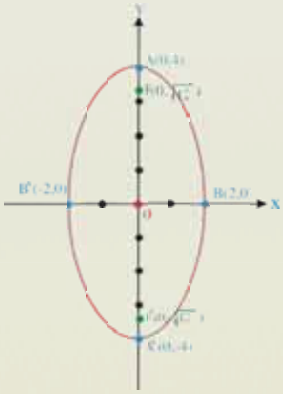

دریم مثال: د داسې بیضوي گراف رسم کړئ چې معادله یې $4x^2+y^2=16$ وي، د راسونو او محراقونو مختصات یې پیدا کړئ.

حل: د معادلې دواړه خواوې په 16 وېشو:

$$\frac{4x^2}{16}+\frac{y^2}{16}=\frac{16}{16}$$
$$\frac{x^2}{4}+\frac{y^2}{16}=1$$

د راسونو مختصات:

$$a^2=16 \quad \Rightarrow \quad a=\pm 4 \quad \Rightarrow \quad A(0،4) \;،\; A'(0\;،\;-4)$$
$$b^2=4 \quad \Rightarrow \quad b=\pm 2 \quad \Rightarrow \quad B(2،0) \;،\; B'(-2\;،\;0)$$

(c) ketabton.com: The Digital Library

د محراقونو مختصات:

$$c^2 = a^2 - b^2$$
$$c^2 = (4)^2 - (2)^2$$
$$c^2 = 16 - 4 = 12 \Rightarrow c = \pm\sqrt{12}$$
$$F(0,\sqrt{12}),\ F'(0,-\sqrt{12})$$

څلورم مثال: د بیضوي د محیط پر مخ د یوه ټکی مختصات $P(2,4)$ او د محراقونو مختصات یې له $F'(-3\sqrt{2},0), F(3\sqrt{2},0)$ څخه عبارت دي. د اوږده او لنډ قطر اوږدوالی یې پیدا کړئ.

حل: د بیضوي د تعریف له مخې لرو چې: $|PF| + |PF'| = 2a$

د PF او PF′ د فاصلو اوږدوالی پیدا کوو $|PF| = \sqrt{(2+3\sqrt{2})^2 + 4^2}$ او $|PF'| = \sqrt{(2-3\sqrt{2})^2 + 4^2}$

پورتني قیمتونه د تعریف په رابطه کې اېږدو:

$$\sqrt{(2+3\sqrt{2})^2 + 4^2} + \sqrt{(2-3\sqrt{2})^2 + 4^2} = 2a$$
$$\Rightarrow \sqrt{4+12\sqrt{2}+18+16} + \sqrt{4-12\sqrt{2}+18+16} = 2a$$
$$\Rightarrow \left(\sqrt{38+12\sqrt{2}} + \sqrt{38-12\sqrt{2}}\right)^2 = (2a)^2$$
$$38+12\sqrt{2} + 2\sqrt{(38+12\sqrt{2})(38-12\sqrt{2}} + 38 - 12\sqrt{2} = 4a^2$$
$$76 + 2\sqrt{1444-288} = 4a^2 \Rightarrow 76 + 2\cdot 34 = 4a^2$$
$$\Rightarrow 76 + 68 = 4a^2 \Rightarrow 144 = 4a^2 \ /\div 4$$
$$\Rightarrow 36 = a^2 \Rightarrow a = \pm 6$$
$$a^2 = b^2 + c^2 \Rightarrow 36 = b^2 = 18 \Rightarrow b = \pm 3\sqrt{2}$$
$$2a = 2\cdot 6 = 12$$
$$2b = 2\cdot 3\sqrt{2} = 6\cdot\sqrt{2}$$

پوښتنې

1 – لاندې معادلې په پام کې ونیسئ د اوږده قطر اوږدوالی د راسونو او محراقونو ترمنځ فاصله پیدا کړئ.

$a)\ \dfrac{x^2}{36} + \dfrac{y^2}{16} = 1$ $\qquad$ $b)\ \dfrac{x^2}{100} + \dfrac{y^2}{36} = 1$

2 – د هغې الپس معادله ولیکئ چې عن‌المرکزیت یې 0.8 وي.

(c) ketabton.com: The Digital Library

د هغې بیضوي معادله چې مرکز یې یو اختیاري ټکی وي

ایا دداسې بیضوي معادله پیدا کولای شو چې مرکز یې د وضعیه کمیاتو په مبدا کې نه وي؟

$$\frac{(x-h)^2}{a^2}+\frac{(y-k)^2}{b^2}=1$$

$$\frac{(x-h)^2}{b^2}+\frac{(y-k)^2}{a^2}=1$$

فعالیت

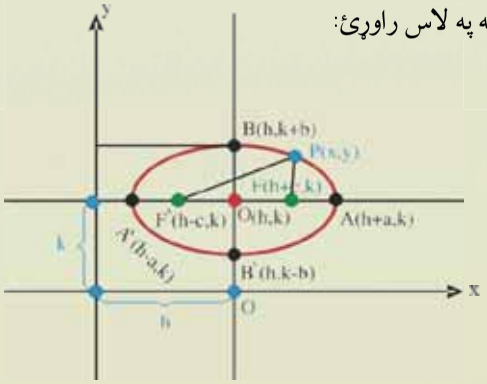

یوه بیضوي د وضعیه کمیاتو په سیستم کې رسم کړئ چې مرکز یې (h,k) او لوی قطر یې د x له محور سره موازي وي.

د $P(x,y)$ یو ټکی د بیضوي په محیط باندې په پام کې ونیسي او هغه له F او 'F سره ونښلوئ.

د بیضوي د مرکز مختصات (h,k) په پام کې نیولو سره د محراقونو F او 'F، راسونو A , A' او B',B وضعیه کمیات په شکل کې وښیاست.

د دوو ټکو تر منځ د فاصلې د پیدا کولو له فارمول څخه په کار اخیستنې او د بیضوي د تعریف د رابطې په کارونې سره معادله په لاس راوړئ:

$$\left|\overline{PF}\right|+\left|\overline{PF'}\right|=2a$$

$$\left|\overline{PF}\right|=\sqrt{[x-(h+c)]^2+(y-k)^2}$$

$$\left|\overline{PF'}\right|=\sqrt{[x-(h-c)]^2+(y-k)^2}$$

$$\sqrt{[x-(h+c)]^2+(y-k)^2}+\sqrt{[x-(h-c)]^2+(y-k)^2}=2a$$

یا:

$$\sqrt{[(x-h)-c]^2+(y-k)^2}=2a-\sqrt{[x-(h-c)]^2+(y-k)^2}$$

دواړه خواوې مربع او له اختصار وروسته لاندې رابطه په لاس راځي:

$$[x-(h+c)]^2+(y-k)^2=4a^2-4a\sqrt{[x-(h-c)]^2+(y-k)^2}+[(x-h)+c]^2+(y-k)^2$$

$$x^2-2x(h+c)+(h+c)^2=4a^2-4a\sqrt{[x-(h-c)]^2+(y-k)^2}+[(x-h)+c]^2$$

(c) ketabton.com: The Digital Library

$$x^2-2hx-2cx+h^2+2hc+c^2=4a^2-4a\sqrt{[x-(h-c)]^2+(y-k)^2}+x^2-2hx+h^2+2cx-2hc+c^2$$
$$4hc-4cx=4(a^2-a\sqrt{[x-(h-c)]^2+(y-k)^2})$$
$$hc-cx=a^2-a\sqrt{[x-(h-c)]^2+(y-k)^2}$$
$$c(h-x)-a^2=-a\sqrt{[x-(h-c)]^2+(y-k)^2}\quad /\div(-1)$$
$$c(x-h)+a^2=a\sqrt{[x-(h-c)]^2+(y-k)^2}$$

دواړه خواوې مربع او لیکو:

$$c^2(h-x)^2+2ca^2(x-h)+a^4=a^2[\{x-(h+c)\}^2+(y-k)^2]$$
$$c^2(x-h)^2+2ca^2(x-h)+a^4=a^2[(x-h)+c]^2+a^2(y-k)^2$$
$$c^2(x-h)^2+2ca^2(x-h)+a^4=a^2(x-h)^2+2a^2c(x-h)+a^2c^2+a^2(y-k)^2$$
$$c^2(x-h)^2-a^2(x-h)^2-a^2(y-k)^2=a^2c^2-a^4$$
$$(x-h)^2(c^2-a^2)-a^2(y-k)^2=a^2(c^2-a^2)$$
$$-(x-h)^2(a^2-c^2)-a^2(y-k)^2=-a^2(a^2-c^2)$$

څرنګه چې په بیضوي کې $a^2-c^2=b^2$ کېږي، نو لیکلای شو:

$$-b^2(x-h)^2-a^2(y-k)^2=-a^2b^2\quad /\ \div(-a^2b^2)$$
$$=\frac{(x-h)^2}{a^2}+\frac{(y-k)^2}{b^2}=1$$

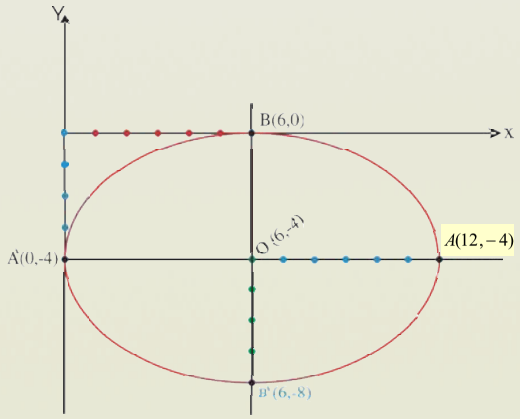

لومړی مثال: د یوې بیضوي د مرکز، محراقونو او اوږد قطر د انجامونو مختصات چې معادله یې $\frac{(x-6)^2}{36}+\frac{(y+4)^2}{16}=1$ ده، پیدا او ګراف یې رسم کړئ.

حل: څرنګه چې نوموړي معادله عمومي شکل لري، له دې امله د مرکز مختصات یې $(6,-4)$ ده، لوی محور یې د x له محور سره موازي دی.

$$a^2=36\Rightarrow a=\pm6$$
$$b^2=16\Rightarrow b=\pm4$$
$$c=\pm\sqrt{a^2-b^2}=\sqrt{36-16}=\sqrt{20}=\pm2\sqrt{5}$$

د A او A' مختصات عبارت دي له:

$$A(h+a\ ,\ k)=A(6+6،\ -4)=A(12،\ -4)$$
$$A'(h-a\ ,k)=A'(6-6،\ -4)=A'(0،\ -4)=A'(0،\ -4)$$

(c) ketabton.com: The Digital Library

د B او B' مختصات عبارت دي له:

$$B(h,k+b)=B(6,-4+4)=B(6,0)$$
$$B'(h,k-b)=B'(6,-4-4)=B'(6,-8)$$
$$F(h+c,k)=F(h+c,k)=(6+2\sqrt{5},-4)$$
$$F'(h-c,k)=F'(h-c,k)=(6-2\sqrt{5},-4)$$

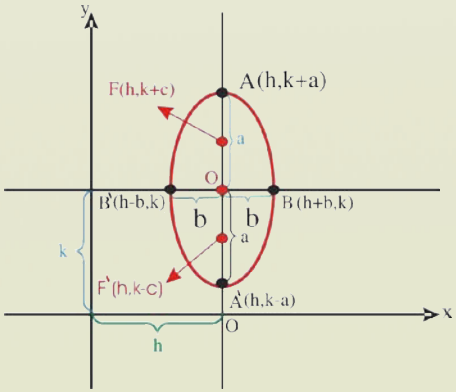

دویم حالت: که چېرې محراقي محور د y له محور سره موازي وي، په دې حالت کې معادله لاندې بڼه غوره کوي.

$$\frac{(y-k)^2}{a^2}+\frac{(x-h)^2}{b^2}=1$$
$$A(h\,,\,k+a)\,,\;A'(h,k-a)$$
$$B'(h-b\,,k)\,,\;B(h+b,k)$$
$$F'(h,k-c)\;,\;F(h\,,k+c)$$

د محراقونو او راسونو مختصات دې زده کوونکو ته دنده ورکړله شي.

یادونه: د $Ax^2+Cy^2+Dx+Ey+F=0$ معادله هم د بیضوي عمومي معادله ده، په داسې حال کې چې $A\neq C$ او هم علامه وي، یعنې $C>0$, $A>0$ یا $C<0$, $A<0$

دویم مثال: د $16x^2+25y^2-64x+50y-311=0$ معادله د بیضوي د معیاري معادلې په ډول ولیکئ.

حل: د مربع له بشپړولو څخه په کار اخیستنې سره یې په معیاري ډول بدلوو .

$$16x^2+25y^2-64x+50y=311$$
$$16(x^2-4x)+25(y^2+2y)=311$$
$$16(x^2-4x+4-4)+25(y^2+2y+1-1)=311$$
$$16[(x-2)^2-4]+25[(y+1)^2-1]=311$$
$$16(x-2)^2-64+25(y+1)^2-25=311$$
$$=16(x-2)^2+25(y+1)^2=311+64+25$$
$$16(x-2)^2+25(y+1)^2=400$$

(c) ketabton.com: The Digital Library

د پورته معادلې دواړه خواوې په 400 وېشو: $\frac{(x-2)^2}{25}+\frac{(y+1)^2}{16}=1$

پورتنۍ معادله دداسې بیضوي معادله ده چې مرکز یې د (2، −1) ټکی دی.

دریم مثال: د بیضوي لاندې معادله د معیاري معادلې په ډول ولیکئ.

$$x^2+9y^2+4x-18y-23=0$$

حل : لومړی معادله ترتیب بیا د مربع له بشپړولو څخه په کار اخېستنې سره هغه په معیاري شکل بدلوو:

$$x^2+4x+9(y^2-2y)-23=0$$

$$x^2+4x+(2)^2-(2)^2+9[y^2-2y+(1)^2-(1)^2]-23=0$$

$$\underbrace{x^2+4x+(2)^2}_{\text{کامله مربع}}-(2)^2+9\underbrace{\left[y^2-2y+(1)^2\right]}_{\text{کامله مربع}}-(1)^2-23=0$$

$$(x+2)^2-4+9(y-1)^2-9-23=0$$

$$(x+2)^2+9(y-1)^2-36=0$$

$$(x+2)^2+9(y-1)^2=36$$

د مساوات دواړه خواوې په 36 وېشو:

$$\frac{(x+2)^2}{36}+\frac{9(y-1)^2}{36}=\frac{36}{36}$$

$$\frac{(x+2)^2}{36}+\frac{(y-1)^2}{4}=1$$

پوښتنې

1. د بیضوي په لاندې معادلو کې د مرکز، محراقونو او راسونو مختصات پیدا کړئ.

$a)\ \frac{(x+3)^2}{2}+\frac{(y-1)^2}{9}=1$ $\qquad b)\ x^2+2y^2+4x-12y+20=0$

2. د داسې بیضوي معادله ولیکئ چې مرکز یې د (0,2) ټکی، محراق یې د (2, 6) ټکی او د (4,6) له ټکې څخه تیره شي.

3. د بیضوي لاندې معادلې د معیاري معادلو په ډول ولیکئ، د مرکز، راسونو، محراقونو وضعیه کمیات او همدارنګه د اوږده قطر، لنډ قطر اوږدوالی، عن المرکزیت پیدا او ګرافونه یې رسم کړئ.

$a)\ 9x^2+25y^2-36x-150y+36=0$ $\qquad b)\ 16x^2+4y^2+96x-8y+84=0$

(c) ketabton.com: The Digital Library

پارابـولا

Parabola

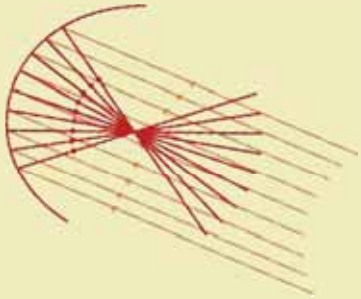

کـه چېـرې د لمـر وړانګـې پـه يـوې معقـرې عدسـې ولـوېږي، انعکاسي(منعکسه) وړانګې يې له کوم ټکي څخه تيرېږي؟

دغه ټکی څه نوميږي او د عدسې ګډ فصل له يوې متقاطع مستوي سره چې د عدسې محور په برکې ولري. څه ډول منحني ده؟

فعالیت

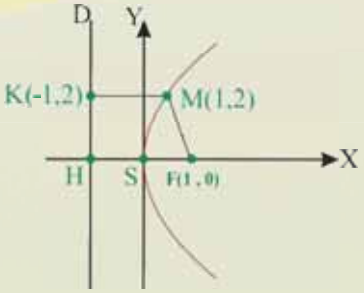

د فعالیت د سرته رسولو لپاره مخامخ شکل په پام کې ونیسئ په شکل کې د M، F او K ټکو مختصات درکړل شوي دي، د دوو ټکو ترمنځ د فاصلې د پیدا کولو له فارمول څخه په کار اخیستنې سره د FM او KM هر یو اوږدوالی پیدا او یو له بل سره یې پرتله کړئ.

له پورته فعالیت څخه لاندې تعریف بیانولای شو:

تعریف: په یوه مستوي کې د ټولو هغو ټکو هندسي محل چې د یوه ثابت یا مستقر ټکي او یوه ثابت مستقیم خط څخه په مساوي فاصله کې پراته وي، پارابولا بلل کیږي. دغه ثابت یا مستقر ټکی د پارابولا محراق (F) او د D ثابت مستقیم خط ته د پارابولا موجه (Directrix) وايي $\overline{MF} = \overline{MK}$

هغه مستقیم خط چې د پارابولا له محراق او راس څخه تیر او د موجه (D) پر مستقیم خط عمود وي، د پارابولا د محراقي یا تناظري محور په نامه یادیږي.

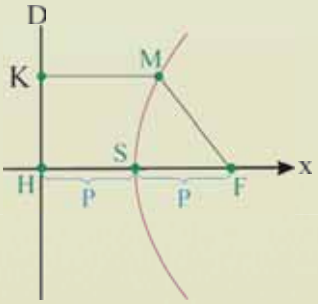

د تناظري محور او منحني ګډ ټکی د پارابولا راس او په S سره ښودل کیږي.

آیا ویلای شئ چې S د $\overline{FH}$ نیمایي ټکی دی، ولې؟

په پارابولا کې عن المرکزیت $(e=1)$ دی ولې؟

(c) ketabton.com: The Digital Library

د پارابولا وترونه:

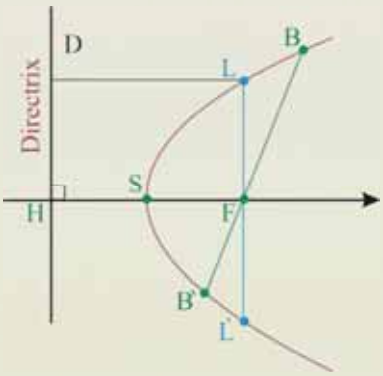

هغه مستقیم خط چې د پارابولا دوه ټکی سره ونښلوي، د پارابولا وتر بلل کیږي. په شکل کې $\overline{BB'}$ چې د پارابولا له محراق څخه تیر شوي دی، محراقي وتر دی او LL' چې د محراق په ټکي کې د تناظر پر محور باندې عمود دی عمودي وتر بلل کیږي.

پوښتنې

د پارابولا د محراقي وتر اوږدوالی د $\overline{FH}$ څو برابره دی.

(c) ketabton.com: The Digital Library

د پارابولا معادله

د هغې پارابولا د معادلې د پیدا کولو لپاره چې راس یې د وضعیه کمیاتو په مبدا کې وي، لاندې فعالیت په پام کې ونیسئ.

$$y^2 = 4px$$

$$x^2 = 4py$$

فعالیت

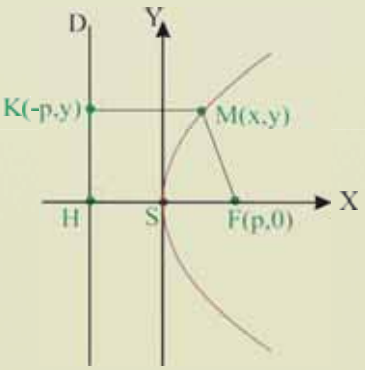

- د وضعیه کمیاتو قایم سیستم په پام کې ونیسئ او د y له محور سره د هادي موازي خط رسم کړئ.
- د پارابولا منحني داسې رسم کړئ چې راس یې د وضعیه کمیاتو په مبدا کې وي.
- د x پر محور باندې محراق داسې وټاکئ چې فاصله یې له مبدا څخه د هادي خط له فاصلې سره مساوي وي.
- په منحني باندې د $M(x,y)$ ټکی وټاکئ ، هغه له F سره ونښلوئ او د M له ټکي څخه یو عمود پر هادي(موجه خط) باندې رسم او د تقاطع ټکي ته یې K وواياست.
- د F او K د ټکو مختصات ولیکئ.

اوس د دوو ټکو ترمنځ د فاصلې پیدا کولو له فارمول څخه په کار اخیستنې سره د F, M او K, M ټکو ترمنځ فاصله پیدا کړئ او بیا د پارابولا معادله د $|MF| = |MK|$ له رابطې څخه په لاس راوړئ.

ثبوت لومړی حالت: پوهیږو چې:

$$|MF| = \sqrt{(p-x)^2 + y^2}$$

$$|MK| = x + p$$

اوس د $|MF|$ او $|MK|$ قمیتونه د $|MF| = |MK|$ په رابطه کې ایږدو:

$$\sqrt{(p-x)^2 + y^2} = x + p$$

د پورته معادلې دواړه خواوې مربع کوو:

$$\left(\sqrt{y^2 + (p-x)^2}\right)^2 = (x+p)^2$$

$$y^2 + (p-x)^2 = (x+p)^2$$

$$y^2 + p^2 - 2px + x^2 = x^2 + 2px + p^2$$

$$\Rightarrow y^2 = 4px$$

(c) ketabton.com: The Digital Library

وروستی رابطه دداسې پارابولا معادله راښيي چې راس يې د وضعيه کمياتو په مبدا کې $F(p,0)$ د پارابولا محراق د x پر محور باندې پروت دی او موجه خط يې $x=-p$ دی.

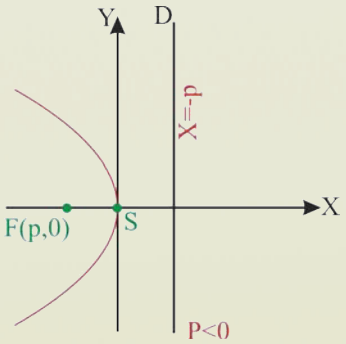

که چيرې $p>0$ وي، د پارابولا خوله په افقي محور ښي خواته خلاصه ده.

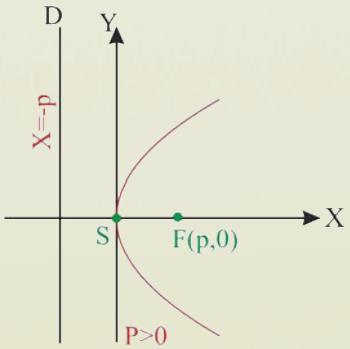

که چيرې $p<0$ وي، د پارابولا خوله په افقي محور باندې کينې خواته خلاصه ده.

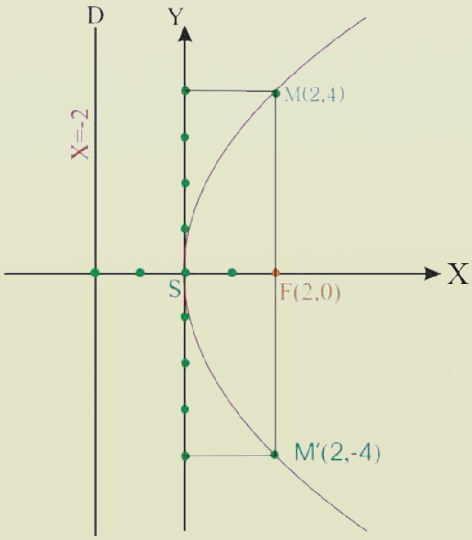

لومړی مثال: د داسې پارابولا معادله په لاس راوړئ چې د محراق مختصات يې $F(2,0)$ ، د هادي مستقيم خط معادله $x=-2$ سره وي او همدارنګه د عمودي وتر د انجامونو مختصات يې پيدا کړئ.

حل : د محراق مختصات چې د x په محور باندې دي، ويلاي شو $P=2>0$ ، له دې امله د پارابولا خوله ښي خواته خلاصه ده.

لرو چې: $y^2=4px$

اوس د $P=2$ قيمت په معادله کې ايږدو:

$$y^2=4\cdot 2x \quad \Rightarrow \quad y^2=8x$$

که چيرې د $x=2$ قيمت د $y^2=8x$ په معادله کې کېږدو، په دې صورت کې د پارابولا دوه ټکي چې د عمودي وتر انجامونه دي په لاس راځي، هغه عبارت دي له:

$$y^2=8\cdot 2 \quad \Rightarrow \quad y^2=16$$

$$y=\pm 4$$

$$M(2,4) \quad , \quad M'(2,-4)$$

د پورته معلوماتو له مخې $y^2=8x$ پارابولا ګراف رسم کړئ.

(c) ketabton.com: The Digital Library

دویم حالت: که چیرې د پارابولا محراق (F) د y پر محور باندې پروت او د D مستقیم خط د x له محور سره موازي وي، د پارابولا معیاري معادله پیدا کړئ.

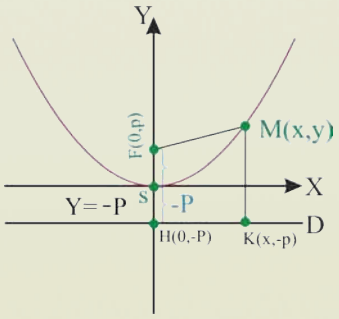

حل: د پورته غوښتنې لپاره په پارابولا باندې یوټکی، لکه: $M(x,y)$ په پام کې نیسو، د پارابولا د تعریف له مخې لیکلای شو:

ثبوت:

$$|\overline{MF}| = |MK|$$

$$|\overline{MF}| = \sqrt{(x-0)^2 + (y-p)^2} = \sqrt{x^2 + (y-p)^2}$$

$$|\overline{MK}| = \sqrt{(x-x)^2 + [(y-(-p)]^2} = \sqrt{(y+p)^2}$$

$$\Rightarrow (\sqrt{x^2 + (y-p)^2})^2 = (\sqrt{(y+p)})^2$$

$$\Rightarrow x^2 + (y-p)^2 = (y+p)^2$$

$$\Rightarrow x^2 + y^2 - 2py + p^2 = y^2 + 2py + p^2$$

$$\Rightarrow x^2 = 4py$$

پورته معادله دداسې پارابولا معادله ده چې راس یې د وضعیه کمیاتو د سیستم په مبدا کې او محراقي محور یې د y محور دی چې د محراق مختصات یې $F(0,p)$ او $y=-p$ یې د هادي مستقیم خط معادله ده.

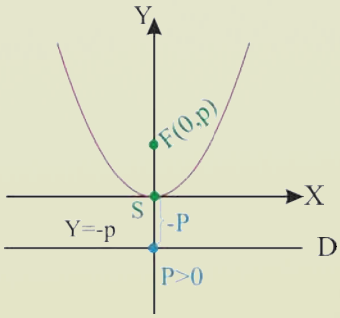

که چیرې $p > 0$ وي، د پارابولا خوله پورته خواته خلاصه ده.

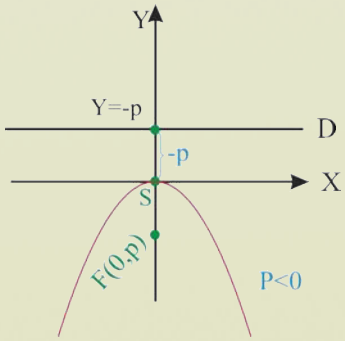

که چیرې $p < 0$ وي، د پارابولا خوله ښکته خواته خلاصه ده.

(c) ketabton.com: The Digital Library

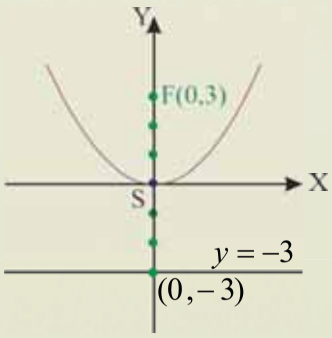

دویم مثال: د $x^2 = 12y$ په معادله کې د پارابولا د راس، محراق مختصات، د هادي خط معادله پیدا او گراف یې رسم کړی.

حل : **لومړي** د $x^2 = 4py$ په معادله کې د p قیمت په لاس راوړو.

$$4p = 12$$

$$p = 3$$

څرنگه چې $P = 3 > 0$ څخه دی، نو د پارابولا خوله پورته خواته خلاصه ده.

1 – د راس مختصات عبارت دي له: $\left.\begin{array}{l} x^2 = 0 \Rightarrow x = 0 \\ 3y = 0 \Rightarrow y = 0 \end{array}\right\} \Rightarrow S(0,0)$

2 – د محراق مختصات عبارت دي له : F (0, 3)

3 – د هادي خط معادله عبارت ده له: $y = -p \Rightarrow y = -3$

پوښتنې

1 – د $y^2 - 4x = 0$ او $x^2 = 2y$ معادلو کې د هرې پارابولا د راس وضعیه کمیات او د هادي (موجه خط) معادلې پیدا او گرافونه یې رسم کړئ.

2 – د لاندې قیمتونو له مخې د هرې پارابولا معادله پیدا کړئ.

$a)\ S(0,0) \qquad F(0,5)$

$b)\ S(0,0) \qquad F(-2,0)$

(c) ketabton.com: The Digital Library

د هغې پارابولا معياري معادله چې راس يې يو اختياري ټکي وي

آيا د داسې پارابولا معادله پيدا کولاي شو چې د راس مختصات يې د وضيعه کمياتو په مبدا کې نه وي.

$$(y-k)^2=4p(x-h)$$
$$(x-h)^2=4p(y-k)$$

فعاليت

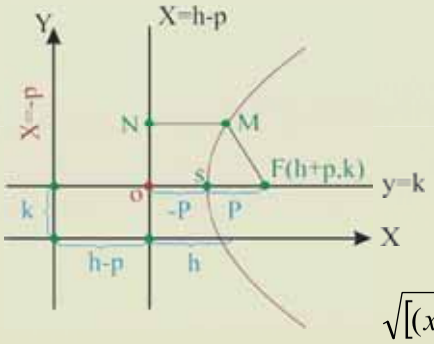

- يوه پارابولا د وضيعه کمياتو په سيستم کې رسم کړئ چې مرکز يې (h,k) او د تناظري محور يې د x له محور سره موازي وي.
- د پارابولا په منحني باندې د $M(x,y)$ ټکی وټاکئ او هغه له F سره ونښلوئ، بيا د M له ټکي څخه يو عمود خط پر ها دي خط(موجه) باندې رسم او هغه ته N وواياست.

اوس د دووټکو ترمنځ د فاصلې څخه ديپدا کولو په ګټې اخېستنې سره د F,M او N,M ټکو ترمنځ فاصله پيدا کړئ، بيا دهغې پارابولا معادله چې مرکز يې $S(h,k)$ ده، په لاس راوړئ.

ثبوت: څرنګه چې د F او M ټکو وضعيه کميات پيژنو او همدارنګه د N وضعيه کميات له $(h-p,y)$ څخه عبارت دی، د پارابولا د تعريف له مخې ليکو

$$|MF|=|MN|$$

د دوو ټکوتر منځ د فاصلې له مخې لرو:

$$\sqrt{[(x-(h+p)]^2+(y-k)^2}=\sqrt{[x-(h-p)]^2+(y-y)^2}$$

د واړه خو اوي مربع کوو او له اختصار وروسته ليکو:

$$[(x-(h+p)]^2+(y+k)^2=[x-(h-p)]^2$$
$$\Rightarrow x^2-2(h+p)x+(h+p)^2+y^2-2ky+k^2=x^2-2(h-p)x+(h-p)^2$$

د پورته رابطې له پراختيا او ساده کولو وروسته په لاس راځي چې:

$$y^2-2ky+k^2=4px-4ph$$
$$(y-k)^2=4p(x-h)$$

(c) ketabton.com: The Digital Library

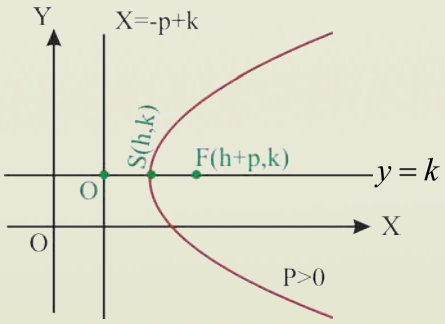

پورتنی معادله د هغې پارابولا معادله ده، چې د راس وضعیه کمیات یې $S(h,k)$ محراق یې $F(h+p,k)$ او د موجه خط معادله یې $x=-p+h$ ، تناظري محور یې $y=k$ دی.

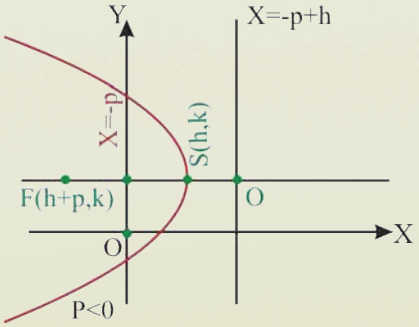

که چیرې $p>0$ وي، د پارابولا خوله ښي خواته خلاصه ده.

که چیرې $p<0$ وي، د پارابولا خوله چپې خواته خلاصه ده.

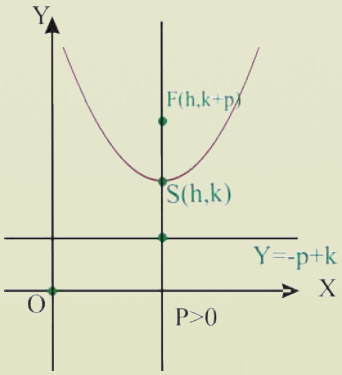

دویـم حالـت:د هغې پـارابولا معادلـه چـې تنـاظر ي محـور یـې د y لـه محـور سـره مـوازي وي، عبـارت ده له: $(x-h)^2=4p(y-k)$

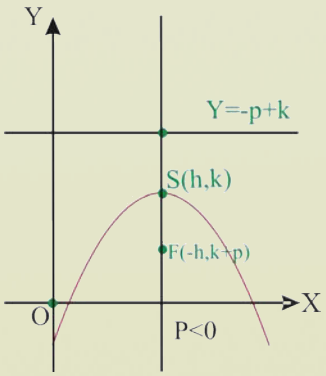

چې د پارابولا د راس مختصات $S(h,k)$ او د محراق مختصات یې $F(h,k+p)$ دي.

$y=k-p$ د پارابولا د هادي خط معادله او $x=-h$ تناظري محور دی.

که چیرې $p>0$ وي، د پارابولا خوله پورته خواته خلاصه ده.

که چیرې $p<0$ وي، د پارابولا خوله ښکته خواته خلاصه ده.

لومړي مثال: غواړو د $(x-1)^2=12(y-2)$ د پارابولا په معادله کې د راس مختصات، د محراق مختصات، د موجه خط معادله، تناظري محور او د عمودي و تر د انجامونو مختصات پیدا کړو.

حل: څرنګه چې معادله د $(x-h)^2=4p(y-k)$ عمومي شکل لري.

(c) ketabton.com: The Digital Library

نو $k=2, h=1$ کیږي، په دې صورت کې د پارابولا درأس وضعیه کمیات عبارت دي له: $S(1,2)$

$$4p=12 \Rightarrow p=\frac{12}{4}=3$$

د محراق مختصات: $F(h,k+p)=F(1,2+3) \quad \Rightarrow \quad F(1,5)$

د موجه خط معادله $y=k-P \quad \Rightarrow \quad 2-3=-1$

د تناظر محور: $x=h \Rightarrow x=1$

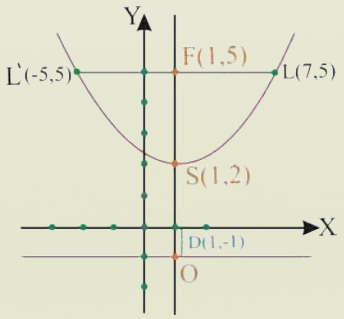

د عمودي و تر دانجامونو د مختصاتو د پیدا کولو لپاره د y قیمت چې په محراق کې لرو په عمومي معادله کې اېږدو یعنې $y=5$ دی.

$$(x-2)^2=12(5-2)$$
$$(x-1)^2=12\cdot 3 \Rightarrow (x-1)^2=36$$
$$(x-1)=\pm 6$$
$$x_1=6+1=7,\ x_2=-6+1=-5$$
$$L(7,5) \qquad L'(-5,5)$$

دویم مثال: د $(y-4)^2=-6(x+3)$ معادله په پام کې ونیسی، د پارابولا دراس او محراق مختصات د موجه خط معادله، تناظري محور معادله، د عمودي و تر د انجامونو مختصات پیدا او گراف یې رسم کړئ.

حل: دراس مختصات: $k=4, h=-3 \quad \Rightarrow \quad S(-3,4)$

$$4P=-6 \Rightarrow P=-\frac{3}{2}$$

څرنگه چې $-\frac{3}{2}<0$ ده، نو د پارابولا خوله چپې خواته خلاصه ده.

د محراق مختصات: $F(h+p,k)=(-\frac{9}{2},4)$

موجه خط معادله عبارت ده له: $x=h-p \quad \Rightarrow \quad x=-\frac{3}{2}$

د تناظري محور معادله: $y=k \quad \Rightarrow \quad y=4$

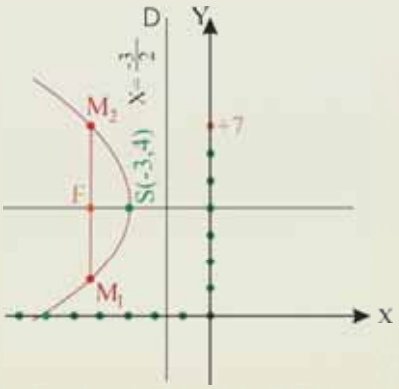

د $x=-\frac{9}{2}$ قیمت په معادله کې اېږدو او د عمودي وتر د انجامونو مختصات په لاس راځي.

(c) ketabton.com: The Digital Library

$$(y-4)^2=-6(x+3)=-6(-\frac{9}{2}+3)$$
$$(y-4)^2=9 \quad \Rightarrow \quad y-4=\pm 3$$
$$y_1=3+4=7$$
$$y_2=-3+4=1$$
$$M_2(-\frac{9}{2},7)\ ,\ M_1(-\frac{9}{2},1)$$

یادونـه: د $AX^2+CY^2+DX+EY+F=0$ د معـادلې گـراف یـوه پـارابولا ده، پـه داسې حـال کې چې $A=0$, $C\neq 0$ وي یا $C=0, A\neq 0$ وي).

پوښتنه: د $(x-h)^2=4p(y-k)$ معادله په پراختیایې ډول ولیکئ.

دریم مثال: د $y^2-2y+8x+25=0$ پـارابولا معادلـه، د پـارابولا د معیـاري معـادلې پـه ډول ولیکـئ د راس، محراق مختصات، د مؤجه خط معادله او تناظري محور یې پیدا کړئ.

حل: په راکړل شوي معادله کې $A=0$ دی، نو نظر د y متحول ته یې، مربع بشپړوو.

$$y^2-2y+(1)^2-(1)^2+8x+25=0$$
$$(y-1)^2+8x+24=0 \quad \Rightarrow \quad (y-1)^2+8(x+3)=0$$
$$\Rightarrow (y-1)^2=-8(x+3)$$

په معادله کې لیدل کیږي: $4P=-8 \quad \Rightarrow \quad P=-2$

دراس مختصات: $k=1\ ,\ h=-3 \quad \Rightarrow \quad S(-3,1)$

$F(h+p,k)\Rightarrow F(-3-2,1)\Rightarrow F(-5,1)$ ، د موجه خط معادله $x=h-p \quad \Rightarrow \quad x=-3+2=-1$

تناظر محور عبارت له $y=k \quad \Rightarrow \quad y=1$ څخه دی.

پوښتنې

1ـ د لاندې پارابولا معادله پیدا کړي، په داسې حال کې چې:

$a)\ \ S(1,3), F(-1,3)$

2- د $(y-1)^2=12(x-4)$ پـه معادلـه کې د پـارابولا دراس مختـصات، د محـراق مختـصات، د موجـه خـط معادله او د تناظر محور پیدا او گراف یې رسم کړئ.

3- لاندې معادلې د پارابولا د معیاري معادلې په ډول ولیکئ او گراف یې رسم کړئ.

$a)\ \ y^2-6y+8x+41=0$ $\qquad$ $b)\ \ x^2-2x-6y-53=0$

(c) ketabton.com: The Digital Library

هـایپـربـولا

Hyperbola

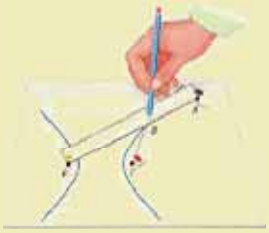

په یوه مستوي کې د ټولو هغو ټکو هندسي محل چې د فاصلو تفاضل یې له دوو مستقروټکو څخه تل له یوه ثابت اوږدوالي سره مساوي وي، څه ډول یوه منحني کیدلای شي؟

فعالیت

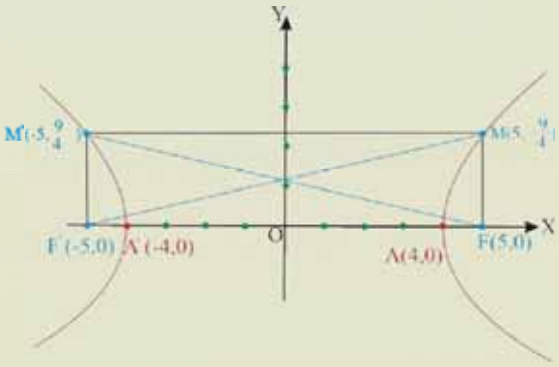

- په لاندې شکل کې د A, M', M, F', F او A' ټکو مختصات درکړل شوي دي.
- د دوو ټکو ترمنځ د فاصلې دپیدا کولو له فارمول څخه په کار اخیستنې سره د $|MF|, |MF'|$ او $|AA'|$ اوږدوالي پیدا کړئ.
- د $|MF'| - |MF|$ د تفریق حاصل په لاس راوړئ او د $|AA'|$ له اوږدوالي سره یې پرتله کړئ.
- پورتني فعالیت د M' ټکي لپاره تطبیق او پایله یې ولیکئ
- د $|MF'| - |MF|$ او $|M'F'| - |M'F|$ د تفریق حاصل یو له بل سره پرتله کړئ.

د پورتني فعالیت له سرته رسولو وروسته لاندې تعریف بیانولای شو:

تعریف: په یوه مستوي کې دهغه ټکو هندسي محل چې د فاصلو تفاضل یې له دوو ځای پر ځای ټکو څخه تل مساوي اوږ دوالی ولري، هایپربولا Hyperbola بلل کیږي.

دوه مستقر ټکي د هایپربولاد محراقونو په نامه یادیږي، په شکل کې F او F' د هایپربولا محراقونه M او M' د هایپربولا دوه اختیاري ټکي دي، په دي صورت کې لیکو:

$$|M'F| - |M'F'| = |MF| - |MF'| = |AA'| = 2a$$

(c) ketabton.com: The Digital Library

د FF' منځنی ټکی د هایپربولا مرکز دی، دمرکز او هر یوه راس ترمنځ فاصله، لکه بیضوی په هایپربولا کې هم $AA' = 2a$ او $FF' = 2c$ اوږدوالی لري.

د هایپربولا تناظري محورونه او راسونه:

د بیضوي په ډول هایپربولا هم دوه تناظري محورونه لري چې یوې په FF' باندې منطبق او د هایپربولا له راسونو څخه تیریږي. بل یې د FF' عمودې نیمایې کوونکی دی. د دې دواړو محورونو د تقاطع ټکی یا ځای، دها یپربولا مرکز بلل کیږي. هغه تناظري محور چې له FF' څخه تیریږي، د متقاطع محور په نامه یادیږي، ځکه چې هایپربولا د A او A' په دوو ټکو کې قطع کوي چې دې دوو ټکوته د هایپربولا راسونه وایې او اوږدوالي له $|AA'| = 2a$ څخه عبارت دی.

هغه خط چې د هایپربولا په مرکز کې په متقاطع محور باندې عمود دی او هایپربولا نه قطع کوي، خو د مرکز دواړو خواوته د B او B' دوه ټکي په پام کې نیسو چې $OB = OB' = b$ وي، دا دوه ټکي د هایپربولا غیر حقیقي راسونه بلل کیږي چې $|BB'| = 2b$ غیر حقیقي محور دی.

په یوه هایپربولا کې د b, a او c اوږدوالو ترمنځ داسې رابطه شته: $c^2 = a^2 + b^2$

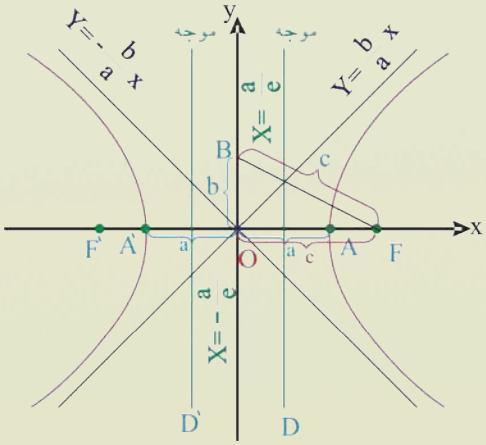

عن المرکزیت: څرنګه چې په هایپربولا کې $c > a$ دي، نو $e > 1$ کیږي. چې د c, b, a او عن المرکزیت ترمنځ د $e = \sqrt{1 + \frac{b2}{a2}}$ رابطه شته. زده کوونکي دې د $e = \frac{c}{a}$ له رابطې څخه په کار اخېستې سره نوموړي رابطه په لاس راوړي.

(c) ketabton.com: The Digital Library

د هایپربولا معادله

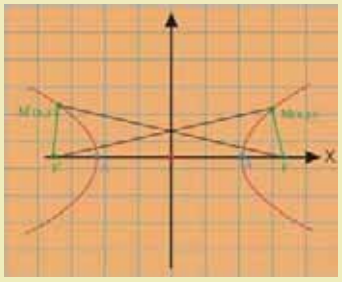

آیا داسې یوه هایپربولا رسمولای شئ چې مرکز یې د وضعیه کمیاتو په مبدا کې وي؟

فعالیت

- داسې هایپربولا رسم کړئ چې مرکز یې د وضعیه کمیاتو په مبدا کې وي.

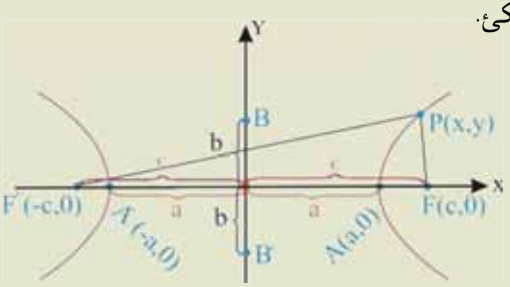

- د $P(x,y)$ ټکی په هایپربولا باندې وټاکئ او هغه د F او F' سره ونښلوئ
- د F,P او F' ټکو ترمنځ د هایپربولا د تعریف رابطه ولیکئ.
- د دوو ټکو ترمنځ د فاصلې د پیداکولو له فارمول څخه په کار اخېستنې سره د PF او PF' فاصلې پیداکړي او بیا د هغو تفاضل په لاس راوړئ.

د هایپربولا د تعریف له مخې لیکو: $|PF'|-|PF|=2a$

د دوو ټکو ترمنځ د فاصلې له فارمول څخه لیکلای شو.

$$\sqrt{(x+c)^2+y^2}-\sqrt{(x-c)^2+y^2}=2a$$

$$\sqrt{(x+c)^2+y^2}=2a+\sqrt{(x-c)^2+y^2}$$

د مساوات د دواړو خواوله مربع او انکشاف څخه وروسته لرو:

$$x^2+2cx+c^2+y^2=4a^2+4a\sqrt{(x-c)^2+y^2}+x^2-2cx+c^2+y^2$$

$$\Rightarrow 4cx-4a^2=4a\sqrt{(x-c)^2+y^2}\ /\div 4$$

$$\Rightarrow cx-a^2=a\sqrt{(x-c)^2+y^2}$$

بیا هم د مساوات دواړه خواوې مربع او انکشاف ورکوو:

$$(cx-a^2)^2=a^2(x-c)^2+y^2$$

$$c^2x^2-2a^2cx+a^4=a^2(x^2-2cx+c^2+y^2)$$

$$c^2x^2-2a^2\cancel{c}x+a^4=a^2x^2-2\cancel{a^2}cx+a^2c^2+a^2y^2$$

$$\Rightarrow c^2x^2-a^2x^2-a^2y^2=a^2c^2-a^4 \quad \Rightarrow (c^2-a^2)x^2-a^2y^2=a^2(c^2-a^2)$$

(c) ketabton.com: The Digital Library

څرنګه چې $c > a$ دی، نو $c^2 - a^2 > 0$ کیږي، له بلې خوا پوهیږو چې $c^2 - a^2 = b^2$ ده، نو په پورته افاده کې د $c^2 - a^2$ قیمت په ایښودلو سره لیکلای شو: $b^2x^2 - a^2y^2 = a^2b^2$

د مساوات د واړه خواوې پر a^2b^2 باندې وېشو:

$$\frac{x^2}{a^2} - \frac{y^2}{b^2} = 1$$

پورتني معادله د داسي هایپربولا معادله ده چې مرکز یې د وضعیه کمیات په مبدأ او محراقونه یې په افقي محور پراته دي.

دویم حالت: که چیرې متقاطع محور یعنې AA' د y پر محور پروت وي، یعنې محراقونه په عمودې محور پراته وي، نو د هایپربولا معادله عبارت ده له:

$$\frac{y^2}{a^2} - \frac{x^2}{b^2} = 1$$

پوښتنه

پورته فارمول او همدارنګه د محراقونو او راسونو مختصات دې د شکل له مخې د زده کوونکو په واسط پیداشي.

د هایپربولا موجه خط:

که چیرې د هایپربولا محراقونه د x یا y په محورونو پراته وي، په دې صورت کې لیکلاي شو چې:

$$e = \frac{c}{a} \Rightarrow e = \frac{\sqrt{a^2 + b^2}}{a}$$

له دې امله ویلای شو چې دا موجه خطونه په متقاطع محور باندې عمود دي چې د هغو فاصله د هایپربولا له مرکز څخه د $\pm\frac{a}{e}$ یا $\pm\frac{a^2}{c}$ څخه عبارت ده.

د هغې هایپربولا د ها دي خط معادلې چې محراقونه یې د y پر محور باندې پراته دي له $y = \pm\frac{a}{e}$ څخه عبارت دي.

او د هغې هایپربولا د ها دي خط معادلې چې محراقونه یې د x پر محور باندې پراته دي له $x = \pm\frac{a}{e}$ څخه عبارت دي.

د هایپربولا مجانبونه:

هغه مستقیم خطونه چې د هایپربولا له مرکز څخه تیر اوپه لایتناهي کې د هایپربولا له منحنې سره مماس وي. د هایپربولا مجانبونه بلل کیږي .

(c) ketabton.com: The Digital Library

د $\frac{x^2}{a^2}-\frac{y^2}{b^2}=1$ هایپربولا معادله په پام کې نیسو:

$$a^2y^2=b^2x^2-a^2b^2$$
$$a^2y^2=b^2(x^2-a^2)$$
$$y^2=\frac{b^2}{a^2}(x^2-a^2)=\frac{b^2}{a^2}\left[x^2(1-\frac{a^2}{x^2})\right]$$
$$\Rightarrow y=\pm\frac{b}{a}x\sqrt{1-\frac{a^2}{x^2}}$$

که چیرې په پورتني رابطه کې x لایتناهي ته نژدې شي د $\frac{a^2}{x^2}$ کسر د صفر خواته نژدې کیږئ په پایله کې $\left(1-\frac{a^2}{x^2}\right)$ د یوه عدد ته تقرب کوي، په دې صورت کې $y=\pm\frac{b}{a}x$ لاس ته راځي.

نو $y=\pm\frac{b}{a}x$ د هغو مجانبونو معادلې دي چې د هایپربولا محراقونه د x پر محور باندې پراته وي.

که چیرې محراقونه د y پر محور باندې پراته وي، د مجانبونو معادلې یې له $y=\pm\frac{a}{b}x$ څخه عبارت دي.

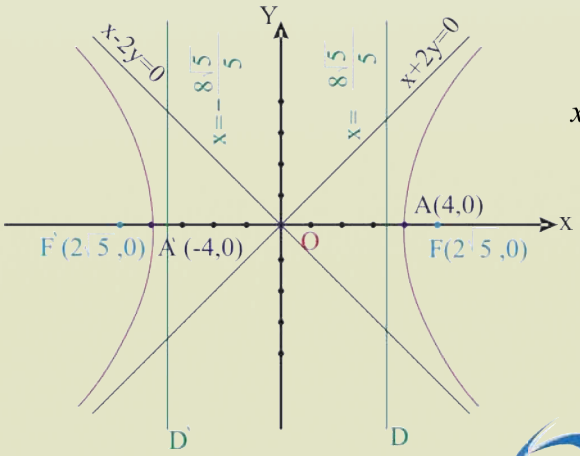

لومړي مثال: د هایپربولا د $\frac{x^2}{16}-\frac{y^2}{4}=1$ په معادله کې د محراقونو مختصات، د راسونو مختصات، د موجه خطونو معادلې او د مجانبونو معادلې پیدا او په شکل کې وښایاست.

حل: درأسونو مختصات: $a^2=16\Rightarrow a=\pm4\Rightarrow A(4,0),A'(-4,0)$

د محراقونو مختصات: $c=\sqrt{a^2+b^2}=\sqrt{16+4}=\sqrt{20}=\sqrt{4\cdot5}=\pm2\sqrt{5}$

$$\Rightarrow F(2\sqrt{5},0),F'(-2\sqrt{5},0)$$

د موجه خطونو معادلې: څرنګه چې محراقونه د x پر محور باندې پراته دي.

له دې امله:

$$x=\pm\frac{a}{e}=\frac{a^2}{c}=\frac{4^2}{2\sqrt{5}}=\frac{16}{2\sqrt{5}}=\frac{8}{\sqrt{5}}=\frac{8\sqrt{5}}{5}$$

$$y=\pm\frac{b}{a}x\quad\Rightarrow\quad y=\pm\frac{2}{4}x=\pm\frac{1}{2}x$$
$$2y=\pm x$$

یا: $x=\pm2y\quad\Rightarrow\quad x+2y=0,x-2y=0$

(c) ketabton.com: The Digital Library

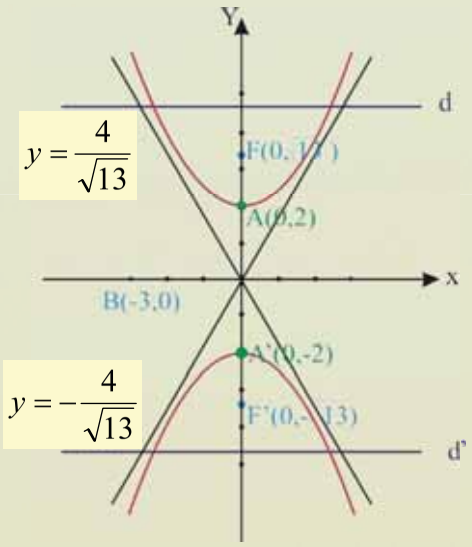

دویم مثال: وښیاست چې $\frac{y^2}{4}-\frac{x^2}{9}=1$, د هایپربولا یوه معادله ده، په نوموړي معادله کې د محراقونو، راسونو مختصات، د مجانبونو او موجه خطونو معادلې پیدا او گراف یې رسم کړئ.

حل: پورتنی معادله د هایپربولا د معیاري معادلې شکل لري چې مرکز یې د وضعیه کمیاتو په مبدا کې او د y محور یې متقاطع محور دی چې محراقونه ور باندې پراته دي.

د راسونو مختصات: $A(0,2)\ ,\ A'(0,-2)$ $\qquad a^2=4\Rightarrow a=\pm 2$

$b^2=9\Rightarrow b=\pm 3$

د محراقونو مختصات: $c^2=a^2+b^2\Rightarrow c^2=4+9=13\Rightarrow c=\pm\sqrt{13}$

د مجانبونو معادلې: $F(0,\sqrt{13})\quad ,\quad F'(0,-\sqrt{13})$

څرنگه چې متقاطع محور د y پر محور باندې منطبق دی، نو د مجانبونو معادلې عبارت دي له:

$$y=\pm\frac{a}{b}x\ \Rightarrow\ y=\pm\frac{2}{3}x\ \Rightarrow\ 3y=\pm 2x$$

$$3y-2x=0\quad ,\quad 3y+2x=0$$

د موجه خط معادله: څرنگه چې د هایپربولا راسونه د y پر محور باندې پراته دي، نو د موجه خطونو معادلې عبارت دي له:

$$y=\pm\frac{a}{e}=\pm\frac{a^2}{c}=\pm\frac{4}{\sqrt{13}}=\pm 1{,}1$$

پوښتنې

د $4x^2-y^2=16$ هایپربولا له معادلې څخه د محراقونو وضعیه کمیات، د راسونو وضعیه کمیات، د موجه خط معادلې او د مجانبونو معادلې په لاس راوړئ او په پای کې یې گراف رسم کړئ.

(c) ketabton.com: The Digital Library

د هغې هایپربولا معادله چې مرکز یې یو اختیاري ټکی وي

آیا د داسې هایپربولا معادله شته چې مرکز یې د وضعیه کمیاتو په مبدا کې نه وي؟

$$\frac{(y-k)^2}{a^2}-\frac{(x-h)^2}{b^2}=1$$

$$\frac{(x-h)}{a^2}-\frac{(y-k)^2}{b^2}=1$$

فعالیت

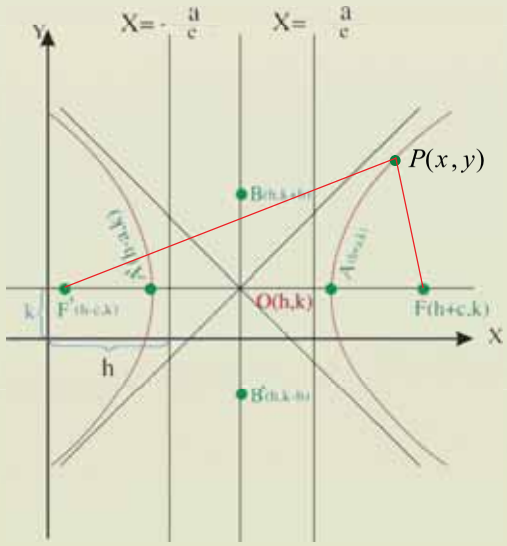

- د وضعیه کمیاتو په سیستم کې داسې هایپربولا رسم کړئ چې د مرکز مختصات یې (h,k) او متقاطع محور یې موازي د x له محور سره وي.
- په هایپربولا باندې د $p(x,y)$ یو ټکی په پام کې ونیسئ او هغه د F او F' سره ونښلوئ.
- د هایپربولا د معادلې په پام کې نیولو سره د (h,k) ټکي د محراقونو مختصات یعنې F او F'، د راسونو مختصات یعنې A, A', B او B' په شکل کې وښایاست.

د هایپربولا د تعریف له مخې لیکو:

$$|PF'|-|PF|=2a$$

د دووټکو تر منځ د فاصلې د پیدا کولو له فارمول څخه په کار اخیستنې سره لیکلای شو:

$$\sqrt{[x-(h-c)]^2+(y-k)^2}-\sqrt{[x-(h+c)]^2+(y-k)^2}=2a$$

یا

$$\sqrt{[x-(h-c)]^2+(y-k)^2}=2a+\sqrt{[x-(h+c)]^2+(y-k)^2}$$

د پورتني مساوات دواړه خواوې مربع کوو:

$$\left(\sqrt{[x-(h-c)]^2+(y-k)^2}\right)^2=\left(2a+\sqrt{[x-(h+c]^2+(y-k)^2}\right)^2$$

$$[x-(h-c)]^2+(y-k)^2=4a^2+4a\sqrt{[x-(h+c)]^2+(y-k)^2}+[x-(h+c)]^2+(y-k)^2$$

$$x^2-2x(h-c)+(h-c)^2=4a^2+4a\sqrt{[x-(h+c)]^2+(y-k)^2}+x^2-2x(h+c)+(h+c)^2$$

(c) ketabton.com: The Digital Library

د مشابه حدونو له جمعې او تفریق وروسته لیکلاي شو: $cx-(ch+a^2)=a\sqrt{[x-(h+c)]^2+(y-k)^2}$

بیاهم د مساوات دواړه خواوې مربع کوو:

$$\{cx-(ch+a^2)\}^2=\left\{a\sqrt{\{x-(h+c)\}^2+(y-k)^2}\right\}^2$$

$$c^2x^2-2cx(ch+a^2)+(ch+a^2)^2=a^2[x-(h+c)]^2+(y-k)^2$$

د ضرب، او طاقتونو له ساده کولو وروسته مشابه حدونه جمع او تفریقوو او پورتني رابطه په لاندې ډول لیکو:

$$c^2x^2-a^2x^2+2c^2hx+a^2hx+c^2h^2-a^2h^2-a^2(y-k)^2=a^2c^2-a^4$$

$$x^2(c^2-a^2)-2hx(c^2-a^2)+h^2(a^2-c^2)-a^2(y-k)^2=a^2(c^2-a^2)$$

$$(c^2-a^2)(x^2-2hx+h^2)-a^2(y-k)^2=a^2(c^2-a^2)$$

$$(c^2-a^2)(x-h)^2-a^2(y-k)^2=a^2(c^2-a^2)$$

څرنګه چې $c^2-a^2=b^2$ دې، نو پورته رابطه په لاندې ډول لیکو: $b^2(x-h)^2-a^2(y-k)^2=a^2b^2$

دواړه خواوې په a^2b^2 ویشو:

$$\frac{\cancel{b^2}(x-h)^2}{a^2\cancel{b^2}}-\frac{\cancel{a^2}(y-k)^2}{\cancel{a^2}b^2}=\frac{\cancel{a^2}\cancel{b^2}}{\cancel{a^2}\cancel{b^2}}$$

$$\frac{(x-h)^2}{a^2}-\frac{(y-k)^2}{b^2}=1$$

د حقیقي راسونو مختصات: $A(h+a,k)$ $A'(h-a,k)$

د غیر حقیقي راسونو مختصات: $B(h,k+b)$ $B'(h,k-b)$

د محراقونو مختصات: $F(h+c,k)$, $F'(h-c,k)$

د مجانبونو معادلې: $y=\pm\frac{b}{a}(x-h)+k$

که چیرې د هایپربولا د مرکز مختصات (h,k) او متقاطع محور یې موازي د y له محور سره وي په دې صورت کې د هایپربولا معادله عبارت ده له: $\frac{(y-k)^2}{a^2}-\frac{(x-h)^2}{b^2}=1$

زده کوونکي دې د مرکز مختصات، د محراقونو مختصات، د موجه خط معادله او د مجانبونو معادلې ولیکي؟

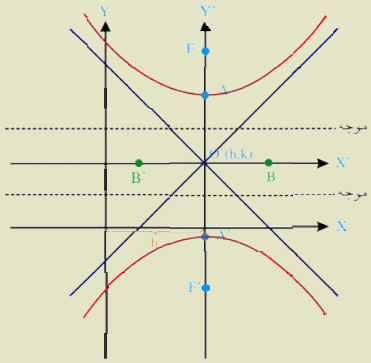

دویم حالت: که چیرې محراقونه د y له محور سره موازي پر متقاطع محور پراته وي، نو د هایپربولا معادله عبارت ده، له:

$\frac{(y-k)^2}{a^2}-\frac{(x-h)^2}{b^2}=1$ د شکل له مخې د هایپربولا د رأسونو مختصات، محراقونو مختصات د مؤجه خطونو معادلې او د مجانبونو معادلې پیدا کړئ.

(c) ketabton.com: The Digital Library

یادونه: د هایپربولا غزول شوي معادله له $AX^2+BY^2+DX+EY+F=0$ څخه عبارت ده په داسې حال کې چې $A\neq B$ یا $A=B$ خو مختلف الاشاره وي.

څرنګه کولای شو، د هایپربولا غزول شوي معادله په لاس راوړو؟

لومړي مثال: د $9(x-3)^2-4(y+1)^2=144$ معادله په پام کې ونیسئ، د مرکز، د راسونو، محراقونو مختصات او همدارنګه د مجانبونو معادلې پیدا کړئ.

حل: راکړل شوي معادله په معیاري ډول لیکو:

$$\frac{9(x-3)^2}{144}-\frac{4(y+1)^2}{144}=\frac{144}{144}$$

$$\frac{(x-3)^2}{16}-\frac{(y+1)^2}{36}=1$$

د مرکز مختصات: $k=-1, h=3$ یعنې $(3,-1)$ دي

د راسونو مختصات: $a^2=16\Rightarrow a=\pm 4$

$$A(h+a,k)=A(3+4,-1)=A(7,-1)$$

$$A'(h-a,k)=A'(3-4,-1)=A'(-1,-1)$$

او همدارنګه پوهېږو چې:

$$\begin{cases} b^2=36\Rightarrow b=\pm 6 \\ B(h,k+b)=B(3,6-1)=B(3,5),\ B'(h,k-b)=B'(3,-6-1)=B'(3,-7) \end{cases}$$

د محراقونو مختصات: $F(h+c,k)=F(3+\sqrt{52},-1)\qquad F'(h-c,k)=F'(3-\sqrt{52},-1)$

پوهېږو چې په هایپربولا کې: $c^2=a^2+b^2\Rightarrow c^2=16+36=52\Rightarrow c=\pm\sqrt{52}$

که چیرې متقاطع محور د x له محور سره موازي وي، نو د مجانبونو معادلې عبارت دي له:

$$y-k=\pm\frac{b}{a}(x-h)\ \Rightarrow\ y=\pm\frac{6}{4}(x-3)-1=\pm\frac{3}{2}(x-3)-1$$

$$y=\pm\frac{3}{2}(x-3)-1\ \ /\cdot 2$$

$$2y=\pm 3(x-3)-2\ \Rightarrow\ 2y=3x-9-2\ \Rightarrow\ 2y-3x+11=0$$

$$2y=-3x+9-2\ \Rightarrow\ 2y+3x-7=0$$

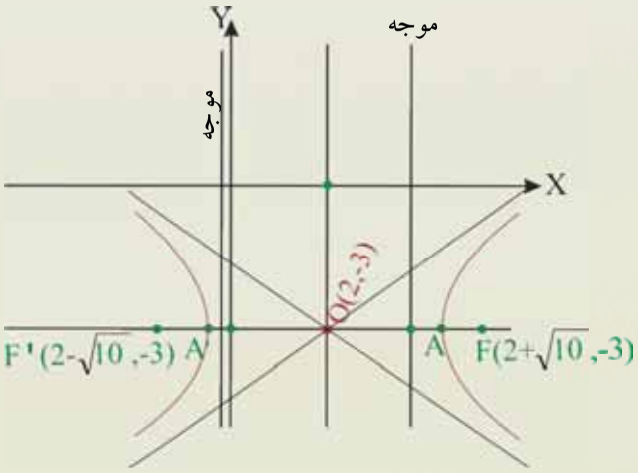

دویم مثال: د $2x^2-8x-3y^2-18y-31=0$ معادله په پام کې ونیسئ.

د هایپربولا د مرکز مختصات د راسونو مختصات، د محراقونو مختصات او د موجه خطونو معادلې، د محانبونو معادلې په لاس راوړئ.

حل:

(c) ketabton.com: The Digital Library

$$2(x^2-4x)-3(y^2+6y)-31=0$$
$$2\left[(x-2)^2-4\right]-3\left[(y+3)^2-9\right]-31=0$$
$$2(x-2)^2-8-3(y+3)^2+27-31=0$$
$$2(x-2)^2-3(y+3)^2+27-39=0$$
$$2(x-2)^2-3(y+3)^2-12=0$$
$$2(x-2)^2-3(y+3)^2=12$$
$$\frac{2(x-2)^2}{12}-\frac{3(y+3)^2}{12}=\frac{12}{12}$$
$$\frac{(x-2)^2}{6}-\frac{(y+3)^2}{4}=1$$

پـورتني معادلـه پـه معيـاري ډول واړول شـوه، ليـدل کيـږي چـې $h=2$ او $k=-3$ دی، د مرکـز مختـصات يې: $O(2,-3)$

له بلې خوا:

$$b^2=4\Rightarrow b=\pm 2 \quad , \qquad a^2=6\Rightarrow a=\pm\sqrt{6}$$
$$c^2=a^2+b^2\Rightarrow \ c=\pm\sqrt{a^2+b^2}=\pm\sqrt{6+4}=\pm\sqrt{10}$$

د محراقونو مختصات: يې $F'(2-\sqrt{10},-3)$ $\qquad F(2+\sqrt{10},-3),$

د راسونو مختصات: $A'(2-\sqrt{6},-3)$ $\qquad A(2+\sqrt{6},-3),$

د موجه خطونو معادلې: $x-h=\pm\frac{a}{e}\Rightarrow x=\pm\frac{a}{e}+h=\pm\frac{6\sqrt{10}}{10}+2$

د مجانبونو معادلي: څرنګه چې متقاطع محور د x له محور سره موازي دی، نو ليکلاي شو:

$$y-k=\pm\frac{b}{a}(x-h)$$
$$y+3=\pm\frac{2}{\sqrt{6}}(x-2)$$

$$y=\frac{2}{\sqrt{6}}(x-2)-3 \ /\cdot\sqrt{6}$$
$$\sqrt{6}y=2(x-2)-3\sqrt{6}$$
$$\sqrt{6}y=2x-4-3\sqrt{6} \quad\Rightarrow\quad \boxed{\sqrt{6}y-2x+4+3\sqrt{6}=0}$$
$$\sqrt{6}y=-2(x-2)-3\sqrt{6} \quad\Rightarrow\quad \boxed{\sqrt{6}y+2x-4+3\sqrt{6}=0}$$

پوښتنې

د $9x^2-4y^2+54x+16y-79=0$ معادله د هايپربولا پر معياري معادلې باندې واړوئ.

(c) ketabton.com: The Digital Library

دیوې کرښې مو قعیت نظرمخروطي مقاطعو ته

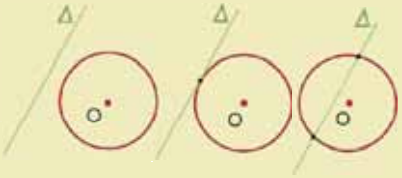

یوه اختیاري کرښه، یوه دایره د امکان پـه صـورت کـې پـه
څو ټکو کې قطع کولای شي؟

فعالیت

د O دایره او د Δ مستقیمه کرښه په پام کې و نیسئ:

- یوه دایره او مستقیمه کرښه داسې رسم کړئ، چې یوازې یوګډ ټکي سره و لري.
- آیا کیدای شي چې یوه مستقیمه کرښه، یوه دایره له دو وټکو څخه په زیاتو ټکوکې قطع کړي؟
- که چیرې د یوې دایرې د مرکز او کرښې تر منځ واټن، د دایـرې لـه شـعاع یـا وړانګـې څخـه لـوی وي. دایـره او کرښه څوګډ ټکي لري؟

له پورتني فعالیت څخه لاندې پایله په لاس راځي:

پایله: په یوه مستوي کې یوه اختیاري کرښه او یوه دایره امکان لري، یوازې یوه، دوه او یا هېڅ ګډ ټکي ونلري.

لومړي مثال: د $x^2+y^2=9$ دایره او $y=x+3$ مستقیمه کرښه رسم او موقعیت یې وښایاست.

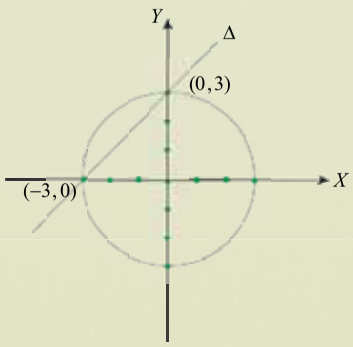

حل: په شکل کې لیدل کېږي، چې پورتني دایره او کرښه یو بل په $(0,3)$ او $(-3,0)$ دوو ټکـو کـې قطع کـوي ددې پایلې د لاس راوړلو لپاره که چیرې د y قیمت د دایرې په معادله کې و ضع کړو عین نتیجه په لاس راځي:

$$x^2+y^2=9$$
$$y=x+3 \quad \Rightarrow \quad x^2+(x+3)^2=9$$
$$x^2+x^2+6x+9=9$$
$$\Rightarrow \; 2x^2+6x=0$$
$$x_1=0 \quad , \qquad x_2=-3$$

د x قیمتونه د $y=x+3$ په معادله کې ایږدو او د y قیمت په لاس راځي.

$$y_1=0+3 \quad \Rightarrow \quad y_1=3$$
$$y_2=-3+3 \quad \Rightarrow \quad y_2=0$$

د $(0,3)$ او $(-3,0)$ د دایرې او مستقیمې کرښې د تقاطع ټکی دی.

(c) ketabton.com: The Digital Library

په دې ډول د پورتنيو قيمتونو په پام کې نيولو سره د $(0,3)$ او $(-3,0)$ مرتبې جوړې چې د د واړو معادلو د تقاطع ټکي دي په لاس راځي.

په عمومي ډول کله چې د مستقيمې کرښې له معادلې څخه د x يا y متحول حل او د مخروطي مقاطعو په معادله کې يې کېږدو، د حل لپاره يوه دويمه در جه معادله لاسته راځي چې حل يې د Δ په قيمت پورې اړه لري. دغه مسئله په لاندې ډول د څېړلو،او پام وړ، پايلې لري:

1- که چيرې $\Delta > 0$ وي، معادله دوه حلونه لري، نو په دې ډول کرښه او منحني يوبل په دوو ټکوکې قطع کوي.

2- که چيرې $\Delta = 0$ وي، معادله دوه مضاعف يا مساوي جذرونه لري او په دې ډول کرښه د مخروطي مقاطعو له منحني سره يوازې يو ګډ ټکی چې مماس بلل کېږي لري.

3- که چيرې $\Delta < 0$ وي، معادله حل نلري، په بل عبارت، کرښه او منحني يو بل نه قطع کوي.

دويم مثال: د $x^2 + y^2 - 2x + 4y - 4 = 0$ دايره او $3y - 4x - 15 = 0$ کرښه په پام کې ونيسئ او موقعيتونه يې له يو بل سره و څيړئ.

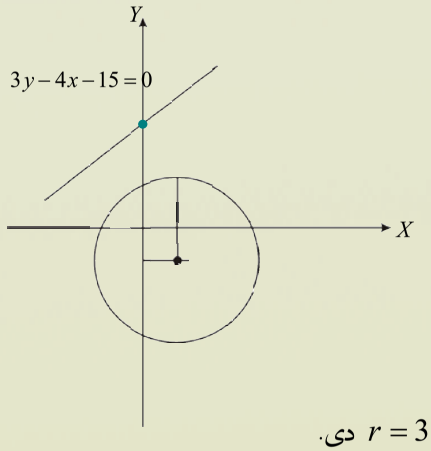

حل: دپورتنيو معادلو د بدلولو لپاره چې معياري حالت ته راوګرځول شي، په لاندې ډول ګام پورته کوو:

$$x^2 + y^2 - 2x + 4y - 4 = 0$$
$$x^2 - 2x + (1)^2 - (1)^2 + y^2 + 4y + (2)^2 - (2)^2 - 4 = 0$$
$$(x-1)^2 + (y+2)^2 - 9 = 0$$
$$\Rightarrow (x-1)^2 + (y+2)^2 = 9 \qquad C(1,-2)$$

له پورتنی معادلې څخه پو هيږو چې د دايرې مرکز $C(1,-2)$ او شعاع يې $r = 3$ دی.

همدغه راز د مستقيمې کرښې لپاره لرو: $3y = 4x + 15 \Rightarrow y = \frac{4}{3}x + 5$

(c) ketabton.com: The Digital Library

که چیرې له پورتني معادلې څخه د y قیمت د دایرې په معادله کې کیږدو او معادله حل کړو، نو لاندې پایله په لاس راځي.

$$(x-1)^2+(\frac{4}{3}x+5+2)^2=9$$

$$\Rightarrow x^2-2x+1+(\frac{4}{3}x+7)^2=9 \quad \Rightarrow x^2-2x+1+\frac{16}{9}x^2+14\frac{4}{3}x+49-9=0$$

$$\Rightarrow 9\cdot\frac{25}{9}x^2-9\cdot\frac{50}{3}x+9\cdot 40=0$$

$$\Rightarrow 25x^2+150x+360=0$$

$$\Delta=b^2-4ac$$

$$\Delta=22500-36000=-13500 \quad , \quad \Delta<0$$

څرنګه چې $\Delta<0$ ده، کرښه او دایره ګډېږي نه لري.

دریم مثال : د $y=x-1$ د کرښې موقعیت د $y-x^2+1=0$ پا رابولا ته وڅیړئ.

حل: د پورتني مسئلې د څیړلو لپاره د y قیمت د پارا بول په معادله کې وضع کوو، او بیا ګام په ګام د معادلې حل په پام کې نیسو:

$$y=x-1$$

$$y-x^2+1=0 \quad \Rightarrow (x-1)-x^2+1=0$$

$$\Rightarrow x-1-x^2+1=0 \quad \Rightarrow x^2-x=0$$

$$\Delta=b^2-4ac \quad \Rightarrow \Delta=(-1)-4(1)(0) \quad \Rightarrow 1-0$$

$$\Rightarrow \Delta=1$$

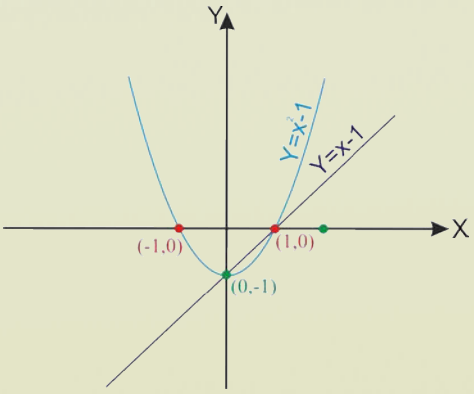

څرنګه چې لیدل کیږي $\Delta=1>0$ څخه ده، نو موږ کرښه یعنې $y=x-1$ په لاندې ډول په لاس راځي او د $y-x^2+1=0$ پارابول یو بل په دوو ټکو کې قطع کوي چې د دې دویمې در جې معادلې حل

$$x^2-x=0$$

$$x_{1,2}=\frac{-b\pm\sqrt{\Delta}}{2a}=\frac{1\pm\sqrt{1}}{2}$$

$$x_1=1 \quad , \quad x_2=0$$

که چیرې په لاس راغلي قیمتونه د کرښې په معادله کې کیږدو،نو د نوموړي کرښې او پارابولا د قطع کولوټکي په لاس راځي، هغه عبارت دي له : $(0,-1)\,,(1,0)$

دغه ټکي په ګراف کې هم په ښکاره ډول لیدل کیږي.

(c) ketabton.com: The Digital Library

څلورم مثال: د $x = 5$ د مستقیمې کرښې او $\frac{(x-2)^2}{9} + \frac{y^2}{4} = 1$ بیضوي موقعیتونه وڅیړئ.

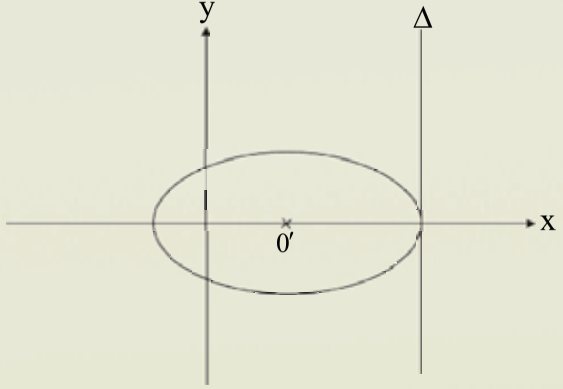

حل: که چیرې د $x = 5$ دمستقیمې کرښې قیمت د بیضوي په معادله کې کښیږدو، نو په لاس راځي:

$$\frac{(5-2)^2}{9} + \frac{y^2}{4} = 1 \Rightarrow \frac{9}{9} + \frac{y^2}{4} = 1$$

$$\Rightarrow \frac{y^2}{4} = 1 - 1 \Rightarrow y^2 = 0$$

څرنګه چې: $\Delta = b^2 - 4ac = 0$

په دې ډول ویلای شو چې مستقیمه کرښه اوبیضوي یو ګډټکی لري چې په شکل کې په ښکاره ډول لیدل کیږي.

یادونه: د مخروطي مقاطعو غزیدلی یا انکشاف ورکړل شوي، معادله په لاندې ډول ده:

$$A, B, D, E, F \in IR \quad , Ax^2 + By^2 + Dx + Ey + F = 0$$

د پورتني معادلې د پیژندلو لپاره په یاد ولرئ چې:

1- که چیرې $A = B$ یو شان علامې ولري، یوه دایره ده.

2- که چیرې $A \neq B$ او یو شان علامې ولري، یو الپس دی.

3- که چیرې $A \neq B$ یا $A = B$ او مختلفې علامې ولري، هایپربولاده.

4- که چیرې معادلې لاندې شکل ولري، ګراف یې یوه پارابولاده.

$Ax^2 + Bx + Cy + D = 0$ او $Ay^2 + By + Cx + D = 0$

پوښتنې

1- لاندې معادلې د هغوی د ګرافونو د منحني له مخې و ټاکئ.

$a)\ y^2 - 2y + x + 3 = 0$ $\quad b)\ 9x^2 + 9y^2 = 27$

$c)\ 25x^2 + 16y^2 = 400$ $\quad d)\ x^2 - y^2 = 0$

$e)\ y^2 + 6y - x + 2 = 0$

2- د $9x^2 + 4y^2 = 36$ الپس او $y = 3$ مستقیم خط یو بل په څو ټکو کې قطع کوي؟

3- د $y = x$ خط او $x^2 - 2y^2 = 4$ هایپربول د تقاطع ټکي پیداکړئ.

(c) ketabton.com: The Digital Library

د څپرکي مهم ټکي

مخروطي مقاطع: د یوې مستوي او مخروط د تقاطع ګډ فصل عبارت ده له: دایرې، پارابول،هایپربولا، یو ټکی، بیضوي او یا دوه متقاطع کرښې.

بیضوي: په یوه مستوي کې د ټولو هغو ټکو هندسي محل چې له دوو مستقرو ټکو څخه یې د فاصلو د جمعې حاصل یې یو ثابت اوږدوالی وي، بیضوي بلل کیږي ، مستقر ټکي چې په F' او F تورو ښودل شوي، د بیضوي محراقونه او $AA'=2a$ ثابت او ږدوالی دی

شمېره	معادلې	د مرکز وضیعه کمیات	د اوږده قطر انجامونه	دلنډ قطر انجامونه	محراقونه
1	$\frac{x^2}{a^2}+\frac{y^2}{b^2}=1$ $a>b$	$(0,0)$	$(a,0),(-a,0)$ د x پر محور باندې دي	$(0,b),(0,-b)$ د y پر محور باندې دي	$(c,0),(-c,0)$ د x پر محور باندې دي
2	$\frac{x^2}{b^2}+\frac{y^2}{a^2}=1$ $a>b$	$(0,0)$	$(0,a),(0,-a)$ د y پر محور باندې دي	$(b,0),(-b,0)$ د x پر محور باندې دي	$(0,c),(0,-c)$ د y پر محور باندې دي
3	$\frac{(x-h)^2}{a^2}+\frac{(y-k)^2}{b^2}=1$ $a>b$	(h,k)	$(h\pm a,k)$ قطر د x له محور سره موازي دي	$(h,k\pm b)$ قطر د y له محور سره موازي دي	$(h\pm c,k)$ د x پر محور باندې دی
4	$\frac{(y-k)^2}{a^2}+\frac{(x-h)^2}{b^2}=1$ $a>b$	(h,k)	$(h,k\pm a)$ قطر د y له محور سره موازی دی	$(h\pm b,k)$ قطر د x له محور سره موازی دی	$(h,k\pm c)$ د y پر محور باندې دي

د بیضوي غزول شوي عمومي معادله عبارت ده له: $AX^2+CY^2+DX+EY+F=0$

په داسې حال کې چې $A>0$ او $C>0$ وي: (یعنې دواړه هم علامه وي.)

(c) ketabton.com: The Digital Library

$e = \frac{c}{a}$ دبیضوي دعن المرکز یت په نامه یادیږي.

پارابولا: په یوه مستوي کې د ټولو هغو ټکو هندسي محل چې د یوه ثابت یا مستقر ټکي او ثابت مستقیم خط څخه په مساوي فاصله کې پراته وي، پارابولا بلل کیږي، دغه ثابت یا مستقر ټکي ته د پاراپولا محراق (F) او ثابت مستقیم خط ته د پارابولا ها دي(موجه) وایې، معادله یې $y^2 = 4px$ ده

شمیره	د پارابولا معادلې	دراس وضعیه کمیات	د محراق مختصات	د موجه خط معادله	تناظري محور
1	$y^2 = 4Px$	$S(0,0)$	$F(P,0)$	$x = -p$	$x = 0$
2	$x^2 = 4Py$	$S(0,0)$	$F(0,P)$	$y = -p$	$y = 0$
3	$(y-k)^2 = 4P(x-h)$	$S(h,k)$	$F(h+p,k)$	$x = h-p$	$y = k$
4	$(x-h)^2 = 4P(y-k)$	$S(h,k)$	$F(h,k+p)$	$y = k-p$	$x = h$

د پارابولا غزول شوي معادله $Ax^2 + Cy^2 + Dx + Ey + F = 0$ په داسې حال کې چې $A = 0$ یا $C = 0$ وي، نه دواړه.($C \neq 0, A = 0$ یا $C = 0, A \neq 0$ وي) په پارابولا کې $e = 1$ دی.

هایپربولا: په یوه مستوي کې د هغو ټکو هندسي محل چې د فاصلو تفاضل یې له دوو ثابتو مستقرو ټکو څخه تل ثابت اوږدوالی ولري، هایپربولا بلل کیږي.

دوه ثابت مستقر ټکي د هایپربولا محراقونه دي، د دواړو محراقونو ترمنځ فاصله $2c$ ده.

د هایپربولا معادله $\frac{x^2}{a^2} - \frac{y^2}{b^2} = 1$ د هایپربولا محراقونه پر افقي محور پراته دي).

$\frac{y^2}{a^2} - \frac{x^2}{b^2} = 1$ د هایپربولا محراقونه پر عمودي محور پراته دي).

(c) ketabton.com: The Digital Library

محراقونه	غير حقيقي رأسونه	د رأسونو وضعيه کميات	د مرکز وضعيه کميات	د هايپربولا معادلې
$F(c,0)$ $F'(-c,0)$ د x پر محور باندې	$(0,b),(0,-b)$ د y پر محور باندې	$(a,0),(-a,0)$ د x پر محور پراته دي	$S(0,0)$	$\frac{x^2}{a^2}-\frac{y^2}{b^2}=1$
$F(0,\pm c)$ د y پر محور باندې	$(b,0),(-b,0)$ د x پر محور باندې.	$(0,a),(0,-a)$ د y پر محور پراته دي	$S(0,0)$	$\frac{y^2}{a^2}-\frac{x^2}{b^2}=1$
$F(h\pm c,k)$	$B(h,k\pm b)$	$A(h\pm a,k)$	$S(h,k)$	$\frac{(x-h)^2}{a^2}-\frac{(y-k)^2}{b^2}=1$
$F(h,k\pm c)$	$B(h\pm b,k)$	$A(h,k\pm a)$	$S(h,k)$	$\frac{(y-k)^2}{a^2}-\frac{(x-h)^2}{b^2}=1$

د مجانبونو معادلې	د موجه خطونو معادلې
$y=\pm\frac{b}{a}x$	$x=\pm\frac{a}{c}$
$y=\pm\frac{a}{b}x$	$y=\pm\frac{a}{c}$
$y-k=\pm\frac{b}{a}(x-h)$	$x=h\pm\frac{a}{c}$
$y-k=\pm\frac{a}{b}(x-h)$	$y=k\pm\frac{a}{c}$

هايپربولا عمومي غزول شوي معادله: $Ax^2+By^2+Dx+Ey+F=0$ څخه عبارت ده په داسې حال کې چې $A=B$ يا $A\neq B$ ، خو مختلف الاشاره وي، عن المرکزيت $e>1$ دی.

(c) ketabton.com: The Digital Library

د څپرکي پوښتنې

هرې پوښتنې ته څلور ځوابه ورکړل شوي دي، سم ځواب په نښه او کرښه ترې تا وکړئ.

1- که چیرې یوه مستوي یو مخروط په مایل ډول قطع کړي، نو د مستوي او مخروط ګډ فصل عبارت دی له:

a) بیضوي b) دایره c) هایپربولا d) دوه متقاطع خطونه

2- د الپس محراقونه هغه ټکې دي چې د الپس له مرکز څخه:

a) برابر و اټن ولري b) مختلف و اټنونه لري

c) د اوږد قطر نیمایې واټن لري d) د لنډ قطر نیمایي ده.

3- که چیرې M د الپس یو ټکی F او F' محراقونه او $2a$ داوږده قطر اوږ دوالې وي، نو په دې صورت کې لرو چې:

a) $|MF|-|MF'|=2a$ b) $|MF|+|MF'|=a$

c) $|MF|+|MF'|=2a$ d) $|MF'|+|MF|=0$

4- د الپس عن المرکزیت له لاندې کومې یوې رابطې څخه په لاس راځي:

a) $e=\frac{a}{c}$ b) $e=\frac{c}{a}$ c) $e=\frac{b}{c}$ d) $e=\frac{c}{b}$

5- د لنډ قطر او محراقونو ترمنځ اړیکه عبارت ده له:

a) $a^2=b^2-e^2$ b) $a^2+b^2=c^2$

c) $a^2=b^2+e^2$ d) $a^2=b^2+c^2$

6- د $(y-k)^2=4p(x-h)$ په معادله کې $p>0$ سره وي، نو:

a) د پارابولا خوله پاس خواته خلاصه ده. b) دپارابولا خوله لاندې خواته خلاص ده

c) دپارابولا خوله ښي خواته خلاص ده d) دپارابولا خوله کینې خواته خلاص ده.

7- د $(x+1)^2=8(y-2)$ یو پارابولا معادله په پام کې ونیسئ. دمحراق وضعیه کمیات یې عبارت دي له:

a) $F(-1,-2)$ b) $F(-1,4)$ c) $F(-1,2)$ d) $F(-4,-1)$

8- که چیرې F او F' د هایپربولا محراقونه وي، د p ټکی په کوم شرط د هایپربولا د محیط یو ټکی کیدلای شي؟

a) $|PF|+|PF'|=2a$ b) $|PF|-|PF'|=a$

c) $|PF|-|PF'|=2a$ d) $|PF|-|PF'|=0$

(c) ketabton.com: The Digital Library

9: د $y = x^2$ د پارابولا گراف متناظر دی نظر:

a) د y محور ته
b) د x محور ته
c) د x او y محورونو ته
c) د وضعیه کمیاتو مبدأ ته

10: په لاندې ځوابونو کې کوم یو د هایپربولا عن المرکزیت ښیي؟

a) $e<1$
b) $e=1$
c) $e>1$
d) $e=-1$

11: د $\frac{x^2}{4}+y^2=1$ د بیضوي د اوږد قطر موقعیت:

a) د y پر محور باندې دی.
b) د x پر محور باندې دی.
c) د x پر محور عمود دی.
d) د y له محور سره موازي دی.

12: په یوه مستوي کې د ټولو هغو ټکو هندسي محل چې له یوه ثابت ټکی څخه مساوي فاصلې لري. د څه په نامه یادېږي؟

a) کره
b) دایره
c) پارابولا
d) بیضوي

13: د $y^2=-4(x+2)$ پارابول دراس مختصات عبارت دي له:

a) $(2,4)$
b) $(4,2)$
c) $(2,0)$
d) $(-2,0)$

14: د $4x^2+4y^2+8y+3=0$ معادله عبارت ده له:

a) دایرې
b) بیضوي
c) پارابولا
d) هایپربولا

15: د $y=2x$ مستقیم خط د $\frac{(x-1)^2}{4}-(\frac{(y-2)^2}{9}=1$ هایپربولا په څو ټکو کې قطع کوي؟

16: د $2y=3x$ مستقیم خط د $2y^2-6y+5x-12=0$ منحني په څو ټکو کې قطع کوي؟

17 : لاندې معادلې په پام کې ونیسئ، لومړی هغه په معیاري ډول ولیکئ، بیا یې گرافونه رسم کړئ.

$a)\ x^2+4y^2=4$

$b)\ 9x^2+2y^2=15$

$c)\ 16x^2-96x+9y^2+90y+225=0$

$d)\ x^2+12x-120y+288=0$

18: د لاندې قیمتونو له مخې د هرې یوې بیضوي معادله پیدا کړئ:

a) $(0,0)$ مرکزي مختصه، $a=-2$ ، $e=0,75$ دي او لوی قطر یې د y پر محور باندې پروت دی.

b) $(0,0)$ مرکزي مختصه، $b=64$ $e=0,5$ دي او لوی قطر یې د x پر محور باندې پروت دی.

19: له لاندې معادلو څخه د بیضوي ټول اجزاوې پیدا کړئ.

a) $4(x-1)^2+y^2=4$

b) $\frac{x^2}{4}+\frac{y^2}{9}=1$

(c) ketabton.com: The Digital Library

20: د پارابولا لاندې معادلې لومړي په معیاري شکل ولیکئ او بیایې ګرافونه رسم کړئ.

a) $x^2 - 11y = 0$

b) $y^2 - 4y - 4x + 2 = 0$

21: د پارابولا لاندې هره یوه معادله په معیاري ډول واړوئ:

a) $4x^2 - y^2 - 8y - 32 = 0$

b) $2y^2 + 4y - x^2 + 10x - 25 = 0$

22: د هغې هایپربولا معادله پیدا کړئ چې $(-4,0)$ او $(4,0)$ د راسونو مختصات او $y = \pm\frac{5}{4}x$ د مجانبونو معادلې وي.

23: د هغې هایپربولا معادله پیدا کړئ چې $(-1,3)$ ، $(1,3)$ د راسونو مختصات او محراقي اوږدوالی یې 4 واحده وي.

24: د $y = 2x$ مستقیم خط د $\frac{(x+1)^2}{4} - \frac{(y-2)^2}{9} = 1$ هایپربولا په څو ټکو کې قطع کوي؟

(c) ketabton.com: The Digital Library

دویم ڤیرکی

مثلثات

(c) ketabton.com: The Digital Library

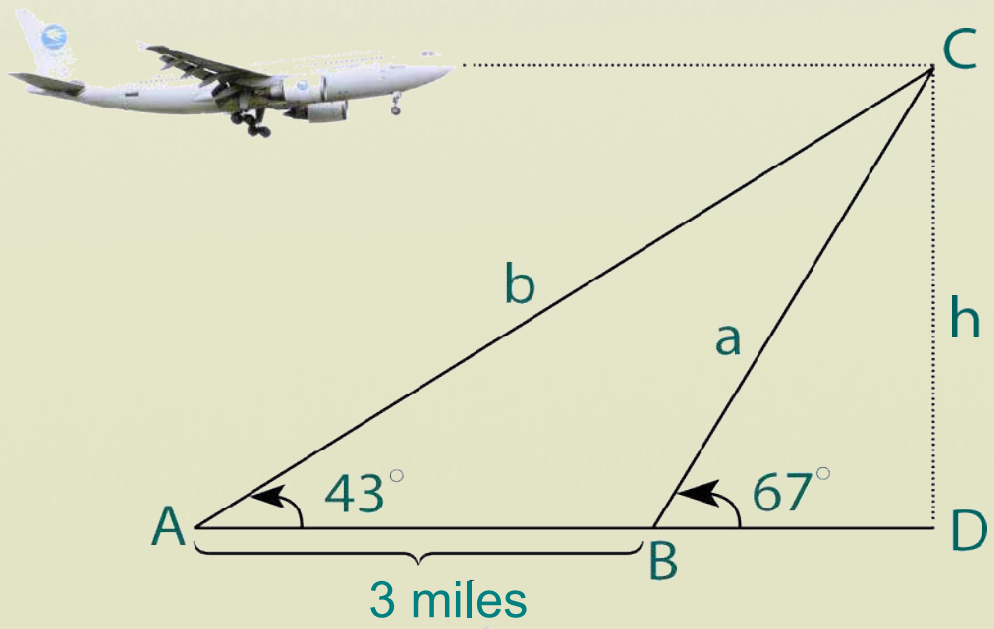

(c) ketabton.com: The Digital Library

د ساین قانون

Law of sine

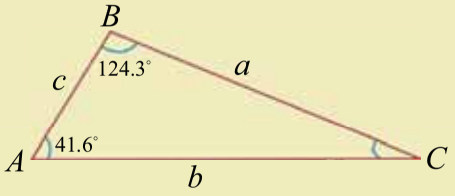

خرنګه کولای شو په مخامخ شکل کې د a د ضعلې او C زاویې اندازه پیدا کړو؟

فعالیت

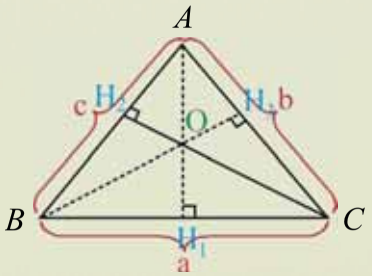

- د ABC یو حاده‌الزاویه مثلث رسم او د ضلعو اوږدوالی یې وټاکئ.
- د مثلث له هر رأس څخه د هغې پرمخامخ ضلعې د($\overline{AH_1}$, $\overline{BH_3}$, $\overline{CH_2}$) ارتفاعګانې رسم کړئ.
- د ABH_1 او BCH_1 په قایم‌الزاویه مثلثونو کې د ($\overline{AH_1}$) ارتفاع د $\sin B$ او $\sin C$ له جنسه پیدا او یو له بله سره یې پرتله کړئ.
- د ABH_3 او ACH_2 په قایم‌الزاویه مثلثونو کې د ($\overline{BH_3}$) ارتفاع د $\sin A$ او $\sin C$ له جنسه پیدا او یو له بله سره یې پرتله کړي.

له پورتني فعالیت څخه لاندې ثبوت په لاس راوړای شو.

ثبوت:

د ACH_1 او BAH_1 په قایم‌الزاویه مثلثونو کې لرو چې:

$$\sin B = \frac{\overline{AH_1}}{\overline{AB}} = \frac{\overline{AH_1}}{c}$$

$$\overline{AH_1} = c\sin B \quad ..... \quad (1)$$

$$\sin C = \frac{\overline{AH_1}}{\overline{AC}} = \frac{\overline{AH_1}}{b}$$

$$\overline{AH_1} = b\sin C \quad ..... \quad (2)$$

د (1) او (2) اړیکو له پرتلې څخه لیکلی شو چې:

$$c\sin B = b\sin C / \div bc$$

$$\frac{\sin B}{b} = \frac{\sin C}{c} \quad ..... \quad \mathrm{I}$$

(c) ketabton.com: The Digital Library

په همدې ډول د ABH_3 او BCH_3 په قایم‌الزاویه مثلثونو کې لیکلی شو چې:

$$\sin A = \frac{\overline{BH_3}}{c} \Rightarrow \overline{BH_3} = c\sin A \ \ldots\ldots\ldots \ (3)$$

$$\sin C = \frac{\overline{BH_3}}{a} \Rightarrow \overline{BH_3} = a\sin C \ \ldots\ldots\ldots \ (4)$$

د (3) او (4) اړیکې له پرتلې څخه لرو چې:

$$c\sin A = a\sin C / \div ac$$

$$\frac{\sin A}{a} = \frac{\sin C}{c} \ \ldots\ldots\ldots \ \text{II}$$

د I او II اړیکې له پرتلې څخه لیکلی شو چې:

$$\frac{\sin A}{a} = \frac{\sin B}{b} = \frac{\sin C}{c}$$

پایله: په هر $A\overset{\Delta}{B}C$ کې په داسی حال کې چې C, B, A زاویې او c, b, a د ضلعو اوږدوالی وي، لرو:

$$\frac{a}{\sin A} = \frac{b}{\sin B} = \frac{c}{\sin C}$$

پورتنی اړیکه(رابطه) په یوه مثلث کې د ساین د قانون(Law of sine) په نامه یادیږي.

د ساین د قضیې ثبوت په منفرج الزاویه مثلث کې:

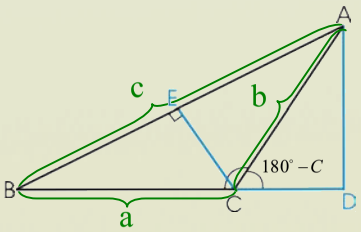

د ABC په مثلث کې چې د C زاویه یې منفرجه ده

په پام کې نیسو د $\overline{AD}$ او $\overline{CE}$ ارتفاع‌ګانې رسموو.

د ADC په قایم الزاویه مثلث کې لرو: $\sin(180^\circ - C) = \frac{\overline{AD}}{b}$

د بلې خوا د متممو زاویو څخه پوهیږو چې: $\sin(180^\circ - C) = \sin C$

نو: $\sin C = \frac{\overline{AD}}{b} \ldots\ldots (I)$

همدارنګه د ADB له قایم الزاویه مثلث څخه لرو چې: $\sin B = \frac{\overline{AD}}{c} \ldots\ldots (2)$

اوس (1) او (2) رابطې خوا په خوا یو پربل وېشو:

نو: $\frac{\sin C}{\sin B} = \frac{c}{b}$ یا $\longrightarrow \frac{\sin B}{b} = \frac{\sin C}{c} \ldots\ldots\ldots\ldots\ldots\ldots (1)$

(c) ketabton.com: The Digital Library

اوس د ACE په قایم الزاویه مثلث کې لیکلی شو:

$$\sin A = \frac{\overline{CE}}{b} .....(3)$$

د BEC په مثلث کې:

$$\sin B = \frac{\overline{CE}}{a} .....(4)$$

پورته 3 او 4 رابطې خوا په خوا یو پر بل وېشو او لیکو:

$$\frac{\sin A}{\sin B} = \frac{a}{b}$$

یا

$$\frac{\sin A}{a} = \frac{\sin B}{b} .....(5)$$

اوس د I او II رابطو له پرتلې څخه لیکلی شو چې:

$$\frac{\sin A}{a} = \frac{\sin B}{b} = \frac{\sin C}{c}$$

فعالیت

- زده‌کوونکي دې، د ساین قانون په قایم‌الزاویه مثلث کې وڅېړي او ثبوت دې کړي.

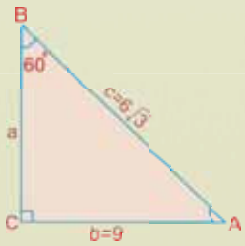

لومړی مثال: که چیرې د ABC په مثلث کې $B = 60^\circ$, $b = 9cm$ او $c = 6\sqrt{3}\,cm$ وي، د یوې ضلعې او دوو زاویو اندازې یې پیدا کړئ؟

حل: د ساین د قضیې یا قانون له مخې لیکلی شو چې:

$$\frac{b}{\sin B} = \frac{c}{\sin C}$$

$$\frac{9}{\sin 60^\circ} = \frac{6\sqrt{3}}{\sin C} \Rightarrow \sin C = \frac{6\sqrt{3}\cdot\sin 60^\circ}{9} = \frac{6\sqrt{3}\cdot\frac{\sqrt{3}}{2}}{9}$$

$$\sin C = \frac{3\cdot 3}{9} = \frac{\cancel{9}}{\cancel{9}} = 1 \Rightarrow \sin C = 1$$

څرنګه چې: $\sin 90^\circ = 1$ دی، نو: $C = 90^\circ$

همدارنګه پوهېږو چې په یوه مثلث کې:

$$A + B + C = 180^\circ$$

$$A + 60^\circ + 90^\circ = 180^\circ$$

$$A = 180^\circ - 150^\circ$$

$$A = 30^\circ$$

(c) ketabton.com: The Digital Library

د a ضلعي قیمت په لاندې ډول پیدا کولی شو :

$$\frac{\sin A}{a}=\frac{\sin B}{b} \Rightarrow a=\frac{\sin A\cdot b}{\sin B} \Rightarrow a=\frac{\sin 30^\circ\cdot 9}{\sin 60^\circ}$$

$$a=\frac{\frac{1}{2}\cdot 9}{\frac{\sqrt{3}}{2}} \Rightarrow a=\frac{9}{\sqrt{3}}=\frac{9\cdot\sqrt{3}}{3}=3\sqrt{3}$$

$$a=3\sqrt{3}\,cm$$

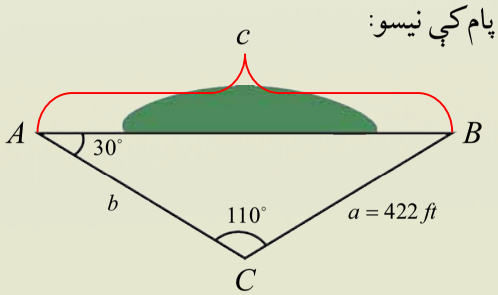

دویم مثال: یو ساختماني انجینر غواړي چې د دوو ټکو تر منځ واټن چې په منځ کې یې یوه غونډې پرته ده پیدا کړي.

حل: د ساین د قانون په کارولو سره $\sin A$ او $\sin C$ په پام کې نیسو:

$$\frac{\sin A}{a}=\frac{\sin C}{c}$$

$$c=\frac{a\cdot\sin C}{\sin A}=\frac{422\,ft\cdot\sin 110^\circ}{\sin 30^\circ}$$

څرنګه چې: $\sin 110^\circ=0.9396$ او $\sin 30^\circ=0.5$ دی.

نو: $c=\frac{422\,ft\cdot 0.9396}{0.5} \Rightarrow c=793.0224\,ft$

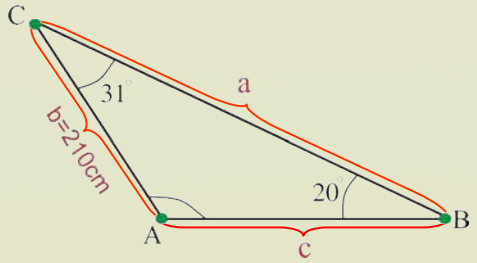

دریم مثال: په مخامخ شکل کې د دوو زاویو او یوې ضلعې اندازه راکړل شوې ده، د یوې نامعلومې زاویې او دوو ضلعو اندازه پیدا کړئ.

حل: پوهېږو چې د یوه مثلث د داخلي زاویو مجموعه 180° ده؛ نو نامعلومې زاویې یې داسې پیدا کولی شو:

$$A=180^\circ-(31^\circ+20^\circ)=180^\circ-51^\circ$$

$$A=129^\circ$$

(c) ketabton.com: The Digital Library

د a دپیداکولو لپاره لاند تناسب په پام کې نیسو:

$$\frac{\sin A}{a}=\frac{\sin B}{b} \Rightarrow \frac{\sin 129^\circ}{a}=\frac{\sin 20^\circ}{210}$$

$$a=\frac{\sin 129^\circ \cdot 210cm}{\sin 20^\circ}$$

څرنګه چې $\sin 20^\circ = 0.342$ او $\sin 129^\circ = 0.7771$ دي؛ نو:

$$a=\frac{0.7771\cdot 210}{0.342}=\frac{163.191}{0.342}=477.166cm$$

$$a=477.166cm$$

اوس د c ضلعې اوږدوالی د $\frac{\sin B}{b}=\frac{\sin C}{c}$ له رابطې څخه پیدا کوو:

$$\frac{\sin B}{b}=\frac{\sin C}{c} \Rightarrow \frac{\sin 20^\circ}{210}=\frac{\sin 31^\circ}{c}$$

$$c=\frac{210cm\cdot \sin 31^\circ}{\sin 20^\circ}$$

څرنګه چې $\sin 31^\circ = 0.5150$ او $\sin 20^\circ = 0.342$ دی د پورته قیمتونو په اېښودلو سره لیکلای شو چې:

$$c=\frac{0.5150\cdot 210}{0.342}=\frac{108.15}{0.342}=316.2$$

یادونه:

د ساین قانون هغه وخت کارولی شو چې:

- دوې زاویې او دمنځ ضلع یې معلومه وي.(ASA)، A زاویه او S ضلع ښیي.
- دوه ضلعې او د منځ زاویه یې معلومه وي.(SAS)، S ضلع او A زاویه ښیي.

(c) ketabton.com: The Digital Library

پوښتنې

1. که چیرې د یوه مثلث د ضلعو اوږدوالی $a = 8$, $b = 5$ او $c = 10$ واحده وي، د B د زاویې اندازه پیدا کړئ.

2.

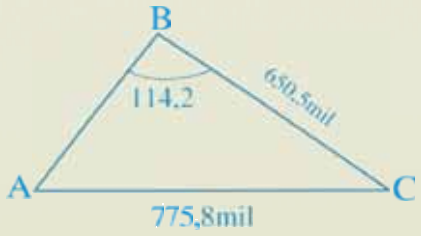

لاندې شکل په پام کې ونیسئ د A او B د ښارونو ترمنځ واټن پیدا کړئ؟

(c) ketabton.com: The Digital Library

د کوساین قانون

Law of cosine

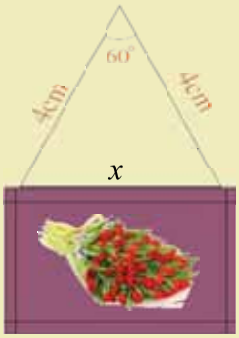

د یوه شکل چارت د مېخ په مرسته د دېوال پر مخ ځړول شوی دی، که چیرې د مېخ د دوو خواوو د تار اوږدوالی هر یو $4cm$ وي او د منځ زاویه یې 60° وي، د (x) تار د دوو ټکو ترمنځ واټن د کوم قانون په مرسته پیدا کولی شو؟

فعالیت

- د ABC کیفي مثلث رسم او د هر رأس مخامخ ضلعې په ترتیب سره په c, b, a وښایاست.
- د B له رأس څخه د $\overline{AC}$ پر ضلع ارتفاع رسم کړئ.
- په جوړ شوو قایم‌الزاویه مثلثونو کې د فیثاغورث قضیه تطبیق کړئ.
- په قایم‌الزاویه مثلثونو کې د $\overline{BH}$ او $\overline{HC}$ قیمتونه د B او C زاویو د cos له جنسه، په ترتیب سره پیدا او د فیثاغورث په رابطه کې یې وضع کړئ.
- ممکنه الجبري محاسبې ترسره او وروستی رابطه یې ولیکئ.

د پورتني فعالیت د سرته رسولو څخه وروسته داسې ثبوتوو:

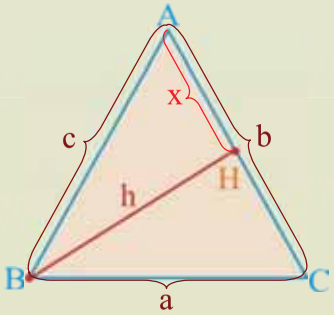

ثبوت: د ABC په حاده‌الزاویه مثلث کې د $\overline{BH}$ ارتفاع رسموو

$$\overline{CH} = b - x \quad , \quad \overline{AH} = x \quad , \quad \overline{BH} = h$$

د BCH په قایم الزاویه مثلث کې لرو:

$$\overline{BC}^2 = \overline{CH}^2 + \overline{BH}^2$$

$$a^2 = (b-x)^2 + h^2 \quad ..... \quad \text{I}$$

د AHB په قایم الزاویه مثلث کې د h اوږدوالې پیداکوو:

$$h^2 = c^2 - x^2 \quad ..... \quad \text{II}$$

د I او II له اړیکو څخه لیکلی شو چې:

$$a^2 = (b-x)^2 + c^2 - x^2$$

$$a^2 = b^2 - 2bx + x^2 + c^2 - x^2$$

$$a^2 = b^2 + c^2 - 2bx$$

(c) ketabton.com: The Digital Library

د AHB په قایم‌الزاویه مثلث کې:

$$coA = \frac{x}{c} \Rightarrow x = c \cdot \cos A$$

په پورتنی اړیکه کې د x پر ځای $c \cdot \cos A$ قیمت اېږدو، نو:

$$\cos A = \frac{b^2 + c^2 - a^2}{2bc}$$ یا $$a^2 = b^2 + c^2 - 2bc\cos A$$

پایله:په هر مثلث کې دا لاندې اړیکې سمې دي:

$$\cos A = \frac{b^2 + c^2 - a^2}{2bc}$$ یا $$a^2 = b^2 + c^2 - 2bc\cos A$$

$$\cos B = \frac{a^2 + c^2 - b^2}{2ac}$$ یا $$b^2 = a^2 + c^2 - 2ac\cos B$$

$$\cos C = \frac{a^2 + b^2 - c^2}{2ab}$$ یا $$c^2 = b^2 + a^2 - 2ba\cos C$$

فعالیت

- په همدې مثلث کې دې دوې نورې اړیکې یعنې $\sin C$ او $\sin B$ زده‌کوونکي ثبوت کړي.

یادونه: د کوساین قانون هغه وخت کارولی شو چې:

- چې دوې ضلعې او د منځ زاویې یې معلومې وي.(SAS)، S ضلع او A زاویه ښیي.
- د مثلث درې ضلعې معلومې وي.(SSS)، S یوه ضلع ښیي .

د ساین او کوساین د قانون له کارولو څخه، د مثلث د عناصرو د پیدا کولو لپاره له لاندې جدول څخه کار اخلو:

د یوه مثلث د عناصرو پیدا کول	
د کارولو فورمول	راکړل شوی معلومات
د کوساین او وروسته دساین قانون	(SSS) ضلع، ضلع، ضع
د ساین قانون	SAA (زاویه، زاویه، ضلع)
د ساین قانون	ASA (زاویه، ضلع، زاویه)
د کوساین قانون وروسته د ساین	SAS (ضلع،زاویه، ضلع)
امکان نه لري	AAA (زاویه، زاویه، زاویه)

(c) ketabton.com: The Digital Library

لومړی مثال: د ABC په مثلث کې د هغو دریو ضلعو اندازې په لاندې ډول راکړل شوي دي، د A زاویې اندازه وټاکئ.

حل:

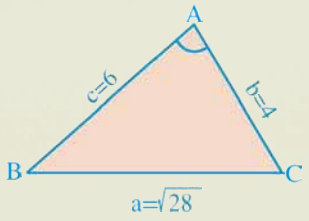

$$a=\sqrt{28} \quad , \quad b=4 \quad , \quad c=6 \quad , \quad A=?$$

$$a^2=b^2+c^2-2bc.\cos A$$

$$(\sqrt{28})^2=(4)^2+(6)^2-2\cdot 4\cdot 6\cos A$$

$$28=16+36-48\cos A \quad \Rightarrow \quad 28=52-48\cos A$$

$$48\cos A=52-28 \quad \Rightarrow \quad 48\cos A=24$$

$$\cos A=\frac{24}{48}=\frac{1}{2}$$

$$\boxed{A=60^\circ}$$

دویم مثال: د ABC په مثلث کې که چیرې دوې ضلعې یې هر یوه $a=16$, $b=10$ واحده او د منځ زاویه یې $C=110^\circ$ وي، د c ضلعې اوږدوالی پیدا کړئ.

حل:

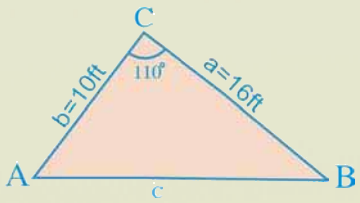

$$c^2=a^2+b^2-2ab\cos C$$

$$c^2=(16)^2+(10)^2-2(16)10\cos 110^\circ$$

$$c^2=256+100-320\cos 110^\circ$$

$$c^2=356-320\cos 110^\circ$$

$$c=\sqrt{356-320\cos 110^\circ}$$

څرنګه چې : $\cos 110^\circ=0.342$ دی، نو:

$$c=\sqrt{356-320(0.342)} \quad \Rightarrow \quad c=\sqrt{356-109.44}$$

$$\boxed{c=15.70}$$

دریم مثال: یو پتنګ(کاغذ پران) له $100m$ واټن تار سره په هوا کې دی، که تار د ځمکې له سطحې سره 60° زاویه جوړه کړې وي، له ځمکې څخه د پتنګ لوړوالی پیدا کړئ.

حل: د OHL په قایم‌الزاویه مثلث کې لرو، چې:

$$\cos 60^\circ=\frac{\overline{OL}}{\overline{OH}}=\frac{x}{100} \quad \Rightarrow \quad x=100\cdot\cos 60^\circ=100\cdot\frac{1}{2}=50m$$

(c) ketabton.com: The Digital Library

د کوساین قانون له مخې لرو چې:

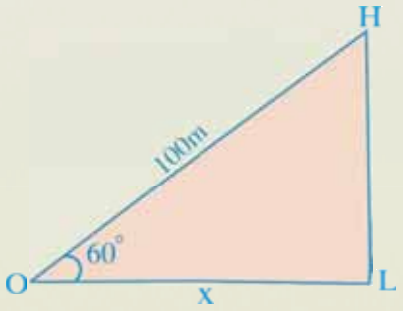

$$\overline{HL}^2 = \overline{OH}^2 + \overline{OL}^2 - 2\overline{OH}\cdot\overline{OL}\cdot\cos 60^\circ$$

$$\overline{HL}^2 = (100)^2 + (50)^2 - 2\cdot 100\cdot 50\cdot\frac{1}{2}$$

$$\overline{HL}^2 = 10000 + 2500 - 5000$$

$$\overline{HL}^2 = 7500m^2 \quad \Rightarrow \overline{HL} = \sqrt{7500}m = 50\sqrt{3}\,m$$

$$\overline{HL} = 86.6m$$

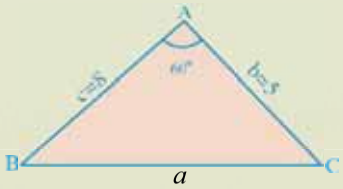

څلورم مثال: که چیرې د ABC په مثلث کې $A = 60^\circ$, $c = 8$, $b = 5$ وي، د a او $\sin C$ اندازه پیدا کړئ.

حل: لومړی د کوساین د قضیې په کارلوسره د a ضلع او بیا $\sin C$ پیدا کوو.

$$a^2 = b^2 + c^2 - 2bc\cos A \quad \Rightarrow \quad a^2 = 25 + 64 - 80\cdot\frac{1}{2} = 89 - 40$$

$$a^2 = 49 \quad \Rightarrow \quad a = 7$$

د ساین د قضیې له مخې لیکو چې:

$$\frac{\sin C}{c} = \frac{\sin A}{a}$$

$$\sin C = \frac{c\cdot\sin A}{a} = \frac{8\cdot\frac{\sqrt{3}}{2}}{7}$$

$$\sin C = \frac{4\sqrt{3}}{7}$$

پوښتنې

1. که چیرې د ABC په مثلث کې $a = 5ft$, $b = 4ft$ او $A = 45^\circ$ وي، د مثلث نامعلومې ضلعې او زاویې پیدا کړئ.
2. که چیرې په یوه مثلث کې $a = 3cm$ او $b = 9cm$ او د دوی ترمنځ زاویه 60° وي د c د ضلعې اوږدوالی پیدا کړئ؟

(c) ketabton.com: The Digital Library

د ټانجنټ قانون

Law of tangent

په هر مثلث کې د زاویو او ضلعو ترمنځ د tan له جنسه مخامخ اړیکه شتون لري.

$$\frac{a+b}{a-b}=\frac{\tan\frac{A+B}{2}}{\tan\frac{A-B}{2}}$$

فعالیت

- د ساین قانون مساوي په D ولیکئ.
- د sin قانون هر دوه، نسبتونه یعنې $\frac{b}{\sin B}$ او $\frac{a}{\sin A}$ په جلا جلا ډول مساوي له D سره ولیکئ.
- پورته دوه نسبتونه د ضلعو د اوږدوالي له مخې ولیکئ.
- دوه پورتنی اړیکې لومړی جمع او بیا یې تفریق کړئ.
- لاسته راغلي اړیکې یو پر بل ووېشئ.
- الجبري محاسبې ترسره او د پایلې فورمول ولیکئ.

پورته فعالیت په لاندې ډول ثبوتوو.

ثبوت: د ساین قانون په پام کې نیسو:

$$\frac{c}{\sin C}=\frac{a}{\sin A}=\frac{b}{\sin B}=D$$

$$\frac{a}{\sin A}=D \Rightarrow a=D\sin A \quad , \quad \frac{b}{\sin B}=D \Rightarrow b=D\sin B$$

پورتنی اړیکې لومړی جمع او بیا تفریقوو:

$$a+b=D(\sin A+\sin B)$$
$$a-b=D(\sin A-\sin B)$$

پورتنی اړیکې یو پر بل وېشو:

$$\frac{a+b}{\bar{a}-\bar{b}}=\frac{\sin A+\sin B}{\sin A-\sin B}=\frac{2\sin\frac{A+B}{2}\cos\frac{A-B}{2}}{2\cos\frac{A+B}{2}\sin\frac{A-B}{2}}$$

$$\frac{a+b}{a-b}=\tan\frac{A+B}{2}\cdot\cot\frac{A-B}{2}$$

(c) ketabton.com: The Digital Library

څرنګه چې $\cot\frac{A-B}{2}=\frac{1}{\tan\frac{A-B}{2}}$ دی.

نو په پایله کې لیکلی شو چې:

$$\frac{a+b}{a-b}=\frac{\tan\frac{A+B}{2}}{\tan\frac{A-B}{2}}$$

فعالیت

- لاندې اړیکې پیدا کړئ.

$$\frac{c+a}{c-a}=\frac{\tan\frac{C+A}{2}}{\tan\frac{C-A}{2}} \quad , \quad \frac{b+c}{b-c}=\frac{\tan\frac{B+C}{2}}{\tan\frac{B-C}{2}}$$

- پورتنی اړیکې په یوه مثلث کې د ضلعې او زاویې ترمنځ اړیکې د tan اړیکه بلل کېږي.

لومړی مثال: د ABC په مثلث کې $\frac{b-c}{b+c}=\frac{1}{\sqrt{3}}$ او $A=90^\circ$ دی، د B او C زاویو اندازه پیدا کړئ.

حل: پوهېږو چې په هر مثلث کې:

$$A+B+C=180^\circ$$

$$B+C=180^\circ-90^\circ$$

$$B+C=90^\circ \Rightarrow \frac{B+C}{2}=45^\circ$$

$$\left.\begin{array}{l}\frac{b-c}{b+c}=\frac{1}{\sqrt{3}}\\ A=90^\circ\\ B=?\\ C=?\end{array}\right\} \frac{b-c}{b+c}=\frac{\tan\frac{B-C}{2}}{\tan\frac{B+C}{2}} \Rightarrow \frac{\sqrt{3}}{3}=\frac{\tan\frac{B-C}{2}}{\tan 45^\circ}$$

$$\tan\frac{B-C}{2}=\frac{1}{\sqrt{3}}=\tan 30^\circ \quad , \quad \tan\frac{B-C}{2}=\tan 30^\circ$$

$$\frac{B-C}{2}=30^\circ \Rightarrow B-C=60^\circ \quad ..... \text{ I}$$

$$A+B+C=180^\circ$$

له بلې خوا په هر مثلث کې:

$$B+C=180^\circ-A \Rightarrow B+C=180^\circ-90^\circ$$

$$B+C=90^\circ \quad ..... \text{ II}$$

(c) ketabton.com: The Digital Library

له I او II اړیکو څخه لاندې پایله په لاس راځي:

د نوموړي سیستم له حلولو څخه وروسته د B قیمت په لاس راوړو:

$$B - C = 60^\circ \quad \text{.....} \quad \text{I}$$
$$B + C = 90^\circ \quad \text{.....} \quad \text{II}$$
$$2B = 150^\circ$$
$$\boxed{B = 75^\circ}$$

اوس د B قیمت په اېښودلو سره د C زاویه پیدا کوو:

$$B - C = 60^\circ$$
$$75^\circ - C = 60^\circ$$
$$-C = 60^\circ - 75^\circ$$
$$\boxed{C = 15^\circ}$$

دویم مثال: که چیرې د ABC په یوه مثلث کې $c = 432$, $B = 42^\circ \ 30'$ او $a = 925$ وي، د مثلث نورې اجزاوې پیدا کړئ.

حل:

$$A + B + C = 180^\circ \ \Rightarrow \ A + C = 180^\circ - B \ \Rightarrow \ A + C = 180^\circ - 42^\circ \ 30'$$
$$A + C = 179^\circ \ 60' - 42^\circ \ 30' \Rightarrow A + C = 137^\circ \ 30' \quad \text{.....} \quad \text{I}$$
$$\frac{A+C}{2} = \frac{137^\circ \ 30'}{2} \Rightarrow \frac{A+C}{2} = \frac{136^\circ \ 90'}{2} = 68^\circ \ 45'$$
$$\frac{\tan\frac{A+C}{2}}{\tan\frac{A-C}{2}} = \frac{a+c}{a-c}$$

اوس د زاویې او ضلعو قیمتونه په پورتنی اړیکه کې اېږدو، یعنې:

$$\frac{\tan 68^\circ \ 45'}{\tan\frac{A-C}{2}} = \frac{925+432}{925-432} \ \Rightarrow \ \frac{\tan 68^\circ \ 45'}{\tan\frac{A-C}{2}} = \frac{1357}{493}$$

یا:

$$1357 \cdot \tan\frac{A-C}{2} = 493 \cdot \tan 68^\circ \ 45' \qquad \Rightarrow \ \tan\frac{A-C}{2} = \frac{493}{1357} \cdot \tan 68^\circ \ 45'$$

(c) ketabton.com: The Digital Library

له مثلثاتي جدول څخه پوهېږو چې $\tan 68^\circ\ 45' = 2.5714$ دی؛ نو:

$$\tan\frac{A-C}{2} = 0.9341 \quad \Rightarrow \frac{A-C}{2} = 42^\circ\ 59'$$

$$\boxed{A - C = 85^\circ\ 58' \ \ldots\ldots\ \text{II}}$$

اوس د I او II اړیکو په پام کې نیولو سره لیکو:

$$A + C = 137^\circ\ 30' \ \ldots\ldots\ \text{I}$$

$$A - C = 85^\circ\ 58' \ \ldots\ldots\ \text{II}$$

$$2A = 222^\circ\ 88'$$

$$\boxed{A = 111^\circ\ 44'}$$

$$C = 137^\circ\ 30' - A \ \Rightarrow\ C = 137^\circ\ 30' - 111^\circ\ 44'$$

$$C = 136^\circ\ 90' - 111^\circ\ 44'$$

$$\boxed{C = 25^\circ\ 46'}$$

$$\frac{\sin B}{b} = \frac{\sin C}{c} \ \Rightarrow\ b = c \cdot \frac{\sin B}{\sin C}$$

$$b = \frac{432 \sin 42^\circ\ 30'}{\sin 25^\circ\ 46'}$$

$$\sin 42^\circ\ 30' = 0.6756$$

$$\sin 25^\circ\ 46' = 0.4346$$

$$b = \frac{432}{0.4346} \cdot 0.6756 = 994.01 \cdot 0.6756 = 671.5582cm$$

پوښتنې

د لاندې ورکړل شوو عناصرو له مخې د مثلث نامعلومې اجزاوې پیدا کړئ.

a) که چیرې $a = 35ft$, $B = 60^\circ$, $C = 75^\circ$ وي.

b) که چیرې $\alpha = 45^\circ$, $b = 37m$ او $\gamma = 75^\circ$ وي.

(c) ketabton.com: The Digital Library

مثلثاتي مطابقتونه

Trigonometry identities

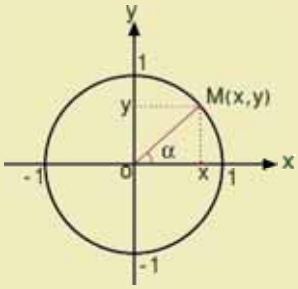

پـوهېږو چـې $(a+b)^2 = a^2 + 2ab + b^2$ يـو الجبـري مطابقـت دی، ځکـه د a او b پـه ټولـو قيمتونـو سـره د مساوات داوړه خواوې برابرېږي.

آيا $\sin^2\alpha + \cos^2\alpha = 1$ يو مثلثاتي مطابقت کيدلی شي؟

فعاليت

- په لاندې جدول کې د α د مختلفو قيمتونو لپاره د A او B افادو قيمتونه بشپړ کړئ.

α	$A = \dfrac{\cot\alpha}{\csc - 1}$	$B = \dfrac{\csc\alpha + 1}{\cot\alpha}$
0°		
30°		
45°		
60°		
90°		

- د جدول له بشپړولو څخه وروسته د A او B قيمتونه پرتله او اړيکه يې وليکئ.

له پورتني فعاليت څخه لاندې تعريف لاسته راځي.

تعريف: هغه مثلثاتي مساوات چې د زاويې په ټولو قيمتونو سره ، د مساوات دواړه خواوې برابرې شي، مثلثاتي مطابقت بلل کېږي،لکه:

$$\frac{\cot\alpha}{\csc\alpha - 1} = \frac{\csc\alpha + 1}{\cot\alpha}$$

که α هر قيمت واخلي، د پورته مساوات دواړه خواوې مساوي کېږي.

(c) ketabton.com: The Digital Library

د α د زاویې د هر قیمت لپاره د $\sin^2\alpha+\cos^2\alpha=1$ مطابقت ثبوت کړئ.

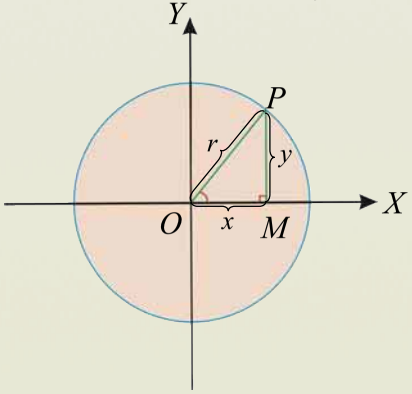

ثبوت: د $C(O,r)$ په مثلثاتي دایره کې د OMP په قایم-الزاویه مثلث کې گورو او لیکلی شو چې:

$\sin\alpha=\frac{y}{r}$ او $\cos\alpha=\frac{x}{r}$

له بلې خوا د فیثارغورث له قضیې څخه لرو:

$$y^2+x^2=r^2$$

د مساوات دواړه خواوې په r^2 وېشو:

$$\frac{x^2}{r^2}+\frac{y^2}{r^2}=\frac{r^2}{r^2} \quad \text{یا} \quad (\frac{x}{r})^2+(\frac{y}{r})^2=1$$

اوس د $\frac{y}{r}$ په ځای $\sin\alpha$ او $\frac{x}{r}$ په ځای $\cos\alpha$ لیکو.

نو لیکلی شو: $\sin^2\alpha+\cos^2\alpha=1$ یا $\cos^2\alpha+\sin^2\alpha=1$

مثلثاتي اساسي اړیکې عبارت دي له:

$$\sin^2\alpha+\cos^2\alpha=1 \quad , \quad 1+\tan^2\alpha=\sec^2\alpha \quad , \quad 1+\cot^2\alpha=\csc^2\alpha$$

د مثلثاتو فرعي اړیکې عبارت دي له:

$$\sec\alpha=\frac{1}{\cos\alpha} \quad , \quad \cos\alpha\cdot\sec\alpha=1$$

$$\csc\alpha=\frac{1}{\sin\alpha} \quad , \quad \sin\alpha\cdot\csc\alpha=1 \quad , \quad \cot\alpha=\frac{\cos\alpha}{\sin\alpha}$$

$$tag\,\alpha=\frac{\sin\alpha}{\cos\alpha} \quad , \quad \tan\alpha\cdot\cot\alpha=1 \quad , \quad \cot\alpha=\frac{1}{\tan\alpha}$$

اوس غواړو د $1+\tan^2\alpha=\sec^2\alpha$ اړیکه ثبوت کړو.

ثبوت: د فیثاغورث د قضیې په کارلو سره لیکو $x^2+y^2=r^2$

د مساوات دواړه خواوې په x^2 وېشو. $\frac{x^2}{x^2}+\frac{y^2}{x^2}=\frac{r^2}{x^2}\Rightarrow 1+(\frac{y}{x})^2+(\frac{r}{x})^2$

په نتیجه کې په پورته افاده کې د $\frac{r}{x}$ او $\frac{y}{x}$ د قیمتونو په لیکلو سره لیکو: $1+\tan^2\alpha=\sec^2\alpha$

(c) ketabton.com: The Digital Library

فعالیت

- **د مثلثاتي نسبتونو په کارولو سره ثبوت کړئ چې :** $1+\cot^2\alpha=\csc^2\alpha$

په عمومي توګه د مطابقتونو د حل یا ثبوت لپاره د مساوات له یوې خوا له افادې څخه د بلې خوا افاده لاسته راوړو، یعنې یوې خواته مختلفې عملیې لکه مربع کول، تجزیه، ضرب او نورې عملیې سرته رسوو، څو د بلې خوا افاده لاسته راشي، که چېرې په یوه الجبري افاده کې مثلثاتي نسبتونه یوه یا څو زاویې وي، مثلثاتي افاده بلل کېږي، د مثلثاتي اړیکو په واسطه مثلثاتي افادې ساده کولی شو.

د موضوع دلا ښه پوهېدو لپاره لاندې لارښوونې او مثالونه په پام کې ونیسئ.

لومړی مثال: د $\dfrac{\sin\alpha\cos\alpha\cdot\tan\alpha\cot\alpha}{1-\sin^2\alpha}$ مثلثاتي افاده ساده کړئ.

حل:

$$\frac{\sin\alpha\ \cos\alpha\dfrac{\sin\alpha}{\cos\alpha}\cdot\dfrac{\cos\alpha}{\sin\alpha}}{\cos^2\alpha}=\frac{\sin\alpha\cdot\cos\alpha}{\cos^2\alpha}=\frac{\sin\alpha}{\cos\alpha}=\tan\alpha$$

دویم مثال: د $\sin^2\beta\cdot\cot^2\beta+\cos^2\beta\cdot\tan^2\beta+\tan^2\beta=1+\tan^2\beta$ مثلثاتي مطابقت ثبوت کړئ.

حل: په لاندې ډول افاده ساده کوو:

$$\sin^2\beta\cot^2\beta+\cos^2\beta\tan^2\beta+\tan^2\beta=\sin^2\beta\frac{\cos^2\beta}{\sin^2\beta}+\cos^2\beta\cdot\frac{\sin^2\beta}{\cos^2\beta}$$

$$+\tan^2\beta=\cos^2\beta+\sin^2\beta+\tan^2\beta=1+\tan^2\beta$$

دریم مثال: لاندې افاده د $\cos\beta$ له جنسه حساب کړئ.

$$(1-\sin^2\beta)\ \ (1+\sec^2\beta)=?$$

حل: $$(1-\sin^2\beta)(1+\sec^2\beta)=\cos^2\beta(1+\frac{1}{\cos^2\beta})=\cos^2\beta(\frac{\cos^2\beta+1}{\cos^2\beta})=\cos^2\beta+1$$

(c) ketabton.com: The Digital Library

څلورم مثال: ثبوت کړئ چې $(\sin\alpha+\cos\alpha)^2+(\sin\alpha-\cos\alpha)^2=2$

حل:د مطابقت د کېڼ اړخ قوسونو ته انکشاف ورکوو.

$$(\sin\alpha+\cos\alpha)^2+(\sin\alpha-\cos\alpha)^2=2$$
$$\sin^2\alpha+2\sin\alpha\cos\alpha+\cos^2\alpha+\sin^2\alpha-2\sin\alpha\cos\alpha+\cos^2\alpha=2$$
$$2\sin^2\alpha+2\cos^2\alpha=2(\sin^2\alpha+\cos^2\alpha)=2\cdot1=2$$

پنځم مثال: لاندې مطابقت ثبوت کړئ.

$$\frac{\sin A}{1+\cos A}+\frac{1+\cos A}{\sin A}=2\csc A$$

حل:

$$\frac{\sin A}{1+\cos A}+\frac{1+\cos A}{\sin A}=2\csc A$$
$$\frac{\sin^2 A+(1+\cos A)^2}{\sin A(1+\cos A)}=\frac{\sin^2 A+1+2\cos A+\cos^2 A}{\sin A(1+\cos A)}=\frac{\sin^2 A+\cos^2 A+1+2\cos A}{\sin A(1+\cos A)}$$
$$\frac{1+1+2\cos A}{\sin A(1+\cos A)}=\frac{2+2\cos A}{\sin A(1+\cos A)}=\frac{2(1+\cos A)}{\sin A(1+\cos A)}=2\cdot\frac{1}{\sin A}=2\csc A$$

شپږم مثال: وښایاست چې $\frac{1+\tan^2 A}{1+\cot^2 A}=\tan^2 A$

حل:

$$1+\tan^2 A=\sec^2 A$$
$$1+\cot^2 A=\csc^2 A$$
$$\frac{\sec^2 A}{\csc^2 A}=\tan^2 A \quad\Rightarrow\quad \frac{\frac{1}{\cos^2 A}}{\frac{1}{\sin^2 A}}=\frac{\sin^2 A}{\cos^2 A}=\tan^2 A$$
$$\tan^2 A=\tan^2 A$$

(c) ketabton.com: The Digital Library

اووم مثال: لاندې مطابقت ثبوت کړئ.

$$(\sin\alpha+\cos\alpha)(\cot\alpha+\tan\alpha)=\frac{1}{\cos\alpha}+\frac{1}{\sin\alpha}$$

حل: دکینې خوا په افاده کې د $\cot\alpha$ او $\tan\alpha$ قیمتونه د $\sin\alpha$ او $\cos\alpha$ له جنسه اړدو.

$$(\sin\alpha+\cos\alpha)\left(\frac{\cos\alpha}{\sin\alpha}+\frac{\sin\alpha}{\cos\alpha}\right)$$

$$=(\sin\alpha+\cos\alpha)\left(\frac{\cos^2\alpha+\sin^2\alpha}{\sin\alpha\cos\alpha}\right)=(\sin\alpha+\cos\alpha)\frac{1}{\sin\alpha\cdot\cos\alpha}$$

$$=\frac{\sin\alpha}{\sin\alpha\cdot\cos\alpha}+\frac{\cos\alpha}{\sin\alpha\cdot\cos\alpha}=\frac{1}{\cos\alpha}+\frac{1}{\sin\alpha}$$

$$(\sin\alpha+\cos\alpha)(\cot\alpha+\tan\alpha)=\frac{1}{\cos\alpha}+\frac{1}{\sin\alpha}$$

اتم مثال: د $\frac{\cos(x-y)}{\cos x\sin y}=\tan x+\cot y$ مطابقت ثبوت کړئ.

حل:

$$\frac{\cos(x-y)}{\cos x\sin y}=\frac{\cos x\cos y+\sin x\sin y}{\cos x\sin y}$$

$$=\frac{\cos x\cos y}{\cos x\sin y}+\frac{\sin x\sin y}{\cos x\sin y}\quad\Rightarrow\quad\frac{\cos y}{\sin y}+\frac{\sin x}{\cos x}$$

$$=\cot y+\tan x=\tan x+\cot y$$

نهم مثال: د $\sin^2\frac{x}{2}=\frac{\tan x-\sin x}{2\tan x}$ مطابقت ثبوت کړئ.

حل: پوهېږو چې $\sin^2\frac{x}{2}=\frac{1-\cos x}{2}$ دی.

اوس د معادلې دواړه خواوې په $\frac{\tan x}{\tan x}$ کې ضربوو؛ نو:

$$\frac{1-\cos x}{2}=\frac{\tan x-\sin x}{2\tan x}$$

$$=\frac{\tan x}{\tan x}\cdot\frac{1-\cos x}{2}=\frac{\tan x-\tan x\cos x}{2\tan x}$$

$$=\frac{\tan x-(\frac{\sin x}{\cos x})\cos x}{2\tan x}=\frac{\tan x-\sin x}{2\tan x}$$

(c) ketabton.com: The Digital Library

لسم مثال: د $\frac{1+\sin x}{\cos x}+\frac{\cos x}{1+\sin x}=2\sec x$ مطابقت ثبوت کړئ.

حل:

$$\frac{1+\sin x}{\cos x}+\frac{\cos x}{1+\sin x}=\frac{(1+\sin x)^2+\cos^2 x}{\cos x(1+\sin x)}$$

$$=\frac{1+2\sin x++\sin^2 x+\cos^2 x}{\cos x(1+\sin x)}$$

$$=\frac{1+2\sin x+1}{\cos x(1+\sin x)}=\frac{2+2\sin x}{\cos x(1+\sin x)}$$

$$=\frac{2(1+\sin x)}{\cos x(1+\sin x)}=\frac{2}{\cos x}=2\cdot\frac{1}{\cos x}$$

$$=2\sec x$$

پوښتنې

1. د مثلثاتو د اساسي اړیکو په پام کې نیولو سره د هرې پوښتنې معادل افاده پیدا کړئ.

$a)\ \frac{\sin 250^\circ}{\cos 250^\circ}$ $\quad b)\ \sqrt{\sec^2\beta-1}$ $\quad c)\ \frac{1}{\cos 80^\circ}$

2. هره افاده د $\sin\beta$ له جنسه پیدا کړئ.

$a)\ \cot\beta\cos\beta$, $\quad b)\ \cot^2\beta$

3. لاندې مطابقتونه ثبوت کړئ.

$a)\ \frac{\cos ec\alpha}{\cot an\alpha+\tan\alpha}=\cos\alpha$ $\quad b)\ \frac{1-\tan^2 x}{1+\tan^2 x}=\cos 2x$

$c)\ \frac{\sin\alpha+\sin 2\alpha}{1+\cos\alpha+\cos 2\alpha}=tag\alpha$ $\quad d)\ \frac{\tan x-\cot x}{\tan+\cot x}=1-2\cos^2 x$

(c) ketabton.com: The Digital Library

مثلثاتي معادلې

Trigonometric equation

$\sin^2\alpha + \cos^2\alpha = 1$ یو مثلثاتي مطابقت دی،

آیا $\sin\alpha + \cos\alpha = 1$ یو مطابقت دی که یوه معادله؟

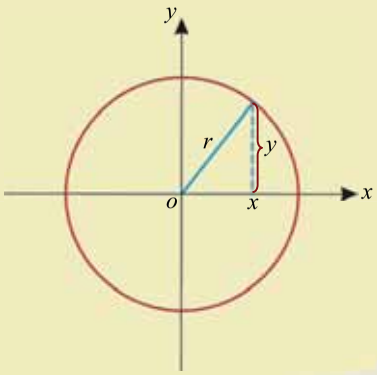

فعالیت

- په لاندې جدول کې د $1-2\sin\beta = 0$ او $1+tag^2\beta = \sec^2\beta$ د β د کومو قیمتونو لپاره صحیح دي.

β	$1-2\sin\beta = 0$	$1+\tan^2\beta = \sec^2\beta$
0°		
30°		
60°		
90°		

- د β د مختلفو قیمتونو لپاره د $1+\tan^2\beta = \sec^2\beta$ او $1-2\sin\beta = 0$ ترمنځ څه ډول اړیکې شتون لري.

_ آیا $1+\tan^2\beta = \sec^2\beta$ یو مطابقت دی، که یوه معادله؟

_ آیا $1-2\sin\beta = 0$ یو مطابقت دی، که یوه معادله؟

له پورتني فعالیت څخه لاندې تعریف په لاس راځي.

تعریف: هغه مثلثاتي مساوات چې د زاویې په ځینو قیمتونو سره د مساوات دواړه خواوې مساوي کېږي، مثلثاتي معادله بلل کېږي.

هر مثلثاتي مطابقت یوه معادله کیدلی شي، خو هره مثلثاتي معادله، مثلثاتي مطابقت نه شي کېدلای.

هره مثلثاتي معادله له لاندې څلورو حالتونو څخه په یو حالت باندې حلولای شو.

(c) ketabton.com: The Digital Library

لومړی حالت: د $a\sin\alpha + b = 0$ معادله د پورتنی معادلې په حل کې د مناسب ځواب د پیدا کولو لپاره لاندې مثالونه په پام کې ونیسئ.

مثال: د $2\sin x - 1 = 0$ مثلثاتي معادلې د حل سټ پیدا کړئ.

حل: لومړی د $\sin x$ قیمت لاسته راوړو: $2\sin x - 1 = 0 \;\Rightarrow\; 2\sin x = 1 \;\Rightarrow\; \sin x = \frac{1}{2}$

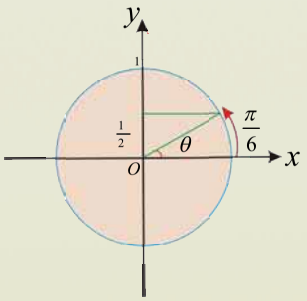

اوس د $\left[-\frac{\pi}{2}, \frac{\pi}{2}\right]$ په انټروال کې هغه زاویه پیدا کوو چې sin یې $\frac{1}{2}$ شي.

$$\sin x = \frac{1}{2} \;\Rightarrow\; \sin x = \sin\frac{\pi}{6}$$

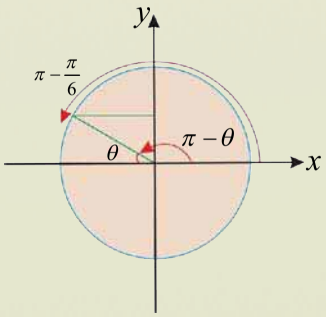

یوه مثلثاتي دایره په پام کې نیسو او هغه زاویې پیدا کوو چې sin یې $\frac{1}{2}$ وي.

$$x = \frac{\pi}{6},\ 2\pi + \frac{\pi}{6},\ 4\pi + \frac{\pi}{6},\ \ldots,\ 2k\pi + \frac{\pi}{6},\quad k \in z$$

په دویمه مثلثاتي دایره کې $(\pi - \theta)$ لـه رابطې څخه هغه زاویې پیدا کوو چې sin یې $\frac{1}{2}$ وي.

$$x = \pi - \frac{\pi}{6},\ 3\pi - \frac{\pi}{6},\ 5\pi - \frac{\pi}{6},\ \ldots,\ (2k+1)\pi - \frac{\pi}{6},\quad k \in z$$

نو د $\sin x = \frac{1}{2}$ د معادلې حل په لاندې دوو سټونو کې دی.

$$A_1 = \left\{\frac{\pi}{6},\ 2\pi + \frac{\pi}{6},\ 4\pi + \frac{\pi}{6},\ \ldots,\ 2k\pi + \frac{\pi}{6},\quad k \in z\right\}$$

$$A_2 = \left\{\pi - \frac{\pi}{6},\ 3\pi - \frac{\pi}{6},\ 5\pi - \frac{\pi}{6},\ \ldots,\ (2k+1)\pi - \frac{\pi}{6},\quad k \in z\right\}$$

په عمومي ډول پورتني سټونه په لاندې ډول لیکلی شو:

$$A_1 \cup A_2 = A = \left\{x / x = 2k\pi + \frac{\pi}{6} \;\wedge\; x = (2k+1)\pi - \frac{\pi}{6} \quad k \in Z\right\}$$

(c) ketabton.com: The Digital Library

دویم مثال: د $2\sin x-3=0$ مثلثاتي معادلې د حل سټ پیدا کړئ.

حل: $2\sin x-3=0 \;\Rightarrow\; 2\sin x=3 \;\Rightarrow\; \sin x=\frac{3}{2}$

اوس د $\left[-\frac{\pi}{2}\,,\,\frac{\pi}{2}\right]$ په انټروال کې هغه زاویه پیدا کوو چې $\sin x=\frac{3}{2}$ شي، دا چې د هرې زاویې sin د -1 او $+1$ په منځ ($-1\le \sin x\le 1$) دی، نو هغه زاویه چې sin یې $\frac{3}{2}$ وي، وجود نه لري، نو په دې اساس معادله حل نه لري.

دویم حالت: $a\cos x+b=0$

د پورتنی معادلې د حل مناسب ځواب د پیدا کولو لپاره لاندې مثالونو ته پام وکړئ.

لومړی مثال: د $2\cos x-\sqrt{3}=0$ مثلثاتي معادلې د حل سټ پیدا کړئ.

حل: له پورتنی معادلې څخه $\cos x$ لاسته راوړو:

$$2\cos x-\sqrt{3}=0 \;\Rightarrow\; 2\cos x=\sqrt{3} \Rightarrow \cos x=\frac{\sqrt{3}}{2}$$

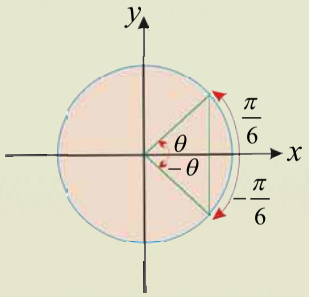

اوس د $[0\,,\,\pi]$ په انټروال کې هغه زاویه پیدا کوو یا لټوو چې cos یې $\frac{\sqrt{3}}{2}$ وي، هغه له $\frac{\pi}{6}$ څخه عبارت دی، نو لیکلی شو چې $\cos x=\cos\frac{\pi}{6}$.

اوس د مثلثاتي دایرې په پام کې نیولو سره ټولې هغه زاویې چې $\cos\frac{\pi}{6}=\frac{\sqrt{3}}{2}$ وي، پیدا کوو.

$$x=\frac{\pi}{6}\;,\;2\pi+\frac{\pi}{6}\;,\;4\pi+\frac{\pi}{6}\ldots$$

$$x=-\frac{\pi}{6}\;,\;2\pi-\frac{\pi}{6}\;,\;4\pi-\frac{\pi}{6}$$

په عمومي توګه د پورتنیو حلونو سټ داسې لیکل کېږي: $x=2n\pi\pm\theta$

$$A=\left\{x\,/\,x=2k\pi+\frac{\pi}{6}\wedge x=2k\pi-\frac{\pi}{6}\;,\;k\in z\right\}$$

په عمومي توګه د هرې θ زاویې لپاره لیکو:

$$A=\{x\,/\,x=2k\pi+\theta\;\wedge\;x=2k\pi-\theta\;,\;k\in z\}$$

(c) ketabton.com: The Digital Library

دویم مثال: د $2\cos x+\sqrt{2}=0$ معادله په $(0\ ,\ 2\pi)$ انټروال کې څوحلونه لري؟

حل: $2\cos x=-\sqrt{2} \quad \Rightarrow \quad \cos x=-\frac{\sqrt{2}}{2}$

له بلې خوا پوهېږو چې د $(0,2\pi)$ په انټروال کې $\cos x=\cos\frac{3\pi}{4}=-\frac{\sqrt{2}}{2}$ کېږي.

له دې امله د معادلې حل $x=\frac{3\pi}{4}$ په لاس راځي.

د حل سټ یې مساوي دی له:

$$A=\left\{x\,/\,x=2k\pi+\frac{3\pi}{4}\ \wedge\ x=2k\pi-\frac{3\pi}{4}\ ,\ k\in z\right\}$$

لیدل کېږي چې معادله د $(0\ ,\ 2\pi)$ په انټروال کې دوه حلونه لري.

$$x=2k\pi+\frac{3\pi}{4}\xrightarrow{k=0}x_1=\frac{3\pi}{4}$$

$$x=2k\pi-\frac{3\pi}{4}\xrightarrow{k=1}x_2=\frac{5\pi}{4}$$

دریم حالت: $\tan x+b=0$

د عمومي حل د پیدا کولو لپاره لاندې مثالونو ته ځیر شئ.

مثال: $\tan x-\sqrt{3}=0$ حل کړئ.

حل: له پورتنی تساوي څخه $\tan x$ په لاس راوړو: $\tan x=\sqrt{3}$

اوس د $(-\frac{\pi}{2}\ ,\ \frac{\pi}{2})$ په انټروال کې د x هغه زاویه لټوو چې $\tan x=\sqrt{3}$ وي او هغه زاویه له $\frac{\pi}{3}$ یا 60° څخه عبارت دی.

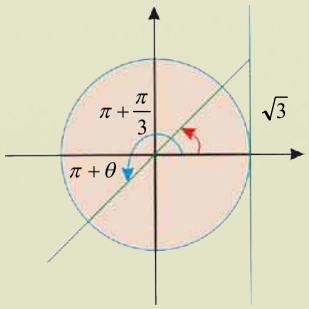

له دې امله پورتنی معادله د $\tan x=\tan\frac{\pi}{3}$ په صورت لاسته راځي، په مثلثاتي دایره کې وینو چې کومې زاویې له $\tan\frac{\pi}{3}$ سره مساوي دي.

$$x=\left\{\frac{\pi}{3}\ ,\ 2\pi+\frac{\pi}{3}\ ,\ 4\pi+\frac{\pi}{3},\ldots\right\}$$

$$x=\left\{\pi+\frac{\pi}{3},3\pi+\frac{\pi}{3}\ ,\ 5\pi+\frac{\pi}{3}\ ,\ldots\right\}$$

(c) ketabton.com: The Digital Library

په عمومي ډول پورتنی ستونه داسې لیکلی شو چې: $A=\left\{x / x=k\pi+\frac{\pi}{3} \quad k\in Z\right\}$

یا په عمومي ډول د هرې θ زاویې لپاره لرو چې: $A=\{x / x=k\pi+\theta\ ,\quad k\in Z\}$

دویم مثال: لاندې معادله حل کړی.

$$\tan\ x=\frac{1}{\sqrt{3}}$$

حل:

$$\tan\ x=\tan\frac{\pi}{6} \quad \Rightarrow \quad x=\frac{\pi}{6}$$

د معادلې د حل سټ $A=\left\{x / x=k\pi+\frac{\pi}{6} \quad k\in Z\right\}$

دریم مثال: د $\tan(2x-\frac{\pi}{4})=\tan(x+\frac{\pi}{3})$ د معادلې حلونه د $[0\ ,\ 2\pi\ ]$ په انټروال کې لاسته راوړئ.

حل:

$$\tan(2x-\frac{\pi}{4})=\tan(x+\frac{\pi}{3})\Rightarrow 2x-\frac{\pi}{4}=k\pi+(x+\frac{\pi}{3})$$

$$2x-x=k\pi+\frac{\pi}{3}+\frac{\pi}{4}\Rightarrow x=k\pi+\frac{7\pi}{12}$$

د k پر ځای صحیح عددونه لیکو، تر څو زاویې چې د $[0\ ,\ 2\pi\ ]$ په انټروال کې دي، لاسته راشي.

$$x=k\pi+\frac{7\pi}{12}\ \begin{cases}\xrightarrow{k=0} & x_1=\frac{7\pi}{12}\\ \xrightarrow{k=1} & x_2=\pi+\frac{7\pi}{12}=\frac{19\pi}{12}\end{cases}$$

څلورم حالت: د $\cot\ x+b=0$ معادله، د معادلې د عمومي حل لپاره لاندې مثالونو ته پام وکړئ.

لومړی مثال: د $\cot\ x-1=0$ معادله حل کړئ.

حل: له پورتنی معادلې څخه $\cot x$ پیدا کوو: $\cot x-1=0 \quad \Rightarrow \quad \cot x=1$

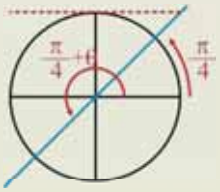

اوس د $[0,2\pi]$ په انټروال کې هغه زاویه ګورو چې $\cot$ یې $(+1)$ وي او هغه زاویه لـه $\frac{\pi}{4}$ یا 45° څخه عبارت ده :

(c) ketabton.com: The Digital Library

نو:

$$\cot x = \cot\frac{\pi}{4} \Rightarrow x = \frac{\pi}{4}$$

$$x = \frac{\pi}{4}\ ,\ 2\pi + \frac{\pi}{4}\ ,\ 4\pi + \frac{\pi}{4}\ ,\ldots$$

$$x = \pi + \frac{\pi}{4}\ ,\ 3\pi + \frac{\pi}{4}\ ,\ 5\pi + \frac{\pi}{4}\ ,\ldots$$

نو د معادلې د حل سټ په لاندې ډول دی.

$$A_1 = \left\{\frac{\pi}{4}\ ,\ 2\pi + \frac{\pi}{4}\ ,\ 4\pi + \frac{\pi}{4}\ ,\ldots\right\}$$

$$A_2 = \left\{\pi + \frac{\pi}{4}\ ,\ 3\pi + \frac{\pi}{4}\ ,\ 5\pi + \frac{\pi}{4}\ ,\ldots\right\}$$

$$A = \left\{x / x = k\pi + \frac{\pi}{4}\ ,\ (2k+1)\pi + \frac{\pi}{4}\quad k \in Z\right\}$$

یا په عمومي ډول د هرې θ زاویې لپاره داسې لیکو:

$$A = \{x / x = k\pi + \theta\quad k \in Z\}$$

دریم مثال: د $\cot 3x = \cot x$ معادله حل کړئ.

حل:

$$\cot 3x = \cot x \Rightarrow 3x = k\pi + x = 3x - x = k\pi \Rightarrow 2x = k\pi \Rightarrow x = \frac{k\pi}{2}\ ,\ k \in Z$$

پوښتنې

د لاندې معادلو د عمومي حل ځوابونه پیدا کړئ.

$a)\quad 3\cos x + 5 = 0$

$b)\quad 4\tan x + \cot x - 5 = 0$

$c)\quad \tan x = \sqrt{3}$

(c) ketabton.com: The Digital Library

دویمه درجه مثلثاتي معادلې

په تېرو درسونو کې مو ساده مثلثاتي معادلې حل کړې دي اوس دویمه درجه مثلثاتي معادلې څېړو. د مثلثاتي معادلې عمومي شکل عبارت دی له:

$a\sin^2 x+b\cos^2 x+c\sin x\cos x=d$

$a\sin^2 x+b\cos^2 x+c\sin x\cos x=d$ چې

c,b,a او d ثابت عددونه دي.

لومړی مثال: د $6\sin^2 x-5\sin x+1=0$ معادله حل کړئ.

حل: په پورتنی معادله کې د $\sin x$ پر ځای y لیکو، او معادله داسې لیکلی شو:

$$6y^2-5y+1=0$$

$$\Delta=b^2-4ac \quad \Rightarrow \quad \Delta=(-5)^2-4(6)(1)$$

$$\Delta=25-24 \quad \Rightarrow \quad \Delta=1$$

$$y_{1,2}=\frac{5\pm1}{12} \quad , \quad y_1=\frac{5+1}{12}=\frac{6}{12} \quad , \quad y_1=\frac{1}{2}$$

$$y_2=\frac{5-1}{12}=\frac{4}{12}=\frac{1}{3}$$

$$\sin x=y_1=\frac{1}{2}$$

$$\sin x=y_2=\frac{1}{3}$$

په دې ډول هغه کوچنی زاویه چې sin یې $\frac{1}{2}$ وي، له $\frac{\pi}{6}$ څخه عبارت ده نو:

$$A=\left\{\begin{array}{ll} x=2k\pi+\frac{\pi}{6} & \\ x=(2k+1)\pi-\frac{\pi}{6} & k\in Z \end{array}\right\}$$

او یا لیکلی شو چې:

$$x=n\pi+(-1)^n\alpha \Rightarrow x=n\pi+(-1)^n\frac{\pi}{6} \qquad n=0\,,1\,,2...$$

(c) ketabton.com: The Digital Library

په همدې ډول د $\sin x = \frac{1}{3}$ لپاره ډېره کوچنۍ زاویه 0.33 ده او د مثلثاتي جدول له مخې د $\sin x = \frac{1}{3}$ لپاره $19^\circ\ 30'$ یا $\frac{13\pi}{120}$ دی.

$$A = \left\{ \begin{array}{ll} x = 2k\pi + \frac{13\pi}{120} & \\ x = (2k+1)\pi - \frac{13\pi}{120} & k \in Z \end{array} \right\}$$

دویم مثال: د $\cos 2x + \sin x = 0$ معادلې د حل سټ پیدا کړئ.

حل: پوهېږو چې $\cos 2x = 1 - 2\sin^2 x$ دی، نو لیکلی شو چې:

$$1 - 2\sin^2 x + \sin x = 0$$
$$2\sin^2 x - \sin x - 1 = 0$$

که چیرې په پورتنی معادلې کې د $\sin x$ په ځای y وضع کړو، نو لیکو:

$$2y^2 - y - 1 = 0 \quad \Rightarrow \quad (2y+1)(y-1) = 0$$
$$2y + 1 = 0 \quad \Rightarrow \quad 2y = -1 \quad \Rightarrow \quad y_1 = -\frac{1}{2}$$
$$y - 1 = 0 \quad \Rightarrow \quad y_2 = 1$$

د $\sin x = y$ د تعویض لپاره چې مو په پام کې نیولي دي، نو د لاسته راغلو قیمتونو لپاره لرو چې:

$$\sin x = y_1 = -\frac{1}{2}$$
$$\sin x = y_2 = 1$$

په دې ډول د $\sin x = -\frac{1}{2}$ لپاره هغه کوچنۍ زاویه چې sin یې $-\frac{1}{2}$ وي له $\frac{7\pi}{3}$ څخه عبارت ده.

(c) ketabton.com: The Digital Library

بنا پر دې د حلونو سټ يې عبارت دی له:

$$A=\left\{\begin{array}{l}\sin x=1 \ \Rightarrow \ x=\dfrac{\pi}{2}\\ \sin x=-\dfrac{1}{2} \Rightarrow x=\dfrac{7\pi}{6}\end{array}\right\}$$

$$A_1=\left\{\frac{\pi}{2}\ ,\ 2\pi+\frac{\pi}{2}\ ,\ 4\pi+\frac{\pi}{2},\ \ldots\right\}$$

$$A_2=\left\{2\pi+\frac{7\pi}{6}\ ,\ 4\pi+\frac{7\pi}{6},\ 6\pi+\frac{7\pi}{6},\ \ldots\right\}$$

يا په عمومي ډول:

$$A=\left\{x=n\pi+(-1)^n\frac{\pi}{2}\quad ,\quad x=2n\pi+\frac{7\pi}{6}\ ,\ n=0,1,2,3\ \ldots\right\}$$

دريم مثال: د $2\sin^2 x-\sqrt{2}\sin x=0$ معادله حل کړئ.

حل:

$$\sin x(2\sin x-\sqrt{2})=0$$

$$\sin x=0 \ \Rightarrow \ x_1=0^\circ$$

$$2\sin x-\sqrt{2}=0$$

$$2\sin x=\sqrt{2}$$

$$\sin x=\frac{\sqrt{2}}{2} \ \Rightarrow \ x_2=\frac{\pi}{4}$$

د معادلې د حلونو سټ عبارت دی له:

$$A_1=\{0^\circ\ ,\ \pi\ ,\ 3\pi\ ,\ 5\pi\ ,\ \ldots\}$$

$$A_2=\{2\pi\ ,\ 4\pi\ ,\ \ldots\}$$

په عمومي توګه ليکلای شو:

$$x=n\pi+(-1)^n\theta$$

$$x=n\pi+(-1)^n\frac{\pi}{4}$$

(c) ketabton.com: The Digital Library

پوښتنې

د لاندې معادلو د حل ستونه پیدا کړئ.

1- $\cos 2x + 1 = 2\sin^2 \frac{x}{2}$

2- $3\cos^2 x + 2\cos x - 5 = 0$

3- $\sin^2 x - (1-\sqrt{3})\sin x \cdot \cos x - \sqrt{3}\cos^2 x = 0$

(c) ketabton.com: The Digital Library

د دوه مجهوله مثلثاتي معادلو یا سیستمونو حل

د الجبري معادلو سیستم مو حل کړ. آیا د مثلثاتي معادلو سیستم حلولای شئ؟

$$\begin{cases}\sin x \pm \sin y = a\\ x \pm y = \alpha\end{cases}$$

$$\begin{cases}\cos x \pm \cos y = a\\ x \pm y = \alpha\end{cases}$$

دغه معادلې په شپږو ګروپونو باندې وېشلی شو:

لومړی ګروپ: د دغه ګروپ معادلې په لاندې اتو سیستمونو کې راټولې شوې دي.

$$\begin{cases}\sin x \pm \sin y = a\\ x \pm y = \alpha\end{cases} \qquad \begin{cases}\cos x \pm \cos y = a\\ x \pm y = \alpha\end{cases}$$

څرنګه چې a معلوم عدد او α معلوم قوس یا زاویه ده، x او y مجهول قوسونه یا زاویې دي.یو له دغو سیستمونو څخه حلوو:

$$\begin{cases}\sin x + \sin y = a \ldots \ \mathrm{I}\\ x + y = \alpha \ldots\ldots\ldots\ldots \ \mathrm{II}\end{cases}$$

د لومړی معادلې قیمت د ضرب د فورمولونو په کارولو سره لیکو، ځکه چې د دوو سینونو مجموعه ده.

$$\sin x + \sin y = a$$

په دې اساس:

$$\begin{cases}2\sin\frac{x+y}{2}\cos\frac{x-y}{2} = a \ldots \ I\\ x + y = \alpha \ldots . II\end{cases}$$

اوس له II معادلې څخه د $x+y$ قیمت یعنې α د I په معادله کې اېږدو:

$$2\sin\frac{\alpha}{2}\cos\frac{x-y}{2} = a \ldots \ I$$

د I اړیکې دواړه خواوې په $2\sin\frac{\alpha}{2}$ باندې وېشو:

$$\cos\frac{x-y}{2} = \frac{a}{2\sin\frac{\alpha}{2}}$$

تبصره: د پورتني معادلې ښی لوری له $+1$ څخه لوی او له -1 څخه کوچنی نه دی، ځکه چې د قوس یا زاویې ساین دی. یا په بل عبارت مربع یې له یو څخه لوی نه دی.

(c) ketabton.com: The Digital Library

$$-1 \le \frac{a}{2\sin\frac{\alpha}{2}} \le 1$$

پورتنی غیرمساوات د $0 < \frac{a}{\sin\frac{\alpha}{2}} < 1$ ، په شکل لیکو بیا یې دواړه خواوې مربع کوو:

$$\frac{a^2}{4\sin^2\frac{\alpha}{2}} \le 1$$

دواړه خواوې په $4\sin^2\frac{\alpha}{2} \ne 0$ کې ضربوو:

$$a^2 \le 4\sin^2\frac{\alpha}{2}$$

$$a^2 - 4\sin^2\frac{\alpha}{2} \le 0$$

پورتنی اړیکه د سیستم د حل له شرط څخه عبارت ده.

لومړی مثال: د لاندې معادلو سیستم حل کړئ.

$$\begin{cases} \sin x + \sin y = 1 \\ x + y = \frac{\pi}{2} \end{cases}$$

حل: په پورتني سیستم کې $a = 1$ او $\alpha = \frac{\pi}{2}$ دی، وینو چې راکړل شوی شرط د سیستم د حل لپاره صدق کوي او که نه؟ $a^2 - 4\sin^2\frac{\alpha}{2} \le 0$

د a او α قیمتونه په پورتنی اړیکه کې اېږدو:

$$1 - 4\sin^2\frac{\frac{\pi}{2}}{2} \le 0 \Rightarrow 1 - 4\sin^2\frac{\pi}{4} \le 0 \Rightarrow 1 - 4(\sin\frac{\pi}{4})^2 \le 0$$

$$1 - 4(\frac{\sqrt{2}}{2})^2 \le 0 \Rightarrow 1 - 4\frac{2}{4} \le 0 \Rightarrow 1 - 2 \le 0 \Rightarrow -1 \le 0$$

لیدل کېږي چې سیستم د حل وړ دی، نو د تحویل د فورمولونو په مرسته د لومړي معادلې کیڼ لوری شکل ته تغییر ورکوو: $2\sin\frac{x+y}{2}\cos\frac{x-y}{2} = 1$

(c) ketabton.com: The Digital Library

څرنګه چې $x+y=\frac{\pi}{2}$ له دې امله $\frac{x+y}{2}=\frac{\pi}{4}$ کېږي؛نو: $2\sin\frac{\pi}{4}\cos\frac{x-y}{2}=1$

$$2\frac{\sqrt{2}}{2}\cos\frac{x-y}{2}=1\Rightarrow\sqrt{2}\cos\frac{x-y}{2}=1$$

$$\cos\frac{x-y}{2}=\frac{1}{\sqrt{2}}\ \Rightarrow\ \cos\frac{x-y}{2}=\cos\frac{\pi}{4}$$

$$\frac{x-y}{2}=\frac{\pi}{4}\ \Rightarrow\ x-y=\frac{\pi}{2}$$

$$\begin{cases}x-y=\frac{\pi}{2}\text{.....}\ I\\ x+y=\frac{\pi}{2}\text{.....}\ II\end{cases}\Rightarrow\ 2x=\frac{\pi}{2}+\frac{\pi}{2}\ \Rightarrow\ 2x=\frac{2\pi}{2}\ \Rightarrow\ x=\frac{\pi}{2}$$

د x قیمت په I معادله کې اېږدو نو د y قیمت په لاس راځي:

$$\frac{\pi}{2}-y=\frac{\pi}{2}\ \Rightarrow\ y=\frac{\pi}{2}-\frac{\pi}{2}$$

$$y=0$$

دویم ګروپ: ددغه ګروپ اړوند سیستمونه په لاندې ډول دي:

$$\begin{cases}x\pm y=\alpha\\ \sin x\cdot\cos y=a\end{cases}\qquad\begin{cases}x\pm y=\alpha\\ \sin x\cdot\sin y=a\end{cases}\qquad\begin{cases}x\pm y=\alpha\\ \cos x\cdot\cos y=a\end{cases}$$

څرنګه چې a معلوم عدد او α معلوم قوس یا زاویه ده. x او y مجهول قوسونه یا زاویې دي.

د سیستم د حل شرط عبارت دی له: $-\cos^2\frac{\alpha}{2}\le a\le\sin^2\frac{\alpha}{2}$

دویم مثال: د لاندې معادلو سیستم حل کړي.

$$\begin{cases}x+y=\pi\\ \sin x\sin y=1\end{cases}$$

حل: په پورتنی سیستم کې $a=1$ ، $\alpha=\pi$ دی د دغو معادلو د حل د امکان شرط عبارت دی، له:

$$-\cos^2\frac{\alpha}{2}\le a\le\sin^2\frac{\alpha}{2}$$

$$-\cos^2\frac{\alpha}{2}=-\cos\ \frac{\pi}{2}=0$$

$$\sin^2\frac{\alpha}{2}=\sin^2\frac{\pi}{2}=1$$

(c) ketabton.com: The Digital Library

د سیستم د حل شرط ته په کتنې سره کولای شو ولیکو:

$$-\cos^2\frac{\pi}{2} \le a \le \sin^2\frac{\pi}{2}$$
$$0 \le a \le 1$$

د II معادلې کیڼ لوری د تحویل د فورمول په کارولو سره لاندې شکل ځانته غوره کوي:

$$2\sin x\sin y = \cos(x-y) - \cos(x+y)$$

ځرنګه چې $\sin x\sin y = 1$ دی، بنا پر دې $\cos(x-y) - \cos(x+y) = 2$

له بلې خوا $x+y=\pi$ دی نو: $\cos(x-y) - \cos\pi = 2$

همدارنګه پوهېږو چې $\cos\pi = -1$ دی.

نو:

$$\cos(x-y) - (-1) = 2 \Rightarrow \cos(x-y) + 1 = 2$$
$$\Rightarrow \cos(x-y) = 2-1 \Rightarrow \cos(x-y) = 1$$
$$\cos(x-y) = \cos 0^\circ$$
$$x - y = 0 \Rightarrow x = y$$

د I له معادلې څخه د x قیمت پیدا کوو:

$$x + y = \pi \Rightarrow x + x = \pi \Rightarrow 2x = \pi$$

$$x = \frac{\pi}{2} \quad , y = \frac{\pi}{2} \quad \Rightarrow \quad x = y = n\pi + (-1)^n\frac{\pi}{2}$$

دریم ګروپ: دغه ګروپ څلور لاندې سیستمونه تشکیلوي، چې عبارت دي له:

$$\begin{cases} x \pm y = \alpha \\ \dfrac{\sin x}{\sin y} = a \end{cases} \qquad \begin{cases} x \pm y = \alpha \\ \dfrac{\cos x}{\cos y} = a \end{cases}$$

چې α معلومه زاویه او a معلوم عدد دی. x او y مجهول قوسونه یا زاویې دي.

دریم مثال: لاندې مثلثاتي سیستم حل کړئ.

$$\begin{cases} x + y = \dfrac{\pi}{2} \\ \dfrac{\sin x}{\sin y} = \sqrt{3} \end{cases}$$

حل: لیدل کېږي چې دغه سیستم له دریم ګروپ سره مطابقت لري نو، په لاندې ډول کړنه کوو یعنې د سیستم دویمه معادله د تناسب د خواصو په پام کې نیولو سره داسې لیکو:

$$\frac{\sin x - \sin y}{\sin x + \sin y} = \frac{\sqrt{3}-1}{\sqrt{3}+1}$$

(c) ketabton.com: The Digital Library

د $\sin x - \sin y = 2\cos\frac{x+y}{2}\sin\frac{x-y}{2}$ او $\sin x + \sin y = 2\sin\frac{x+y}{2}\cos\frac{x-y}{2}$ قیمتونه په پورتني اړیکه کې اېږدو:

$$\frac{2\cos\frac{x+y}{2}\sin\frac{x-y}{2}}{2\sin\frac{x+y}{2}\cos\frac{x-y}{2}} = \frac{\sqrt{3}-1}{\sqrt{3}+1}$$

څرنګه چې $x+y=\frac{\pi}{2}$ دی، نو $\frac{x+y}{2}=\frac{\pi}{4}$ سره کېږي.

$$\cot\frac{\pi}{4}\tan\frac{x-y}{2} = \frac{\sqrt{3}-1}{\sqrt{3}+1}$$

له بلې خوا $\cot\frac{\pi}{4}=1$ دی نو معادله لاندې شکل څانته غوره کوي:

$$\tan\frac{x-y}{2} = \frac{\sqrt{3}-1}{\sqrt{3}+1}$$

$$\tan 15^\circ = \frac{\sqrt{3}-1}{\sqrt{3}+1}$$

$$\tan\frac{x-y}{2} = \tan 15^\circ \quad \Rightarrow \quad \frac{x-y}{2} = 15^\circ$$

$$x-y = 30^\circ = \frac{\pi}{6}$$

د معادلو سسټم حلوو:

$$\begin{cases} x+y=\frac{\pi}{2} \\ x-y=\frac{\pi}{6} \end{cases}$$

$$2x = \frac{\pi}{2}+\frac{\pi}{6} = \frac{4\pi}{6}$$

$$x = \frac{4\pi}{12} = \frac{\pi}{3}$$

(c) ketabton.com: The Digital Library

اوس د x قیمت په پورتنی یوه معادله کې اېږدو او د y قیمت په لاس راځي:

$$x-y=\frac{\pi}{6}\Rightarrow\frac{\pi}{3}-y=\frac{\pi}{6}$$

$$\frac{\pi}{3}-\frac{\pi}{6}=y\Rightarrow\frac{2\pi-\pi}{6}=y$$

$$y=\frac{\pi}{6}$$

$x=n\pi+(-1)^n\frac{\pi}{3}$ او $y=n\pi+(-1)^n\frac{\pi}{6}$

څلورم ګروپ: دغه ګروپ اته لاندې سیستمونه تشکیلوي:

$$\begin{cases}x\pm y=\alpha\\ \tan x\pm\tan y=a\end{cases}\qquad\begin{cases}x\pm y=\alpha\\ \cot x\pm\cot y=a\end{cases}$$

څرنګه چې α معلومه زاویه او a معلوم عدد دی. x او y مجهول قوسونه یا زاویې دي.

د سیستم د حل شرط عبارت دی، له: $a^2-4+4a\cot\alpha\geq 0$

څلورم مثال: د لاندې معادلو سیستم حل کړئ.

$$\begin{cases}x-y=\frac{\pi}{3}\\ \tan x-\tan y=-2\sqrt{3}\end{cases}$$

حل: کولی شو لومړی معادله داسې ولیکو: $\tan(x-y)=\tan\frac{\pi}{3}$

له بلې خوا پوهېږو چې $\tan(x-y)=\frac{\tan x-\tan y}{1+\tan x\cdot\tan y}=\sqrt{3}$

د $\tan x-\tan y=-2\sqrt{3}$ قیمت په پاسنۍ معادله کې اېږدو: $\frac{-2\sqrt{3}}{1+\tan\cdot\tan y}=\sqrt{3}$

د مساوات دواړه خواوې په $\sqrt{3}$ باندې وېشو او لیکو.

یا: $\frac{-2}{1+\tan\cdot\tan y}=1\Rightarrow 1+\tan x\cdot\tan y=-2$

یا: $\Rightarrow\tan x\cdot\tan y=-3$

نو:

$$\begin{cases}\tan x\cdot\tan y=-3\ldots\ldots\ldots\ldots\ \mathrm{I}\\ \tan x-\tan y=-2\sqrt{3}\ldots\ldots\ \mathrm{II}\end{cases}$$

(c) ketabton.com: The Digital Library

د $\tan x$ قیمت له II معادلې څخه په لاس راوړو په I کې یې اېږدو:

$$\tan x = -2\sqrt{3} + \tan y$$

$$(-2\sqrt{3} + \tan y)\tan y = -3$$

$$\tan^2 y - 2\sqrt{3}\tan y + 3 = 0$$

$$(\tan y - \sqrt{3})^2 = 0 \quad \Rightarrow \quad \tan y - \sqrt{3} = 0 \quad \Rightarrow \quad \tan y = \sqrt{3}$$

$$y = \frac{\pi}{3}$$

هغه مثبت کوچنۍ قوس چې په دغه معادله کې صدق کوي، عبارت دی له: $y = \frac{\pi}{3}$

د y د قیمت په پام کې نیولو سره د I له معادلې څخه د x قیمت په لاس راوړو.

$$\tan x \cdot \tan y = -3$$

$$\tan x \cdot \sqrt{3} = -3 \quad \Rightarrow \quad \tan x = \frac{-3}{\sqrt{3}} = -\frac{3\sqrt{3}}{3} = -\sqrt{3}$$

$$x = 2\frac{\pi}{3}$$

پنځم ګروپ: دغه ګروپ لاندې دوه سیستمونه تشکیلوي:

$$\begin{cases} x \pm y = \alpha \\ \tan x \cdot \tan y = a \end{cases}$$

د تېر په څېر بیاهم α معلومه زاویه او a معلوم عدد دی. x او y معلوم قوسونه یا زاویې دي.

دپورتني سیستم د حل شرط عبارت دی، له: $-1 \le \frac{1+a}{1-a}\cos\alpha \le 1$

پنځم مثال: د لاندې معادلو سیستم حل کړئ.

$$\begin{cases} x + y = 7\frac{\pi}{6} \\ \tan x \cdot \tan y = 0 \end{cases}$$

لیدل کېږي چې دغه سیستم په پنځم ګروپ پورې اړه لري او په لاندې ډول یې حلوو:

$$\tan x \tan y = \frac{\sin x \sin y}{\cos x \cos y}$$

(c) ketabton.com: The Digital Library

د $\sin x \sin y = \frac{1}{2}[\cos(x-y) - \cos(x+y)]$ او $\cos x \cos y = \frac{1}{2}[\cos(x-y) + \cos(x+y)]$

قیمتونه په اړونده اړیکه کې اېږدو.

$$\tan x \tan y = \frac{\frac{1}{2}[\cos(x-y) - \cos(x+y)]}{\frac{1}{2}[\cos(x-y) + \cos(x+y)]}$$

د $x+y$ قیمت د سیستم له لومړی معادلې څخه په پورتنی اړیکه کې اېږدو:

$$\tan x \cdot \tan y = \frac{\cos(x-y) - \cos 7\frac{\pi}{6}}{\cos(x-y) + \cos 7\frac{\pi}{6}}$$

څرنګه چې $\tan x \cdot \tan y = 0$ سره راکړل شوی دی، نو لیکو:

$$\frac{\cos(x-y) - \cos 7\frac{\pi}{6}}{\cos(x-y) + \cos 7\frac{\pi}{6}} = 0$$

ددې لپاره چې کسر مساوي په صفر شي، نو باید صورت یې له صفر سره برابر شي؛ یعنې:

$$\cos(x-y) - \cos 7\frac{\pi}{6} = 0$$

$$\cos 7\frac{\pi}{6} = -\frac{\sqrt{3}}{2}$$

$$\cos(x-y) + \frac{\sqrt{3}}{2} = 0$$

$$\cos(x-y) = -\frac{\sqrt{3}}{2} \Rightarrow x - y = \frac{5\pi}{6}$$

هغه کوچنی قوس چې په معادله کې صدق کوي، عبارت دی له:

نوموړی سیستم حلوو:

$$\begin{cases} x - y = 5\frac{\pi}{6} \\ x + y = 7\frac{\pi}{6} \end{cases} -$$

$$2x = \frac{5\pi}{6} + \frac{7\pi}{6} = \frac{12\pi}{6} = 2\pi \quad , \quad x = \pi$$

(c) ketabton.com: The Digital Library

د x قیمت د I په معادله کې اېږدو او د y قیمت په لاس راځي:

$$x-y=5\frac{\pi}{6} \Rightarrow \pi-y=5\frac{\pi}{6} \quad , \quad -y=\frac{5\pi}{6}-\pi$$

$$y=\pi-\frac{5\pi}{6} \Rightarrow y=\frac{6\pi-5\pi}{6}=\frac{\pi}{6}$$

$$y=\frac{\pi}{6}$$

شپږم ګروپ: په دغه ګروپ کې لاندې سیستمونه شتون لري:

$$\begin{cases} x \pm y=\alpha \\ \dfrac{\tan x}{\tan y}=a \end{cases}$$

د حل د امکان شرط عبارت دی، له: $-1 \le \frac{a-1}{a+1}\sin\alpha \le 1$

شپږم مثال:

$$\begin{cases} x-y=\dfrac{\pi}{2} \\ \dfrac{\tan x}{\tan y}=-3 \end{cases}$$

د تناسب د خواصو په پام کې نیولو سره لرو:

$$\frac{\tan x-\tan y}{\tan x+\tan y}=\frac{-3-1}{-3+1}=2$$

د مساوات په کېڼې خوا کې د صورت او مخرج قیمتونه د sin او cos له جنسه داسې اېږدو:

$$\frac{\dfrac{\sin(x-y)}{\cos x\cos y}}{\dfrac{\sin(x+y)}{\cos x\cos y}}=2 \Rightarrow \frac{\sin(x-y)}{\sin(x+y)}=2$$

$$2\sin(x+y)=\sin(x-y)$$

څرنګه چې $x-y=\frac{\pi}{2}$ دی، نو:

(c) ketabton.com: The Digital Library

$$2\sin(x+y)=\sin\frac{\pi}{2}=1$$

$$\sin(x+y)=\frac{1}{2}$$

هغه کوچنی قوس چې په معادله کې صدق کوي، عبارت دی له: $\frac{\pi}{6}$ چې د معادلو لاندې سیستم جوړوو:

$$x+y=\frac{\pi}{6}$$

$$x-y=\frac{\pi}{2}$$

نوموړی سیستم حلوو:

$$\begin{cases} x+y=\frac{\pi}{6}.....I \\ x-y=\frac{\pi}{2}.....II \end{cases}$$

$$2x=\frac{\pi}{6}+\frac{\pi}{2} \Rightarrow 2x=\frac{\pi+3\pi}{6}=\frac{4\pi}{6}$$

$$x=\frac{4\pi}{12}=\frac{\pi}{3}$$

د x قیمت د I په معادله کې اېږدو او د y قیمت په لاس راځي:

$$x+y=\frac{\pi}{6}\Rightarrow\frac{\pi}{3}+y=\frac{\pi}{6}\Rightarrow y=\frac{\pi}{6}-\frac{\pi}{3}$$

$$y=\frac{\pi-2\pi}{6}=-\frac{\pi}{6}$$

$$y=-\frac{\pi}{6}$$

پوښتنې

د لاندې مثلثاتي معادلو سیستمونه حل او وواياست چې په کوم گروپ پورې اړه لري؟

$$a)\ \begin{cases} x+y=\frac{\pi}{4} \\ \tan x+\tan y=1 \end{cases} \qquad b)\begin{cases} x-y=\frac{\pi}{3} \\ \frac{\sin x}{\cos x}=2 \end{cases}$$

(c) ketabton.com: The Digital Library

د څپرکي مهم ټکي

د ساین قانون: د ABC په هر مثلث کې لاندې اړیکې شته:

$$\frac{\sin A}{a}=\frac{\sin B}{b}=\frac{\sin C}{c}$$

پورتنی اړیکه د ساین د قانون په نوم یادېږي.

د کوساین قانون: د ABC په هر مثلث کې چې دضلعو اوږدوالي یې b,a او c وي، د ضلعو او زاویو تر منځ لاندې اړیکې شته:

$$a^2=b^2+c^2-2bc\cos A$$

$$b^2=a^2+c^2-2ac\cos B$$

$$c^2=a^2+b^2-2ab\cos C$$

د tan قانون: د ABC په هر مثلث کې د هغه د ضلعو او زاویو ترمنځ د tan له جنسه لاندې اړیکې شته:

$$\frac{a+b}{a-b}=\frac{\tan\frac{A+B}{2}}{\tan\frac{A-B}{2}}\quad,\quad\frac{c+a}{c-a}=\frac{\tan\frac{C+A}{2}}{\tan\frac{C-A}{2}}\quad,\quad\frac{b+c}{b-c}=\frac{\tan\frac{B+C}{2}}{\tan\frac{B-C}{2}}$$

مثلثاتي مطابقت: هغه مثلثاتي مساوات چې د زاویې د ټولو قیمتونو لپاره د مساواتو دواړه خواوې مساوي شي، مثلثاتي مطابقت بلل کېږي.

مثلثاتي معادلې: هغه مساوات چې د زاویې په ځینو قیمتونو سره دواړه خواوې مساوي شي، معادله بلل کېږي.

د مثلثاتي معادلو سیستمونه

مثلثاتي معادلو سیستمونه په لاندې شپږو ګروپونو وېشل شوي دي:

لومړی ګروپ:

$$\begin{cases}\sin x\pm\sin y=a\\ x\pm y=\alpha\end{cases}\qquad\begin{cases}\cos x\pm\cos y=a\\ x\pm y=\alpha\end{cases}$$

(c) ketabton.com: The Digital Library

دویم گروپ:

$$\begin{cases} x \pm y = \alpha \\ \sin x \cdot \cos y = a \end{cases} \qquad \begin{cases} x \pm y = \alpha \\ \sin x \cdot \sin y = a \end{cases} \qquad \begin{cases} x \pm y = \alpha \\ \cos x \cdot \cos y = a \end{cases}$$

دریم گروپ:

$$\begin{cases} x \pm y = \alpha \\ \dfrac{\sin x}{\sin y} = a \end{cases} \qquad \begin{cases} x \pm y = \alpha \\ \dfrac{\cos x}{\cos y} = a \end{cases}$$

خلورم گروپ:

$$\begin{cases} x \pm y = \alpha \\ \tan x \pm \tan y = a \end{cases} \qquad \begin{cases} x \pm y = \alpha \\ \cot x \pm \cot y = a \end{cases}$$

پنځم گروپ:

$$\begin{cases} x \pm y = \alpha \\ \tan x + \tan y = a \end{cases}$$

شپږم گروپ:

$$\begin{cases} x \pm y = \alpha \\ \dfrac{\tan x}{\tan y} = a \end{cases}$$

(c) ketabton.com: The Digital Library

د څېرکي پوښتنې

لاندې پوښتنې په څېر سره ولولئ، هرې يوې ته څلور ځوابونه ورکړل شوي دي، سم ځواب يې په نښه کړئ.

1. که چيرې $A=20^\circ$, $b=10$, $c=7$ وي، د a د ضلعې اوږدوالی عبارت دی له:

$a)\ 16.4$ $b)\ 16$ $c)\ 15.9$ $d)\ 16.8$

2. که چيرې $a=8$, $b=5$ او $c=10$ وي، د B زاويې اندازه عبارت ده له:

$a)\ 28^\circ$ $b)\ 29^\circ$ $c)\ 29.4^\circ$ $d)\ 28.5^\circ$

3. که چيرې $A=48^\circ$, $B=22^\circ$ ، $a=5$ وي د b اوږدوالی عبارت دی له:

$a)\ 8$ $b)\ 8.5$ $c)\ 9$ $d)\ -9.5$

4. د $\sec x(\sec x-\cos x)$ مثلثاتي مطابقت مساوي دی له :

$a)\ \tan x$ $b)\ \dfrac{1}{\tan x}$ $c)\ \cot x$ $d)\ \tan^2 x$

لاندې پوښتنې حل کړئ.

1. که چيرې د $A=30^\circ$, $c=8$, $b=5$ واحده وي، د a ضلع او $\sin C$ پيدا کړئ.

2. که په يوه مثلث کې $a=8$, $b=5$, $c=10$ واحده وي، د B زاويې اندازه پيدا کړئ.

3. د ABC په مثلث کې که $\frac{c}{b}=\frac{\sqrt{3}}{2}$ او $A=30^\circ$ وي، د B او C زاويو اندازه پيدا کړئ.

4.

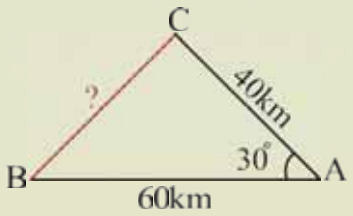

دوې بېړۍ د A له ټکي څخه په دوو خواوو داسې په حرکت پيل کوي چې د منځ زاويه يې 30° ده، که له يوه ساعت څخه وروسته، لومړی بېړۍ $40\,km$ او دويمه بېړۍ $60\,km$ واټن وهلی وي، د دوو بېړيو ترمنځ واټن پيدا کړئ.

5. $\cot^2\beta$ د $\sin\beta$ او $\cos\beta$ له جنسه محاسبه کړئ.

(c) ketabton.com: The Digital Library

6. لاندې مطابقتونه ساده کړئ.

$a)\ \dfrac{\sin 2A}{1+\cos 2A}=\tan A$

$b)\ \dfrac{1-\cos 2A}{1+\cos 2A}=\tan^2 A$

$c)\ \tan A+\cot A=2\csc 2A$

$d)\ \dfrac{1-\cos A+\cos B-\cos(A+B)}{1+\cos A-\cos B-\cos(A+B)}=\tan\dfrac{A}{2}\cdot\cot\dfrac{B}{2}$

$e)\ \dfrac{\cos A}{1-\sin A}=\tan(45+\dfrac{A}{2})$

$f)\ \cos\alpha\cos(60^\circ-\alpha)\cos(60^\circ+\alpha)=\dfrac{1}{4}\cos 3\alpha$

7. لاندې مثلثاتي معادلې حل کړئ.

$a)\ \cos^2 x+\cos^4 x=0$

$b)\ \tan^2 x-4\tan x+3=0$

$c)\ 4\cos\beta-2=0$

$d)\ \cos x-\sqrt{3}\sin x=1$

$e)\ \cos^2 x+3\sin x\cdot\cos x=-1$

8. آیا د $2\sin^2 x-\cos x=2\cos 2x+\sin x$ مساوات یو مطابقت دی او که معادله؟

9. لاندې افادې ساده کړئ.

$a)\ \dfrac{2\tan 15^\circ}{1-\tan^2 15^\circ}$

$b)\ 1-2\sin^2\alpha+\cos 2\alpha=?$

$c)\ \cos 4x+2\sin^2 2x$

$d)\ (\cos^2 x+2\sin x\cos x-\sin^2 x)^2$

10. د لاندې مثلثاتي معادلو سیستمونه لومړی تشخیص او بیا یې حل کړئ.

$a)\ \begin{cases}\tan x+\tan y=1\\ \cos x\cos y=\dfrac{\sqrt{2}}{2}\end{cases}$

$b)\ \begin{cases}\sin(x+y)=\cos(x-y)\\ \tan x-\tan y=1\end{cases}$

(c) ketabton.com: The Digital Library

دریم ڤپرکی

فضايي هندسه

۹۳

(c) ketabton.com: The Digital Library

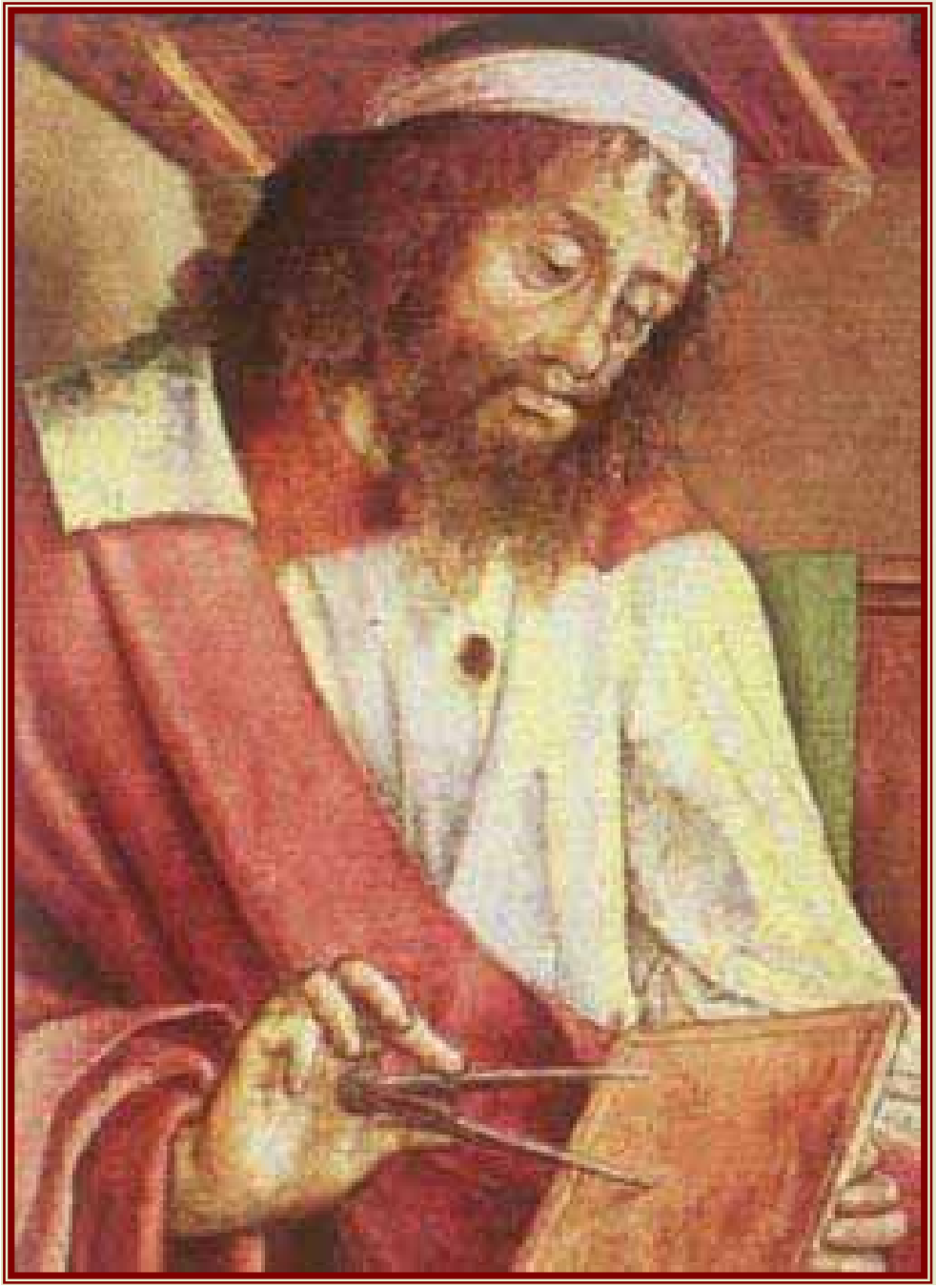

اقلیـــدس د دوه اړخیـــزې(دوه‌بعـــدي) او درې اړخیزې(درې بعدي) هندسي بنسټ اېښودونکی دی.

(c) ketabton.com: The Digital Library

اساسي مفاهيم او اکسيومونه

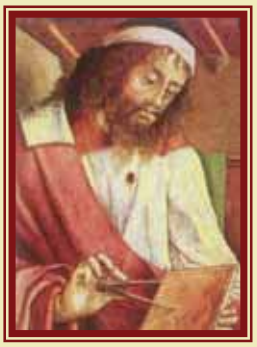

د اقليدس د هندسي مفاهيمو څېړنې په دوو بعدونو کې د مسطحې هندسې په نامه يادېږي.

هغه هندسي مفاهيم، چې په دريو اړخونو(بعدونو) کې څېړل کېږي، فضايي هندسه نوميږي.

فعاليت

- د مفاهيمو په برخه کې لکه لومړنی اصطلاحات، دليل، برهان او قضيو په هکله فکر وکړئ. خپل مينځ کې خبرې او د موضوع په هکله بحث وکړئ.

له پورتني بيان او بحث څخه وروسته کولای شو، لاندې تعريف وکړو:

لومړنی اصطلاحګانې Postulates: د هر علم په برخه کې د لومړنيو اصطلاحګانو څخه سترګې پټولای نشو د نورو علومو په ډول په هندسه کې هم هغه مفاهيم او مفکورې، چې پرته له کوم تعريف څخه منل کېږي لومړني اصطلاحات بلل کېږي. لکه: ټکی(نقطه)، کرښه(خط)، مستوي او فضا.

منطقي دليل او برهان Logical Reason:برهان د ذهن هغه عمل ته ويل کېږي چې له يو لړ مخکينيو سمو وړانديزونو او څېړنو څخه و روستنيو څېړنو ته رسېږي چې د هغې سموالی مخکې منل شوی وي. موږ هم کولای شو، هغه و منو.

قضيهTheorem : هغه ادعا چې د هغې سموالی او صحت يو لړ منطقي دلايلو ته اړتيا ولري، قضيه بلل کېږي.

ټکی(نقطه): موږ نقطه د يو ذهنې مفهوم په ډول پېژنو او هغه د لومړنی اصطلاح(تعريف شوې نه ده) په توګه منو.

مستقيم خط: کش شوی تار، دميزځنډه او د خط کش تېغه د مستقيم خط مفهوم او مطلب بيانوي. د مستقيم خط بېلېدونکي علامې دا دي چې د دوو راکړل شوو ټکو څخه يوازې او يوازې يوه مستقيمه کرښه تيرېدلای شي مستقيم خط د لومړنی اصطلاح(تعريف شوی نه دی) په ډول منو.

بايد فکر مو وي چې يو مستقيم خط دواړو خواوو ته تر لايتناهي پورې غزيدلای شي.

لومړی اصل: دوې ښکاره او ټاکلې نقطې يوازې او يوازې يو مستقيم خط څرګندوي.

دويم اصل: هر مستقيم خط لږ ترلږه دوې څرګندې نقطې لري چې په يو مستقيم خط باندې واقع دي، لږ تر لږه داسې درې نقطې شتون لري چې په يوه مستقيم خط باندې واقع نه وي.

دريم اصل: کولای شو په يوه مستقيم خط باندې د هرو دوو نقطو تر منځ يوه دريمه نقطه په لاس راوړو.

مستوي: د ولاړو اوبو سطح او د ټولګي تخته د مستوي مفهوم څرګندوي او مستوي د لومړنی اصطلاح (تعريف شوې نه ده) په توګه منل کيږي.

لومړی اصل: په هره مستوي کې لږ تر لږه درې نقطې شتون لري چې د يوه مستقيم خط په استقامت واقع نه وي.

دويم اصل: له هرو دريو نقطو څخه، چې د يوه مستقيم خط په استقامت پرتې نه وي، يوه مستوي تيريږي.

(c) ketabton.com: The Digital Library

دریم اصل: که چیري د یوه مستقیم خط دوې نقطې په یوې مستوي کې وي، دا خط په مستوي کې دی.

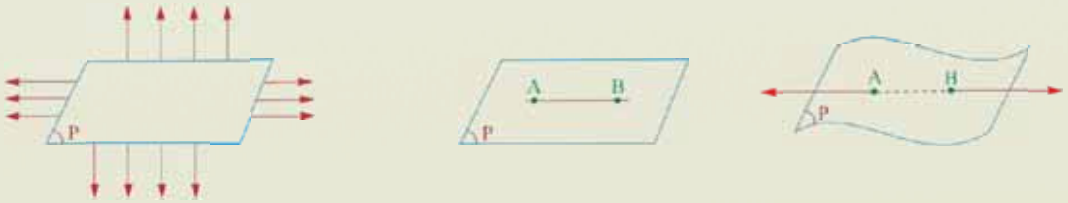

په مسطحه هندسه کې د مستوي رسمیدلوته اړتیا نشته، ځکه چې ټول شکلونه لکه دکاغذ مخ، د لرګي تخته، چې هر یو یې یوه مستوي څرګندوي رسمیږي، خو په فضایي هندسه کې د مستوي رسمولو ته اړتیا شته، ځکه چې په فضایي هندسه کې مستوي یوه نه، بلکې ډیرې دي. زیاتره په فضایي هندسه کې مستوي د متوازي الاضلاع، مستطیل او یا هوارې سطحې په واسطه ښودل کیږي او په یوه کونج کې یې یو توری لیکي.

مستوي نه ده　　محدوده مستوي　　نا محدوده مستوي

دا مستوي ګانې چې په تېرو شکلونو کې لیدل کیږي، په همدې پراخوالي نه دي، بلکې ترلایتناهي پورې امتداد لري. دا چې مستوي‌ګانې په پورته شکلونو کې لیدل کیږي هغه متوازي الاضلاع او مستطیل نه دي، بلکې د مستوي په یوې هوارې سطحې کې ښودل دي.

ټولې نښې چې په مسطحه هندسه او ریاضي کې استعمالیږي، په فضایي هندسه کې هم استعمالیږي.

هغه اکسیومونه، چې په مسطحې هندسې کې موجود دي، په فضایي هندسه کې هم له دې اکسیومونو څخه کار اخېستل کیږي.

سربیره په مسطحه هندسه په فضایي هندسه کې هم یو لړ ځانګړي اکسیومونه شته چې په لاندې ډول بیانیږي.

د مستوي لومړنی اکسیوم: هغه مستقیم خط چې د مستوي دوې مختلفې نقطې سره نښلوي په دې مستوي کې شامل دی.

د مستوي دویم اکسیوم: له هغو دریو نقطو څخه چې په یوه مستقیم خط واقع نه دي، یوازې او یوازې یوه مستوي تیرېږي.

د متقاطع مستوي‌ګانو اکسیوم: که چیرې دوې مستوي‌ګانې یو ګډ ټکی ولري، متقاطع دي او په همدې ډول که چیرې یو ګډ مستقیم خط ولري، د غه متقاطع خط ته د دوې مستوي‌ګانو مشترک فصل وایي.

فضا: فضا هم د لومړنی اصطلاح (تعریف شوې نه ده) په توګه پېژنو.

لومړی اصل: دلایتناهي نقطو مجموعې ته فضا وایي.

دویم اصل: لږتر لږه څلور داسې نقطې شته چې په یوه مستوي کې واقع نه دي.

پوښتنې

1. څرګنده کړئ چې ولې درې پښې لرونکی مېز د څلورو پښو لرونکی مېز په پرتله ټینګ دی؟
2. ولې نقطه، کرښه او مستوي لومړنی اصطلاح‌ګانې بولي؟
3. له دوو نقطو څخه څو مستوي‌ګانې تیرېدلای شي چې دواړه نقطې په کې پرتې وي.

(c) ketabton.com: The Digital Library

په درې بُعدې فضا کې کرښه او مستوي

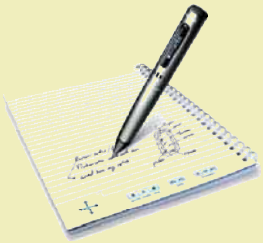

په فضا کې دوه قلمونه، دوه کتابونه، یو کتاب او یو قلم کوم حالتونه لري؟

درې بُعدي فضا:

هغه فضا، چې موږ په کې ژوند کوو، درې بُعدي فضا ده. دا درې بُعدي فضا یوه لـه نـه تعریـف شـوو لومړنیـو مفهومونو څخه ده.

فضا دلایتناهي نقطو مجموعه ده، خط او مستوي هم په ترتیب سره یو بعد، دوه بعدونـه لـري چې هـر یـو د فضا د سټ یوه برخه(جزء) دی.

د یوې مستقیمې کرښې او یوې مستوي نسبي حالـت: یـوه مـستقیمه کرښـه او یـوه مـستوي لاندې درې حالتونه لري:

1.

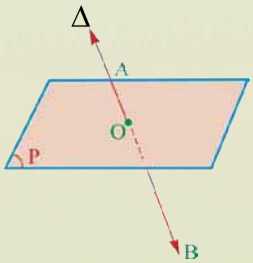

که چیرې یو مستقیم خط او یوه مستوي یوه مشترکه نقطه ولري، دا خط او مستوي یو له بل سره متقاطع دي. دمثال په ډول په دې شکل کې د Δ مستقیمه کرښه د P مستوي د O په نقطه کې قطع کړې ده.

2.

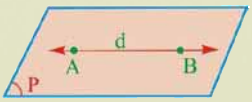

که چیرې یو مستقیم خط له یوې مستوي سره دوه او یا لـه دوو څخه زیاتې مشترکې نقطې ولري دا مستقیمه کرښه له مستوي سره منطبقـه

(c) ketabton.com: The Digital Library

ده او یا داسې ویل کېږي چې مستقیمه کرښه په مستوي کې شامله

ده،د مثال په ډول د d مستقیم د P په مستوي کې شامل دی.

3.

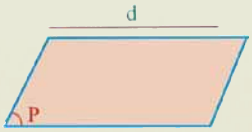

که چیرې یوه مستقیمه کرښه له یوې مستوي سره هیڅ ګډه نقطه و نه لري، دا مستقیم له مستوي سره موازي دي، مثلاً په لاندې شکل کې د d مستقیم خط له P مستوي سره موازي دی.

له یو بل سره د دوو مستقیمو کرښو نسبي حالت:

1- که چیرې دوه مستقیم خطونه په یوه مستوي کې شامل وي، نوموړي خطونه د همغې مستوي خطونه بلل کیږي، او یو له لاندینیو حالتونو(وضعیتونو)څخه لري.

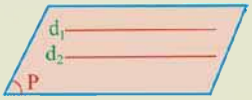

په یوې مستوي کې دوه خطونه هغه وخت موازي بلل کېږي چې هیڅ ګډېکی ونه لري.

2-

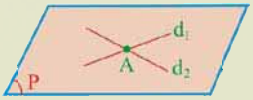

په یوه مستوي کې دوه خطونه، چې یوه ګډه(مشترکه) نقط ولري، متقاطع خطونه بلل کیږي.

3-

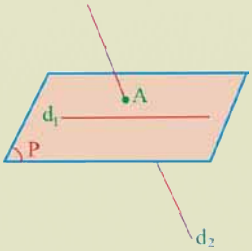

دوه مستقیم خطونه چې په یوه مستوي کې پراته نه وي او کومه مشترکه نقطه هم و نه لري، متنافر خطونه بلل کیږي؟

(c) ketabton.com: The Digital Library

د دوو مستوي‌گانو نسبي حالت:

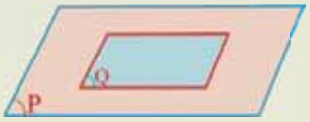

په عمومي ډول دوې مستوي‌گانې لاندې درې حالتونه لري.

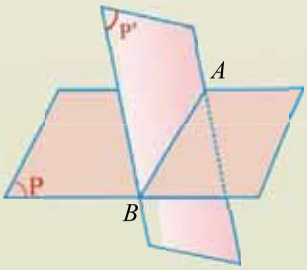

منطبق: که چيرې دوې مستوي‌گانې لږ تر لږه درې مشترکې نقطې ولري چې د يو مستقيم خط په امتداد پرتې وي، يو پر بل منطبقې مستوي‌گانې بلل کېږي، لکه په مخامخ شکل کې د P او Q دوې مستوي‌گانې يو پر بل منطبقې دي.

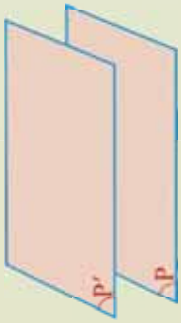

متقاطع مستوي‌گانې: که چيرې دوې مستوي‌گانې يو گډ مستقيم خط ولري متقاطع مستوي‌گانې بللې کېږي. دغه د AB مشترک خط ته مشترک فصل هم وايې. لکه مخامخ شکل.

3- که چيرې دوه مستوي‌گانې هيڅ کوم گډ ټکی و نه لري، سره موازي دي، د مثال په توگه د P او P' مستوي‌گانې.

فعاليت

- په فضا کې له يوې نقطې څخه څو مستقيم خطونه تيريږي؟
- له دوو نقطو څخه څو مستقيم خطونه تيريږي؟
- له يوې نقطې څخه څو مستوي گانې تيريږي؟
- له دوو نقطو څخه څو مستوي گانې تيريږي؟
- له دريو نقطو څخه څو مستوي گانې تيريږي چې درې واړې نقطې پکې شاملې وي؟

(c) ketabton.com: The Digital Library

پوښتنې

1- د R او T نقطې د P په مستوي کې پرتې دي، د کوم دلیل له مخې د $\overline{RT}$ خط د P په مستوي کې پروت دی؟

2- که د Δ مستقیم خط د P په مستوي کې پروت نه وي، د Δ مسقیم خط به د P مستوي په څو نقطو کې قطع کړي؟

3- که چیرې د AB مستقیم خط او د P مستوي د M او K دوې ګډې نقطې ولري، د $\overline{AB}$ مستقیم خط د P په مستوي کې پروت دی؟

4- د A, B او C نقطې د P په مستوې کې واقع دي او هم د A, B او C نقطې د p' په مستوي کې پرتې دي، د P او p' مستوي‌ګانې یوه له بلې سره څه اړیکه لري؟

(c) ketabton.com: The Digital Library

په فضا کې موازي مستقيم خطونه

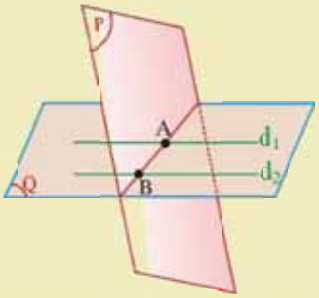

آيا په فضا کې مستقيم خطونه موازي دي؟

تعريف:

دوه مستقيم خطونه چې په يوې مستوي کې پراته او گډه نقطه و نه لري، موازي خطونه بلل کېږي.

د موازاتو اکسيوم:له يوې خارجي نقطې څخه له يوې مستقيمې کرښې سره يوازې او يوازې يوه موازي مستقيمه کرښه رسمولای شو او بس.

فعاليت

- د A ټکی د P مستوي او د d_1 مستقيم خط چې د A ټکی وربانديې پروت نه وي، په پام کې ونيسئ؟
- د A ټکی او د d_1 له مستقيم خط څخه څو مستوي‌گانې تېريدلای شي؟ ولې؟

له پورتني فعاليت څخه د قضيې متن او ثبوت بيانوو.

قضيه: له يوې خارجي نقطې څخه له يوه مستقيم خط سره يوازې يو موازي مسقيم خط رسمولای شو او بس.

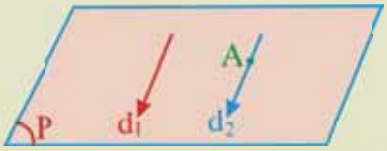

ثبوت: د A له نقطې او د d_1 له مستقيمې کرښې څخه يوازې يوه د P مستوي تيريږي، ولې؟

اوس د P په مستوي کې د A له نقطې څخه يوازې د d_2 مستقيم خط د d_1 له مستقيم خط سره موازي رسمولای شو.

(پورتنی ثبوت په مسطحه هندسه کې لوستل شوی). نو پورتنی دعوا چې ټکی او خط په فضا کې وي، هم سموالی لري.

(c) ketabton.com: The Digital Library

فعالیت

دوه د d_1 او d_2 موازي خطونه او یوه د A نقطه د P له مستوي څخه بهر(خارج) په پام کې ونیسئ.

- آیا د d_1 او d_2 مستقیم خطونه یوه بله مستوي ټاکلي شي؟
- که چیرې د P مستوي د Q مستوي د A په ټکی کې قطع کړي، آیا د P مستوي به د d_2 مستقیم خط هم قطع کړي؟
- آیا دوې مستوي‌ګانې یوه بله د یوه مستقیم خط په اوږدو کې قطع کوي، ولې؟

د پورتني فعالیت له سرته رسولو څخه وروسته د قضیې متن او ثبوت بیانوو.

قضیه: که دوه مستقیم خطونه موازي وي او مستوي یو له هغو څخه قطع کړي، بل یې هم قطع کوي.

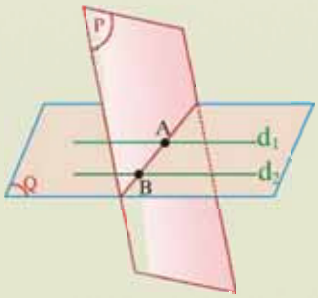

ثبوت: د d_1 او d_2 یو له بل سره موازي مستقیمونه د Q په مستوي کې پراته دي.

که د P مستوي د d_1 مستقیم د A په نقطه کې قطع کړي، نوموړي مستوي د d_2 مستقیم هم د B په نقطه کې قطع کوي د تعریف له مخې د d_1 او d_2 موازي خطونه یوه د Q مستوي ټاکي، د P او Q مستوي-ګانې د A یوه مشترکه نقطه لري، که چیرې دوې مستوي‌ګانې یوه بله په یوه نقطه کې قطع کړي، نو ویلای شو چې هغوی یو بل د یوې مستقیمې کرښې په اوږدو کې قطع کوي، له دې امله د P او Q مستوي‌ګانې د d_2 مستقیمه کرښه د B په نقطې کې هم قطع کوي.

ځکه یو مستقیم خط چې په یوې مستوي کې له دوو موازي خطونو څخه یو قطع کړي، بل یې هم قطع کوي.

پوښتنې

1- که چیرې دوه مستقیم خطونه له یوه دریم مستقیم خط سره موازي وي ثبوت کړئ چې دا مستقیم خطونه په خپل منځ کې هم موازي دي؟

2- که چیرې د E او F مستوي‌ګانې سره موازي او د L_1 مستقیم خط د E مستوي کې او د L_2 مستقیم خط د F په مستوي کې واقع وي آیا $L_2 // L_1$ دی؟

3- که د E او F مستوي ګانې سره متقاطع او د P مستوي هغوی دواړه قطع کړي، آیا د E او F ګډ فصل د E او P له مشترک فصل او د F او P له مشترک فصل سره موازي دی؟

(c) ketabton.com: The Digital Library

په فضا کې د دوو مستقیمو کرښو تر منځ زاویه

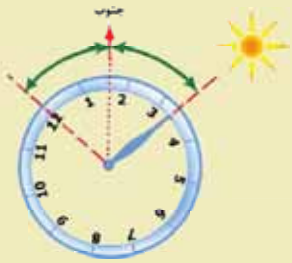

کـه چیـرې د یـوې زاویـې دورانـي لـوری د سـاعت د عقربې په مخالف لوری حرکـت وکـړي، زاویـه مثبـت او که د ساعت د عقربې په همجهت(عـین لـوری) وي زاویه منفي ده.

فعالیت

- د XOY او $X'O'Y'$ زاویې داسې په پام کې ونیسئ چې ضلعې یې سره موازي او هم جهته وي.
- د $\overline{OX}$ او $\overline{O'X'}$ لـه ضـلعو څخـه د $\overline{OA}$ او $\overline{O'A'}$ دوه مـساوي قطعـه خطونـه او د $\overline{OY}$ او $\overline{O'Y'}$ لـه ضلعو څخه د $\overline{OB}$ او $\overline{O'B'}$ مساوي قطعه خطونه بیل کړئ.
- د $OAA'O'$ شکل، کوم هندسي شکل لـري، دلیـل یـې ووایاسـت، د OAB او $O'A'B'$ جـوړ شـوې مثلثونه له یو بل سره څه اړیکه لري؟

د پورتني فعالیت له مخې د قضیې متن او ثبوت په لاندې ډول بیانولی شو.

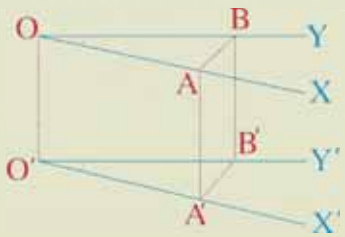

قضیه:په فضا کې دوې زاویې، چې دوه په دوه موازي او هم جهته ضلعې ولري، یوه له بلې سره مساوي دي.

ثبـوت: د XOY او $X'O'Y'$ زاویـې پـه پـام کـې نیـسو، داســـې چـــې $\overline{OX} // \overline{O'X'}$ او $\overline{OY} // \overline{O'Y'}$ دي، یـــو لوری(یوجهت) هم لري. پـه شـکل کـې د OX او $O'X'$ پـر خطونو د $\overline{OA}$ او $\overline{A'O'}$ قطعه خطونه سـره مـساوي مـوازي او هم جهته دي.

نو د $OAA'O'$ شکل یوه متوازي‌الاضلاع ده. لـه دې امله د $\overline{BB'}$ او $\overline{OO'}$ قطعه خطونـه مـوازي، مـساوي او هم لوري(هم‌جهت) دي. نو $ABB'A'$ هم یوه متوازي‌الاضلاع ده او $\overline{AB} = \overline{A'B'}$ دی.

(c) ketabton.com: The Digital Library

د $O'A'B'$ او OAB مثلثونه انطباق منونکي دي. ځکه $\overline{AB} = \overline{A'B'}$, $\overline{OA} = \overline{A'O'}$ او $\overline{OB} = \overline{O'B'}$ دي له دي امله $A\hat{O}B = A'\hat{O}'B'$ دي.

د قضيې پايله:

i) که په ترتيب سره د دوو زاويو ضلعې موازي او هم لوري وي، نوموړي زاويې يو له بل سره مساوي دي.

ii) که د دوو زاويو يوه، يوه ضلع موازي او هم جهته وي او د هغو يوه، يوه ضلع يې موازي او مختلف جهتونه(لوري) ولري، د دغو دواړو زاويو پراخوالي 180° دی.(ثبوت يې د زده‌کوونکو دنده ده).

د دوو متنافر و مستقيمو کرښو ترمنځ زاويه:

تعريف: په فضاکې د دوو متنافر و مستقيمونو ترمنځ زاويه له هغې زاويې څخه عبارت ده چې د يوې مستوي په يوه اختياري نقطه کې له هغو سره د دوو موازي مستقيمونو د رسمولو په واسطه حاصليږي

پوښتنې

1- که د دوو زاويو پراخوالی سره مساوي وي او د يوې زاويې يوه ضلع د بلی زاويې ضلعې سره موازي وي، آيا د هغو زاويو نورې ضلعې يو له بل سره موازي دي. ولې؟

2- که د دوو زاويو ضلعې سره موازي وي، ثابت کړئ چې د دغو زاويو، ناصف‌الزاويې سره موازي او يا سره عمود دي.

3- د d_1, d_2 دوو متنافرو مستقيمونو ترمنځ زاويه پيدا کړئ.

(c) ketabton.com: The Digital Library

په فضا کې موازي مستقیمونه او موازي مستوي ګانې

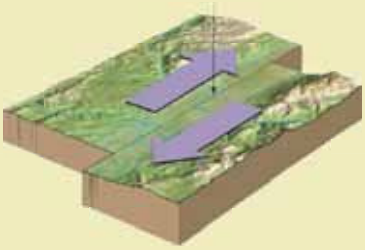

یوه مستقیمه کرښه هغه وخت له یوې مستوي سره موازي بلل کېږي چې هیڅ ګډ ټکی و نه لري.

مستوي ګانې په فضا کې هغه وخت سره موازي دي چې هیڅ ګډ ټکی و نه لري.

فعالیت

که چیرې د d مستقیم د P په مستوي کې پروت او د Δ مستقیمه کرښه د P د مستوي بهر او د d مسقیم سره موازي وي، آیا د Δ مستقیم د P له مستوي سره موازي کیدلای شي؟

- دوې د P او Q متقاطع مستوي‌ګانې او یو مستقیم خط له دغو مستوي ګانو څخه بهر د P او Q له مستوي‌ګانو سره موازي په پام کې ونیسئ.
- د d مستقیم(مشترک فصل) د Δ له مستقیم خط سره موازي کیدای شي؟
- له یوې ټاکلې نقطې څخه د d_1 او d_2 دوو مستقیمو کرښو سره څو موازي مستوي‌ګانې چې موازي نه وي رسمولای شو؟ د فعالیتونو د هرې برخې له تر سره کولو وروسته د قضیو متن او ثبوت په ترتیب بیانوو.

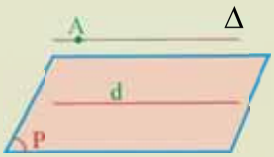

قضیه: که یو مستقیم خط د یوې مستوي له یوه خط سره موازي وي. نوموړی مستقیم خط له همدې مستوي سره موازي دی.

ثبوت: د d مسقیم خط چې د P په مستوي کې پروت او د Δ مستقیمه کرښه د p د مستوي بهر او د d له مستقیم سره موازي راکړل شوې، ثابتوو چې د Δ مستقیمه کرښه د p له مستوي سره موازي ده، که د p مستوي د Δ مستقیمه کرښه قطع کړي، د d مستقیمه کرښه چې د Δ له مستقیمې کرښې سره موازي ده هم قطع کوي. دا د فرضیې خلاف ده، ځکه د d مستقیمه کرښه د P په مستوي کې پرته ده، نو د p مستوي د Δ مستقیم قطع کولای نشي.

(c) ketabton.com: The Digital Library

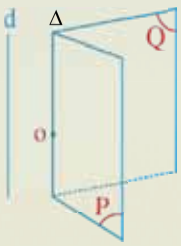

قضیه: که یوه مستقیمه کرښه له دوو متقاطع مستوي‌ګانو سره موازي وي، نوموړې مستقیمه کرښه د نوموړو مستوي‌ګانو له ګډ فصل سره موازي ده.

ثبوت: د P او Q دوې متقاطع مستویګانې په پام کې نیسو چې هره یوه یې د d له مستقیمې کرښې سره موازي ده، لکه مخامخ شکل.

که د P ، Q د مستوي‌ګانو د Δ په مشترک فصل باندې د O نقطه وټاکو او له هغې نقطې څخه د d له مستقیمې کرښې سره یو موازي رسم کړو، دا موازي د Δ په مستقیمې کرښې منطبق کېږي ځکه Δ یوازینی خط دی چې په دواړو مستوي‌ګانو یعنې په P او Q کې شامل دی.

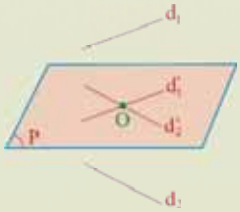

قضیه: د (O) له یوې ټاکلې نقطې څخه د d_1 او d_2 مستقیم خطونه چې یو له بل سره موازي نه دي یوازې یوه موازي مستوي رسمولای شو او بس.

ثبوت: د (O) له نقطې څخه د d'_1 او d'_2 خطونه چې په پرتیب له d_1 او d_2 مستقیمونو سره موازي وي، رسموو د P مستوي چې د (O) له نقطې څخه تیرېږي او د d'_1 او d'_2 مستقیمې کرښې په خپل ځان کې لري له d_1 او d_2 سره موازي دي؟ ولې؟

که چیرې d_1 او d_2 یو له بل سره موازي وي، نو d'_1 او d'_2 یو پر بل منطبق کېږي.

پوښتنې

1- که چیرې د d_1 او d_2 مستقیم خطونه سره موازي وي، څو موازي مستوي‌ګانې له هغو سره رسمولای شئ؟

2-

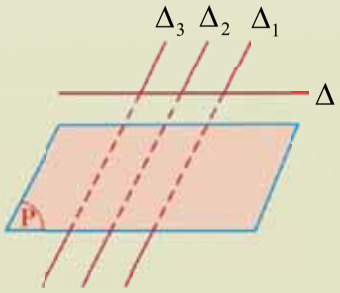

که چیرې د Δ_1 , Δ_2 او Δ_3 موازي خطونه د P مستوي او د Δ مستقیمې کرښې په واسطه په داسې حال کې چې د Δ مستقیمه کرښه د P له مستوي سره موازي ده قطع شي، ثبوت کړئ چې مخامخ قطع شوي قطعات یو له بل سره مساوي دي.

(c) ketabton.com: The Digital Library

په فضا کې متعامدې مستقیمې کرښې او مستوي ګانې

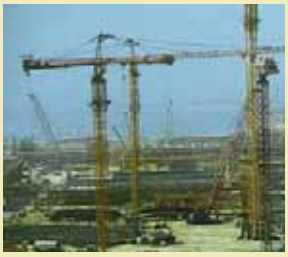

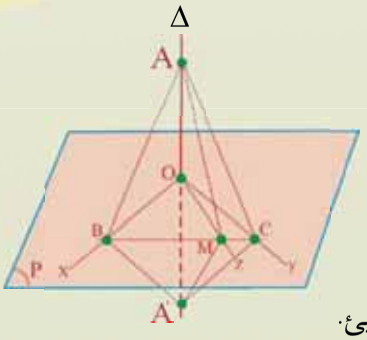

که د Δ مستقیمه کرښه د P مستوي په (O) ټکي کې عمود وي، آیا هغه ټول مستقیم خطونه چې د (O) له نقطې څخه تیریږي، د Δ په مستقیمې کرښې باندې عمود دي؟

فعالیت

- مخامخ شکل په پام کې ونیسئ د $\overline{ox}$ او $\overline{oy}$ مستقیمونه د Δ په مستقیم د (O) په نقطه کې عمود رسم کړئ.
- د P په مستوي کې د OZ اختیاري مستقیمه کرښه په پام کې ونسیئ.
- د Δ له مستقیمې کرښې څخه د $\overline{OA}$ او $\overline{OA'}$ مساوي‌الفاصله قطعه خطونه جلا کړئ.

یو اختیاري قاطع داسې رسم کړئ چې د $\overline{OX}$ مستقیمه کرښه د B او $\overline{oy}$ مستقیمه کرښه د C او د $\overline{OZ}$ مستقیمه کرښه د M په نقطو کې قطع کړي. $\overline{OX}$ او $\overline{OY}$ له $\overline{AA'}$ سره څه اړیکه لري.

- د OZ مستقیمه کرښه د Δ پر مستقیمه کرښه عمود ده؟ ولې؟

د پورتني فعالیت له تر سره کولو وروسته د قضیې متن او ثبوت داسې بیانوو.

قضیه: که د Δ یوه مستقیمه کرښه پر هغو دوو مستقیمو کرښو چې دواړه د Δ مستقیمه کرښه د (O) په نقطه کې قطع کوي عمود وي، په هغو ټولو مستقیمو خطونو باندې چې په مستوي کې متقاطع دي او د (O) له نقطې څخه تیریږي، عمود ده.

(c) ketabton.com: The Digital Library

ثبوت: دوې مستقیمې کرښې د $\overline{OX}$ او $\overline{OY}$ په پام کې نیسو، دا دوه مستقیمونه د Δ پر مستقیم چې د(O) لـه نقطـې څخـه تیریـږي، عمـود دي او د P مـستوي جـوړوي، د P پـه مـستوي کـې د OZ اختیـاري(کیفـي) مـستقیمه کرښـه پـه پـام کـې نیـسو، د Δ لـه مـستقیمې کرښـې څخـه د $\overline{OA}$ او $\overline{OA'}$ دوه متساوي الفاصله قطعه خطونه جلاکوو.

او د P په مستوي کې یو قاطع رسموو چې $\overline{OX}$ د B او $\overline{OY}$ د C او oz مستقیم د M په نقطه کې قطع کړي.

$\overline{OX}$ او $\overline{OY}$ دواړه $\overline{AA'}$ منځني عمودونه دي؛ نو

$$\overline{BA} = \overline{BA'}$$
$$\overline{CA} = \overline{CA'}$$

د ABC او $A'B'C'$ مثلثونه انطباق منونکی دي. د انطباق منلو د عملیې په وخت کې د C, B او M نقطې ثابتې پاتې کېږي او د A نقطه په A' او $\overline{MA}$ په $\overline{MA'}$ منطبق کیږي، نو لیکلی شو. $\overline{MA'} = \overline{MA}$

د $M\overset{\Delta}{A}A'$ مثلث متساوي الساقین دي او د $\overline{MO}$ منځنی(میانه) په عین وخت کې د $\overline{AA'}$ منځنی عمود دی په نتیجه کې د Δ مستقیمه کرښه د $\overline{OZ}$ پر مستقیمې کرښې باندې عمود دی.

فعالیت

- که د B او C نقطې د P او Q له ټکو څخه متساوي الفاصله وي، د BC مستقیمې کرښې هره نقطه له P او Q څخه متساوي‌الفاصله ده. اوس د X یوه اختیاري(کیفي) نقطه د BC پر مستقیمه کرښه وټاکئ او ثابت کړئ چې X د P او Q څخه متساوي الفاصله دی.

پوښتنې

1- که چیرې د d_1 او d_2 خطونه یو له بل سره موازي وي، له هغو سره څو موازي مستوي‌ګانې رسمولای شئ؟

2- که د L خط د P پر مستوي عمود وي، آیا ټولې هغه مستویګانې چې د L خط په کې پروت دی د P په مستوي باندې عمود دی؟

(c) ketabton.com: The Digital Library

په فضا کې موازي مستوي‌ګانې

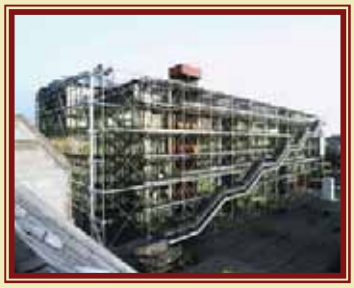

دوې مستوي‌ګانې چې هيڅ مشترکه نقطه ونه لري، موازي مستوي‌ګانې بلل کېږي.

فعالیت

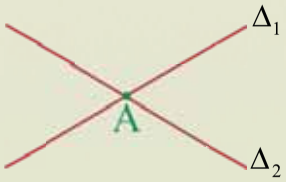

- د Δ_1 او Δ_2 مستقیم خطونه، چې د A په نقطه کې متقاطع دي، په پام کې ونسیئ
- له دې دوو مستقیمو خطونو او د A له نقطې څخه یوه مستوي تیرولی شو.
- له دې مستوي څخه بهر د d_1 او d_2 دوې مستقیمې کرښې چې په ترتیب سره د Δ_1 او Δ_2 سره موازي او یو بل د B په ټکي کې قطع کړي، رسم کړئ.

- هغه مستوي چې د Δ_1 او Δ_2 او د A له نقطې څخه جوړه شوې، له هغې مستوي سره چې د d_1 او d_2 مستقیمو کرښو او د B له ټکي څخه جوړه شوې ده، څه اړیکه لري؟

د پورتني فعالیت له تر سره کولو وروسته د قضیې متن او ثبوت بیانولی شو.

قضیه: که د یوې مستوي دوې متقاطع مستقیمې کرښې د بلې مستوي له متقاطع مستقیمو کرښو سره موازي وي، نوموړې مستوي‌ګانې سره موازي دي.

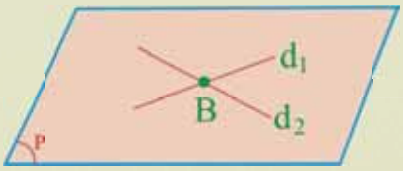

ثبوت: د Δ_1 او Δ_2 مستقیم خطونه د A په نقطه کې متقاطع دي او یوه د P مستوي جوړوي. د B له نقطې څخه(چې د P مستوي بهر ده) د d_1 او d_2 مستقیم خطونه له Δ_1 او Δ_2 سره موازي رسم شوي دي، چې d_1 او d_2 هم یوه د Q مستوي جوړوي، ثابتوو چې د P او Q مستوي‌ګانې سره موازي دي.

(c) ketabton.com: The Digital Library

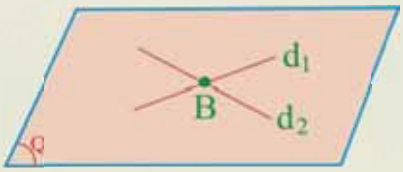

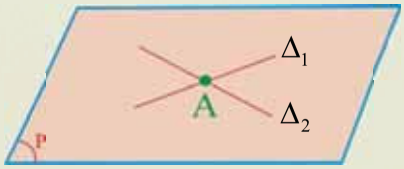

څرنګه چې d_1 او Δ_1 سره موازي دي، نو d_1 د P له مستوي سره هم موازي دي. همدارنګه d_2 له Δ_2 سره موازي دي نو d_2 هم د P له مستوي سره موازي دی. اوس که چیرې د P او Q مستویګانې یو بل سره قطع کړې، مشترک فصل یې هم په همدې وخت کې له d_1 او d_2 سره موازي کېږي، ولې؟

دا امکان نه لري، څکه چې د d_1 او d_2 مستقیم خطونه متقاطع دي، په نتیجه کې د P او Q مستویګانې یوه بله سره قطع کولای نشي، نو یو بل سره موازي دي.

پوښتنې

که چیرې د E او F مستویګانې سره موازي وي او د L_1 مستقیمه کرښه په E مستوي او د L_2 مستقیمه کرښه د F په مستوي کې پرتې وي، آیا $L_1 // L_2$ دی؟

(c) ketabton.com: The Digital Library

د څپرکي مهم ټکي

1- دفضايي هندسې بنسټيز مفاهيم او اکسيومونه:

لومړنی اصطلاحګانې Postulates:

هغه مفاهيم او مفکورې، چې پرته له کوم تعريف څخه منل کيږي، لومړني اصطلاحات بلل کيږي د مثال په توګه. ټکی(نقطه)، کرښه (خط)، مستوي او فضا.

دليل او برهان Logical Reason:

برهان د ذهن هغه عمل ته ويل کيږي چې له يو لړ مخکينيو سمو وړانديزونو او څيړونو څخه و روسته وروستيو څيړنو ته رسيږي او د هغې سموالی مخکې منل شوی وي، موږ هم کولی شو، هغه و منو.

قضيه: Theorem

هغه ادعا چې د هغې سموالی او صحت يولړ منطقي دلايلو ته اړتيا ولري، قضيه بلل کيږي.

ټکی(نقطه): موږ نقطه د يو ذهنې مفهوم په ډول پيژنو او هغه د لومړنی اصطلاح(تعريف شوې نه ده) په توګه منو.

مستقيم خط: کش شوی تار، د مېز څنډه او د خط کش تېغه د مستقيم خط مفهوم او مطلب بيانوي. مستقيم خط د لومړنی اصطلاح(تعريف شوی نه دی) په ډول منو.

د مستوي لومړی اکسيوم: هغه مستقيم خط چې د يوې مستوي دوې مختلفې نقطې سره ونښلوي، په همغه مستوي کې شامل دی.

د مستوي دويم اکسيوم: له هرو دريو نقطو څخه چې د يوه مستقيم خط په استقامت پرتې نه وي، يوه مستوي تيريږي.

د متقاطع مستويګانو اکسيوم: که چيرې دوه مستويګانې يو ګډ ټکی ولري، متقاطع دي او په همدې ډول که چيرې يو مسقيم خط ولري، دغه متقاطع خط ته د دوو مستويګانو مشترک فصل وايي.

فضا: فضا هم(تعريف شوې نه ده) لومړنی اصطلاح په توګه پيژنو.

لومړی اصل: فضا د لايتناهي نقطو مجموعه ده.

دويم اصل: لږتر لږه د فضا څلور داسې نقطې شته چې په يوه مستوي کې واقع نه دي.

(c) ketabton.com: The Digital Library

په درې بُعده فضا کې خط او مستوي:

درې بعدي فضا: هغه فضا چې موږ په کې ژوند کوو درې بعدې فضا ده.

له یو بل سره په فضا کې د دوو مستقیمو خطونو نسبي حالت

موازي

منطبق

متقاطع

متنافر

د یوې مستقیمې کرښې او یوې مستوي نسبي حالت

متقاطع

منطبق

موازي

د دوو مستویګانو نسبي حالت

منطبق

متقاطع

عمود

په فضا کې موازي مستقیمونه:

دوې مستقیمې کرښې چې په یوې مستوي کې واقع او مشترکه نقطه ونه لري، موازي مستقیمونه بلل کېږي.

په فضا کې د دوو مستقیمونو تر منځ زاویه: په فضا کې دوې متوازي الاضلاع او هم جهته زاویې سره مساوي دي.

په فضا کې موازي مستقیمونه او مستوي: یو مستقیم خط له یوې مستوي سره هغه وخت موازي بلل کېږي، چې هیڅ مشترکه(ګډه)نقطه ونه لري.

په فضا کې متعامد مستقیمونه او مستویګانې:

که د Δ مستقیم د (O) په نقطه کې د P پر مستوي عمود وي، ټول هغه مستقیم خطونه چې د (O) له نقطې څخه تېرېږي، د Δ پر مستقیمه کرښه باندې عمود دي؟

په فضا کې موازي مستوي ګانې: دوې مستویګانې، چې هیڅ ګډ ټکی ونه لري، موازي مستوي ګانې بلل کېږي.

(c) ketabton.com: The Digital Library

د څپرکي پوښتنې

هرې پوښتنې ته څلور ځوابونه ورکړل شوي، سم ځواب يې پيدا او کړئ ترې تاو کړئ.

1- د P مستوي د A او B نقطې مفروض دي. که د A او B د نقطو فاصله له p مستوي سره مساوي وي، د P مستوي په هر حال کې:

a _ د AB له خط سره موازي دی

b _ د AB خط يې له منځه تيريږي

c _ د AB خط عمودي ناصف دی

d _ د AB له خط سره موازي دي يا له AB څخه تيريږي

2- که د Δ خط د P د مستوي په ټولو خطونو عمود وي، نو:

a _ د Δ خط د مستوي پر ټولو خطونو عمود دی.

b _ د Δ خط يوازې د P مستوي پر دوو خطونو عمود دی.

c _ د Δ خط د P مستوي له بې شمېره خطونو سره موازي دی.

d _ د Δ خط يوازې د P مستوي له يوه خط سره موازي دی.

3- په دقيق ډول له لاندې کومو اجزاوو څخه يوه مستوي نه تيريږي له:

a _ هغو درې نقطو څخه چې پر يو مسقيم واقع دی.

b _ له دوو متقاطع خطونو څخه

c _ د يو خط او د هغې له خارجې نقطې څخه

d _ څلور متمايزې(مختلفې نقطې)

4- له لاندې ځوابونو څخه کوم يو يې هر وخت سم نه وي.

a _ که د Δ مستقيم خط د P له مستوي سره موازي وي او له هغه خط څخه يوه مستوي تېره کړو، دا مستوي د P له مستوي سره موازي دی.

b _ که د Δ او Δ' دوه خطونه د d له خط سره موازي وي، هغه وخت Δ او Δ' يو له بل سره موازي دي.

c _ که د Δ او Δ' دوه خطونه موازي وي او د P مستوي د Δ خط قطع کړي، د Δ' خط هم قطع کولای شي.

d _ که دوې مختلفې مستوي‌ګانې په يوه نقطه کې شريکې وي، نو نوموړې مستوي‌ګانې د ياد شوې ټکي په امتداد شريکې دي.

5- د Δ خط د P مستوي قطع کوي، خو د P پر مستوي عمود نه دی. دا خط د P د مستوي په څو خطونو باندې عمود دی؟

a) 0 b) 1 c) 2 d) بې شمېره

(c) ketabton.com: The Digital Library

6- له لاندې ځوابونو څخه کوم یو یې هر وخت سم نه دي.

a _ که کوم خط د مستوي له خطونو سره موازي وي او متمایز وي، نوموړی خط د هغې لـه مـستوي سـره موازي دی.

b _ که یو خط یو له متقاطع مستویګانو څخه قطع کړي، بله هم قطع کوي.

c _ که یو خط یوه له دوو موازي مستویګانو څخه قطع کړي، بله یې هم قطع کوي.

d _ که یوه مستوي یوه له دوو موازي مستوي‌ګانو څخه قطع کړي، بله یې هم قطع کوي.

لاندې سوالونه حل کړئ:

1- که دوه مستقیم خطونه له یوې مستوې سره موازي وي، نوموړي خطونـه خپـل مـنځ کـې عـمود کیـدای شي.

2-

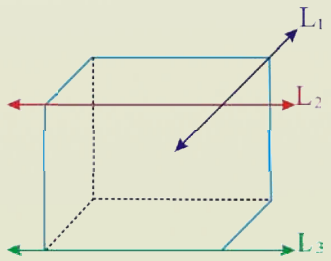

پـه لانـدې مـستطیل کـې د L_1, L_2 او L_3 خطونـو موقعیت نظر یو بل ته څرګند کړئ. د دې خطونـو کومې جوړې متقاطع، کـومې جـوړې یـې مـوازي او کومې جوړې متنافرې دي؟

3- که د P_1 او P_2 مستوي‌ګانې د P پر مستوي باندې عمود وي، د P_1 او P_2 مستویګانې پـه خپـل مـنځ کـې موازي دي؟

4-

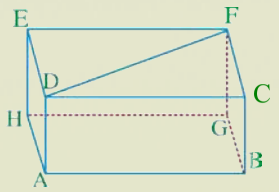

په مخامخ شکل کې هر څلور ضلعي یو مستطیل دی.

a _ د دوو مستوي‌ګانو نومونه واخلئ چې پـر AD عمـود وي او ووایـئ ولې عمود دي؟

b _ د دریـو قطعـه خطونـو، نومونـه واخلـئ چې پـر $ABCD$ مـستوي باندې عمود وي.

c _ د $E\hat{D}F$ زاویه قایمه ده.

d _ د $D\hat{F}C$ زاویه قایمه ده.

(c) ketabton.com: The Digital Library

ځلورم څپرکی

ترادفونه او سلسلې

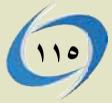

(c) ketabton.com: The Digital Library

(c) ketabton.com: The Digital Library

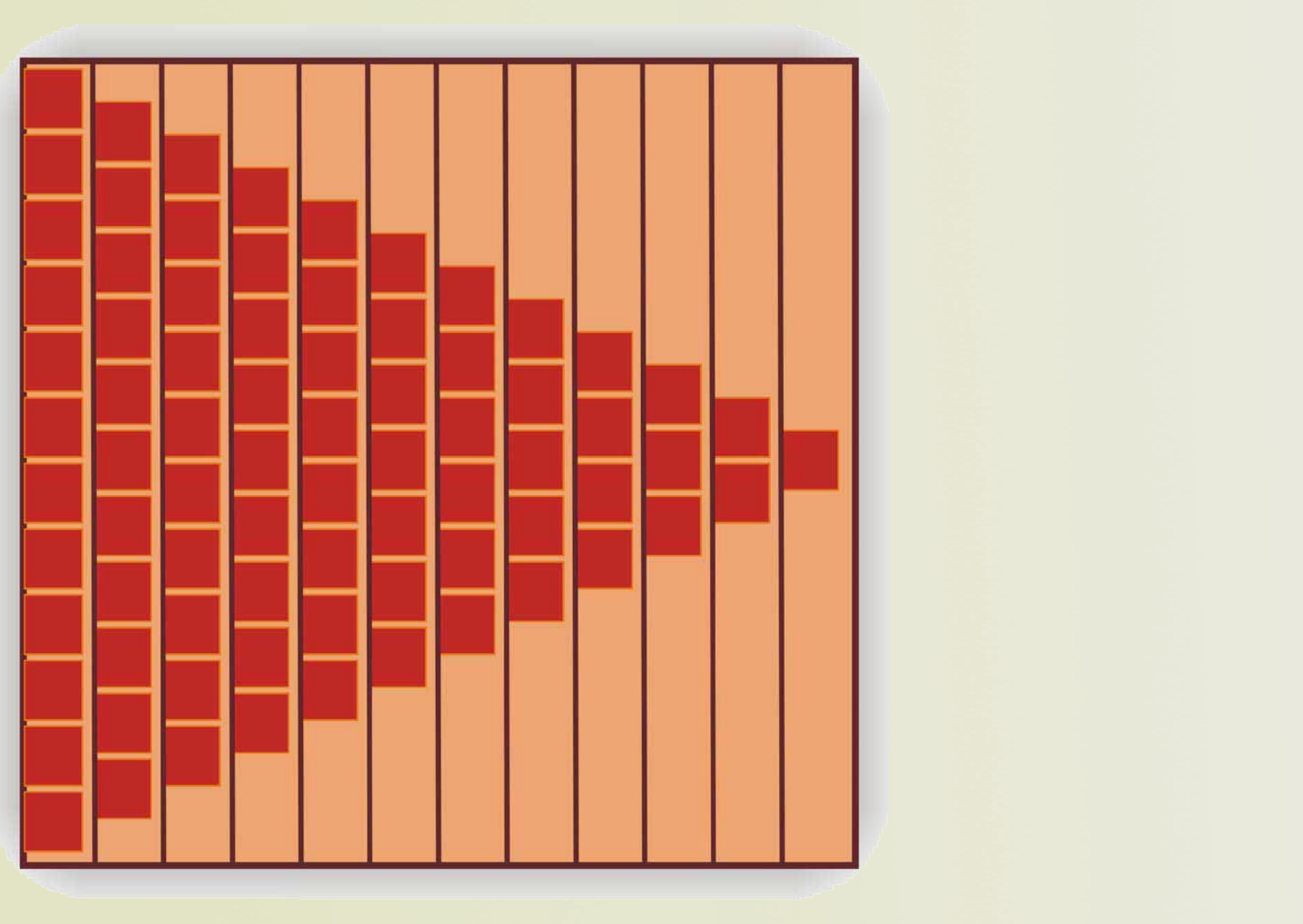

تـرادفـونه

Sequence

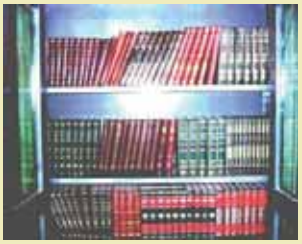

په مخامخ شکل کې څه ډول ترتیب وینئ.

هر ترتیب چې شتون لري، توضیح یې کړئ.

تعریف: د $a_1, a_2, a_3, \ldots, a_n$ عددونه د عددونو د ترادف په نامه یادېږي، یا په بل عبارت ترادف له هغې تابع څخه عبارت دی چې د تعریف ناحیه‌یې طبیعي عددونه او د قیمتونو ناحیه‌یې حقیقي عددونه تشکیلوي. غیر منظم(نامرتب) دعددونو لیکل یو ترادف نه دی.

له پورتنیو عددونوڅخه هر یو د نوموړي ترادف حدونه دی، a_1 یې لومړی حد او a_2 یې دویم حد او a_n دتـرادف $n-$ام حد دی، تـرادف پـه لنـډ ډول داسې لیکـي: $\{a_n\}_{n\in IN}$ پـه دې حالـت کې a_n د تـرادف $n-$ام حد دی.

د جفتو عددونو ترادف	$2,4,6,8, \ldots ,2n$
د طاقو عددونو ترادف	$1,3,5,7, \ldots ,2n-1$
د 5 د مضرب عددونوترادف	$5,10,15,20, \ldots ,5n$

معمولاً یو ترادف د یوه اختیاري $n-$ام حد په واسطه ټاکل او تعریفېږي؛ مثلاً:

$a_n = 2n \quad , \quad n=1,2,3, \ldots$

$b_n = 2n-1 \quad , \quad n=1,2,3, \ldots$

$c_n = 5n \quad , \quad n=1,2,3, \ldots$

فعالیت

- د $\{a_n\} = \{\frac{n+1}{n}\}$ ترادف په پر مختللي(انکشافي) شکل ولیکئ.
- د $a_n = \frac{(-1)^{n-1}}{n}$ ترادف په پرمختللي(انکشافي) شکل ولیکئ.

هغه ترادف چې د حدونو عددي قیمت یې په تدریجي ډول زیاتېږي متزاید ترادف بلل کېږي، لکه د جفت، طاق او 5 مضرب عددونوترادفونه.

او هغه ترادف چې د حدونو عددي قیمت یې په تدریجي ډول کمېږي، متناقص ترادف بلل کېږي، لکه: د 5 مضرب عددونو معکوس ترادف $\frac{1}{5}, \frac{1}{10}, \frac{1}{15}, \ldots, \frac{1}{5n}$

(c) ketabton.com: The Digital Library

لومړی مثال: د $a_n = n^2$ او $b_n = \frac{3}{n}$ ترادفونه متزاید دی، که متناقص؟

حل:

$$a_n = n^2 \quad , \quad n = 1,2,3, \ldots \quad , \quad a_n = 1,4,9,16,25,36, \ldots$$

$$b_n = \frac{3}{n} \quad , \quad n = 1,2,3, \ldots \quad , \quad b_n = 3, \frac{3}{2}, 1, \frac{3}{4}, \frac{3}{5}, \ldots$$

لیدل کېږي چې د a_n د ترادف د حدونو عددي او عددي قیمت په تدریجي ډول زیاتېږي، نو د a_n ترادف متزاید، همدارنګه لیدل کېږي چې د b_n د ترادف د حدونو عددي قیمت په تدریجي ډول کمېږي، نو د b_n ترادف یو متناقص ترادف دی.

یادونه: هغه ترادفونه چې دحدونوشمېر یې معلوم وي معین ترادفونه او هغه ترادفونه چې د حدونو شمېر یې معلوم نه وي، د غیر معینو ترادفونو په نامه یادیږي.

دویم مثال: که د یوه ترادف $a_n = \frac{n^2}{n+1}$ وروستې حد درکړل شوی وي، 5 لومړنی حدونه یې پیدا کړئ.

حل: د 5 لومړنیو حدونو د پیدا کولو لپاره $n = 1,2,3,4,5$ قیمتونه ورکوو او په ترادف کې یې وضع کوو چې په دې ډول د ترادف 5 لومړني عناصر(حدونه) په لاس راځي.

$$a_n = \frac{n^2}{n+1}$$

$$n = 1 \quad , \quad a_1 = \frac{1}{1+1} = \frac{1}{2}$$

$$n = 2 \quad , \quad a_2 = \frac{2^2}{2+1} = \frac{4}{3}$$

$$n = 3 \quad , \quad a_3 = \frac{3^2}{3+1} = \frac{9}{4}$$

$$n = 4 \quad , \quad a_4 = \frac{4^2}{4+1} = \frac{16}{5}$$

$$n = 5 \quad , \quad a_5 = \frac{5^2}{5+1} = \frac{25}{6}$$

پوښتنې

1- په لاندې ترادفونوکې $n-$ام حد وټاکئ؟

$$\left.\begin{array}{l} 1,3,5,7, \ldots \\ \frac{1}{3}, \frac{1}{6}, \frac{1}{9}, \ldots \end{array}\right\}$$

2- که یو ترادف $a_n = \frac{(-1)^{n+1}}{n}$ راکړل شوی وي، 6 لومړني پرله پسې حدونه یې ولیکئ.

(c) ketabton.com: The Digital Library

حسابي ترادف

Arithmetic Sequences

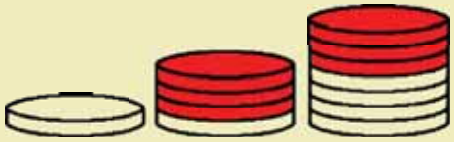

که په یوه ترادف کې د دوو پرله پسې(متعاقبو) حدونو ترمنځ توپیر یو ثابت عدد وي ،ترادف په څه نوم یادېږي.

فعالیت

- مخامخ عددونه په پام کې ونیسئ $5,8,11,14,17,20$
- د لومړی او وروسته حدونو ترمنځ توپیر څو دی؟
- د پورتنیو عددونو ترتیب له څو حدونو څخه جوړ شوی دی؟
- له ښي څخه کیڼې خوا ته د پورتنیو عددونو ترادف ولیکئ.

له پورتني فعالیت څخه لاندې پایله بیانېږي:

تعریف: که په یوه حسابي ترادف کې د دوو پرله پسې حدونو ترمنځ توپیر یو ثابت عدد وي، هغه د حسابي ترادف په نوم یادېږي.

دغه ثابت عدد له ګډ توپیر(Common deference's) څخه عبارت دی او په d سره ښودل کېږي که d یو مثبت عدد($d > 0$) وي، ترادف متزاید او که d منفي($d < 0$) وي، ترادف متناقص بلل کېږي، لکه په لاندې مثالونو کې:

$$2,5,8,11,14,17, \ldots$$

$$\left.\begin{array}{l} d = 5-2 = 3 \\ d = 8-5 = 3 \\ d = 11-8 = 3 \end{array}\right\} \Rightarrow d = 3 > 0$$

نو ترادف متزاید دی.

(c) ketabton.com: The Digital Library

$$4,0,-4,-8,-12,-16,-20,\ \ldots$$

$$\left.\begin{array}{l} d=0-4=-4 \\ d=-4-0=-4 \\ d=-8-(-4)=-4 \\ d=-12-(-8)=-4 \\ d=-16-(-12)=-4 \end{array}\right\} \Rightarrow d=-4<0$$

ترادف متناقص دی.

لومړی مثال: داسې یو ترادف ولیکئ چې لومړی حد یې $\frac{3}{2}$ او ګډ توپیر یې 2 وي.

حل: څرنګه چې لومړی حد یې $a_1=\frac{3}{2}$ او ګډ توپیر یې $d=2$ دی، نو:

$$a_1\ ,\ a_2\ ,\ a_3,\ \ldots$$

$$a_2-a_1=d \quad \Rightarrow a_2=a_1+d$$

$$a_3-a_2=d \quad \Rightarrow a_3=a_2+d=(a_1+d)+d=a_1+2d$$

$$a_4-a_3=d \quad \Rightarrow a_4=a_3+d=(a_1+2d)+d=a_1+3d$$

اوس د $a_1\ ,\ a_2\ ,\ a_3\ ,\ \ldots\ ,a_n$ قیمتونه په ترادف کې وضع کوو:

$$a_1\ ,(a_1+d)\ ,\quad (a_1+2d)\quad ,\quad (a_1+3d),\ \ldots$$

$$\frac{3}{2}\ ,(\frac{3}{2}+2)\ ,\quad (\frac{3}{2}+2+2)\quad ,\quad (\frac{3}{2}+2+2+2),\ \ldots$$

$$\frac{3}{2},\quad \frac{7}{2}\quad ,\quad \frac{11}{2}\quad ,\quad \frac{15}{2},\ \ldots$$

دویم مثال: کوم یوله لاندې ترادفونو څخه حسابي ترادف دی.

$$a)\ 1,\frac{3}{2},2,\frac{5}{2},3,\frac{7}{2},4,\ \ldots$$

$$b)\ 1,2,4,8,16,\ \ldots$$

دa جزء حل: د حسابي ترادف د تعریف په پام کې نیولو سره د حدونو ګډ توپیر په لاس راوړو:

$$1,\frac{3}{2},2,\frac{5}{2},3,\frac{7}{2},4$$

$$d=\frac{3}{2}-1=\frac{1}{2}$$

$$d=2-\frac{3}{2}=\frac{1}{2}$$

(c) ketabton.com: The Digital Library

$$d = 3 - \frac{5}{2} = \frac{1}{2}$$
$$d = \frac{7}{2} - 3 = \frac{1}{2}$$
$$d = 4 - \frac{7}{2} = \frac{1}{2}$$

لیدل کېږي چې د پورتني ترادف د ټولو حدونو تر منځ ګډ توپیر $\frac{1}{2}$ ثابت عدد دی، نو د حسابي ترادف د تعریف پر بنسټ ویلی شو چې نوموړی ترادف یو حسابي ترادف دی.

bد جزء حل:

$$1 \quad , \quad 2 \quad , \quad 4 \quad , \quad 8 \quad , \quad 16$$
$$d = 2 - 1 = 1$$
$$d = 4 - 2 = 2$$
$$d = 8 - 4 = 4$$
$$d = 16 - 8 = 8$$

لیدل کېږي چې د پورتني ترادف د ټولو عناصرو ترمنځ ګډ توپیر یو ثابت عدد نه دی، نو یاد شوی ترادف حسابي ترادف نه دی.

په یوه حسابي ترادف کې د n-ام حد ټاکل:

که چیرې د یوه حسابي ترادف $a_1, a_2, \ldots, a_n$ لومړی حد په a او ګډ توپیر یې d وي، د n-ام حد د پیدا کولو لپاره له لاندې تحلیلي ثبوت څخه ګټه اخلو، ددې کار لپاره د $5, 7, 9, 11, \ldots$ ترادف په پام کې نیسو.

$$5, 7, 9, 11, \ldots$$
$$d = 7 - 5 = 2$$
$$a_1, a_2, a_3, \ldots$$
$$a_1, (a_1 + d), (a_1 + 2d), (a_1 + 3d), \ldots$$
$$5, 5 + 2, 5 + 2 \cdot 2, 5 + 2 \cdot 2 \cdot 2, \ldots$$
$$a_1 = 5, \; a_2 = 5 + 2 \cdot 2, \; a_3 = 5 + 2 \cdot 2 \cdot 2, \ldots$$

(c) ketabton.com: The Digital Library

د پورتني مثال په پام کې نیولو سره په عمومي توګه کولای شو ولیکو چې:

$$a_1 = a_1$$
$$a_2 - a_1 = d \;\Rightarrow\; a_2 = a_1 + d$$
$$a_3 - a_2 = d \;\Rightarrow\; a_3 = a_2 + d = a_1 + d + d = a_1 + 2d$$
$$a_4 - a_3 = d \;\Rightarrow\; a_4 = a_3 + d = a_1 + 2d + d = a_1 + 3d$$
$$\vdots$$
$$a_n - a_{n-1} = d \;\Rightarrow\; a_n = a_{n-1} + d = a_1 + (n-1)d$$

لومړی حد	دویم حد	دریم حد	څلورم حد		n -ام حد
a	$a+d$	$a+2d$	$a+3d$	.....	$a+(n-1)d$
$\downarrow$	$\downarrow$	$\downarrow$	$\downarrow$		$\downarrow$
a_1	a_2	a_3	a_4		a_n

په پایله کې په لاس راځي چې د a , d , n او a_n ترمنځ لاندې اړیکه شتون لري:

$$a_n = a + (n-1)d$$

لومړی مثال: د دغه. . . , 12 , 5 , -2 حسابي ترادف 30-ام حد پیدا کړئ.

حل:

$$\left.\begin{array}{l} a_1 = -2 \\ d = 5-(-2) = 7 \\ n = 30 \\ a_{30} = ? \end{array}\right\} \quad \begin{array}{l} a_n = a + (n-1)d \\ a_{30} = -2 + (30-1)7 \\ a_{30} = -2 + 29 \cdot 7 \\ a_{30} = -2 + 203 \Rightarrow a_{30} = 201 \end{array}$$

دویم مثال: دلاندې حسابي ترادف د حدونو شمېر په لاس راوړئ.

35 , 40 , 45 , . . . ,2000

حل: پوهېږو چې:

$$\left.\begin{array}{l} a = 35 \\ d = 40-35 = 5 \\ a_n = 2000 \\ n = ? \end{array}\right\} \quad \begin{array}{l} a_n = a + (n-1)d \\ 2000 = 35 + 5n - 5 \\ 2000 = 30 + 5n \\ 2000 - 30 = 5n \\ 1970 = 5n \;\Rightarrow\; n = 394 \end{array}$$

(c) ketabton.com: The Digital Library

فعالیت

- که چیرې په یوه حسابي ترادف کې $d=4, a_1=-11$ وي، a_2 او a_3 حدونه پیدا کړئ.

د حسابي ترادف وسطي حد:

که د یوه حسابي ترادف درې پرله پسې حدونه د a_{n-1}, a_n, a_{n+1} ولرو، په داسې حال کې چې $n=2,3,4$ دی.

$$a_{n-1}+a_{n+1}=[a_1+(n-2)d]+[a_1+nd]$$
$$=[a_1+nd-2d]+[a_1+nd]=[a_1+nd-2d+a_1+nd]$$
$$a_{n-1}+a_{n+1}=[2a_1+2nd-2d]=2[a_1+(n-1)d]=2a_n$$
$$\Rightarrow\ 2a_n=a_{n-1}+a_{n+1}\quad\Rightarrow a_n=\frac{a_{n-1}+a_{n+1}}{2}$$

لومړی مثال: د 7 او 23 عددونو حسابي اوسط عبارت دی، له:

$$a_n=\frac{7+23}{2}=\frac{30}{2}=15$$

دویم مثال: د x عدد داسې وټاکئ چې د $\underbrace{2x+1}_{a_{n+1}}, \underbrace{2x-4}_{a_n}, \underbrace{3x+3}_{a_{n-1}}$ درې حده حسابي ترادف تشکیل کړي، ترادف یې ولیکئ.

$$a_n=\frac{a_{n-1}+a_{n+1}}{2}\quad\Rightarrow 2x-4=\frac{3x+3+2x+1}{2}=\frac{5x+4}{2}$$
$$4x-8=5x+4\quad\Rightarrow 4x-5x=4+8=12\quad\Rightarrow -x=12$$
$$x=-12$$

ترادف یې عبارت دی له: $3(-12)+3$, $2(-12)-4$, $2(-12)+1$

$$-24+1,\ -24-4,\ -36+3\ \Rightarrow -23,\ -28,\ -33,\ -38,\ -43,\ .....$$

یادونه

که د یوه حسابي ترادف $n-$ام او $m-$ام حدونه معلوم وي، یعنې:

$$a_n=a+(n-1)d\quad .....\ I$$
$$a_m=a+(m-1)d\quad .....\ II$$

(c) ketabton.com: The Digital Library

نو د I له اړیکې څخه د II اړیکه کموو، په پایله کې کولای شو ګډ توپیر داسې په لاس راوړو $d=\frac{a_n-a_m}{n-m}$ (ثبوت یې د زده‌کوونکو دنده ده) چې په یاد شوي فورمول کې d ګډ توپیر، a_n د ترادف $n-$ام حد، a_m د ترادف $m-$ام حد دی.

لومړی مثال: د یوه حسابي ترادف پنځم حد 27 او نهم حد یې 47 دی، ګډ توپیر او لومړی حد یې پیدا کړئ، په پای کې یې ترادف بشپړ کړئ.

$$\square,\ \square,\ \square,\ \square,\ 27,\ \square,\ \square,\ \square,\ 47$$

حل:

$$\left.\begin{array}{l} a_n=47 \\ n=9 \\ a_m=27 \\ m=5 \\ d=? \\ a=? \end{array}\right\} \begin{array}{l} d=\frac{a_n-a_m}{n-m}=\frac{47-27}{9-5}=\frac{20}{4} \\ d=5 \\ a_n=a+(n-1)d \quad \Rightarrow\ 47=a+(9-1)5=a+40 \\ \Rightarrow\ \ 47-40=a \quad \Rightarrow\ a=7 \end{array}$$

ترادف یې عبارت دی له: $7,12,17,22,27,32,37,42,47$

هارمونیکي ترادف: د $\{a_n\}$ یوه ترادف ته هغه وخت هارمونیکي ترادف وایي چې معکوس یې $b_n=\frac{1}{a_n}$ یو حسابي ترادف وي.

لومړی مثال: د $2,4,6,8,10,\ \ldots$ ترادف یو حسابي ترادف دی، ځکه چې $d=2$ دی، د دغه ترادف د حدونو معکوس یعنې $\frac{1}{2},\frac{1}{4},\frac{1}{6},\frac{1}{8},\frac{1}{10},\ldots$ یو هارمونیکي ترادف تشکیلوي.

دویم مثال: د طبیعي عددونو معکوس ترادف یو هارمونیکي ترادف دی.

$$1,\frac{1}{2},\frac{1}{3},\frac{1}{4},\ \ldots\ ,\frac{1}{n}$$

$$\{a_n\}=\frac{1}{n}$$

(c) ketabton.com: The Digital Library

دریم مثال : که چیرې په یوه هارمونیکې ترادف کې $a_1 = \frac{1}{4}$ او $d = -3$ وي، هارمونیکې ترادف یې په لاس راوړئ

حل:

$$\frac{1}{4}, (\frac{1}{4}-3), (\frac{1}{4}-3-3), (\frac{1}{4}-3-3-3), (\frac{1}{4}-3-3-3-3), \ldots$$

$$\frac{1}{4}, -\frac{11}{4}, -\frac{23}{4}, -\frac{35}{4}, -\frac{47}{4}, \ldots$$

آیا د طبیعي طاقو عددونو معکوس ترادف یو هارمونیکي ترادف دی، $n-$ ام حد یې ولیکئ.

هارمونیکي حسابي اوسط: که درې مسلسل عناصر a_{n-1} , a_n او a_{n+1} په داسې حال کې چې $n = 2, 3, 4 \ldots$ دی، له یوه حسابي ترادف څخه وټاکل شي، څرنګه چې $\frac{1}{a_{n-1}}, \frac{1}{a_n}$ او $\frac{1}{a_{n+1}}$ د یوه هارمونیک ترادف حدونه دي لرو، چې:

$$\frac{1}{a_n} = \frac{\frac{1}{a_{n+1}} + \frac{1}{a_{n-1}}}{2} = \frac{\frac{a_{n-1}+a_{n+1}}{(a_{n+1})(a_{n-1})}}{2} = \frac{a_{n-1}+a_{n+1}}{(a_{n+1})(a_{n-1})} \cdot \frac{1}{2} = \frac{a_{n+1}+a_{n-1}}{2a_{n+1} \cdot a_{n-1}}$$

$$a_n = \frac{2(a_{n-1})(a_{n+1})}{a_{n-1}+a_{n+1}}$$

په پایله کې پورتنی اړیکه چې هارمونیک حسابي اوسط ښیي، لیکلای شو:

$$\boxed{a_n = \frac{2(a_{n-1})(a_{n+1})}{a_{n-1}+a_{n+1}}}$$

مثال : د 2 او 8 عددونو هارمونیکې اوسط پیدا کړئ.

حل: له $a_n = \frac{2(a_{n-1})(a_{n+1})}{a_{n-1}+a_{n+1}}$ فارمول څخه په کار اخیستنې سره لرو چې:

$$a_n = \frac{2(2 \cdot 8)}{2+8} = \frac{2 \cdot 16}{10} = \frac{16}{5} = 3.2$$

(c) ketabton.com: The Digital Library

پوښتنې

1- د مخامخ ترادف35 -ام حد پیدا کړئ. $-2\ ,\ 5\ ,\ 12\ ,\ ...$

2- آیا $\frac{3}{4}\ ,\ 1,\frac{5}{4}$ یو حسابي ترادف تشکیلوي؟ د پوښتنې د سموالی په صورت کې یې مشترک توپیر پیدا کړئ.

3- د $2\sqrt{2}$ او $16\sqrt{2}$ تر منځ حسابي اوسط په لاس راوړئ.

4- که $a_1 = -\frac{1}{2}$, $a_{10} = \frac{84}{2}$ وي د d قیمت په لاس راوړئ.

5- له لاندې ترادفونو څخه کوم یو حسابي ترادف نه دی.

$a)\ 2\ ,\ \frac{9}{4}\ ,\ \frac{5}{2}\ ,\ \frac{11}{4},\ ...$

$b)\ 3\ ,\ 6\ ,\ 9\ ,\ 12,\ ...$

(c) ketabton.com: The Digital Library

هندسي ترادف

Geometric Sequences

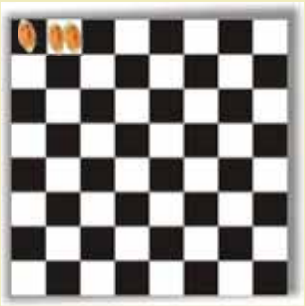

که د شطرنج د یوې تختې په لومړی خانه کې یوه دانه غنم او په دویمه خانه کې یې دوه دانې غنم په همدې ډول که په هره وروستی خانه کې په مخکنی خانې دوه برابره غنم کېښودل شي، نو د شطرنج د تختې په اخیره خانه کې(یوه د شطرنج تخته 64 خانې لري) به څو دانې غنم وي.

فعالیت

- د مخامخ ترادف عددونه په پام کې ونیسئ. $3\ ,\ 6\ ,\ 12\ ,\ 24\ ,\ 48, \ldots$
- د پورتني ترادف د عناصرو ترمنځ کومه اړیکه موجوده ده؟
- د پورتني ترادف د دوو پرله پسې حدونو ترمنځ نسبت پیدا او یو له بل سره یې پرتله کړئ.

له پورتني فعالیت څخه کولای شو لاندې پایله بیان کړو:

پایله

هغه ترادف چې د دوو پر له پسې حدونو ترمنځ نسبت یې یو ثابت عدد q وي، د هندسي ترادف په نامه یادېږي، یعنې:

$$\frac{a_{n+1}}{a_n} = q \Leftrightarrow a_{n+1} = a_n \cdot q \quad , \ n = 1, 2, 3, \ \ldots$$

$$a_{1+1} = a_1 \cdot q \quad \Rightarrow \ a_2 = a_1 q$$

$$a_{2+1} = a_2 \cdot q = a_1 q \cdot q = a_1 q^2$$

$$a_{3+1} = a_3 \cdot q = a_1 q^2 \cdot q = a_1 q^3$$

دلته q ګډ نسبت او a_1 د ترادف لومړی حد دی.

هندسي ترادف هغه وخت پېژندل کېږي چې لومړی حد او ګډ نسبت یې معلوم وي.

(c) ketabton.com: The Digital Library

لومړی مثال: د $6 , 12 , 24 , 48 , 96 , \ldots$ هندسي ترادف په پام کې ونیسئ ،ګډ نسبت یې په لاس راوړی.

حل: هر حد یې په مخکیني حد باندي وېشو:

$$96 \rightarrow 48 \rightarrow 24 \rightarrow 12 \rightarrow 6$$

$$q=\frac{48}{96}=\frac{1}{2} \qquad q=\frac{24}{48}=\frac{1}{2} \qquad q=\frac{12}{24}=\frac{1}{2} \qquad q=\frac{6}{12}=\frac{1}{2}$$

فعالیت

- په یوه هندسي ترادف کې $a_1=2$ او $q=3$ دی، a_2 , a_3 او a_4 حدونه پیدا کړئ.

یادونه

$q>1$ لپاره ترادف متزاید د ی.

$q<1$ لپاره ترادف متناقص دی.

$q=1$ لپاره ثابت ترادف په لاس راځي.

دویم مثال: د $2700 , 900 , 300 , 100 , \ldots$ هندسي ترادف په پام کې ونیسئ لومړی حد او ګډ نسبت یې په لاس راوړئ او وواياست چې پورتنی هندسي ترادف متزاید دی او که متناقص.

حل:

لومړی حد $= a = 2700$

ګډ نسبت $= q = \frac{900}{2700} = \frac{9}{27} = \frac{1}{3}$

په پورتني مثال کې $q=\frac{1}{3}<1$ دی، نو نوموړی ترادف متناقص دی.

(c) ketabton.com: The Digital Library

په هندسي ترادف کې د n – ام حد پیدا کول:

که په یوه هندسي ترادف کې a لومړی حد، q گډ نسبت او n د ترادف د حدونو شمېر وي،نو د n – ام حدد پیدا کولو لپاره له لاندې تحلیلي ثبوت څخه کار اخلو.

که چیرې هندسي ترادف د ..... , a_1, a_2, a_3, a_4 په پام کې ونیسو، نو په لاندې ډول کړنه کوو:

$$a_1 = a_1$$

$$q = \frac{a_2}{a_1} \Rightarrow a_2 = a_1 \cdot q$$

$$q = \frac{a_3}{a_2} \quad \Rightarrow \; a_3 = a_2 \cdot q = a_1 q \cdot q = a_1 q^2$$

$$q = \frac{a_4}{a_3} \quad \Rightarrow \; a_4 = a_3 \cdot q = a_1 q^2 \cdot q = a_1 q^3$$

$$\vdots$$

$$q = \frac{a_n}{a_{n-1}} \quad \Rightarrow \; a_n = a_{n-1} \cdot q = (a_1 q^{n-2}) \cdot q = a_1 q^{n-1}$$

اوس د ..... , a_1, a_2, a_3, a_4 په ترادف کې یې قیمتونه ږدو:

لومړی حد	دویم حد	دریم حد	څلورم حد		n -ام حد
a_1	a_2	a_3	a_3	, ... ,	a_n
$\downarrow$	$\downarrow$	$\downarrow$	$\downarrow$	, ... ,	$\downarrow$
a_1	$a_1 q$	$a_1 q^2$	$a_1 q^3$	, ... ,	$a_1 q^{n-1}$

یعنې په هندسي ترادف کې n – ام حد یا عمومي حد، د دغې اړیکې $a_n = a \cdot q^{n-1}$ په واسطه پیدا کېږي.

(c) ketabton.com: The Digital Library

لومړی مثال: د لاندې هندسي ترادف شپږم حد پیدا کړئ.

حل: $5\ ,\ -10, 20, -40, \ldots\ldots$

$$\left.\begin{array}{l} a=5 \\ q=\dfrac{-10}{5}=-2 \\ n=6 \\ a_6=? \end{array}\right\} \quad \begin{array}{l} a_n=aq^{n-1} \\ a_6=5(-2)^{6-1} \\ a_6=5(-2)^5 \Rightarrow a_6=5(-32) \\ a_6=-160 \end{array}$$

دویم مثال: د ..... , 2 , 4 , 8 هندسي ترادف دوولسم حد په لاس راوړئ.

حل:

$$\left.\begin{array}{l} n=12 \\ a=8 \\ q=\dfrac{1}{2} \end{array}\right\} \Rightarrow \left\{\begin{array}{l} a_n=aq^{n-1} \\ a_{12}=8(\dfrac{1}{2})^{12-1}=8(\dfrac{1}{2})^{11}=8\dfrac{1}{2^{11}} \\ a_{12}=\dfrac{8}{2^{11}}=\dfrac{2^3}{2^{11}}=2^{3-11}=2^{-8}=\dfrac{1}{2^8}=\dfrac{1}{256} \end{array}\right.$$

د هندسي ترادف وسطي حد:

که a, M, b د هندسي ترادف پر له پسې حدونه وي، د M, a او M, b ترمنځ اړیکه پیدا کړئ.

$$\left.\begin{array}{l} q=\dfrac{M}{a} \\ q=\dfrac{b}{M} \end{array}\right\} q=q \Rightarrow \frac{M}{a}=\frac{b}{M} \Rightarrow M^2=a\cdot b$$

$$M=\sqrt{a\cdot b}$$

له پاسني فورمول څخه ویلی شو که چېرې a او b دوه مثبت حقیقي عددونه وي، نو د M حقیقي مثبت عدد ته د a او b هندسي اوسط (Geometric mean) وایي.

(c) ketabton.com: The Digital Library

دریم مثال: د 3 او 12 عددونو هندسي وسط پیدا کړئ.

حل:

$$\left.\begin{array}{l} a=3 \\ b=12 \end{array}\right\} M=\sqrt{a\cdot b}=\sqrt{3\cdot 12}=\sqrt{36}=6$$

$$M=6$$

څلورم مثال: د $2, \boxed{?}, \boxed{?}, \boxed{?}, 32$ هندسي ترادف نا معلوم حدونه پیدا کړئ.

حل:

$$\left.\begin{array}{l} a_1=2 \\ n=5 \\ a_5=32 \\ q=? \end{array}\right\} \Rightarrow \begin{array}{l} a_5=a\cdot q^{n-1} \quad \Rightarrow 32=2q^{5-1} \Rightarrow 32=2q^4 \\ q^4=\dfrac{32}{2}=16 \quad \Rightarrow q^4=16 \quad \Rightarrow q^4=2^4 \Rightarrow \boxed{q=2} \end{array}$$

$$a_1=2$$

$$a_2=a_1\cdot q=2\cdot 2=4$$

$$a_3=a_2\cdot q=a_1q^2=2\cdot 2^2=8$$

$$a_4=a_3\cdot q=a_1\cdot q^3=2\cdot 2^3=16$$

نو هندسي ترادف یې عبارت دی له: a_1, a_2, a_3, a_4, a_5 یا $2,4,8,16,32$

فعالیت

- که په هندسي ترادف کې a_n, n – ام حد، n د ترادف د حدونو شمېر او q ګډ نسبت وي، د q لپاره عمومي فورمول پیدا کړئ.

لومړی مثال: x داسې وټاکئ چې له لاندې حدونو څخه یو هندسي ترادف جوړ شي.

$$x-1 \ , \ x+3 \ , \ x+1$$

$$M=\sqrt{a\cdot b} \ \Rightarrow \ (x+3)=\sqrt{(x-1)(x+1)} \ \Rightarrow \ (x+3)^2=(x-1)(x+1)$$

$$x^2+6x+9=x^2-1 \Rightarrow 6x+10=0 \ , \ x=-\frac{10}{6}=-\frac{5}{3}$$

$$x=-\frac{5}{3}$$

(c) ketabton.com: The Digital Library

پوښتنې

1- د هندسي ترادف 5 حدونه داسې ولیکئ چې لومړی حد یې 5 او اخیري حد یې $\frac{5}{16}$ وي.

2- کوم یو له لاندې ترادفونو څخه هندسي ترادف دی.

$a)\ \frac{2}{3}, -\frac{2}{3}, \frac{2}{3}, -\frac{2}{3}, \ldots$

$b)\ -4, -2, 0, 2, 4, \ldots$

3- د $5, \frac{5}{2}, \frac{5}{8}, \ldots$ هندسي ترادف دوولسم حد پیدا کړئ.

4- د $\sqrt{3}$, $\frac{\sqrt{3}}{4}$ هندسي وسط په لاس راوړي.

5- د $\frac{1}{3}, ?, ?, ?, 27$ حدونو تر منځ درې هندسي وسطونه په لاس راوړئ.

(c) ketabton.com: The Digital Library

د ترادفونو قسمي مجموعه

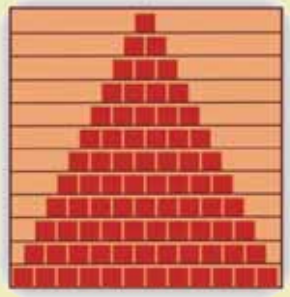

a - په لسم کتار کې د قوطیو شمېر څو دی؟

b - په الماری کې د ټولو قوطیو شمېر پیدا کړئ؟

فعالیت

- د ... ,2,4,6,8 ترادف په پام کې ونیسئ.
- د دویم او دریم حدونو د جمعې حاصل ولیکئ.
- د لس لومړیو حدونو د جمعې حاصل پیدا کړئ.
- د n – ام حد د جمعې حاصل ولیکئ.

له پورتني فعالیت څخه لاندې پایله بیانېږي:

څرنګه چې د لومړی n حدونو د جمعې حاصل مشکل دی چې ټول n حدونه یې ولیکو، نو ځکه یې دوه یا درې لومړی حدونه لیکو او وروسته له دریو ټکو n – ام حد لیکو.

څرنګه چې یو ترادف د بې نهایت حدونو لرونکی دی، که د زیاتو حدونو د جمعې حاصل، لکه: 100 , 1000 او داسې نورو حدونو په پام کې وي، نو د جمعې حاصل یې سرخوږي جوړوي.

په عمومي ډول د ترادف n لومړیو حدونو a_1 , a_2 , a_3 , ... , a_n د جمعې حاصل په لاندې ډول لیکو:

$$a_1 + a_2 + a_3 + \ldots + a_n = \sum_{i=1}^{n} a_i$$

د اسانتیا او لنډیز لپاره په محاسبو کې د $\sum$ له سمبول څخه کار اخلي.

د $\sum$ پورتنی او ښکتنی نښې دا راښیي چې i له 1 څخه تر n پورې ټول تام عددونه اخلي، i د انډکس په نامه یادېږي. د یوې مجموعې د انډکس لپاره هر حرف کارول کېږي، خو د i, n, k, j حروف ډېر معمول دي.

مثلاً: $\sum_{k=1}^{n} 2k = \sum_{i=1}^{n} 2i = \sum_{j=1}^{n} 2j = 2\cdot1 + 2\cdot2 + 2\cdot3 + \cdots + 2n$

(c) ketabton.com: The Digital Library

لومړی مثال: لاندې مجموع($\sum_{i=1}^{7}$) په غزیدلي شکل ولیکئ.

حل:

$$\sum_{i=1}^{7}\frac{1}{i}=\frac{1}{1}+\frac{1}{2}+\frac{1}{3}+\frac{1}{4}+\frac{1}{5}+\frac{1}{6}+\frac{1}{7}=\frac{1089}{420}$$

دویم مثال: لاندې د جمعې حاصل د مجموعې ($\sum$) په شکل ولیکئ.

$a)\ 1+3+5+7+\ \dots\ +(2n-1)$

$b)\ 1+4+9+\ \dots\ +n^2$

د a جزء حل:

$$1+3+5+7+\dots+(2n-1)=\sum_{i=1}^{n}(2i-1)$$

د b جزء حل:

$$1+4+9+\ \dots\ +n^2=\sum_{i=1}^{n}i^2$$

دریم مثال: لاندې مجموعه په پرمختللي(غزیدلي) شکل ولیکئ.

$$\sum_{i=4}^{n}i(i+2)=?$$

حل:

$$\sum_{i=4}^{n}i(i+2)=4(4+2)+5(5+2)+6(6+2)+7(7+2)+\dots+n(n+2)$$

$$=4\cdot 6+5\cdot 7+6\cdot 8+\dots+n(n+2)$$

$$=24+35+48+63+\dots+n(n+2)$$

څلورم مثال: د دغې مجموعې $\sum_{n=7}^{10}\frac{n+1}{n-1}$ حاصل په لاس راوړئ.

حل:

$$\sum_{n=7}^{10}\frac{n+1}{n-1}=\frac{7+1}{7-1}+\frac{8+1}{8-1}+\frac{9+1}{9-1}+\frac{10+1}{10-1}=\frac{8}{6}+\frac{9}{7}+\frac{10}{8}+\frac{11}{9}$$

$$=\frac{4032+3888+3780+3696}{3024}=\frac{15396}{3024}=\frac{5132}{108}$$

(c) ketabton.com: The Digital Library

تر اوسه مو یوازې د یوه ترادف د n حدونو د جمعې حاصل وخېړل، که وغواړو د یوه ترادف $\{a_n\}_{n\in IN}$ د ټولو حدونو د جمعې حاصل پیدا کړو، په دې صورت کې لیکو:

$$a_1+a_2+a_3+\ldots+a_n+\ldots=\sum_{i=1}^{\infty}a_i$$

په دې حالت کې i ټول طبیعي عددونه اخېستلای شئ.

د $\sum_{i=1}^{\infty}a_i$ سلسله د بې نهایت سلسلې(Series) په نامه یادېږي.

د $a_1+a_2+a_3+\ldots$ عددونه د سلسلې حدونه او a_n د سلسلې $n-$ام حد یا دسلسلې عمومي حد بلل کېږي.

څرنګه چې موږ نشو کولای، د عددونو بې نهایت شمېر جمع کړو، خوپه ریاضي کې د ځینو قاعدو په کارولوسره کولای شو، یوې سلسلې ته دیوې مجموعي نسبت ورکړو، خو دلته غواړو د یوې سلسلې د n حدونو مجموعه پیدا کړو.

د یوې سلسلې د n لومړیو عناصرو مجموعه $\sum_{i=1}^{\infty}a_k=a_1+a_2+a_3+\ldots+a_n+\ldots$ د نوموړي سلسلې د n حدونو د قسمي مجموعې په نامه یادېږي، که هغه په S_n وښیو، نو لرو: .

$$S_1=a_1$$
$$S_2=a_1+a_2$$
$$S_3=a_1+a_2+a_3$$
$$\vdots$$
$$S_n=a_1+a_2+a_3+\ldots+a_n=\sum_{i=1}^{\infty}a_k$$

مثال: د $1+2+3+\ldots+n+\ldots$ سلسلې S_6 او S_8 حساب کړئ.

حل:

$$S_6=1+2+3+4+5+6=21$$
$$S_8=1+2+3+4+5+6+7+8=36$$

(c) ketabton.com: The Digital Library

که $\sum_{k=1}^{\infty} a_k$ او $\sum_{k=1}^{\infty} b_k$ دوې سلسلې او c یو ثابت عدد وي لاندې، خاصیتونه د قسمي مجموعو لپاره سم دی:

$$\sum_{k=1}^{n} c = c + c + \ \dots \ + c = nc$$

$$\sum_{k=1}^{n} ca_k = c\sum_{k=1}^{n} a_k$$

$$\sum_{k=1}^{n} (a_k + b_k) = \sum_{k=1}^{n} a_k + \sum_{k=1}^{n} b_k$$

پوښتنې

1. لاندې مجموعې حساب کړئ.

$a)\ \sum_{i=1}^{6} \sqrt{i}$ $\qquad b)\ 3\sum_{i=1}^{6} \frac{1}{i+1}$ $\qquad c)\ \sum_{k=1}^{3} (4k^2 - 3k)$

2. لاندې مجموعې د $\sum$ په شکل کې ولیکئ.

$a)\ \frac{1}{2} + \frac{1}{3} + \frac{3}{4} + \dots + \frac{19}{20}$

$b)\ 1 + 4 + 9 + \dots + n^2$

$c)\ 1 + 3 + 5 + 7 + \dots + (2n - 1)$

3. لاندې قسمي مجموعې په لاس راوړئ.

$a)\ \sum_{i=4}^{n} i(i+2)$ $\qquad b)\ \sum_{i=1}^{n} (3i - 2)$ $\qquad c)\ \sum_{i=1}^{n} (2 + 5i)$

(c) ketabton.com: The Digital Library

د حسابي ترادف د n لومړيو حدونو قسمي مجموعه

که $a_1 , a_2 , a_3 ,... ,a_n$ يو حسابي ترادف وي، نو $a_1 + a_2 + a_3 +...+ a_n$ د يوې حسابي سلسلې قسمي مجموعه کيدلای شي؟

$$\left.\begin{array}{l} a_1 = \\ d = \\ a_n = \end{array}\right\} ?$$

$$1+2+3+4+ ... +n=$$

$$\frac{n}{2}\cdot[2a+(n-1)\cdot d]$$

که چيرې ديوه حسابي ترادف د حدونو ترمنځ د جمعې نښه وي، هغې ته حسابي سلسله ويل کېږي. يا په بل عبارت د يوه حسابي ترادف د جمعې حاصل ته حسابي سلسله وايي.

په يوه حسابي ترادف کې چې لومړی حد يې a گډ فرق يې d او اخيري حد يې a_n وي، د حدونود جمعي لپاره عمومي فورمول داسې په لاس راوړو:

$$S = a + (a + d) + (a + 2d) + (a + 3d) + ... + (a_n - 2d) + (a_n - d) + a_n \quad ... \ \mathrm{I}$$

$$S = a_n + (a_n - d) + (a_n - 2d) + (a_n - 3d) + ... + (a + 2d) + (a + d) + a \quad ... \ \mathrm{II}$$

د I او II اړيکې خوا په خوا جمع کوو:

$$2S=\underbrace{(a+a_n)+(a+a_n)+(a+a_n)+(a+a_n)+...+(a+a_n)+a+a_n}_{n(a+a_n)\ \text{خلې}\ n}$$

$$2S=n(a+a_n) \ \Rightarrow S=\frac{n}{2}(a+a_n)...\mathrm{I}$$

د I فورمول د حسابي سلسلې جمع راښيي چې لومړی حد، اخيري حد اود جملاتو شمېر يې معلوم وي.

(c) ketabton.com: The Digital Library

لـومړی مثـال: د حسابي سلسلې د جمعې حاصل په لاس راوړئ، داسې چې $a_n = 25, a = 4$ او د حدونو شمېر يې 8 وي.

حل:

$$a = 4$$

$$a_n = 25 \qquad S = \frac{n}{2}(a + a_n)$$

$$n = 8 \qquad S = \frac{8}{2}(4 + 25) \Rightarrow S = 4(29) = 116$$

که چيرې په يوه حسابي سلسله کې لومړی حد، د حدونو شمېر او گډ توپير ورکړل شوی وي، د جمعې حاصل يې له لاندې اړيکې څخه په لاس راځي:

$$S = \frac{n}{2}(a + a_n)$$

$$a_n = a + (n-1)d$$

$$S = \frac{n}{2}\left[a + a + (n-1)d\right] \Rightarrow S = \frac{n}{2}\left[2a + (n-1)d\right] \text{ ..... III}$$

دويم مثال: د لاندې سلسلې د 201 حدونو د جمعې حاصل په لاس راوړئ:

$$7 + 11 + 15 + \ldots$$

حل:

$$\left.\begin{array}{l} a = 7 \\ d = 4 \\ n = 201 \\ S_{201} = ? \end{array}\right\} \begin{array}{l} S = \frac{n}{2}\left[2a + (n-1)d\right] \\ S_{201} = \frac{201}{2}\left[2 \cdot 7 + (201-1)4\right] \\ S_{201} = \frac{201}{2}(14 + 200 \cdot 4) \quad \Rightarrow S_{201} = \frac{201}{2}(14 + 800) = \frac{201}{2} \cdot 814 \\ S_{201} = 81807 \end{array}$$

(c) ketabton.com: The Digital Library

فعالیت

- د طبیعي عددونو سلسله په پام کې ونیسئ لومړی حد، گډ توپیر او n – ام حد یې ولیکئ وروسته د مسلسلو طبیعي عددونو د جمعې دحاصل عمومي فورمول په لاس راوړئ.

په یاد ولرئ: د طبیعي جفت پر له پسې عددونو د جمعې حاصل هم یوه حسابي سلسله ده چې فورمول یې په لاندې ډول په لاس راوړو: $2+4+6+8 \ldots$

$$\left.\begin{array}{l} a=2 \\ d=2 \\ n=n \\ S_n=? \end{array}\right\} \begin{array}{l} S_n=\frac{n}{2}[2a+(n-1)d] \\ S_n=\frac{n}{2}[2\cdot 2+(n-1)2] \\ S_n=\frac{n}{2}[4+2n-2]=\frac{n}{2}(2+2n) \quad \Rightarrow S_n=n(n+1) \end{array}$$

درییم مثال: د جفتو پر له پسې عددونو د سلسلې $(2+4+6+8+\ldots)$ د 200 حدونو د جمعې حاصل په لاس راوړئ:

حل:

$$\left.\begin{array}{l} n=200 \\ S_{200}=? \end{array}\right\} \begin{array}{l} S_n=n(n+1) \\ S_{200}=200(200+1) \quad \Rightarrow S_{200}=200(201) \\ S_{200}=40200 \end{array}$$

فعالیت

- د طبیعي طاقو پرله پسې عددونو د حسابي سلسلې د جمعې حاصل فورمول پیدا کړئ.

او د طبیعي پرله پسې عددونو د جمعې حاصل د $S=\frac{n}{2}(n+1)$ فورمول په واسطه محاسبه کېږي(د پورته فورمولونو ثبوت د زده‌کوونکو دنده ده).

(c) ketabton.com: The Digital Library

پوښتنې

1. د لاندې حسابي ترادفونو لسم او $n-$ ام حدونه پیدا او همدرانګه د نومورو ترادفونو د لس حدونو د جمعې حاصل په لاس راوړئ.

$i)\ \ 2,0,-2,-4,\ \ldots$

$ii)\ 1,5,9,13,\ \ldots$

$iii)\ -2,-1,0,1,2,\ \ldots$

2. که یو ترادف د $2,5,8,11,\ \ldots$ په ډول راکړل شوی وي. د لاندې مجموعو قیمتونه حساب کړئ.

$a)\ \ S_8$ $\qquad\qquad$ $b)\ \ S_{10}$

(c) ketabton.com: The Digital Library

د یوه هندسي ترادف د n حدونو د جمعې حاصل

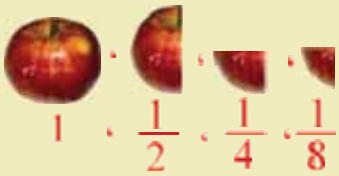

که چیرې یوه مېوه نیمه او نیمه بیا نیمه او همداسې ادامه ورکړو یو هندسي ترادف په لاس راځي، له لومړی برخې نیولي، څو برخې سره جمع کړو چې د جمعې حاصل مساوي په 2 مېوه شي.

فعالیت

- یو هندسي ترادف چې لومړی جمله یې a_1 او د دوو پرله پسې جملو ترمنځ نسبت یې مساوي په q راکړل شوی وي، لاندې فعالیت سرته ورسوئ.
- د ترادف دویمه جمله څو ده؟
- که چیرې دو یمه جمله په q کې ضرب شي، دضرب حاصل یې له دریمې جملې سره پرتله کړئ.
- د ترادف د n جملو د جمعې حاصل د فورمول پیدا کولو لپاره څه وړاندیز لري؟

پایله:

په یوه هندسي ترادف کې هر راتلونکی حد د مخکیني حد له ضرب څخه په q کې، په لاس راځي. دا خبره د ټولو حدونو لپاره یوه باوري خبره ده، په دې ډول د یوه هندسي ترادف $\{a_n\}$ د n جملو د جمعې د حاصل $(S_n = a_1 + a_2 + ... + a_n)$ قیمت عبارت دی، له: $q \neq 1$, $S_n = \dfrac{a_1(1-q^n)}{1-q}$

د پورتنی اړیکې ثبوت کولای شو په اسانی سره په لاس راوړو:

$$S_n = a_1 + a_1q + a_1q^2 + \ ... \ + a_1q^{n-1} \quad ..... \ I$$

$$S_n \cdot q = a_1q + a_1q^2 + a_1q^3 + \ ... \ + a_1q^{n-1} + a_1q^n \quad ..... \ II$$

له I اړیکې څخه د II اړیکه کموو:

$$S_n - S_n \cdot q = a_1 - a_1q^n = a_1(1-q^n)$$

$$S_n(1-q) = a_1(1-q^n)$$

$$S_n = \frac{a_1(1-q^n)}{(1-q)} \quad , \quad q \neq 1$$

پاسنی اړیکه هغه اړیکه ده، چې د هندسي ترادف د n جملو د جمعې حاصل په لاس راکوي.

(c) ketabton.com: The Digital Library

لومړی مثال: په یوه هندسي ترادف کې لومړی حد $a_1 = 2$ او ثابت نسبت $q = \frac{1}{2}$ دی.
د پاسني ترادف 5 لومړی متوالي حدونه او د لسو جملو د جمعې حاصل پیدا کړئ.

حل: پوهېږو چې $a_n = a_1 \cdot q^{n-1}$ ده، نو:

$$\left.\begin{array}{l} a_1 = 2 \\ q = \frac{1}{2} \\ S = ? \end{array}\right\} \quad \begin{array}{l} a_1 = 2(\frac{1}{2})^0 = 2 \\ a_2 = 2(\frac{1}{2}) = 1 \\ a_3 = 2(\frac{1}{2})^{3-1} = 2 \cdot \frac{1}{4} = \frac{1}{2} \end{array} \qquad \begin{array}{l} a_4 = 2(\frac{1}{2})^{4-1} \\ a_4 = 2(\frac{1}{8}) = \frac{1}{4} \\ a_5 = 2(\frac{1}{2})^4 = 2 \cdot \frac{1}{16} = \frac{1}{8} \end{array}$$

$$S_n = a_1 \frac{(1-q^n)}{1-q} \Rightarrow S_{10} = 2 \cdot \frac{1-(\frac{1}{2})^{10}}{1-\frac{1}{2}} \Rightarrow S_{10} = 2\frac{1-\frac{1}{1024}}{\frac{2-1}{2}} = 2\frac{\frac{1024-1}{1024}}{\frac{1}{2}}$$

$$S_{10} = 2\frac{\frac{1023}{1024}}{\frac{1}{2}} = \frac{1023}{1024} \cdot \frac{4}{1} = \frac{4092}{1024} = 3.99609375$$

دویم مثال: د لاندې هندسي ترادف د څو جملو مجموعه 80 کېږي؟

$2, 6, 18, \ldots$

حل:

$$\left.\begin{array}{l} a = 2 \\ q = \frac{6}{2} = 3 \\ n = ? \\ S = 80 \end{array}\right\} \quad \begin{array}{l} S = \frac{a(q^n - 1)}{q-1} \\ 80 = \frac{2[(3)^n - 1]}{3-1} \\ 80 = (3)^n - 1 \;\Rightarrow\; 80 + 1 = (3)^n \\ 81 = 3^n \;\Rightarrow\; (3)^4 = 3^n \\ \Rightarrow n = 4 \end{array}$$

یعنې د پاسني هندسي ترادف د 4 جملو مجموعه 80 کېږي.

پوښتنې

1. په ... ,$2, \frac{2}{3}, \frac{2}{9}$ هندسي ترادف کې د 10 جملو د جمعې حاصل په لاس راوړئ.
2. د 384, ... ,$3, 6, 12$ هندسي ترادف د حدونو شمېر او مجموعه پیدا کړئ.
3. په ... ,$4, 12, 36$ ترادف کې د څو جملو د جمعې حاصل 484 کېږي، د n – ام حد قیمت پیدا کړئ.

(c) ketabton.com: The Digital Library

لایتناهي هندسي سلسلې

که د ترادف جملو ته په غور پاملرنه وکړو، په اسانی لیدل کېږي چې ترادف، جمله په جمله کوچنی کېږي.

أیا هر هندسي ترادف یوه عدد ته نږدې کېږي؟

$$S_\infty = \frac{a}{1-q}\ ,\ |q|<1$$

که چیرې په یوه هندسي سلسله کې $|q| \geq 1$ او د حدونو شمېر یې معلوم نه وي، هغه د متباعدې سلسلې(Divergent series) په نامه یادېږي.

او که چیرې $|q| < 1$ وي، هغه د متقاربې سلسلې(Convergent series) په نامه یادېږي. د متقاربو او متباعدو سلسلو د جمعې حاصل د پیدا کولو فورمول:

$$S = a\frac{1-q^n}{1-q} = a\frac{-(q^n-1)}{-(q-1)} = a(\frac{q^n-1}{q-1})$$

که سلسله متباعد $|q| \geq 1$ او د حدونو شمېر بې نهایت وي، یعنې $n \to \infty$ نو پوهېږو چې:

$$S_\infty = \frac{aq^\infty - a}{q-1} = \frac{aq^\infty - a}{q-1} = \frac{\infty - a}{q-1} = \infty \Rightarrow S_\infty = \infty$$

که سلسله متقارب ($|q|<1$) او د جملو شمېر بې نهایت وي، نو $q^n \to 0$ کوي.

$$S = a\cdot\frac{1-q^n}{1-q} \Rightarrow S_\infty = \frac{a-aq^n}{1-q} = \frac{a-a\cdot 0}{1-q} = \frac{a}{1-q}$$

یعنې که سلسله متقارب($|q|<1$) او د جملو شمېر یې بې نهایت وي، د نوموړی سلسلې د جمعې حاصل عبارت دی له: $S_\infty = \frac{a}{1-q}$

(c) ketabton.com: The Digital Library

لومړی مثال: د $1+\frac{1}{2}+\frac{1}{4}+\frac{1}{8}+\frac{1}{16}+\ldots$ سلسلې د جمعې حاصل محاسبه کړئ.

حل: په دې سلسله کې $a=1$, $q=\frac{1}{2}$ دی، څرنګه چې $|q|=\left|\frac{1}{2}\right|=\frac{1}{2}<1$ دی، نو سلسله متقارب ده:

$$1+\frac{1}{2}+\frac{1}{4}+\frac{1}{8}+\frac{1}{16}+\ldots=\frac{a}{1-q}=\frac{1}{1-\frac{1}{2}}=\frac{1}{\frac{1}{2}}=\frac{1}{1}\cdot\frac{1}{2}=2$$

دویم مثال: که په یوه هندسي سلسله کې $a_1=27$ او $q=\frac{1}{3}$ وي، د سلسلې دحدونو مجموعه په لاس راوړئ.

حل: پوهېږو چې $|q|=\left|\frac{1}{3}\right|=\frac{1}{3}<1$ دی، نو سلسله متقارب ده:

$$a_1+a_2+a_3+\ \ldots\ =\frac{a}{1-q}$$

$$27+9+3+1+\frac{1}{3}+\frac{1}{9}+\frac{1}{27}+\ldots=\frac{27}{1-\frac{1}{3}}=\frac{27}{\frac{3-1}{3}}=\frac{27}{\frac{2}{3}}$$

$$27\cdot\frac{3}{2}=\frac{81}{2}=40.5$$

دریم مثال: $0.6\overline{23}$ پیریودیک(متوالي) اعشاري کسر په عام کسر واړوئ.

حل: دا عدد کولای شو په لاندې ډول په هندسي ترادف واړوو.

$$0.6\overline{23}=0.6232323\ldots=0.6+0.023+0.00023+0.0000023+\ \ldots$$

$$=\frac{6}{10}+\frac{23}{1000}+\frac{23}{100000}+\frac{23}{10000000}+\ \ldots$$

$$=\frac{6}{10}+\frac{23}{1000}[1+\frac{1}{100}+(\frac{1}{10000})+\ \ldots\ ]$$

(c) ketabton.com: The Digital Library

په پاسنی سلسله کې $a=1$ او $|q|=\left|\frac{1}{100}\right|=\frac{1}{100}<1$ دی، نو سلسله متقاربه ده.

$$=\frac{6}{10}+\frac{23}{1000}[1+\frac{1}{100}+(\frac{1}{100})^2+...]$$

$$=\frac{6}{10}+\frac{23}{1000}\cdot\frac{1}{1-\frac{1}{100}}=\frac{6}{10}+\frac{23}{1000}\cdot\frac{1}{\frac{99}{100}}$$

$$=\frac{6}{10}+\frac{23}{1000}\cdot\frac{100}{99}\Rightarrow 0.6\overline{23}=\frac{6}{10}+\frac{23}{990}=\frac{594+23}{990}=\frac{617}{990}\Rightarrow 0.6\overline{23}=\frac{617}{990}$$

څلورم مثال: د $0.\overline{3}$ متوالي اعشاري کسر د هندسي سلسلې په کارولو سره په عام کسر واړوئ.

حل: پوهېږو چې:

$$0.\overline{3}=0.3333\ ...\ =0.3+0.03+0.003+0.0003+\ ...$$

$$=\frac{3}{10}+\frac{3}{100}+\frac{3}{1000}+\frac{3}{10000}+\ ...$$

$$=\frac{3}{10}[1+\frac{1}{10}+\frac{1}{100}+\frac{1}{1000}+\ ...\ ]$$

لیدل کېږي چې په پاسنی سلسله کې $a=1$ او $|q|=\left|\frac{1}{10}\right|=\frac{1}{10}<1$ دی، نو سلسله متقاربه ده.

$$0.\overline{3}=\frac{3}{10}\cdot\frac{a}{1-q}=\frac{3}{10}\cdot\frac{1}{1-\frac{1}{10}}$$

$$=\frac{3}{10}\cdot\frac{1}{\frac{10-1}{10}}=\frac{3}{10}\cdot\frac{1}{\frac{9}{10}}=\frac{3}{10}\cdot\frac{10}{9}=\frac{3}{9}=\frac{1}{3}\quad\Rightarrow\ 0.\overline{3}=\frac{1}{3}$$

(c) ketabton.com: The Digital Library

پوښتنې

1. لاندې هندسي مجموعې په لاس راوړئ.

$i)\ 1+\frac{1}{3}+\frac{1}{3^2}+\frac{1}{3^3}+\ldots$, $ii)\ 5+1+\frac{1}{5}+\frac{1}{5^2}+\ldots$

2. لاندې اعشاري پیریودیک(متوالي) کسرونه په عام کسر واړوئ.

$a)\ 0.2\overline{4}$ $b)\ 0.\overline{5}$

(c) ketabton.com: The Digital Library

د څلورم څپرکي مهم ټکي

د ترادف تعریف: $a_1, a_2, a_3, \ldots, a_n$ د عددونو د ترادف په نامه یادېږي.

پاسنی هر یوه عدد ته د ترادف حد یا جمله وایي، a_1 د ترادف لومړی حد او a_n د ترادف $n-$ام حد دی یا په بل عبارت، ترادف له هغې تابع څخه عبارت دی چې د تعریف ناحیه یې طبیعي عددونه او د قیمتونو ناحیه یې حقیقي عددونه تشکیلوي.

حسابي ترادف: که په یوه ترادف کې د دوو پرله پسې حدونو ترمنځ ګډ توپیر یو ثابت عدد وي، نو نومړی ترادف د حسابي ترادف په نامه یادېږي.

د حسابي ترادف وسطي حد: که درې پرله پسې حدونه a_{n-1}, a_n, a_{n+1} ولرو، نو: $a_n = \frac{a_{n-1} + a_{n+1}}{2}$

په حسابي ترادف کې د $n-$ام حد فورمول $a_n = a + (n-1)d$

هندسي ترادف: هغه ترادف چې د هغه د هر حد او مخکیني حد تر منځ نسبت یو ثابت عدد q وي، د هندسي ترادف په نامه یادېږي، په هندسي ترادف کې د $n-$ام حد فورمول: $a_n = aq^{n-1}$

د هندسي ترادف وسطي حد: که درې پرله پسې حدونه a_{n-1} , a_n , a_{n+1} په داسې حال کې چې $n = 2, 3, 4, \ldots$ هندسي ترادف حدونه وي، نو د ترادف وسطي حد عبارت له: $a_n = \sqrt{(a_{n+1})(a_{n-1})}$

د ترادفونو قسمي مجموعه: $a_1 + a_2 + a_3 + \ldots + a_n = \sum_{1=1}^{n} a_i$ د بې نهایت سلسلې(Series) په نامه یادېږي.

او د $a_1 + a_2 + a_3 + \ldots + = \sum_{k=1}^{n} a_k$ د نومړی $n-$ام سلسلې د جمعې قسمي حاصل دی.

د حسابي ترادف د n لومړیو حدونو قسمي حاصل جمع: $S = \frac{n}{2}[2a + (n-1)d]$

د هندسي ترادف د n لومړیو جملو قسمي حاصل جمع: $S_n = \frac{a_1(1-q^n)}{1-q}$

(c) ketabton.com: The Digital Library

بې نهايت هندسي سلسلې: په يوه هندسي سلسله کې که $|q| < 1$ وي، سلسله متقارب او د n جملو د جمعې حاصل يې د $\frac{a}{1-q}$ عدد ته نږدې کېږي او قيمت يې د دغه فورمول $\sum_{k=1}^{\infty} aq^{k-1} = \frac{a}{1-q}$ په واسطه محاسبه او لاسته راځي.

هغه هندسي سلسله چې په هغې کې $|q| \geq 1$ او د حدونو شمېر يې هم بې نهايت وي، سلسله متباعد او د n لومړيو جملو مجموعه يې هم بې نهايت ده، يعنې $S_n = \infty$

(c) ketabton.com: The Digital Library

د څپرکي پوښتنې

لاندې پوښتنې ولولئ، د هرې پوښتنې لپاره څلور ځوابونه ورکړل شوي دي، سم ځواب يې پيدا او له هغه څخه کړی تاو کړئ.

1. د ... ,$2,\frac{3}{2},\frac{4}{3},\frac{5}{4}$ ترادف n – ام حد کوم دی؟

$a)\ \frac{\sqrt{n}-1}{n}$ $b)\ \frac{\sqrt{n}+3}{n+2}$ $c)\ \frac{n}{n-1}$ $d)\ \frac{n+1}{n}$

2. که $a_n=\frac{3n-1}{2n-1}$ د ترادف n – ام حد وي، د دغه ترادف څووم حد $\frac{11}{7}$ دی؟

$a)\ 3$ $b)\ 4$ $c)\ 5$ $d)\ 6$

3. د ... ,$-9,-5,-1,3,$ حسابي ترادف دوولسم حد عبارت دی، له:

$a)\ 35$ $b)\ 38$ $c)\ -35$ $d)\ -38$

4. د ... ,$0.1,0.4,0.7,1,1.3,$ حسابي ترادف ګډ توپير عبارت دی، له:

$a)\ 0.3$ $b)\ 0.1$ $c)\ \frac{2}{3}$ $d)\ -\frac{2}{3}$

5. د ... ,$96,48,24,12,6,$ هندسي ترادف ګډ نسبت عبارت له:

$a)\ -\frac{1}{2}$ $b)\ \frac{1}{2}$ $c)\ \frac{2}{3}$ $d)\ -\frac{2}{3}$

6. د ... ,$5,\frac{5}{2},\frac{5}{4},\frac{5}{8},\frac{5}{16},$ هندسي ترادف لسم حد عبارت دی، له:

$a)\ \frac{3}{512}$ $b)\ \frac{5}{510}$ $c)\ -\frac{5}{512}$ $d)\ \frac{5}{512}$

7. د يوه هندسي ترادف د n جملو د جمعې حاصل فورمول عبارت دی، له:

$a)\ S_n=a\frac{1+q^n}{1-q}$ $b)\ S=a\frac{q^n-1}{q-1}$

$c)\ S=a\frac{1+q^n}{1+q}$ $d)$ هيڅ يو

8. په بې نهايت هندسي متقاربو سلسلو کې ګډ نسبت عبارت دی، له:

$a)\ q=0$ $b)\ |q|>1$ $c)\ |q|<1$ $d)$ هيڅ يو

(c) ketabton.com: The Digital Library

لاندې پوښتنې حل کړئ:

1. څو دوه رقمي طبيعي عددونه لرو چې د څلورو مضرب وي؟

2. د 21 او 31 ترمنځ په بېل بېل ډول درې حسابي وسطونه وليکئ. $21, \square, \square, \square, 31$

3. که ديوه حسابي ترادف د لومړی او وروستی جملې مجموعه($a_1 + a_n = 24$) او د n لومړيو جملو مجموعه يې 3720 وي، د نومړي ترادف د حدونو شمېر وټاکئ؟

4. د لاندې ترادف د 100 جملو د جمعې حاصل په لاس راوړئ.

$$3,5,7,9,11, \ldots$$

5. که د يوه هندسي ترادف دويمه جمله 6 او اوومه جمله يې 192 وي ،ګډ نسبت يې وټاکئ.

6. د يوه هندسي ترادف د 8 لومړيو جملو د جمعې قسمي حاصل 17 برابره ،د هغه د څلورو لومړيو جملو دی، د نومړي ترادف ګډ نسبت حساب کړئ.

7. د لاندې سلسلې د جمعې قسمي حاصل په لاس راوړئ.

$$0.1+0.01+0.001+0.0001+\ldots$$

8. د يوه ناپايه هندسي ترادف لومړی حد 9 او پنځم حد يې $\frac{1}{9}$ دی، د نومړي ترادف د حدونو د جمعې حاصل پيدا کړئ.

9. د 3 او 96 عددونو تر منځ 4 هندسي وسطونه په بېل بېل ډول وليکئ.

$$3, \square, \square, \square, \square, 96$$

10. د $2+\frac{2}{3}+\frac{2}{9}+\ldots$ هندسي سلسلې د اته لومړيو حدونو د جمعې حاصل په لاس راوړئ.

11. که $a=4$ او $d=3$ وي، هارمونيکي ترادف د $n=12$ لپاره په لاس راوړئ.

12. لاندې پيريوديک(متوالي) کسرونه په عامو کسرونو واړوئ.

$a)\ 2.\overline{8}$ $\qquad$ $b)\ 3.\overline{57}$

(c) ketabton.com: The Digital Library

پنجم ثپرکی

لوگاریتم

(c) ketabton.com: The Digital Library

(c) ketabton.com: The Digital Library

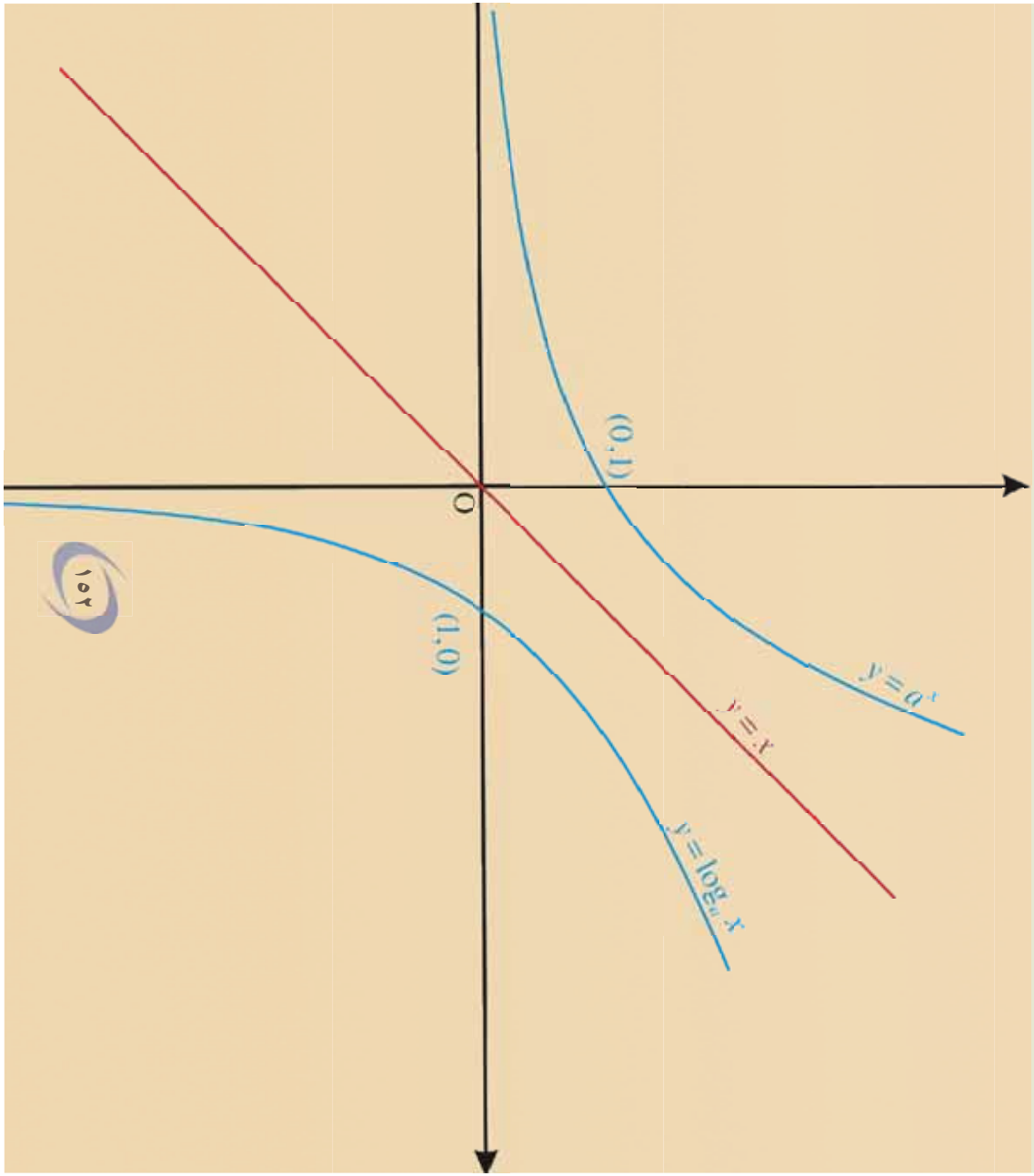

اکسپوننشیل تابع ګانې

Exponential function

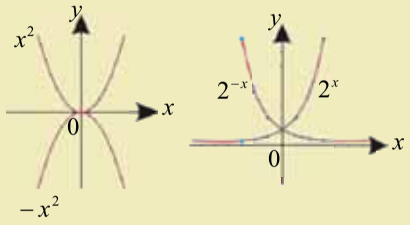

پوهیږئ چې د $f(x)=x^2$ او $f(x)=-x^2$ تابع ګانو ګرافونه نظرد y محور ته یوله بل سره متناظر دي. آیا تراوسه مو د $f(x)=2^x$ او $f(x)=2^{-x}$ تابع ګانو د ګرافونو په هکله فکر کړی دی؟

تعریف

که چیرې a یو مثبت عدد او $a \neq 1$ وي، نو د $f(x)=a^x$ تابع ته د a په قاعده اکسپوننشیل تابع وایي.

$$a \in IR^+ \setminus \{1\} \quad , \quad x \in IR \quad , \quad f: IR \to IR^+$$
$$f(x)=a^x$$

$f(x)=2^x$ او $f(x)=2^{-x}$ اکسپوننشیل تابع ګانې د 2 په قاعده دي.

فعالیت

- د $x \in Z$ مختلفو قیمتونو لپاره د $f(x)=2^x$ تابع ګراف رسم کړئ.
- د $f(x)=2^x$ تابع ګراف د y محور په کوم ټکي کې قطع کوي؟
- آیا د $f(x)=2^x$ تابع متزایده، متناقصه او که ثابته ده؟ ولې؟

د $f(x)=2^x$ او $f(x)=2^{-x}$ تابع ګانوګرافونه دوضعیه کمیاتوپه سیستم کې رسم او یوله بله سره یې پرتله کړئ.

- پورتنی فعالیت د $f(x)=(\frac{1}{2})^x$ تابع لپاره سرته ورسوئ.

له پورتني فعالیت څخه لاندی پایله په لاس راځي.

د $f(x)=2^x$ تابع قیمت د $x \in Z$ ټولو قیمتونو لپاره همیشه مثبت ده

د $y=2^x$ او $y=2^{-x}$ تابع ګانو ګرافونه نظر y محور ته متناظر دي، یعنې د $y=2^x$ تابع ګراف هر ټکی د $y=2^{-x}$ تابع ګراف له هر ټکي سره یوپه یو متناظر دی.

(c) ketabton.com: The Digital Library

که چیرې په اکسپوننشیل تابع کې $a>1$ وي متزاید، که $a<1$ وي متناقص او که $a=1$ وي ثابته تابع ده.

د $y=2^{-x}$ تابع متزاید ده، ځکه چې $a=2>1$ دی.

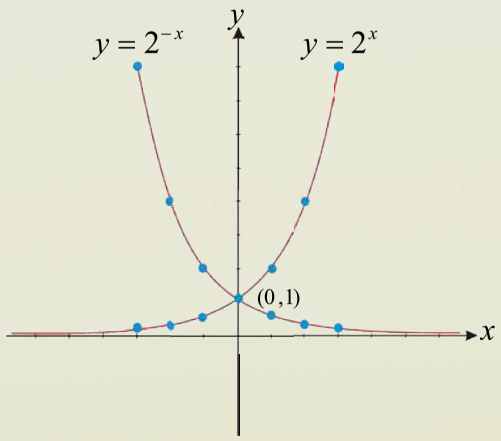

د $y=2^{x}$ او $y=2^{-x}$ تابع ګانو ګرافونه رسموو.

د $y=2^{x}$ تابع ګراف

x	-3	-2	-1	0	1	2	3
y	$\frac{1}{8}$	$\frac{1}{4}$	$\frac{1}{2}$	1	2	4	8

د $y=2^{-x}$ تابع ګراف

x	-3	-2	-1	0	1	2	3
y	8	4	2	1	$\frac{1}{2}$	$\frac{1}{4}$	$\frac{1}{8}$

مثال: د $f(x)=3\cdot 2^{x}$ اکسپوننشیل تابع ګراف رسم کړئ

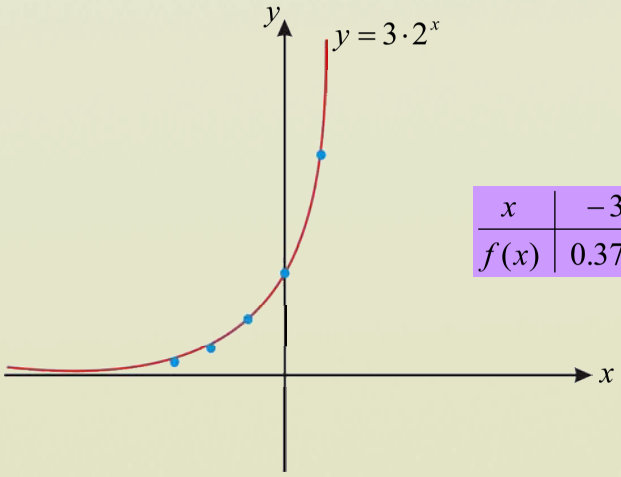

حل: د پایلې په پام کې نیولوسره پوهیږو چې د $f(x)=3\cdot 2^{x}$ اکسپوننشیل تابع قاعده $a=2$ ده، نو په دې اساس پورتنی اکسپوننشیل تابع متزایده ده ،ددې لپاره چې د پورتنی اکسپوننشیل تابع ګراف دقیق رسم کړو، نو د x متحول ته مختلف قیمتونه ور کوو د y قیمتونه پیدا او په یوه جدول کې یې لیکو، وروسته دغه ټکی (x او y) د قایمو مختصاتو په سیستم کې په نښه کوو.

چې له نښلولو وروسته یې ګراف رسم کېږي.

x	-3	-2	-1	0	1	2	3
$f(x)$	0.375	0.750	1.5	3	6	12	24

(c) ketabton.com: The Digital Library

فعالیت

- د $f(x)=a^x$ اکسپوننشیل تابع په پام کې نیولو سره د x او y ټولو حقیقي عددونو لپاره ثبوت کړئ چې:

$$F(x+y)=f(x)\cdot f(y)$$

$$f(x-y)=\frac{f(x)}{f(y)}$$

$$f(a\cdot x)=(f(x))^a$$

د اکسپوننشیل تابع خاصیتونه: له تیرو معلوماتو څخه په ګټه اخیستنې سره د اکسپوننشیل تابع خواص په لاندې ډول بیانوو

1. د هرې اکسپوننشیل تابع د تعریف ناحیه ټول حقیقي عددونه او د قیمتونو ناحیه یې مثبت حقیقي عددونه دي.
2. هره اکسپوننشیل تابع یوپه یو (injective) ده یعنې د هر

$$x_1=x_2 \Rightarrow f(x_1)=f(x_2)$$

$$x_1\neq x_2 \Rightarrow f(x_1)\neq f(x_2)$$

4. هره اکسپوننشیل تابع د $a>1$ لپاره متزایده او د $a<1$ لپاره متناقصه ده.
5. د هرې اکسپوننشیل تابع ګراف د $(0,1)$ له ټکي څخه تیریږي.
6. د $f(x)=a^x$ او $g(x)=a^{-x}$ اکسپوننشیل تابع ګانو ګرافونه نظر y محورته متناظر پراته دي
7. هره اکسپوننشیل تابع معکوس لري چې معکوسه تابع یې $Log_a x$ دی او د $f(x)=a^x$ اکسپوننشیل تابع معکوس تابع $g(x)=a^{-x}$ دی.

(c) ketabton.com: The Digital Library

پوښتنې

دلاندې اکسپوننشیل تابع ګانو ګرافونه په قایمو مختصاتوکې رسم کړئ.

$a)$ $f(x) = 2 \cdot 3^{x}$

$b)$ $f(x) = 2 \cdot 3^{-x}$

$c)$ $f(x) = (-2)^{x}$

$d)$ $f(x) = (-2)^{-x}$

(c) ketabton.com: The Digital Library

لـوگاریـتم

Logarithm

آیـا کـولای شـئ چې اکسپوننـشیل تـابع پـه بـل ډول هـم ولیکئ؟

$$y = a^x \Leftrightarrow \log_a y = x$$

فعالیت

لاندې جدول بشپړکړئ

درکړل شوي عددونه $= y$	0.0001	0.001	0.01	100	1000	10000
طاقت لرونکي عددونه $= a^x$		10^{-3}				10^4
توان $= x$	-4			2		

- د 10^{-3} طاقت لرونکی عدد قاعده او توان څو دي؟
- آیا دیوه عدد قاعده او توان د 1 عدد کیدلای شي؟
- آیا تاسوکولای شئ چې طاقت لرونکی عدد په بل ډول وښایاست؟

د پورتني جدول له بشپړولو وروسته لاندې تعریف کولای شو، بیان کړو.

تعریف: د طاقت لرونکي عدد یوې بیلې ښوونی ته لوگاریتم وایي، یا پـه بـل عبـارت د مجهـول تـوان محاسـبه د لوگاریتم په نامه یادیږي .

$$y = a^x \Leftrightarrow \log_a y = x$$

په پورتنی اړیکه کې a ته د لوگاریتم قاعده (Base) او y ته لوگاریتمي عدد وایي، د یوه طاقت لرونکی عدد توان له لوگاریتم څخه عبارت دی ،که د قاعدې په اندازه توان لوړشي، راکړل شوی عدد په لاس را کوي.

په تیر جدول کې د 10د قاعدو توانونه دراکړل شوو عددونو له لوگاریتم څخه عبارت دي.

(c) ketabton.com: The Digital Library

د ساري په توګه: $\log_{10} 0.001 = \log_{10} 10^{-3} = -3$

هر مثبت عدد پرته له 1 څخه د لوګاريتم قاعده کيدای شي.

مثال:د لوګاريتم د تعريف په کارولو سره لاندې افادې په معادلو(طاقت لرونکو عددي) افادو واړوئ.

$a)\ \log_2 8 = 3$

$b)\ \log_{10} 1000 = 3$

حل:

$\log_2 8 = 3 \Leftrightarrow 8 = 2^3$

$\log_{10} 1000 = 3 \Leftrightarrow 1000 = 10^3$

پوښتنې

1. لاندې لوګاريتمي اړيکې د هغوی په اړوندو افادو واړوئ.

$a)\quad \log_{10} N = x$

$b)\quad \log_{\frac{1}{6}} 36 = -2$

$c)\quad \log_9 81 = 2$

$d)\quad \log_5 5 = 1$

2. لاندې افادې (طاقت لرونکی عددونه) د لوګاريتم په شکل وليکی

$a)\quad 4^3 = 256$

$b)\quad 2^5 = 32$

$c)\quad 10^4 = 10000$

$d)\quad 10^{-1} = 10^y$

$e)\quad y = 2^x$

$f)\quad y = 3^x$

(c) ketabton.com: The Digital Library

لوګاریتمي تابع ګانې

آیا ویلی شي چې کوم ډول تابع ګانې معکوسې تابعګانې لري؟

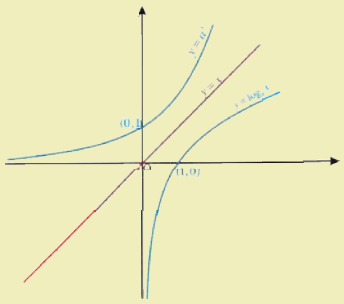

آیا ویلی شي هغه تابع ګانې چې معکوس لري، په قایمو مختصاتو کې نظر کوم مستقیم خط ته متناظرې دي.

تعریف: د اکسپوننشیل تابع معکوسه تابع د لوګاریتمي تابع په نامه یادیږي او هره اکسپوننشیل تابع لوګاریتمي تابع ده.

د یوې $(a \in IR^+$ او $a \neq 1)$ اکسپوننشیل تابع، معکوسه تابع د a په قاعده، هغه لوګاریمي تابع ده چې د $\log_a x$ سره ښوول کیږي.

هره لوګاریتمي تابع، معکوسه تابع لري چې د $f(x) = a^x$ او $g(x) = \log_a x$ تابعګانې یو د بل معکوسې تابع-ګانې او ګرافونه یې د $y = x$ مستقیم ته منتاظر دي.

$$y = a^x \Leftrightarrow \log_a y = x$$

$$f^{-1} : IR^+ \to IR, f^{-1}(x) = \log_a x,\ a \in IR^+,\ a \neq 1$$

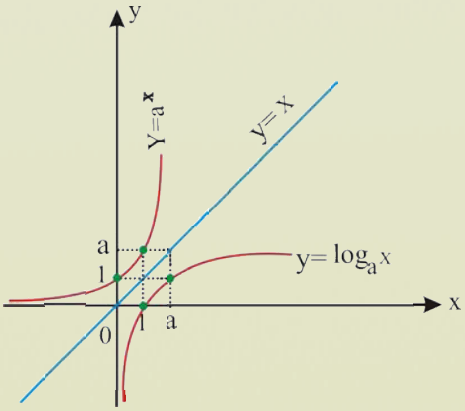

د $f(x) = a^x$ تابع ګراف د $x = 1$ لپاره لاندې شکل لري.

x	0		1		a		$+\infty$
$\log_a x$	$-\infty$	↗	0	↗	1	↗	$+\infty$

(c) ketabton.com: The Digital Library

که چیرې $a > 1$ وي، نود $\forall x_1 , x_2 \in IR$ لپاره لرو چې:

که $\log_a x_1 > \log_a x_2$ وي؛ نو $x_1 > x_2$ دی.

د $f(x) = a^x$ تابع گراف د $x = 0$ لپاره $a^0 = 1 \Leftrightarrow \log_a 1 = 0$

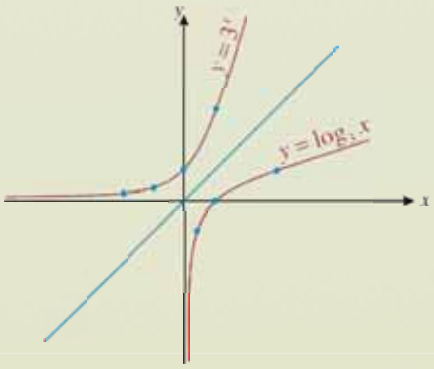

لومړی مثال: د $y = 3^x$ او $y = \log_3 x$ تابعگانو گرافونه رسم کړئ.

حل: د $y = 3^x$ تابع په پام کې نیسو:

x	-2	-1	0	1	2
y	$\frac{1}{9}$	$\frac{1}{3}$	1	3	9

اوس $y = \log_3 x$ تابع په پام کې نیسو:

$$\left.\begin{array}{l} x = 1 \\ y = \log_3 1 \end{array}\right\} (1,0) \qquad \left.\begin{array}{l} x = 3 \\ y = \log_3 3 \end{array}\right\} (3,1)$$

$$\left.\begin{array}{l} x = \frac{1}{3} \\ y = \log_3 \frac{1}{3} = y = \log_3 3^{-1} = -1 \end{array}\right\} (\frac{1}{3}, -1)$$

x	$\frac{1}{3}$	0	1	3
y	-1	1	0	1

فعالیت

د $y=2^x$ او $y = (\frac{1}{2})^x$ اکسپوننشیل تابع گانود گراف په پام کې نیولو سره او د اکسپوننشیل تابع گانو د تعریف له مخې ددوی داړوندو معکوسو اکسپوننشیل تابع گانو قیمتونه د $x = 1,2$ لپاره پیدا کړئ او نتیجه یې په عمومي ډول ولیکئ.

پایله: د هرې لوگاریتمي تابع لکه $y = \log_a x$ د یوې اختیاري قاعدې لپاره لرو.

$$\log_a 1 = 0 \ , \ \log_a a = 1 \ , \ a \in IR \ , a > 0 \ , a \neq 1$$

(c) ketabton.com: The Digital Library

دویم مثال: که چیرې $f(x)=\log_3 x$ راکړل شوی وي نو $f(1), f(3^{-2}), f(9), f(3)$ په لاس راوړي.

حل: په راکړل شوي تابع کې د x پر ځای قیمتونه اېږدو.

$$f(x)=\log_3 x \Rightarrow f(3)=\log_3 3=1$$
$$f(x)=\log_3 x \Rightarrow f(9)=\log_3 9=\log_3 3^2=2\log_3 3=2\cdot 1=2$$
$$f(x)=\log_3 x \Rightarrow f(3^{-2})=\log_3 3^{-2}=-2\cdot\log_3 3=-2\cdot 1=-2$$
$$f(x)=\log_3 x \Rightarrow f(1)=\log_3 1=0$$

دریم مثال: که $\log_3 x=4$ وي، د x قیمت په لاس راوړئ.

حل: پورتنی لوګاریتم د طاقت په شکل لیکو $\log_3 x=4 \Leftrightarrow x=3^4 \Rightarrow x=81$

د تیرومعلوماتو په کارو لوسره د لوګاریتمي تابع خاصیت په لاندې ډول بیا نیږي.

د لوګاریتمي تابع خاصیتونه:

1. د لوګاریتمي تابع د قیمتونو ساحه د مثبتو عددونو ، له ست څخه عبارت ده.
2. څرنګه چې $\log_a 1$ د هرې اختیاري قاعدې لپاره مساوي په صفر ده، نو په دې اساس لوګاریتمي تابع یوازې یو جذر $x_0=1$ لري چې په ترتیب سره د لوګاریتمي تابع ګراف په قایمو مختصاتوکې د $(1,0)$ له ټکي څخه تیریږي.
3. هره لوګاریتمي تابع یو په یو یا انجکتیف (injective) ده یعنې دهر $x_1 \neq x_2$ لپاره تل $f(x_1)\neq f(x_2)$ دی.

د 2 په قاعده لوګاریتم:

د $f(x)=\log_2 x$ تابع قیمت د $x=16, \frac{1}{8}$ لپاره پیدا کړئ.

حل: په راکړل شوی تابع کې د x پرځای قیمتونه وضع کوو چې په پایله کې د تابع قیمت په لاس راځي.

$$f(x)=\log_2 x \Rightarrow f(16)=\log_2 16=\log_2 2^4=4\cdot\log_2 2=4\cdot 1=4$$
$$f(x)=\log_2 x \Rightarrow f(\frac{1}{8})=\log_2(\frac{1}{8})=\log_2 2^{-3}=-3\log_2 2=-3\cdot 1=-3$$

(c) ketabton.com: The Digital Library

فعالیت

- د $f(x)=\log_2 x$ تابع قیمت د $x=28,\sqrt{2}$ لپاره په لاس راوړئ.

پوښتنې

1. د $f(x)=\log_2 x$ تابع قیمتونه په $f(2), f(1), f(\frac{1}{32}), f(32)$ کې پیدا کړئ.
2. د $f(x)=\log_3 x$ تابع قیمتونه په $f(1)$ او $f(\frac{1}{81})$ کې په لاس راوړئ.

(c) ketabton.com: The Digital Library

معمولي لوګاريتم ***Common logarithm***

طبيعي لوګاريتم ***Natural logarithm***

آيا يوازي 2 او 3 د لوګاريتم قاعدي دي او که نور عددونه هم د لوګاريتم قاعده کيدای شی ؟

$$\left.\begin{array}{l}\log_e N\\ \log_{10} 10^3\end{array}\right\} = ?$$

تعريف

خرنګه چې ومو ليدل، هر مثبت عدد پرته له 1 څخه کيدای شي د لوګاريتم قاعده شي، خوپه عمل کې د 10 او e قاعدې معمول او په کار وړل کيږي.

1 - هغه لوګاريتم چې قاعده يې 10 وي، د معمولي لوګاريتم Common logarithm يا اعشاري (Briggs) لوګاريتم په نامه يادېږي چې د log په سمبول يې ښيي او په لاندی ډول ښودل کيږي.

$$f : IR^+ \longrightarrow IR\ ,\ \ f(x) = \log_{10} x = \log x$$

مثال: د $10^{-1}, 10^3, 10^2, 10^1$ او 10^0 عددونو لوګاريتمونه پيدا کړئ.

حل:

$$\log_{10} 10^0 x = \log 10^0 = y \Leftrightarrow 10^y = 1 \Rightarrow 10^y = 10^0 \Rightarrow y = 0$$

$$\log_{10} 10 = \log 10 \ = y \Leftrightarrow 10^y = 10^1 \Rightarrow y = 1$$

$$\log_{10} 10^2 = \log 10^2 = y \Leftrightarrow 10^y = 10^2 \Rightarrow y = 2$$

$$\log_{10} 10^3 = \log 10^3 = y \Leftrightarrow 10^y = 10^3 \Rightarrow y = 3$$

$$\log_{10} 10^{-1} = \log 10^{-1} = y \Leftrightarrow 10^y = 10^{-1} \Rightarrow y = -1$$

$$\vdots$$

$$n \in z\ \ ,\ \ \ \log_{10} 10^n = \log 10^n = y \Leftrightarrow 10^y = 10^n \Rightarrow y = n$$

(c) ketabton.com: The Digital Library

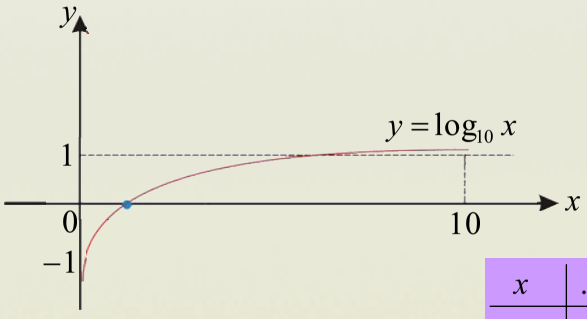

د x د مختلفو قیمتونو له مخې یې ګراف رسموو

x	$...10^{-3}$	10^{-2}	10^{-1}	10^{0}	10^{1}	10^{2}	10^{3}
$\log x$	$...-3$	-2	-1	0	1	2	3

2 - هغه لوګاریتم چې قاعده یې e وي د طبیعي لوګاریتم(Natural logarithm) په نامه یادیږي او په ln سره ښوول کیږي ، e یو ناطق عدد دی چې تقریبي قیمت یې عبارت دی له: $e = 2.718281828\cdots$ چې د $(1+\frac{1}{x})^x$ فورمول څخه هغه وخت چې x بې نهایت ته نږدی شي په لاس راځي د e قیمت پیدا کول د لوړو ریاضیاتو کار دی. د e عدد د اویلر عدد په نامه یادیږي او $f(x) = e^x$ تابع د طبیعي اکسپوننشیل تابع په نوم یادیږي او داسې هم لیکي: $Exp(x) = e^x$

د $y = e^x$ تابع ګراف لکه $y = a^x$ تابع ګراف په څېر ده.

د $y = e^x$ په تابع کې x ته مختلف قیمتونه ورکوو:

x	-2	-1	0	1	2
y	$\frac{1}{7.3}$	$\frac{1}{2.71}$	1	2.71	7.34

د $y = e^{-x}$ په تابع کې x ته بېلابېل قیمتونه ورکوو:

x	-2	-1	0	1	2
y	7.34	2.71	1	$\frac{1}{2.7}$	$\frac{1}{7.3}$

(c) ketabton.com: The Digital Library

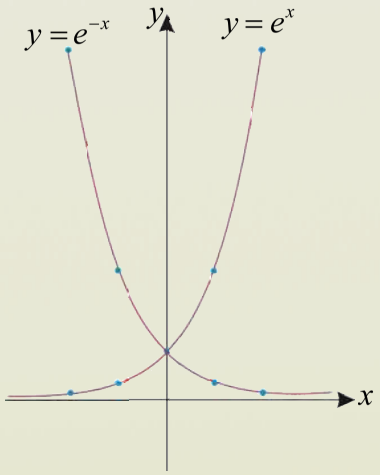

د پورتنیو تقریبي قیمتونو په پام کې نیولو سره د $y = e^x$ او $y = e^{-x}$ تابعګانو ګرافونه رسموو:

د طبیعي لوګاریتم مطالعه په لوړو ریاضیاتوکې لکه ساینس، انجنیري، تجارت او تخنیک کې زیات استعمال لري.

د طبیعي لوګاریتم د تابع $y = \ln x$ ګراف په لاندې ډول دی.

مثال: $\ln e^{-2}, \ln e^{-1}, \ln e^{0}, \ln e^{3}, \ln e^{2}$ او $\ln e^{1}$ پیدا کړئ.

حل: د تعریف په پام کې نیولو سره لرو چې: $y = \ln x = \log_e x$

$$\ln e^1 = y \Leftrightarrow e^y = e^1 \Rightarrow y = 1$$
$$\ln e^2 = y \Leftrightarrow e^y = e^2 \Rightarrow y = 2$$
$$\ln e^3 = y \Leftrightarrow e^y = e^3 \Rightarrow y = 3$$
$$\ln e^0 = y \Leftrightarrow e^y = e^0 \Rightarrow y = 0$$
$$\ln e^{-1} = y \Leftrightarrow e^y = e^{-1} \Rightarrow y = -1$$
$$\ln e^{-2} = y \Leftrightarrow e^y = e^{-2} \Rightarrow y = -2$$

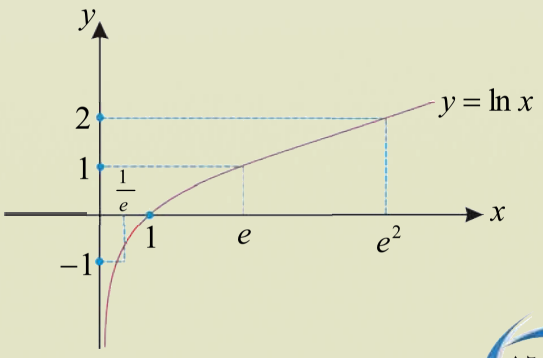

د $y = \ln x$ تابع ګراف عبارت دی له:

(c) ketabton.com: The Digital Library

فعالیت

- د $y = \ln \frac{1}{e7}$ قیمت پیداکړی او د $\log 0.0001$ قیمت په لاس راوړئ.

پوښتنې

لاندې لوګاریمتونه حساب کړئ.

$a) \log_e e^8$ $\qquad$ $b) \ln \frac{1}{e^{-3}}$

$c) \log 0.01$ $\qquad$ $d) \log \frac{1}{10^{-2}}$

(c) ketabton.com: The Digital Library

د لوګاریتم قوانین

Low of logarithm

پوهېږي چې د عددونو طاقت خپل قوانین لري، آیا د عددونو لوګاریتم هم قوانین لري او که نه؟

$$a^x \cdot a^y = a^{x+y}$$

$$\frac{a^x}{a^y} = a^{x-y}$$

$$\log(x \cdot y) = \log x + \log y$$

$$\log(\frac{x}{y}) = \log x - \log y$$

فعالیت

- د طاقت لرونکو عددونو د ضرب قوانین ولیکئ.
- د طاقت لرونکو عددونو د تقسیم قوانین ولیکئ.
- هر عدد د صفر او یا د یوه په توان مساوي په څودی؟

د طاقت قوانینو ته ورته لوګاریتم هم ځینې قوانین لري

لومړی قانون: د هر عدد لوګاریتم د لوګاریتم د تعریف په ساحه کې په خپله قاعده مساوي په یو دی؛ مثلاً:

$$a \in IR,\ a \neq 1, \log_a a = 1$$

ثبوت: پوهېږو چې $\forall a \in IR^+ \setminus \{1\},\ a^1 = a$ دي، نو $\log_a a = 1$

لومړی مثال: $\log_5 5 = 1 \Leftrightarrow 5^1 = 5$

دویم قانون: د 1 عدد لوګاریتم په هره اختیاري قاعده مساوي په صفر دی؛ مثلاً: $\forall a \in IR^+ \setminus \{1\},\ a^0 = 1$ نو

$$\log_a 1 = 0$$

دویم مثال: $\log_{\sqrt{5}} 1 = 0 \Rightarrow (\sqrt{5})^0 = 1$

دریم قانون: د دوو یا څوعددونو د حاصل ضرب لوګاریتم د هغو د لوګاریتمونو له مجموع سره مساوي دی یعنې:

$$\log_a (x \cdot y) = \log_a x + \log_a y$$

ثبوت: که چیرې $x = a^p$ او $y = a^q$ ولرو

$$x = a^p \ \ldots \ \mathrm{I}$$

$$y = a^q \ \ldots \ \mathrm{II}$$

(c) ketabton.com: The Digital Library

د I او II اړیکې خوا په خوا ضربوو: $I \cdot II \Rightarrow x \cdot y = a^p \cdot a^q = a^{p+q}$

د پورتنی اړیکي له دواړو خواوې لوګاریتم نیسو: $\log_a (x \cdot y) = p + q$

د p او q قیمتونو په ایښودلو سره لیکو: $\log_a (x \cdot y) = \log_a x + \log_a y$

لومړي مثال: د 50 عدد لوګاریتم په لاس راوړئ.

حل: $\log 50 = \log(5 \cdot 10) = \log 5 + \log 10 = \log 5 + 1$

دویم مثال: $\log_4 2 + \log_4 8 = ?$

حل:

$$\log_4 2 + \log_4 8 = \log_4 (2 \cdot 8) = \log_4 (4 \cdot 4)$$
$$= \log_4 4 + \log_4 4 = 1 + 1 = 2$$

فعالیت

- دلاندې غیر مساواتو سم والی، د مثال په واسطه وښایاست.

$$\log_a (x + y) \neq \log_a x + \log_a y$$

$$\log_a (x \cdot y) \neq \log_a x \cdot \log_a y$$

څلورم قانون: د دوو عددونو د تقسیم لوګاریتم د لوګاریتمونو له تفاضل سره مساوی دي، یعنې:

$$\log_a \frac{x}{y} = \log_a x - \log_a y$$

ثبوت: که چیرې $x = a^p$ او $y = a^q$ ولرو:

$$\left.\begin{array}{l} x = a^p \ldots\ldots\ldots\ I \\ y = a^q \ldots\ldots\ldots\ II \end{array}\right\} \Rightarrow \begin{array}{l} \log_a x = p \\ \log_a y = q \end{array}$$

د I او II اړیکې خوا په خوا یو په بل وویشو.

$$\frac{I}{II} \Rightarrow \frac{x}{y} = \frac{a^p}{a^q} = a^{p-q}$$

د پورتني اړیکې له اطراف څخه لوګاریتم نیسو: $\log_a \frac{x}{y} = p - q$

د p او q قیمتونو په ایښودلو سره لیکو: $\log_a \frac{x}{y} = \log_a x - \log_a y$

(c) ketabton.com: The Digital Library

لومړي مثال: د $\log\frac{5}{2}$ محاسبه کړئ داسې چې $\log 2 = 0.3010,\ \log 5 = 0.6900$ وي.

حل: $\log\frac{5}{2} = \log 5 - \log 2 = 0.6900 - 0.3010 = 0.3980$

دویم مثال: $\log_y(10y^2x) - \log_y(2xy)$ حاصل په لاس راوړئ.

حل: څلورم قانون له ښي لوري څخه چپ لوري ته تطبیقوو.

$$\log_y(10y^2x) - \log_y(2xy) = \log_y\frac{10y^2x}{2xy}$$
$$= \log_y(5y) = \log_y y + \log_y 5$$
$$= \log_y 5 + 1$$

پنځم قانون: د یوه توان لرونکي عدد لوګاریتم مساوي دی د توان او د طاقت د قاعدي د لوګاریتم له حاصل ضرب سره یعنې که چیرې $(a^x)^n$ ولرو نو $\log_a x^n = n\log_a x$ دی.

$$\log_a x^n = \log_a(x\cdot x\cdot x\cdot \ldots \cdot x)$$
$$\log_a x^n = \underbrace{\log_a x + \log_a x + \ldots + \log_a x}_{n \text{ خلې } lag_a x}$$

په پایله کې $\log_a x^n = n\log_a x$

له پنځم قانون څخه په ګټې اخیستنې سره کولای شو ولیکو.

$$\log_a \sqrt[n]{x} = \log_a (x)^{\frac{1}{n}} = \frac{1}{n}\log_a x$$

لومړی مثال: $\log 625 = ?$

حل: $\log 625 = \log 5^4 = 4\log 5 = 4(0.6990) = 2.7960$

دویم مثال: دغه لوګاریتم $\log_3 \sqrt[3]{9}$ پیدا کړئ؟

حل: $\log_3 \sqrt[3]{9} = \log_3 \sqrt[3]{3^2} = \log_3 (3)^{\frac{2}{3}} = \frac{2}{3}\log_3 3 = \frac{2}{3}\cdot 1 = \frac{2}{3}$

فعالیت

- لاندې لوګاریتمونه پیدا کړئ.

$\log_3(0.12) = ?$ $\qquad$ $\log_5 \sqrt{8} = ?$

(c) ketabton.com: The Digital Library

پوښتنې

1. لاندې ضربي افادې د جمعې د حاصل په شکل او دجمعې د حاصل افادې د حاصل ضرب په شکل ولیکئ او د امکان په صورت کې یې وروستی قیمت په لاس راوړئ.

$a)\ \log_4(5x^2) = ?$

$b)\ \log_{10}(10x^2y) = ?$

$c)\ \log_{10} 5 + \log_{10} 20 = ?$

$d)\ \log_{12} 36 + \log_{12} 4 = ?$

2. لاندې د خارج قسمت افادې په تفاضل او د تفاضل افادې په خارج قسمت واړوئ، د امکان په صورت کې وروستې ځواب په لاس راوړئ.

$a)\ \log_7 \frac{63}{49} = ?$

$b)\ \log \frac{125}{80} = ?$

$c)\ \log_a(x^2a) - \log_a x^2 = ?$

$d)\ \log_{10} 1000 - \log_{10} 100 = ?$

3. لاندې لوګاریتمونه حساب کړئ.

$a)\ \log_{10}(0.0001)$ $\qquad$ $b)\ \log_2(8)^{-\frac{1}{3}}$

(c) ketabton.com: The Digital Library

د لوګاریتم د یوې قاعدې اړول په بله قاعده

که د یوه عدد لوګاریتم په یوه مشخصه قاعده راکړل شوی وي، څرنګه کولای شو، نوموړی عدد په بله قاعده واړوو.

$$\log_b m = \frac{\log_a m}{\log_a b}$$

شپږم قانون: په عین قاعده مساوي دی په د دوو عددو نو د تقسیم د حاصل لوګاریتم:

$$\frac{\log_a m}{\log_a b} = \log_b m$$

ثبوت:د $\log_b m = y$ ثبوت لپاره معادل شکل یې لیکو یعنې $m = b^y$ اوس له اطرافو څخه د a په قاعده لوګاریتم نیسو:

$$\log_b m = \log_a b^y \Rightarrow \log_b m = y \log_a b$$

اوس د y قیمت په پورتني اړیکه کې اېږدو:

$$\log_a m = \log_b m \cdot \log_a b$$

د پورتنی اړیکې دواړه خواوې په $\log_a b$ ویشو:

$$\frac{\log_a m}{\log_a b} = \frac{\log_b m \cdot \log_a b}{\log_a b} = \log_b m \Rightarrow \frac{\log_a m}{\log_a b} = \log_b m$$

لومړی مثال: $\log_9 27$ محاسبه کړئ.

حل: له شپږم قانون څخه په کار اخیستنې سره لرو:

$$\log_9 27 = \frac{\log_3 27}{\log_3 9} = \frac{\log_3 (3)^3}{\log_3 (3)^2} = \frac{3\log_3 3}{2\log_3 3} = \frac{3\cdot 1}{2\cdot 1} = \frac{3}{2}$$

دویم مثال: $\log_3 75$ حساب کړی.

حل: بیا هم د شپږم قانون په کارولو سره لرو چې:

$$\log_3 75 = \frac{\log_5 75}{\log_5 3} = \frac{\log_5 (3\cdot 5^2)}{\log_5 3} = \frac{\log_5 3 + 2\log_5 5}{\log_5 3} = \frac{\log_5 3 + 2}{\log_5 3}$$

(c) ketabton.com: The Digital Library

یادونه: د یوه عدد معکوس لوګاریتم مساوي دی، د هغه عدد له منفي لوګاریتم څخه چې هغه د کو لوګاریتم (co-logarithem) په نامه یاد یږي.

$$\log_a \frac{1}{M} = -\log_a M = co\log_a M$$

مثال: $\log_2 \frac{1}{32} = ?$

حل: $\log_2 \frac{1}{32} = \log_2 1 - \log_2 32 = \log_2 1 - \log_2 2^5 = 0 - 5\log_2 2 = -5\cdot 1 = -5$

اووم قانون: د یوه عدد معکوس لوګاریتم مساوي دی په: $\log_a M = \frac{1}{\log_M a}$

ثبوت: د ثبوت لپاره $\frac{1}{\log_M a} = x$ نیسو: $\frac{1}{\log_M a} = x \Rightarrow x\log_M a = 1 \Rightarrow \log_M a^x = 1$

د 1 عدد په ځای لیکلی شو چې $\log_M M = 1$

$$\log_M a^x = \log_M M \Rightarrow \log a^x = \log M \Rightarrow a^x = M$$

اوس د دواړو خواوو لوګاریتم نیسو یعنې $\log_a M = x$

په پورتنی اړیکه کې د x په ځای قیمت اېږدو: $\log_a M = x = \frac{1}{\log_M a}$

مثال $\log_{125}\sqrt{5} = ?$

حل: $\log_{125}\sqrt{5} = \log_{125}(5)^{\frac{1}{2}} = \frac{1}{2}\log_{125} 5 = \frac{1}{2\log_5 125} = \frac{1}{2\log_5 5^3} = \frac{1}{6\log_5 5} = \frac{1}{6}$

فعالیت

لاندې لوګاریتمونه حساب کړئ.

$\log_{64} 2 = ?$ $\qquad$ $\log_4 \sqrt{25^6} = ?$

اتم قانون: دیوه عدد لوګاریتم په توان لرونکي قاعده مساوي دی په $\log_{a^n} x = \frac{1}{n}\log_a x$

ثبوت: د ثبوت لپاره $\log_a x = m$ نیسو او هغه داړوند طاقت په شکل لیکو:

$$\log_a x = m \Rightarrow x = a^m \Rightarrow x = (a^m)^{\frac{n}{n}} \Rightarrow x = (a^n)^{\frac{m}{n}}$$

د پورتنی رابطي د دواړو خواوو څخه لوګاریتم نیسو: $\log_{a^n} x = \frac{m}{n} \Rightarrow \log_{a^n} x = \frac{1}{n}\log_a x$

(c) ketabton.com: The Digital Library

اوس د m په ځای قیمت اېږدو:

$$\log_{a^n} x = \frac{1}{n}\log_a x$$

له پورتنې قانون څخه لاندې پایلې په لاس راځي

$$1)\ \log_{a^n} x^m = \frac{m}{n}\log_a x \qquad 2)\ \log_{\frac{1}{n}} \frac{1}{x} = \log_n x \qquad 3)\ \log_{a^n} x^n = \log_a x$$

لومړی مثال: $\log_{25} 125 = ?$

حل:

$$\log_{25} 125 = \log_{5^2} 5^3 = \frac{3}{2}\log_5 5 = \frac{3}{2}\cdot 1 = \frac{3}{2}$$

دویم مثال: $\log_{\frac{1}{\sqrt[3]{3}}} (27)^2 = ?$

حل:

$$\log_{\frac{1}{\sqrt[3]{3}}} (27)^2 = \log_{\frac{1}{(3)^{\frac{1}{3}}}} (3^3)^2 = \log_{3^{-\frac{1}{3}}} (3)^6 = \frac{6}{-\frac{1}{3}}\log_3 3 = \frac{6}{1}(\frac{3}{-1})\cdot 1 = -18$$

فعالیت

د پورتنیو خاصیتونو په کارولو سره لاندې لوګاریتمونه ساده کړئ.

a) مخامخ لوګاریتم په معکوس ډول ولیکئ. $\log_3 6 = ?$

b) $\log_8 \sqrt[3]{4} = ?$

د معمولي او طبیعي لو ګاریتمونو ترمنځ اړیکه: د دغو دوو لوګاریتمونو(اعشاري او طبیعي) په پام کې نیولو سره یعنې د 10 او e عددونه د $\log_a x = \log_b x.\log_a b$ له اړیکې څخه په ګټې اخیستنې چې b, a او x مثبت عددونه a او b د 1 خلاف دي:

که چیرې $a = e$ او $b = 10$ وضع شي، نو لرو چې:

$$\log_{10} x = \frac{\log_e x}{\log_e 10}$$

$$\log_e x = \log_{10} x \cdot \log_e 10$$

پوهېږو چې $\log_e x = \ln x$ دی، نو:

$$\ln x = \log_e 10 \cdot \log x$$

$$\ln x = 2.3026 \cdot \log x$$

(c) ketabton.com: The Digital Library

که چیرې $b = e$ او $a = 10$ وضع شي، نو:

$$\log_e x = \frac{\log_{10} x}{\log_{10} e}$$

$$\log_{10} x = \log x = \log_e x \cdot \log_{10} e$$

$$\log x = \log_{10} e \cdot \ln x$$

$$\log x = 0.4343 \cdot \ln x$$

څرنګه چې $\log_{10} e = 0.4343$ دی، نو لاندې اړیکه لرو:

لومړي مثال: د $\ln 4.69$ قیمت په لاس راوړئ.

حل: پوهېږوچې:

$$\ln x = 2.3026 \cdot \log x$$

$$\ln 4.69 = 2.3026 \cdot \log 4.69$$

$$\ln 4.69 = 2.3026 \cdot 0.6712 = 1.5455$$

دویم مثال: د $\log 6.73$ قیمت پیدا کړئ په داسې حال کې چې $\ln 6.73 = 1.9066$ وي.

حل: د تیرې اړیکې په کارولو سره لروچې:

$$\log x = 0.4343 \cdot \ln x$$

$$\log 6.73 = 0.4343 \cdot \ln 6.73$$

$$= 0.4343 \cdot 1.9066 = 0.8280$$

پوښتنې

لاندې لوګاریتمونه ساده کړئ.

$a)\ \log_{\frac{1}{3}} 3^{-4} = ?$ $\quad$ $b)\ \log_9 27 = ?$

$c)\ \log_8 4 = ?$ $\quad$ $d)\ \log_{121} 14641 = ?$

$e)\ \ln 672000$ $\quad$ $f)\ \ln 0.00927$

$g)\ \ln 672000$ $\quad$ $h)\ \ln 0.235$

(c) ketabton.com: The Digital Library

کرکټرستیک او مانتیس

Characteristic and Mantissa

پوهېږو چې:

$$\log_{10} 1000 = 3 \ , \ \log_{10} 100 = 2 \ , \ \log_{10} 1 = 0$$

دی. آیا دیوه عدد د ارقامو دشمیر او لوګاریتم ترمنځ کومه اړیکه شتون لري؟

$$\left.\begin{array}{l}\log 0.501 \\ \log 5.01 \\ \log 50.1 \\ \log 501\end{array}\right\} = ?$$

تعریف

پوهیږو چې د x هر حقیقي مثبت عدد د $x = S \cdot 10^n$ په شکل لیکل کیدای شي، داسې چې $1 \le S < 10$ او n یو تام عدد وي.

که چیرې د x لوګاریتم غوښتل شوي وي، په لاندې ډول یې پیدا کولای شو.

$$\log x = \log(S \cdot 10^n) = \log S + \log 10^n = \log S + n \log 10 = \log S + n$$

د $\log S$ په هغه صورت کې چې $1 \le S < 10$ وي، S د x د لوګاریتم مانتیس یا اعشاري برخه او n چې یو تام عدد دی، د x د لوګاریتم مشخصه یا کرکټرستیک څخه عبارت دی. څرنګه چې $1 \le S < 10$ دي نو.

$$\log 1 \le \log S < \log 10$$

$$0 \le \log S < 1$$

له پورتني اړیکې څخه داپایله په لاس راځي چې دیوه عدد لوګاریتم د یو او صفر ترمنځ قرار لري.

فعالیت

- لاندې جدول بشپړکړئ.

د عددونو توان لرونکی شکل	$0.001 = 10^{-3}$	$0.01 = 10^{-2}$	$1 = 10^{0}$	$1000 = 10^{3}$	$4 = 10^{0.602}$	$7 = 10^{0.845}$	$10 = 10^{1}$	$20 = 10^{1.390}$
د عددونو لوګاریتمي شکل	$\log_{10} 0.001$		$\log_{10} 1$			$\log_{10} 7$		$\log_{10} 20$
لوګاریتم	-3	-2		3	0.602		1	

د هغو عددونو لوګاریتمونه چې د 0، 10، 100، 1000، 0.01 د 0.001 عددونو ترمنځ واقع دي، مساوي له څوسره دي؟

(c) ketabton.com: The Digital Library

- آیا هر څومره چې عدد لوی شي لوګاریتم یې هم لوئیږي؟
- له 1 څخه د کوچنیو عددونو د لوګاریتم علامه منفي ده، که مثبت؟

له پورتني فعالیت څخه لاندې پایله په لاس راځي:

- که چیرې $1 \le x < 10$ سره وي، کرکټرستیک یې صفر دی.
- که چیرې $10 \le x < 100$ وي کرکټرستیک یې مساوي له 1 سره دی.
- که چیرې $100 \le x < 1000$ وي، نو کرکټرستیک یې 2 دی.

دیوه عدد په لوګاریتم کې صحیح برخه کرکټرستیک او اعشاري برخه یې مانتیس نومېږي.

هغه وخت چې عدد د عدد لیکنې په علمي طریقه ولیکل شي، د 10د عدد توان له کرکټرستیک څخه عبارت دی.

د عدد لیکنې علمي طریقه Scientific notation

کولای شو هر عدد د10د توان په څیر ولیکو، لکه: د N عدد داسې لیکو $N = a \cdot 10^n$ چې په دې حالت کې $1 \le a < 10$ او n یو تام عدد دی

لومړی مثال: لاندې عددونه د عدد لیکنې په علمي طریقه ولیکئ.

$a)\quad 2573 \qquad b)\quad 573216 \qquad c)\quad 0.0028$

حل :

$a)\quad 2573 = 2.373 \cdot 10^3$

$b)\quad 573216 = 5.73216 \cdot 10^5$

$c)\quad 0.0028 = \dfrac{28}{10000} = \dfrac{28}{10^4} = 28 \cdot 10^{-4} = 2.8 \cdot 10 \cdot 10^{-4} = 2.8 \cdot 10^{-3}$

قاعده: که چیرې دیوه عدد صحیح برخه چې د صفر خلاف وي، نود هغه عدد دلوګاریتم کرکټرستیک مساوي دی، د صحیح برخې د ارقامو په شمیر، منفي یو.

(c) ketabton.com: The Digital Library

دویم مثال: د $\log 526.9$ کرکټرستیک مساوي له څو سره دی؟

حل: د صحیح ارقامو شمیرله 3 سره برابر دی، نو کرکټرستیک یې $3-1=2$ دی.

او له یوه څخه د کوچنیو عددونو کرکټرستیک منفي علامه لري او قیمت یې د اعشاري د علامې دښي خوا د صفرونو له شمیر څخه، د یوه په اندازه زیات دی.

دریم مثال: د $\log 0.002$ کرکټرستیک مساوي په څو دی؟

حل:

$$\begin{aligned}\log 0.002 &= \log(2\cdot 10^{-3})\\ &= \log 2+\log 10^{-3}\\ &= \log 2-3\log 10=\log 2-3\end{aligned}$$

نو کرکټرستیک یې -3 دی.

له تیرو دوو مثالونو څخه په کار اخیستنې سره کولای شو، د لاندې عددونو کرکټرستیک په لاس راوړو.

لوګاریتمونه		کرکټرستیک
$\log 89435$	$5-1$	4
$\log 56.784$	$2-1$	1
$\log 0.995$	$0-1$	-1
$\log 0.0789$	$-1-1$	-2

(c) ketabton.com: The Digital Library

پوښتنې

دلاندې لوګاریتمونو کرکټرستیک په شفاهي ډول ووایاست؟

$a)\ \log 0.9560$ $\quad$ $b)\ \log 956.0$

$d)\ \log 2345$ $\quad$ $e)\ \log 3.875$

$c)\ \log 9560$ $\quad$ $f)\ \log 0.0009560$

(c) ketabton.com: The Digital Library

د لوګاریتم جدول

څرنګه چې په تیرلوست کې مو ولوستل چې د یوه عدد لوګاریتم له دوو برخو(کرکټرستیک او مانتیس) څخه تشکیل شوی دی. د مانتیس د پیدا کولو لپاره په څه ډول عمل کوئ.

$$\left.\begin{array}{l}\log 0.501\\ \log 5.01\\ \log 50.1\\ \log 501\end{array}\right\} = ?$$

د مانتیس د پیدا کولو طریقه:

پوهیږو چې هر لوګاریتمي عدد له دوو یعنې صحیح او اعشاري برخوڅخه جوړ شوی دی، څرنګه چې صحیح برخه یا مشخصه د خپل عدد د ارقامو له مخی او مانتیس یې د لوګاریتمې جدول له مخې چې مخکې ترتیب شوی، ټاکل کیږي، دغه جدول تر 7،ځینې تر 5 او ځینې یې تر 4 او 3 اعشاري خانو پورې ترتیب شوی چې د مانتیس د پیدا کولو لپاره ترې کار اخلي چې د اعشاري تامو عددونو د ارقامو د شمیر په پام کې نیولو سره جدولونه نومول شوی دي. لکه 7 رقمي جدولونه 5، رقمي جدولونه او داسې نور.

د یوه عدد د مانتیس د پیدا کولو لپاره د نوموړي عدد ارقام له چپ لوري څخه په پام کي نیول کیږي په دې ډول چې ښي لوری دیوه رقم په استثنا هغه د جدول په داسې ستون کې لټوو چې د ښي خواله رقم سره مطابقت ولري، نو هغه اعشاري عدد چې د سطر او ستون تقاطع وي، له مانتیس څخه عبارت دی.

مثال:

حل:

$$\log 765 = ?$$

$$\log 765 = \log(7.65 \cdot 10^2)$$

$$= \log 7.65 + \log 10^2$$

$$= \log 7.65 + 2$$

مانتیس کرکټرستیک

د 2 عدد د کرکټرستیک څخه عبارت دی او دمانتیس د پیدا کولو لپاره یعنې $\log 7.65$ په 76 سطر او 5 - ام ستون کې ګورو چې د 8837 عدد سره مطابقت کوي یعنې د نوموړي عدد مانتیس 0.8837 دی چې په حقیقت کې د 765 عدد مانتیس دی.

(c) ketabton.com: The Digital Library

N	0	1	2	3	4	5	6	7	8	9
74										
75										
76	0.8808	0.8814	0.8820	0.8825	0.8831	0.8837	0.8842	0.8848	0.8854	0.8859
77										
78										
79										

$$\log 765 = \log 7.65 + 2 = 0.8837 + 2 = 2.8837$$

دویم مثال: $\log 70.9$ په لاس راوړی؟

حل:

$$\log 70.9 = \log(7.09 \cdot 10)$$
$$= \log 7.09 + \log 10^1$$
$$= \log 7.09 + 1$$

N	0	1	2	3	4	5	6	7	8	9
70	8451	8457	8463	8470	8476	8482	8488	8494	8500	**8506**
⋮										
79										
⋮										

د 709 عدد د 9 ستون لاندې لټوو چې له 8506 عدد سره مطابقت کوي یعنې د 7.09 عدد مانتیس 0.8506 دی، په پایله کې یې لوګاریتم داسې حسابوو:

$$\log 70.9 = 0.8506 + 1 = 1.8506$$

دریم مثال: د 0.0247 لوګاریتم حاصل په لاس راوړئ.

حل:

$$\log 0.0247 = \log(2.47 \cdot 10^{-2})$$
$$= \log 2.47 + \log 10^{-2}$$
$$= \log 2.47 - 2$$

(c) ketabton.com: The Digital Library

د 2.47 عدد په 24 – ام سطر او 7 – ام ستون لاندې لټوو چې له 3927 عدد سره مطابقت کوي یعنې د 2.47 عدد مانتیس عبارت دی له: 0.3927 په پایله کې د لوګاریتم حاصل داسې په لاس راوړو:

$$\log 0.0247 = \log 2.24 - 2 = 0.3927 - 2 = \overline{2}.3927$$

یادونه: څرنګه چې مانتیس همیشه مثبت دی، که کرکټرستیک منفي وي او وغواړو دواړه د یوه مثبت عدد په شکل ولیکو، نو منفي علامه د کرکټرستیک له پاسه لیکو؛ مثلاً په پورتني مثال کې:

$$0.3927 - 2 = \overline{2}3927$$

فعالیت

- د لوګاریتم د جدول په پام کې نیولو سره 9280 عدد لوګاریتم حساب کړئ.

څلورم مثال: د لاندې جدول په پام کې نیولوسره د 15, 105, 900, $\frac{3}{4}$, 0.007 عددونو لوګاریتمونه پیدا کړئ.

عددونه	1	2	3	4	5	6	7	8	9	10
لوګاریتم	0.0000	0.30103	0.47712	0.60206	0.69897	0.77815	0.84570	0.90309	0.95424	1.0000

$$\log 15 = (3 \cdot 5) = \log 3 + \log 5 = 0.47712 + 0.69897 = 1.17609$$

$$\log(105) = \log(5 \cdot 3 \cdot 7) = \log 5 + \log 3 + \log 7$$
$$= 0.69897 + 0.47712 + 0.84570$$
$$= 2.02079$$

$$\log(900) = \log(9 \cdot 10^2) = \log 9 + \log 10^2$$
$$= 0.95424 + 2$$
$$= 2.95424$$

$$\log(\frac{3}{4}) = \log 3 - \log 4 = 0.47712 - 0.60206$$
$$= -0.12486$$

$$\log(0.007) = \log(7 \cdot 10^{-3}) = \log 7 + \log 10^{-3} = \overline{3}.84570$$

(c) ketabton.com: The Digital Library

پوښتنې

1. دلاندې لوګاریتمونو کرکټرستیک په شفاهي ډول ووایاست او مانتیس یې د جدول له مخې پیدا کړئ.

$a)\ \log 222$	$b)\ \log 0.921$
$c)\ \log 928$	$d)\ \log 527$
$e)\ \log 0.024$	$f)\ \log 2400$
$h)\ \log 0.00024$	$j)\ \log 24$

2. د لاندې لوګاریتمونو قیمتونه په لاس راوړئ.

$a)\quad \log(2.73)^3 \qquad b)\quad \log\sqrt[5]{0.0762}$

(c) ketabton.com: The Digital Library

انتي لوګاريتم

Anti Logarithm

که چيرې د يوه عـدد لوګـاريتم راکـړل شـوي وي څرنګـه کولای شو، عدد يې پيدا کړو؟

$$\log 481 = 2.6821$$
$$\log N = 1.6580$$
$$N = ?$$

تعريف: که چيرې $\log_a y = x$ وي، نو y د x د لوګاريتم انتي لوګاريتم بلل کېږي يعنې $y = anti \log x$

مثلاً که چيرې $\log 34 = 1.5315$ وي، نود 1.5315 انتي لوګاريتم د 34 له عدد سره مساوي دی.

فعاليت

- که چيرې $\log N = 2.8779$ وي، نو د N عدد و ټاکئ.
- د نوموړي عدد کرکټرستيک پيدا کړئ.
- د مانتيس په جدول کې د 0.8779 عدد له کوم سطر او ستون سره مطابقت لري؟

له پورتني فعاليت څخه کولای شو لاندې پايله بيان کړو:

څرنګه چې د 2 عدد کرکټرستيک دی، نو N يو درې رقمي عدد دی، مانتيس يې په جدول کې له 75 سطر او 5 ستون سره مطابقت لري، نود N عدد عبارت دی له: 755

لومړي مثال: $\log N = 2.9939$ د N عدد په لاس راوړئ.

حل: د نوموړي لوګاريتم د مانتيس برخه يعنې 0.9939 د لوګاريتم په جدول کې پيدا کوو، ګورو چې په کوم سطر او ستون کې ځاي لري. دغه د سطر او ستون عدد داسې ليکو چې د ستون عدد داړوند سطر ښي لوری ته قرار ولري چې عبارت دی له 9.86 څخه يعنې د 986 عدد مانتيس 0.9939 دی. په پورتنی پوښتنه کې 2 د کرکټرستيک په توګه راکړل شوی، نو د صحيح رقمونو شمېرې 3 دی، چې مطلوب عدد عبارت دی له 986 يعنې: $N = 986$

$$\log 986 = 2.9939$$
$$anti \log 2.9939 = 986$$

9.5 9.6 9.7 9.8	0.9912	0.9917	0.9921	0.9926	0.9930	0.9934	0.9939 ↑	0.9943	0.9948	0.9952
N	0	1	2	3	4	5	6	7	8	9

(c) ketabton.com: The Digital Library

دویم مثال: که چیرې $\log N = 0.9791$ وي N په لاس راوړئ.

حل: دلته هم د 9791 عدد په جدول کې پیدا کوو، د سطر او ستون اړوند عددونه لکه د تیر په شان لیکو، څرنګه چې 953 مانتیس ښیي چې د مطلوب عدد 953 رقمونه دي څرنګه چې کرکټرستیک صفر دی، نو مطلوب عدد یعنې N یو صحیح رقم لري چې عبارت دی له:

$N = 9.53$

$\log 9.53 = 0.9791$

$anti \log 0.9791 = 9.53$

دریم مثال: $\log N = -3.0531$ دی، د N عدد پیدا کړئ.

په مثال کی لیدل کیږی چې کرکټرستیک او مانتیس دواړه منفي دی او په جدول کې منفي عدد وجود نه لری، ددې لپاره چې مانتیس مثبت شي، د 1 عدد له مانتیس سره جمع او له کرکټرستیک څخه یې کموو، په مساواتو کې تغیرنه راځي.

اوس کولای شو د مانتیس 0.9469 په مرسته د N عدد له جدول څخه پیدا کړو، چې عبارت دی له 886.

کرکټرستیک ښیي چې د اعشاري د علامې او له چپې خوا څخه د لومړی 8 عدد تر منځ درې صفرونه ځای لري

$N = 0.000885$ نو $anti \log -3.05531 = 0.000885$

څلورم مثال: دلاندې عددونو لوګاریتمونه محاسبه کړئ.

$a)\ 2 \qquad b)\ 0.2 \qquad c)\ 0.02 \qquad d)\ 0.0002$

حل:

$a)\ \log 2 = 0.3010$

$b)\ \log 0.2 = 0.3010 - 1 = \bar{1}.3010$

$c)\ \log 0.02 = 0.3010 - 2 = \bar{2}.3010$

$d)\ \log 0.0002 = 0.3010 - 4 = \bar{4}.3010$

له پورتني مثال څخه دا پایله په لاس راځي چې دیوه عدد د لوګاریتم مانتیس یوازې د رقمونو په ترتیب پورې اړه لري په پورتني مثال کې ټول عددونه یو شان مانتیس 0.3010 لري، ښي او یا چپ لوري ته د صفرونو زیاتول په مانتیس باندې کومه اغیزه نه لري.

پوښتنې

دلاندي هر یوه انتی لوګاریتم قیمت په لاس راوړئ.

$a)\ anti \log 4.9479 \qquad b)\ anti \log -5.0521$

(c) ketabton.com: The Digital Library

خطي انټرپولېشن

Linear Interpolation

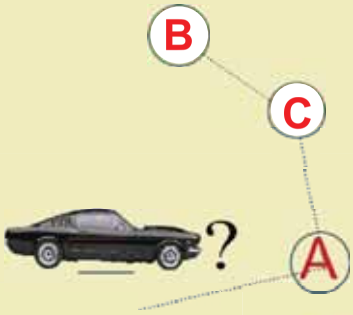

یوگړندی موټر په متوسط سرعت په 30 دقیقو کې د A ښارته او یونیم ساعت وروسته په همدغه سرعت د B ښارته رسیږي، وواياست چې په همدې ثابت سرعت به نوموړی موټر د C ښار ته چې د A او B ښارونو تر منځ پروت دی، په څومره وخت کې ورسیږي.

فعالیت

- که چیرې $\log A = a$, $\log B = b$ راکړل شوی وي او $\log C = c$ وي، په داسې حال کې چې $A < C < B$ دی.
- $\log C$ د حقیقي عددونو په کومه فاصله کې ځای لري.
- په اټکل ډول وواياست چې که (a, b) یوبل ته نژدې عددونه وي، نود C لوګاریتم چیرې پروت دی؟
- د a او b تر منځ قیمتونه د حسابي وسط له مخې په لاس راوړئ.

پایله: که چیرې دیوه نامعلوم قیمت د پیدا کولو لپاره چې ددوو معلومو عددونو تر منځ پروت وي، د معلوموعددونو په مرسته نامعلوم عدد پیدا کړو، په دې صورت کې نوموړي طریقه د خطي انټرپولېشن په نامه یادیږي.

که یو څلور رقمي عددلکه: 1.234 ولرو، نه شوکولای د هغه لوګاریتم له درې رقمي جدول څخه په لاس راوړو، نو د دې ډول عددونو لوګاریتم د خطي انټرپولېشن په واسطه پیدا کولای شو.

لومړي مثال: د $\log 5.235$ قیمت په لاس راوړئ.

حل: ښکاره ده چې دنوموړي عدد لوګاریتم په جدول کې نشته، خو د 5.230 او 5.240 عددونوپه منځ کې پراته دي چې لوګاریتمونه یې په جدول کې شته، او په لاندې ډول یې په لاس راوړو.

$$\log 5.230 = 0.7185$$
$$\log 5.240 = 0.7193$$

څرنګه چې $5.23 < 5.235 < 5.24$ دی، نو:

$$\log 5.230 < \log 5.235 < \log 5.240$$
$$0.7185 < \log 5.235 < 0.7193$$

که چیرې $\log 5.535 = x$ په پام کې ونیسو ، نو په دې صورت کې لیکو چې: $0.7185 < x < 0.7193$

(c) ketabton.com: The Digital Library

د عددونو د لوګاریتم او مانتیسو نو ترمنځ تو پیر په پام کې نیسو.

	لوګاریتمونه	عددونه	
	0.7193	5.240	
د لوګاریتمونو توپیر 0.0008	x	5.235	0.005
	0.7185	5.230	d

0.010 د عددونو توپیر

د خطي انټرپولیشن په طریقه کې له دې څلورو عددونو څخه یو تناسب چې یو له بل سره متناسب دي جوړوو او نامعلوم قیمت پیدا کوو یعنې:

$$\frac{d}{0.0008}=\frac{0.005}{0.010}\Rightarrow d=\frac{0.005\cdot 0.0008}{0.010}\Rightarrow d=\frac{0.000004}{0.010}=0.0004$$

اوس د d قیمت د کوچني عددله مانتیس سره جمع کوو. چې حاصل یې د مطلوب عدد لوګاریتم دی.

$$0.0004+0.7185=0.7189$$

$$\log 5.235=0.7189$$

دویم مثال: د 0.0007957 عدد لوګاریتم پیدا کړئ.

حل: پوهېږو چې:

$$\begin{aligned}\log 0.0007957 &= \log(7.957\cdot 10^{-4})\\ &= \log 7.957+\log 10^{-4}\\ &= \log 7.957-4\log 10\\ &= \log 7.957-4\end{aligned}$$

د 7.957 عدد لوګاریتم په جدول کې نشته، لیدل کېږي چې کرکټرستیک یې 4 − دی، خو د 7.96 او 7.95 عددونو لوګاریتم په جدول کې شته.

$$\log 7.960=0.9009$$

$$\log 7.950=0.9004$$

څرنګه چې $7.950<7.957<7.960$ نو:

$$\log 7.950<\log 7.957<\log 7.960$$

(c) ketabton.com: The Digital Library

د $\log 7.957 = x$ په پام کې نیولو سره، دخطي انټرپولیشن پواسطه یې لوګاریتم په لاس راوړو.

$$\begin{array}{ll} & \text{عددونه} \qquad\qquad \text{لوګاریتمونه} \\ \text{د لوګاریتمونو توپیر } 0.0005 & \left[\begin{array}{ll} 7.96 & 0.9009 \\ 0.007\left[\begin{array}{ll} 7.957 & x \\ 7.950 & 0.9004 \end{array}\right]d & \end{array}\right] \text{ د عددونو توپیر } 0.01 \end{array}$$

$$\frac{d}{0.0005} = \frac{0.007}{0.01} \Rightarrow$$

$$d = 0.0005\frac{0.007}{0.01} = 0.00035 \approx 0.0004$$

اوس د d قیمت د کوچني عدد له مانتیس سره جمع کوو: $0.9004 + 0.0004 = 0.9008$

په پای کې په لاس راځي چې:

$$\log 0.0007957 = 0.9008 + (-4) = \bar{4}.9008$$

دریم مثال: 4.5544 عدد انتي لوګاریتم پیدا کړئ.

حل: که چیرې $anti\log 4.5544 = x$ وضع شي، نو باید x پیداکړو، له پورتني اړیکې څخه داسې پایله په لاس راځي.

$$\log x = 4.5544 = 4 + 0.5544$$

$$\log x = \log(t \cdot 10^4) = \log t + 4$$

د 4.5544 عدد په جدول کې نشته، خو د 0.5539 او 0.5551 عددونه په جدول کې شته، انتي‌لوګاریتم یې پیدا کوو، ددغه عددونو په مرسته د x قیمت د انټرپولیشن په طریقه پیدا کوو، د عددونو تفاضل لکه په تیرو مثالونوکې په لاس راوړو او تناسب یې د تیرپه شان تشکیلوو.

$$\begin{array}{ll} & \text{عددونه} \qquad\qquad \text{مانتیسونه} \\ \text{د مانتیسونو توپیر } 0.0012 & \left[\begin{array}{ll} 3.59 & 0.5551 \\ d\left[\begin{array}{ll} t & 0.5544 \\ 3.58 & 0.5539 \end{array}\right]0.0005 & \end{array}\right] \text{ د عددونو توپیر } 0.01 \end{array}$$

$$\frac{d}{0.01} = \frac{0.0005}{0.0012}$$

$$d = 0.01 \cdot \frac{0.0005}{0.0012} = \frac{0.000005}{0.0012} = 0.0041667$$

$$d = 0.0042$$

(c) ketabton.com: The Digital Library

د t د قیمت پیدا کولو لپاره د d قیمت له کوچني عدد سره جمع کوو.

$$t = 3.58 + d = 3.58 + 0.0042$$
$$= 3.5842$$
$$\log x = \log(3.5842 \cdot 10^4)$$
$$\log x = \log 35842$$

هغه وخت چې ددوو عددونو لوګاریتمونه سره مساوي وي، خپله عددونه په خپل منځ کې سره مساوي دي، نو:

$$x = 35842$$

پوښتنې

په لاندې اړیکو کې د x او z قیمتونه پیدا کړئ.

$a)\quad z = \log 0.001582 \qquad b)\quad x = \log 6.289$

(c) ketabton.com: The Digital Library

د لوګاریتمي او اکسپوننشیل معادلو حل

Exponential and logarithmic equations

آیا تر اوسه مود $5^x = 5^{\frac{1}{2}x-2}$ او $\log_2(x^2-1)=3$ معادلو د حل په اړه فکر کړی دی؟

د x په کومو قیمتونو پورتني مساوات سم دی؟

څرنګه کولای شو په دغه ډول معادلاتو کې د x مجهول قیمت وټاکو.

$$\log_2(x^2-1)=3$$

$$5^x = 5^{\frac{1}{2}x-2}$$

تعریف

هغه معادلې چې توانونه یې مجهول وي، داکسپوننشیل معادلو په نامه یادیږي، د مجهول د پیدا کولو لپاره که چیرې وکړای شو، د دواړو خواوو قاعدې سره مساوي کړو، نو د طاقت د قوانینو له مخې، چې قاعدې مساوي وي، نو توانونه یې هم یو له بل سره مساوي دي.

لومړی مثال: که $2^{x-1}=32$ وي، د x قیمت په لاس راوړئ.

حل: د مساواتو د دواړو خوا وو قاعدې سره مساوي کوو.

$$2^{x-1}=32 \Rightarrow 2^{x-1}=2^5 \Rightarrow x-1=5 \quad , \quad x=6$$

دویم مثال: د $8^{3x-1}=2^4$ اکسپوننشیل معادله حل او وازموئ.

حل:

$$8^{3x-1}=2^4$$

$$(2^3)^{3x-1}=2^{3(3x-1)}=2^4$$

څرنګه چې قاعدې یو له بل سره مساوی دي، نو توانونه یې هم مساوی دي؛ نو لیکو:

$$3(3x-1)=4$$

$$9x-3=4 \Rightarrow 9x=4+3$$

$$9x=7 \Rightarrow x=\frac{7}{9}$$

(c) ketabton.com: The Digital Library

آزمونه:

$$8^{3\frac{7}{9}-1} = 2^4$$

$$8^{\frac{7}{3}-1} = 2^4$$

$$8^{\frac{7-3}{3}} = 2^4 \quad \Rightarrow 8^{\frac{4}{3}} = 2^4 \quad \Rightarrow (2^3)^{\frac{4}{3}} = 2^4 \quad \Rightarrow 2^4 = 2^4$$

فعالیت

- د $16^{x+1} = 64^{x-2}$ اکسپوننشیل معادله کې د x قیمت پیدا کړئ.

لوګاریتمي معادلې:

هغه لوګاریتمي افادې چې په هغوی کې متحول او یا مجهول شتون ولري، د لوګاریتمي معادلو په نامه یادیږي. له یوې لوګاریتمي معادلې څخه د مجهول قیمت پیدا کولو لپاره لومړی معادله د لوګاریتم د قوانینو له مخې ساده کوو، وروسته یې د الجبري قوانینو او یا له اکسپوننشیل معادلو څخه په کار اخیستنې سره د مجهول یا متحول قیمت په لاس راوړو.

لاندې مثالونه د لوګاریتمي معادلو بېلګې دي چې د مختلفو قوانینو له مخې د مجهول قیمت محاسبه شوی دی.

لومړی مثال: له لاندې لوګاریتمي معادلې څخه د x قیمت په لاس راوړئ.

حل:

$$\log_2(x^2-1) = 3$$

پورته لوګاریتمي شکل داسې لیکو :

$$x^2 - 1 = 2^3$$

$$x^2 = 1 + 8 = 9$$

$$x^2 = 9 \Rightarrow \sqrt{x^2} = \pm\sqrt{9} \quad , \qquad x = \pm 3$$

(c) ketabton.com: The Digital Library

دویم مثال: په $\log_3(x+2)=2\log_3 9$ لوګاریتمي معادله کې د x قیمت پیدا کړئ.

حل:

$$\log_3(x+2)=2\log_3 9$$
$$\log_3(x+2)=\log_3 9^2$$

څرنګه چې د لوګاریتمونو قاعدې سره مساوي دي، نوعددونه هم یوله بل سره مساوي دي.

$$x+2=9^2 \Rightarrow x=81-2$$
$$x=79$$

دریم مثال: په $\log_{\sqrt{5}} x-\log_{\sqrt{5}} 3-\log_{\sqrt{5}} 5+\log_{\sqrt{5}} 4=0$ لوګاریتمي معادله کې د x قیمت په لاس راوړئ.

حل: د دوو عددونو د لوګاریتم د ضرب او وېش په کارولو سره پورتنی معادله په لاندې ډول لیکو :

$$\log_{\sqrt{5}} x=\log_{\sqrt{5}} 3+\log_{\sqrt{5}} 5-\log_{\sqrt{5}} 4=\log_{\sqrt{5}}\frac{3\cdot 5}{4}=\log_{\sqrt{5}}\frac{15}{4} \quad \Rightarrow \quad x=\frac{15}{4}$$

څلورم مثال: په $\log_3(3^{2x}+2)=x+1$ معادله کې د x قیمت محاسبه کړئ.

حل:

$$\log_3(3^{2x}+2)=x+1 \Rightarrow 3^{2x}+2=3^{x+1}$$
$$3^{2x}-3^{x+1}+2=0 \Rightarrow 3^{2x}-3\cdot 3^x+2=0$$
$$(3^x)^2-3\cdot 3^x+2=0$$

که $3^x=t$ وضع کړو،نو:

$$t^2-3t+2=0 \Rightarrow (t-1)(t-2)=0$$
$$t_1=1 \quad , \quad t_2=2$$

$$3^x=t_1=1 \Rightarrow 3^x=3^0 \Rightarrow x_1=0$$
$$3^x=t_2=2 \Rightarrow \log_3 2=x \Rightarrow x_2=\log_3 2$$

پنځم مثال: په لاندې لوګاریتمي معادله کې د x قیمت محاسبه کړئ.

$$\log(x^2+36)-2\log(-x)=1$$

(c) ketabton.com: The Digital Library

حل:

$$\log(x^2+36)-\log(-x)^2=1$$

$$\log\frac{x^2+36}{x^2}=\log 10 \Rightarrow \frac{x^2+36}{x^2}=10$$

$$x^2+36=10x^2 \Rightarrow 10x^2-x^2-36=0$$

$$9x^2=36 \Rightarrow x^2=4$$

$$x_{1,2}=\pm 2 \quad , \quad x_1=2 \quad , \quad x_2=-2$$

پوښتنې

په لاندې لوګاریتمي او اکسپوننشیل معادلو کې د x قیمت په لاس راوړئ.

$a)\quad (11)^{3x-1}=11$

$b)\quad 7^{2x-1}=3^{x+3}$

$c)\quad \log\sqrt{x}+3=4$

$d)\quad \log_5\frac{x-1}{x-2}=2$

(c) ketabton.com: The Digital Library

دریاضیکی عملیوپه سرته رسولوکې له لوګاریتم څخه کار اخېستنه

آیا کولای شو د اعشاری عددونو عملیې لکه ضرب، تقسیم، توان او جذر د لوګاریتم په کارولو سره په اسانه سرته ورسوو.

$$\left.\begin{array}{l}\dfrac{28.8}{78.8}\\ 3.17\cdot 88.2\end{array}\right\}=?$$

د ضرب حاصل پیدا کول د لوګاریتم په مرسته: کولای شو ددوو یا څو عددونو د ضرب حاصل، د لوګاریتم د لاندې قانون له مخې پیدا کړو: $\log(M\cdot N)=\log M+\log N$

لومړي مثال: غواړو چې د $3.17\cdot 88.2$ عددونو د ضرب حاصل د لوګاریتم په مرسته پیدا کړو.

حل: د ضرب د قانون په اساس لیکلای شو:

$$\log(3.17\cdot 88.2)=\log 3.17+\log 88.2$$
$$=0.5011+1.9455=2.4466$$

لیدل کېږي چې د 0.4466 مانتیس عدد په جدول کې نشته، خود 0.4456 او 0.4472 مانتیسونو عددونه په جدول کې شته.

له جدول څخه لیدل کېږي چې:

$$anti\log 0.4456=2.79$$
$$anti\log 0.4472=2.80$$

	عددونه	مانتیسونه	
	2.79	0.4456	
0.01 د عددونو توپیر	d t	0.4466	0.0006 د مانتیسونو توپیر 0.0016
	2.80	0.4472	

$$\frac{d}{0.01}=\frac{0.0006}{0.0016}\Rightarrow d=\frac{0.0006\cdot 0.01}{0.0016}=\frac{0.00006}{0.0016}$$
$$d=0.00375$$

(c) ketabton.com: The Digital Library

د d قیمت له کوچني عدد سره جمع کوو:

$$t = 2.79 + 0.00375 = 2.79375$$

$$\log x = \log(2.79375 \cdot 10^2) \Rightarrow x = 297.375$$

په داسې حال کې چې $anti\log 2.4466 = 297.375$ دی، نو: $3.17 \cdot 88.2 = 297.375$

آیا پوهیږی؟

ددوو یا څو عددونو د ضرب لپاره لومړی د لوګاریتم د جمعې حاصل پیدا کوو ، وروسته یې انتي لوګاریتم په لاس راوړو چې دغه انتي لوګاریتم د نوموړو عددونو د ضرب حاصل تشکیلوي.

فعالیت

- د $74.2 \cdot 62$ د ضرب حاصل د لوګاریتم په واسطه پیدا کړئ.

د خارج قسمت پیدا کول د لوګاریتم په مرسته:

کولای شو د لوګاریتم له څلورم قانون څخه په کار اخیستنې سره ، د دوو اعشاري عددونو دتقسیم حاصل په لاس راوړو یعنې : $\log \frac{M}{N} = \log M - \log N$

مثال: غواړو د $\frac{8750}{3.49}$ خارج قسمت د لوګاریتم پواسطه پیداکړو.

حل: $\log \frac{8750}{3.49} = \log 8750 - \log 3.49$

د لوګاریتم له جدول څخه لروچې:

$$\log 8750 = 3.9420$$

$$\log 3.49 = 0.5428$$

$$\log 8750 - \log 3.49 = 3.9420 - 0.5428 = 3.3992$$

$$anti\log 3.3992 = 2507$$

$$\frac{8750}{3.49} = 2507$$

(c) ketabton.com: The Digital Library

یادونه: ددوو عددونو د خارج قسمت د حاصل پیداکولو لپاره لومړی دمقسوم له لوگاریتم څخه د مقسوم علیه لوگاریتم کموو، وروسته ددغه تفاوت انتي لوگاریتم په لاس راوړو چی داد مطلوب خارج قسمت حاصل دی.

فعالیت

- د $\frac{374}{16.2}$ حاصل د لوگاریتم په مرسته په لاس راوړئ.

د لوگاریتم په واسطه د توان لرونکي عدد محاسبه:

د هغو توان لرونکوعددونومحاسبه چې توانونه یې تام اویاکسرونه وي، د لوگاریتم له پنځم قانون څخه کار اخلو یعنې $\log M^n = n \log M$

مثال: غواړو چې د $(1.05)^6$ عدد محاسبه کړو.

حل:

$$\log(1.05)^6 = 6\log 1.05 = 6(0.0212)$$
$$= 0.1272$$

بناپردی $anti\log 0.1272 = 1.340$

په لنډ ډول ویلای شوچې: دیوه توان لرونکي عدد قیمت پیداکولو لپاره لومړی د عدد توان په لوگاریتم کې ضربوو، ددغه حاصل ضرب انتي لوگاریتم د توان لرونکي عدد قیمت دی.

فعالیت

- د $(694)^{\frac{2}{3}}$ عدد قیمت د لوگاریتم په واسطه پیداکړئ.

(c) ketabton.com: The Digital Library

پوښتنې

1. لاندې د ضرب حاصل د لوګاریتم په واسطه محاسبه کړئ.

$$0.097 \cdot 7.78 = ?$$

2. لاندې د تقسیم حاصل د لوګاریتم په واسطه حساب کړئ.

$a)\quad \frac{8}{737} = ?$ $\qquad b)\quad \frac{32.2}{25.1} = ?$

3. لاندې توان لرونکي عدد دلوګاریتم په واسطه محاسبه کړئ.

$$(964)^{\frac{2}{3}} = ?$$

(c) ketabton.com: The Digital Library

د څپرکي مهم ټکي

اکسپوننشیل تابع: که a یو مثبت عدد او $a \neq 1$ وي، نو د $f(x) = a^x$ تابع اکسپوننشیل تابع د a په قاعده نومیږي.

د اکسپوننشیل تابع خاصیتونه:

- د اکسپوننشیل تابع د تعریف ناحیه حقیقي عددونه او دقیمتونو ناحیه یې مثبت حقیقي عددونه دي.
- د هر $x_1 \neq x_2$ لپاره $f(x_1) \neq f(x_2)$ دی.
- د اکسپوننشیل تابع گراف چې $a \neq 1$ وي، منحني یې د $(0،1)$ له ټکي څخه تیریږي.
- د اکسپوننشیل تابع گراف نظر y محور ته متناظر واقع دی.
- هره اکسپوننشیل تابع معکوس لري چې معکوس تابع یې $Log_a x$ دی.

لوگاریتمي تابع: $y = \log_a x$ چې د $y = a^x$ اکسپوننشیل تابع معکوس دی، د لوگاریتمي تابع په نامه یادیږي.

دلوگاریتمي تابع خواص

- دلوگاریتمي تابع د قیمتونو ساحه مثبت حقیقي عددونه تشکیلوي.
- د لوگاریتمي تابع گراف په قایمو مختصاتو کې د $(1،0)$ له ټکي څخه تیریږي.
- د هر $x_1 \neq x_2$ لپاره تابع $f(x_1) \neq f(x_2)$ دی.
- د قایمو مختصاتو په سیستم کې د هرې لوگاریتمي تابع $f(x) = \log_a x$ مجانب، د y محور دی.

د لوگاریتم قوانین:

- لومړی قانون $\log_a a = 1$
- دویم قانون $\log_a 1 = 0$
- دریم قانون $\log_a (x.y) = \log_a x + \log_a y$
- څلورم قانون $\log_a \frac{x}{y} = \log_a x - \log_a y$
- پنځم قانون $\log_a x^n = n \log_a x$
- شپږم قانون $\log_a M = \frac{1}{\log_M a}$
- اووم قانون $\frac{\log_a M}{\log_a b} = \log_b M$
- اتم قانون $\log_{a^n} x = \frac{1}{n} \log_a x$

(c) ketabton.com: The Digital Library

د لوګاریتم ډولونه:

معمولي لوګاریتم هغه لوګاریتم چې قاعده یې 10 وي، معمولي لوګاریتم یا اعشاري (Brigys) لوګاریتم بلل کیږي چې د (log) په سمبول سره ښودل کیږي.

طبیعي لوګاریتم هغه لوګاریتم چې قاعده یې e وي، د طبیعي لوګاریتم په نامه یادیږي، چې طبیعي لوګاریتم د ln په سمبول ښودل کیږي یعنې $\log_e x = \ln x$

کرکټرستیک او مانتیس

کرکټرستیک که چیرې $\log x = n + \log S$ وي داسي چې $1 \le S < 10$ او n یو تام عدد دی n د مشخصې یا کرکټرستیک په نامه یادیږي چې د عدد د رقمونو له مخې ټاکل کیږي.

مانتیس: د $(\log S)$ اعشاري برخه د مانتیس په نامه یادیږي چې د جدول له مخې ټاکل کیږي، مانتیس یو مثبت عدد د صفر او یوه ترمنځ دی.

انتي لوګاریتم (antilogarithm): که $\log_a y = x$ وي، نو y د x د لوګاریتم انتي لوګاریتم دی یعنې $y = anti \log x$

خطي انټرپولیشن: که یو نامعلوم عدد ددوو معلومو عددونو په منځ کې واقع وي او د معلومو عددونو په مرسته نامعلوم عدد پیدا کړو، پدې صورت کې دا طریقه د خطي انترپولیشن په نامه یادیږي.

اکسپوننشیل او لوګاریتمی معادلې

- **اکسپوننشیل معادلې** هغه معادلې چې په هغې کې د حدونو، توانونه مجهول وي، د اکسپوننشیل معادلې په نامه یادیږي، د مجهول د پیدا کولو لپاره د طاقت له قوانینو څخه ګټه اخلو.
- **لوګاریتمي معادلې** هغه لوګاریتمي مساوات چې په هغوی کې مجهول موجودوي، د لوګاریتمي معادلو په نامه یادیږي.

(c) ketabton.com: The Digital Library

د څپرکي پوښتنې

لاندې پوښتنې په غور ولولئ، د هرې پوښتنې لپاره څلور ځوابونه ورکړل شوي، سم ځواب يې پيدا اوله هغه څخه کړئ تاو کړئ.

1. $\log_{\sqrt{2}}(\frac{1}{4})$ مساوي له څو سره دی؟

$a)\ 4 \qquad b)\ -4 \qquad c)\ 3 \qquad d)\ -3$

2. د $\log_b \sqrt[4]{81} = \frac{1}{4}$ اړيکه کې د b قيمت عبارت دی له:

$a)\ \frac{1}{4} \qquad b)\ 81 \qquad c)\ \sqrt{81} \qquad d)\ -4$

3. د $\log_3 81 - \log 0.01$ افادې قيمت په لاس راوړئ.

$a)\ 0 \qquad b)\ 4 \qquad c)\ 8 \qquad d)\ 9$

4. د x قيمت په $\log 81 - \log 2x = \log 3$ افاده کې مساوي له څو سره دی.

$a)\ 2 \qquad b)\ 3 \qquad c)\ 4 \qquad d)\ 5$

5. $\log_2 16 = ?$

$a)\ 4 \qquad b)\ 3 \qquad c)\ 5 \qquad d)\ -4$

6. $\log_{\frac{1}{5}} 125$

$a)\ 3 \qquad b)\ -3 \qquad c)\ 4 \qquad d)\ 5$

7. د $\log_{\frac{1}{2}} \frac{1}{2}$ قيمت عبارت دی له :

$a)\ \frac{1}{2} \qquad b)\ -\frac{1}{2} \qquad c)\ 1 \qquad d)\ -1$

8. د x قيمت د $3^{x-1} = 9$ په معادله کې عبارت دی له :

$a)\ x=-3 \qquad b)\ x=9 \qquad c)\ x=-9 \qquad d)\ x=3$

9. د $\log 234.21$ مشخصه ياکرکټرستيک عبارت دی له:

$a)\ 0 \qquad b)\ 1 \qquad c)\ 2 \qquad d)\ 3$

10. د يوه عدد دلوګاريتم معکوس عبارت دی له:

$a)\ \log_a m = \frac{1}{\log_a m} \qquad b)\ \log_a m = -\frac{1}{\log_a m} \qquad c)\ \log_a m = \frac{1}{\log_m a} \qquad d)$ هيڅ يو

(c) ketabton.com: The Digital Library

1. په لاندې معادلوکې د x قیمت پیدا کړئ

$a)\ 3^x = 3^{3x+2}$ $\quad b)\ 3^{2x} = 9^{4x-1}$

$c)\ \log_3(x+2) = 2\log_3 9$ $\quad d)\ 16^{x+1} = 64^{x-2}b$

$e)\ 15^{2x-1} = 7^{x+1}$ $\quad f)\ \log\sqrt{x+1} = 1 - \frac{1}{2}\log x$

$g)\ \log(4x-3) = 2 - \log 20$ $\quad h)\ \log_5(x-1) - \log_5(x-2) = \log_5 2$

2- لاندې لوګاریتمي افادې د لوګاریتم د قوانینو په کارولو سره ساده کړئ.

$a)\ \log_8 3\sqrt{4} = ?$ $\quad b)\ \log_3 \frac{1}{243} = ?$

$c)\ \log_{10} \sqrt[4]{100} = ?$ $\quad d)\ \log(\frac{8}{\sqrt{128}}) = ?$ $\quad e)\ \log_{10} \frac{\sqrt[3]{10}}{0.1} = ?$

3. لاندې لوګاریتمونه محاسبه کړئ.

$a)\ \log_8 \sqrt[3]{4} = ?$ $\quad b)\ \log_3 \frac{1}{243} = ?$

$c)\ \log_{10} \sqrt[4]{100} = ?$ $\quad d)\ \log_{10} \frac{\sqrt[3]{10}}{0.1} = ?$ $\quad e)\ \log \frac{8}{\sqrt{128}} = ?$

4. لاندې انتي لوګاریتمونه پیدا کړئ.

$a)\ 1.7300$ $\quad b)\ 0.8954$ $\quad c)\ 4.5682$ $\quad d)\ \bar{2}.1987$

5. دلاندې هر عدد لوګاریتم حساب کړئ.

$a)\ 89500$ $\quad b)\ 91$ $\quad c)\ 3065.3$ $\quad d)\ \log 0.002$

6. د لوګاریتم په مرسته لاندې حاصل ضرب پیدا کړئ.

$a)\ 2.01 \cdot 52.9$ $\quad b)\ (0.0062)(-34.8)$

7. د لاندې تقسیم حاصل د لوګاریتم په مرسته پیدا کړئ.

$a)\ 0.888 \div 256$ $\quad b)\ 17.3 \div 7.47$

8. د لاندی توان لرونکو عددونو قیمتونه د لوګاریتم په مرسته پیدا کړئ.

$a)\ (7.42)^3$ $\quad b)\ (-84.7)^2$ $\quad c)\ \sqrt{418}$ $\quad d)\ \sqrt{0.21}$

(c) ketabton.com: The Digital Library

د لوګاریتم جدول چې مانتیس یې څلور اعشاري رقمونه لري

No.	0	1	2	3	4	5	6	7	8	9
1.0	0000	0043	0086	0128	0170	0212	0253	0294	0334	0374
1.1	0414	0453	0492	0531	0569	0607	0645	0682	0719	0755
1.2	0792	0828	0864	0899	0934	0969	1004	1038	1072	1106
1.3	1139	1173	1206	1239	1271	1303	1335	1367	1399	1430
1.4	1461	1492	1523	1553	1584	1614	1644	1673	1703	1732
1.5	1761	1790	1818	1847	1875	1903	1931	1959	1987	2014
1.6	2041	2068	2095	2122	2148	2175	2201	2227	2253	2279
1.7	2304	2330	2355	2380	2405	2430	2455	2480	2504	2529
1.8	2553	2577	2601	2625	2648	2672	2695	2718	2742	2765
1.9	2788	2810	2833	2856	2878	2900	2923	2945	2967	2989
2.0	3010	3032	3054	3075	3096	3118	3139	3160	3181	3201
2.1	3222	3243	3263	3284	3304	3324	3345	3365	3385	3404
2.2	3424	3444	3464	3483	3502	3522	3541	3560	3579	3598
2.3	3617	3636	3655	3674	3692	3711	3729	3747	3766	3784
2.4	3802	3820	3838	3856	3874	3892	3909	3927	3945	3962
2.5	3979	3997	4014	4031	4048	4065	4082	4099	4116	4133
2.6	4150	4166	4183	4200	4216	4232	4249	4265	4281	4298
2.7	4314	4330	4346	4362	4378	4393	4409	4425	4440	4456
2.8	4472	4487	4502	4518	4533	4548	4564	4579	4594	4609
2.9	4624	4639	4654	4669	4683	4698	4713	4728	4742	4757
3.0	4771	4786	4800	4814	4829	4843	4857	4871	4886	4900
3.1	4914	4928	4942	4955	4969	4983	4997	5011	5024	5038
3.2	5051	5065	5079	5092	5105	5119	5132	5145	5159	5172
3.3	5185	5198	5211	5224	5237	5250	5263	5276	5289	5302
3.4	5315	5328	5340	5353	5366	5378	5391	5403	5416	5428
3.5	5441	5453	5465	5478	5490	5502	5514	5527	5539	5551
3.6	5563	5575	5587	5599	5611	5623	5635	5647	5658	5670
3.7	5682	5694	5705	5717	5729	5740	5752	5763	5775	5786
3.8	5798	5809	5821	5832	5843	5855	5866	5877	5888	5899
3.9	5911	5922	5933	5944	5955	5966	5977	5988	5999	6010
4.0	6021	6031	6042	6053	6064	6075	6085	6096	6107	6117
4.1	6128	6138	6149	6160	6170	6180	6191	6201	6212	6222
4.2	6232	6243	6253	6263	6274	6284	6294	6304	6314	6325
4.3	6335	6345	6355	6365	6375	6385	6395	6405	6415	6425
4.4	6435	6444	6454	6464	6474	6484	6493	6503	6513	6522
4.5	6532	6542	6551	6561	6571	6580	6590	6599	6609	6618
4.6	6628	6637	6646	6656	6665	6675	6684	6693	6702	6712
4.7	6721	6730	6739	6749	6758	6767	6776	6785	6794	6803
4.8	6812	6821	6830	6839	6848	6857	6866	6875	6884	6893
4.9	6902	6911	6920	6928	6937	6946	6955	6964	6972	6981
5.0	6990	6998	7007	7016	7024	7033	7042	7050	7059	7067
5.1	7076	7084	7093	7101	7110	7118	7126	7135	7143	7152
5.2	7160	7168	7177	7185	7193	7202	7210	7218	7226	7235
5.3	7243	7251	7259	7267	7275	7284	7292	7300	7308	7316
5.4	7324	7332	7340	7348	7356	7364	7372	7380	7388	7396

(c) ketabton.com: The Digital Library

No.	0	1	2	3	4	5	6	7	8	9
5.5	7404	7412	7419	7427	7435	7443	7451	7459	7466	7474
5.6	7482	7490	7497	7505	7513	7520	7528	7536	7543	7551
5.7	7559	7566	7574	7582	7589	7597	7604	7612	7619	7627
5.8	7634	7642	7649	7657	7664	7672	7679	7686	7694	7701
5.9	7709	7716	7723	7731	7738	7745	7752	7760	7767	7774
6.0	7782	7789	7796	7803	7810	7818	7825	7832	7839	7846
6.1	7853	7860	7868	7875	7882	7889	7896	7903	7910	7917
6.2	7924	7931	7938	7945	7952	7959	7966	7973	7980	7987
6.3	7993	8000	8007	8014	8021	8028	8035	8041	8048	8055
6.4	8062	8069	8075	8082	8089	8096	8102	8109	8116	8122
6.5	8129	8136	8142	8149	8156	8162	8169	8176	8182	8189
6.6	8195	8202	8209	8215	8222	8228	8235	8241	8248	8254
6.7	8261	8267	8274	8280	8287	8293	8299	8306	8312	8319
6.8	8325	8331	8338	8344	8351	8357	8363	8370	8376	8382
6.9	8388	8395	8401	8407	8414	8420	8426	8432	8439	8445
7.0	8451	8457	8463	8470	8476	8482	8488	8494	8500	8506
7.1	8513	8519	8525	8531	8537	8543	8549	8555	8561	8567
7.2	8573	8579	8585	8591	8597	8603	8609	8615	8621	8627
7.3	8633	8639	8645	8651	8657	8663	8669	8675	8681	8686
7.4	8692	8698	8704	8710	8716	8722	8727	8733	8739	8745
7.5	8751	8756	8762	8768	8774	8779	8785	8791	8797	8802
7.6	8808	8814	8820	8825	8831	8837	8842	8848	8854	8859
7.7	8865	8871	8876	8882	8887	8893	8899	8904	8910	8915
7.8	8921	8927	8932	8938	8943	8949	8954	8960	8965	8971
7.9	8976	8982	8987	8993	8998	9004	9009	9015	9020	9025
8.0	9031	9036	9042	9047	9053	9058	9063	9069	9074	9079
8.1	9085	9090	9096	9101	9106	9112	9117	9122	9128	9133
8.2	9138	9143	9149	9154	9159	9165	9170	9175	9180	9186
8.3	9191	9196	9201	9206	9212	9217	9222	9227	9232	9238
8.4	9243	9248	9253	9258	9263	9269	9274	9279	9284	9289
8.5	9294	9299	9304	9309	9315	9320	9325	9330	9335	9340
8.6	9345	9350	9355	9360	9365	9370	9375	9380	9385	9390
8.7	9395	9400	9405	9410	9415	9420	9425	9430	9435	9440
8.8	9445	9450	9455	9460	9465	9469	9474	9479	9484	9489
8.9	9494	9499	9504	9509	9513	9518	9523	9528	9533	9538
9.0	9542	9547	9552	9557	9562	9566	9571	9576	9581	9586
9.1	9590	9595	9600	9605	9609	9614	9619	9624	9628	9633
9.2	9638	9643	9647	9652	9657	9661	9666	9671	9675	9680
9.3	9685	9689	9694	9699	9703	9708	9713	9717	9722	9727
9.4	9731	9736	9741	9745	9750	9754	9759	9763	9768	9773
9.5	9777	9782	9786	9791	9795	9800	9805	9809	9814	9818
9.6	9823	9827	9832	9836	9841	9845	9850	9854	9859	9863
9.7	9868	9872	9877	9881	9886	9890	9894	9899	9903	9908
9.8	9912	9917	9921	9926	9930	9934	9939	9943	9948	9952
9.9	9956	9961	9965	9969	9974	9978	9983	9987	9991	9996

(c) ketabton.com: The Digital Library

شپرم ژپرکی

متریکسونه

(c) ketabton.com: The Digital Library

(c) ketabton.com: The Digital Library

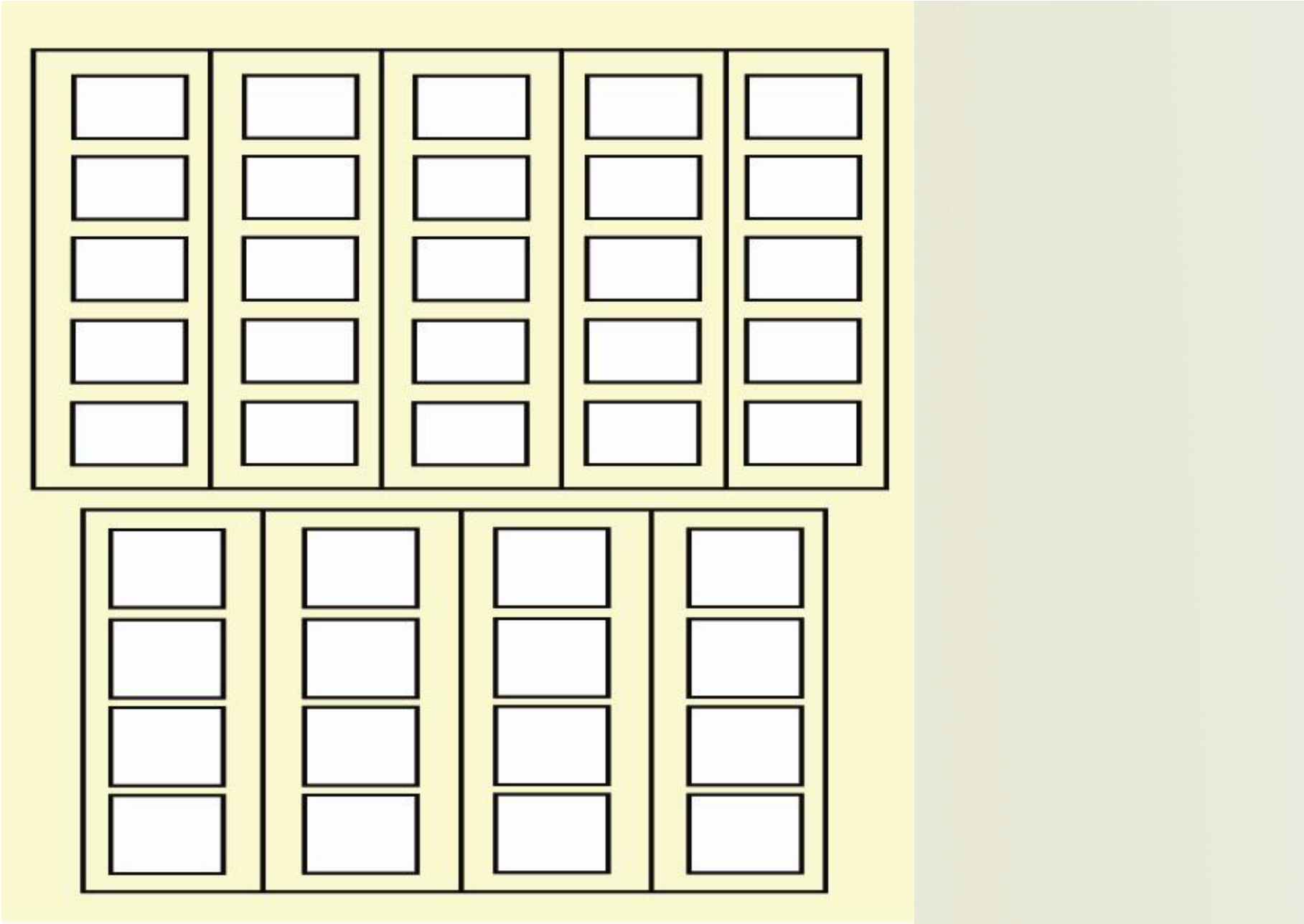

متریکسونه

Matrixes

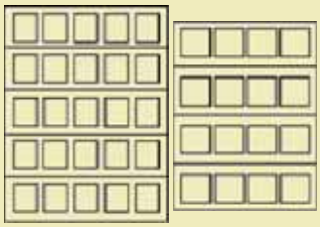

د څو پوړیزې ودانۍ تصویر په پام کې نیسو، هره ودانۍ څو پوړه لري، په مخامخ شکل کې وینو چې د لوېې ودانۍ د کړکیو شمېر $5 \cdot 5 = 25$ دی، د کوچنۍ ودانۍ د هر پوړ کړکۍ وشمېرئ.

فعا لیت

- د قایمو مختصاتو په سیستم کې د $M(x, y)$ ټکی وټاکئ.
- د M ټکی متناظر یعنې $M'(x', y')$ نظر x محور ته وټاکئ.
- د M او M' مختصاتو تر منځ اړیکې ولیکئ.
- پورتنۍ اړیکې د ضریبو-نو په څېر ولیکئ.
- د پورتنې فعالیت ټول مراحل، د p او د هغه متناظر p' ، نظر y محورته S او د هغه متناظر S' نظر د وضعیه کمیاتو مبدأ ته سرته ورسوئ.

د پورتنې فعالیت له اجراء څخه وروسته لاندې پایله لیکلای شو:

$$\begin{cases} x = x' \\ -y = y' \end{cases} \Rightarrow \begin{cases} 1x + 0y = x' \\ 0x - 1y = y' \end{cases}$$

$$\begin{pmatrix} 1 & 0 \\ 0 & -1 \end{pmatrix} \overset{M}{\begin{pmatrix} x \\ y \end{pmatrix}} = \overset{M'}{\begin{pmatrix} x' \\ y' \end{pmatrix}}$$

په دې معنی چې د M ټکی د $\begin{pmatrix} 1 & 0 \\ 0 & -1 \end{pmatrix}$ په واسطه د M' په ټکي بدل او یا اوښتی دی.

پوهېږئ چې هر یود $\begin{pmatrix} x \\ y \end{pmatrix}$ او $\begin{pmatrix} x' \\ y' \end{pmatrix}$ د وضعیه کمیاتو په مستوي کې د یوه ټکي ستوني ښوونه ده.

او دغه جدول $\begin{pmatrix} 1 & 0 \\ 0 & -1 \end{pmatrix}$ یوه نوي وسیله ده چې د لومړي ځل لپاره تاسو له هغې سره مخامخ کېږئ.

(c) ketabton.com: The Digital Library

په همدې ډول: $\begin{pmatrix} 1 & 0 \\ 0 & -1 \end{pmatrix}$, $\begin{pmatrix} -1 & 0 \\ 0 & -1 \end{pmatrix}$ او $\begin{pmatrix} -1 & 0 \\ 0 & 1 \end{pmatrix}$ هر یو د p', p او s', s دتکویدل شوي وسیله ده.

لاندې هرې بوې وسیلې ته (چې دتکود بدلولو د بدلیدو دنده په غاړه لري) متریکس وایي.

$$\begin{pmatrix} 1 & 0 \\ 0 & -1 \end{pmatrix} , \quad \begin{pmatrix} -1 & 0 \\ 0 & 1 \end{pmatrix} , \quad \begin{pmatrix} -1 & 0 \\ 0 & -1 \end{pmatrix}$$

تعریف:د شیانو، عددونو یا تورو گېډئ چې په سطري او ستوني ډول، په یوه مستطیلي جدول کې ترتیب شي، د متریکس (Matrix) په نامه یادېږي.

د مستطیلي جدول هر عنصر د متریکس د عنصر په نامه یادېږي. لوی حروفونه د $A, B, C...$ متریکس ښیي او واړه حروفونه $a, b, c...$ د متریکس عناصر دي.

د عددونو هر یو لاندی جدول یو متریکس په گوته کوي.

$$A = \begin{pmatrix} 2 & -1 & 4 \\ -3 & 7 & 5 \\ -4 & 2 & 1 \end{pmatrix}$$

لومړی سطر
دویم سطر
دریم سطر

لومړی ستون
دویم ستون
دریم ستون

$$B = \begin{pmatrix} 1 \\ 2 \\ 3 \end{pmatrix}$$

لومړی سطر
دویم سطر
دریم سطر

$$C = \begin{pmatrix} 0 & \frac{4}{3} & 7 & -2 \end{pmatrix}$$

سطر

که چیري a د یوه متریکس په $i-$ام سطر او $j-$ام ستون کې ځای ولري، هغه د a_{ij} په شکل ښوول کېږي چې i او j طبیعي عددونه دي، په ترتیب سره د سطر او ستون له شمېر څخه ښکارندویي کوي.

$$i=1,2,3... \ , \ j=1,2,3...$$

$$A = \begin{pmatrix} a_{11} & a_{12} & a_{13}...a_{1n} \\ a_{21} & a_{22} & a_{23}...a_{2n} \\ a_{m1} & a_{m2} & a_{m3}...a_{mn} \end{pmatrix}$$

(c) ketabton.com: The Digital Library

د مټریکس مرتبه: که د A د مټریکس د سطرونو شمېر m او د ستونونو شمېر یې n وي، وایو چې د A مټریکس مرتبه د $m\times n$ څخه عبارت دی اوداسې ویل کېږي m په n کې مټریکس او لیکو $A=(a_{ij})_{m\times n}$ د هر مټریکس د سطرونو او ستونونو شمېر د همغه مټریکس مرتبه ښیي.

فعالیت

- د لاندې مټریکسونو مرتبه وټاکئ.

$$A=\begin{pmatrix} 2 & 3 \\ -1 & 5 \\ 1 & 2 \end{pmatrix} \qquad B=\begin{pmatrix} 1 \\ 3 \\ 5 \end{pmatrix} \qquad C=\begin{pmatrix} 2 & 3 & 4 \\ 1 & 5 & 6 \end{pmatrix} \qquad D=\begin{pmatrix} a & b \\ c & d \end{pmatrix}$$

پاملرنه وکړئ، هغه مټریکس چې یو سطر او یو ستون لري یعنې $A=(X)_{1\times1}$ ، نو د A مټریکس د هغه له داخلي عدد سره مساوي دی. $A=(7)_{1\times1}=7$

مثال: لاندې مټریکسونه د مستطیلي جدول په ډول ولیکئ.

$a)\quad (a_{ij})_{2\times2}=(i+j)_{2\times2} \qquad b)\quad (a_{ij})_{3\times2}=(i\cdot j)_{3\times2}$

حل: د پورتني هر مثال د حل لپاره لومړی د مټریکس عمومي شکل لیکو، د a جزء د مټریکس عمومي شکل 2×2 کې یو مټریکس دی.

$$\begin{pmatrix} a_{11} & a_{12} \\ a_{21} & a_{22} \end{pmatrix}$$

$a_{ij}=i+j$

$a_{11}=1+1=2\ ,\ a_{12}=1+2=3\ ,\ a_{21}=2+1=3\ ,\ a_{22}=2+2=4$

په پایله کې غوښتل شوی مټریکس عبارت دی له: $\begin{pmatrix} 2 & 3 \\ 3 & 4 \end{pmatrix}$

د b جزء): د b جزء د مټریکس عمومي شکل یو (3×2) کې مټریکس دی، یعنې 3 سطره او 2 ستونه لري.

$$\begin{pmatrix} a_{11} & a_{12} \\ a_{21} & a_{22} \\ a_{31} & a_{32} \end{pmatrix}$$

$a_{11}=1\cdot1=1\ ,\ a_{21}=2\cdot1=2\ ,\ a_{31}=3\cdot1=3$

$a_{12}=1\cdot2=2\ ,\ a_{22}=2\cdot2=4\ ,\ a_{32}=3\cdot2=6$

(c) ketabton.com: The Digital Library

په پایله کې غوښتل شوی متریکس عبارت دی له: $\begin{pmatrix} a_{11} & a_{12} \\ a_{21} & a_{22} \\ a_{31} & a_{32} \end{pmatrix} = \begin{pmatrix} 1 & 2 \\ 2 & 4 \\ 3 & 6 \end{pmatrix}$

دوه، هم مرتبه متریکسونه هغه وخت سره مساوي دي چې د هغوی هر عنصر یو په یو سره مساوي وي، مثلاً: $\begin{pmatrix} a & 2 \\ b & 3 \end{pmatrix} = \begin{pmatrix} -1 & 2 \\ 2 & 3 \end{pmatrix}$ هغه وخت یوله بل سره مساوي دي چې $a=-1$ او $b=2$ وي، آیا $(1 \quad 2)$ او $\begin{pmatrix} 1 \\ 2 \end{pmatrix}$ متریکسونه یوله بل سره مساوي دي اوکه نه؟ ولې؟

پوښتنې

1. د لاندې متریکسونو مرتبې ولیکئ.

$$A = \begin{pmatrix} 1 & 2 & 4 \\ 2 & 5 & 6 \\ 3 & 6 & 0 \end{pmatrix} \qquad B = \begin{pmatrix} 1 & 3 & 2 \\ -1 & 0 & 4 \end{pmatrix}$$

2. لاندې متریکسونه د مستطیلي جدول په شکل ولیکئ.

$a)\ (a_{ij})_{3\times3} = (2i+3j)_{3\times3} \qquad b)\ (a_{ij})_{2\times3} = (\frac{i}{j})_{2\times3}$

(c) ketabton.com: The Digital Library

د متریکسونو ډولونه

د متریکسونومخامخ شکلونه څو سطرونه او څوستونونه لري؟

آیاصفرونه دمتریکس عناصر کیدای شي؟

$$\begin{pmatrix}2\\3\\6\end{pmatrix}$$

$$(4 \quad 5 \quad 6)$$

$$\begin{pmatrix}0 & 0\\0 & 0\\0 & 0\end{pmatrix}$$

1. **سطري متریکس**(Row Matrix):هغه متریکس چې یوازې او یوازې یو سطر ولري، سطري متریکس یې بولي، مثلاً:

$$A=(4 \quad 5 \quad 9 \quad 0)_{1\times 4}$$

2. **ستوني متریکس** (Column Matrix): هغه متریکس دی چې یوازې یو ستون ولري، د ستوني متریکس په نامه یادیږي، مثلاً:

$$A=\begin{pmatrix}5\\3\\-2\end{pmatrix}_{3\times 1}$$

3. **صفري متریکس**(Null matrix): هغه متریکس چې ټول عناصریې صفرونه وي، له صفري متریکس څخه عبارت دی او د $0_{m\times n}$ په شکل یې ښیي.

$$0_{2\times 4}=\begin{pmatrix}0 & 0 & 0 & 0\\0 & 0 & 0 & 0\end{pmatrix}_{2\times 4} \qquad 0_{3\times 2}=\begin{pmatrix}0 & 0\\0 & 0\\0 & 0\end{pmatrix}_{3\times 2}$$

4. **مربعي متریکس**(Square Matrix): که چیري په یوه متریکس کې د سطرونو شمېر د ستونونو له شمېرسره برابر $(m=n)$ شي، د مربعي متریکس په نامه یادیږي، مثلاً:

$$A=\begin{pmatrix}1 & 3 & 4\\5 & 7 & 9\\-1 & 0 & 2\end{pmatrix}_{3\times 3} \quad , \quad m=n \Rightarrow 3=3$$

هر مربعي متریکس دوه قطرونه لري.

(c) ketabton.com: The Digital Library

هغه قطر چې عناصر يې $a_{11}, a_{22}, \dots, a_{nn}$ وي، اصلي قطر (Mean diagonal) او هغه قطر چې عناصر يې $a_{1n}, \dots, a_{n1}$ وي، فرعي قطر (Minor Diagonal) بلل کېږي.

اصلي قطر — فرعي قطر

$$\begin{pmatrix} a_{11} & a_{12} & \dots & a_{1n} \\ a_{21} & a_{22} & \dots & a_{2n} \\ \vdots & & & \\ a_{n1} & a_n & \dots & a_{nn} \end{pmatrix}$$

فرعي قطر — اصلي قطر

فعالیت

- داسې متريکسونه وليکئ چې مرتبې يې 1×3 , 4×1 وي، دا څه ډول متريکسونه دي؟

5. **قطري متريکس** (Diagonal Matrix): هغه متريکس چې ټول عناصر يې پرته له اصلي قطر څخه صفرونه وي، د قطري متريکس په نامه يادېږي.

$$B=\begin{pmatrix} 1 & 0 \\ 0 & 5 \end{pmatrix}_{2\times2} \quad , \quad A=\begin{pmatrix} 1 & 0 & 0 \\ 0 & 3 & 0 \\ 0 & 0 & 3 \end{pmatrix}_{3\times3}$$

6. **سکالر متريکس** (Scalar Matrix): هغه قطري متريکس چې د اصلي قطر عناصر يې سره مساوي وي، د سکالر متريکس په نامه يې يادوي، لکه:

$$A=\begin{pmatrix} K & 0 & 0 & \dots & 0 \\ 0 & K & 0 & \dots & 0 \\ 0 & 0 & K & \dots & 0 \\ \vdots & \vdots & \vdots & & \\ 0 & 0 & 0 & \dots & K \end{pmatrix}_{m\times n}$$

7. **واحد متريکس** (Unite Matrix): که چيرې په يو سکالر يا قطري متريکس کې د اصلي قطر ټول عناصر د (1) عدد وي، دغه ډول متريکس ته واحد متريکس وايي او په I_n سره ښوول کېږي.

$$I_2=\begin{pmatrix} 1 & 0 \\ 0 & 1 \end{pmatrix} \quad , \quad I_3=\begin{pmatrix} 1 & 0 & 0 \\ 0 & 1 & 0 \\ 0 & 0 & 1 \end{pmatrix} \quad , \quad I_n=\begin{pmatrix} 1 & 0 & 0\dots0 \\ 0 & 1 & 0\dots0 \\ 0 & 0 & 1\dots0 \\ \vdots & & \\ 0 & 0 & 0\dots1 \end{pmatrix}$$

(c) ketabton.com: The Digital Library

فعالیت

- یو د 3×3 مرتبې مټریکس ولیکئ چې د اصلي قطر ښکته ټول عناصر یې صفرونه وي.
- په همدې ډول یو د 3×3 مرتبې مټریکس ولیکئ چې د اصلي قطر پورتني عناصر یې ټول صفرونه وي.

له پورتني فعالیت څخه لاندې تعریف بیانېږي:

که چیرې په یوه مربعي مټریکس کې د اصلي قطر پورتني او یا ښکتني ټول عناصر یې صفرونه وي، په دغه صورت کې مټریکس د مثلثي مټریکس (Triangular matrix) په نامه یادېږي.

که چیرې د اصلي قطر پورتني ټول عناصر صفرونه وي، د پورتني مثلثي مټریکس (Upper triangular matrix) او که چېرې د اصلي قطر ښکتني ټول عناصر صفرونه وي، د ښکتني مثلثي مټریکس (lower triangular matrix) په نامه یادېږي.

په لاندې مثالونو کې A یو پورتنی مثلثي مټریکس او B ښکتنی مثلثي مټریکس دی.

$$A=\begin{pmatrix}1&0&0\\2&4&0\\3&7&9\end{pmatrix}\quad,\quad B=\begin{pmatrix}1&2&3\\0&7&9\\0&0&4\end{pmatrix}$$

متقابل (متضاد) مټریکس:

که چیرې د A متقابل مټریکس په $(-A)$ سره وښودل شي نو، دا هغه مټریکس دی چې هر عنصرد A د متناظر عنصر متضاد دی. که چېرې $A=(a_{ij})_{m\times n}$ یو مټریکس وي، نومتقابل(متضاد) مټریکس یې $(-A)$ په لاندې ډول تعریفېږي:

$$A=(a_{ij})_{m\times n}\overset{\text{متقابل}}{\Rightarrow}-A=(-a_{ij})_{m\times n}$$

لکه په لاندې مثال کې:

$$A=\begin{pmatrix}2&4&5\\-1&2&0\\2&-3&-4\end{pmatrix}\Rightarrow -A=\begin{pmatrix}-2&-4&-5\\1&-2&0\\-2&3&4\end{pmatrix}$$

(c) ketabton.com: The Digital Library

پوښتنې

1. لاندې مټریکسونه په پام کې ونیسئ، مرتبې او اړوند نومونه یې وټاکئ:

$a)\ A=\begin{pmatrix} 3 & 4 & -5 \\ 1 & -2 & 3 \\ 0 & 1 & 0 \end{pmatrix}$ $\quad b)\ B=\begin{pmatrix} 0 & 0 & 0 \\ 0 & 0 & 0 \\ 0 & 0 & 0 \end{pmatrix}$ $\quad c)\ C=\begin{pmatrix} 1 & 0 & 0 \\ 0 & 1 & 0 \\ 0 & 0 & 1 \end{pmatrix}$

$d)\ D=\begin{pmatrix} 3 & 0 & 0 \\ 0 & 3 & 0 \\ 0 & 0 & 3 \end{pmatrix}$ $\quad e)\ E=\begin{pmatrix} 5 & -6 & 7 & 8 \end{pmatrix}$ $\quad f)\ F=\begin{pmatrix} 1 & 2 \end{pmatrix}$

$g)\ G=\begin{pmatrix} 3 \\ 2 \\ -1 \\ 0 \end{pmatrix}$ $\quad h)\ H=\begin{pmatrix} 3 & -1 \\ -1 & 0 \end{pmatrix}$

(c) ketabton.com: The Digital Library

د متریکسونو جمع او تفریق

Addition and subtraction of Matrix

په مخامخ متریکسونو کې د هغوی د جمعې او تفریق په اړه د امکان په صورت کې څه ویلای شئ.

$$\left.\begin{array}{l} A+A= \\ A-A= \\ A+B= \\ A-B= \\ B+B= \\ B-B= \end{array}\right\} ?$$

1) **د متریکسونو جمع** :

که چیرې $A=(a_{ij})_{m\times n}$ او $B=(b_{ij})_{m\times n}$ دوه متریکسونه وي ،نو $A+B=C$ عبارت له هغه متریکس څخه دی چې د C_{ij} هر عنصر یې د a_{ij} او b_{ij} د جمعې له حاصل څخه لاس ته راغلي وي، یعنې د دوو متریکسونو جمع کول یوازې هغه وخت امکان لري چې د دواړو متریکسونو مرتبې سره مساوي وي. څرنګه چې C_{ij} د دوو حقیقي عددونو د جمعې حاصل دی، نو:

$$A_{m\times n}+B_{m\times n}=C_{m\times n}\Rightarrow (a_{ij})_{m\times n}+(b_{ij})_{m\times n}=(a_{ij}+b_{ij})_{m\times n}=(C_{ij})_{m\times n}$$

مثال:

$$A=\begin{pmatrix} 1 & 2 \\ -2 & 0 \\ 1 & 7 \end{pmatrix}_{3\times 2} \quad , \quad B=\begin{pmatrix} 3 & 2 \\ 1 & 2 \\ 0 & -4 \end{pmatrix}_{3\times 2}$$

$$A+B=\begin{pmatrix} 1 & 2 \\ -2 & 0 \\ 1 & 7 \end{pmatrix}+\begin{pmatrix} 3 & 2 \\ 1 & 2 \\ 0 & -4 \end{pmatrix}=\begin{pmatrix} 1+3 & 2+2 \\ -2+1 & 0+2 \\ 1+0 & 7+(-4) \end{pmatrix}=\begin{pmatrix} 4 & 4 \\ -1 & 2 \\ 1 & 3 \end{pmatrix}=C_{3\times 2}$$

2. **د متریکسونو تفریق**:

د جمعې عملیې ته ورته کولای شو، د دوو متریکسونو تفاضل یا د تفریق حاصل په لاس راوړو. که $A=(a_{ij})_{m\times n}$ او $B=(b_{ij})_{m\times n}$ وي، نو د تفریق حاصل یې په لاندې ډول په لاس راوړای شو:

$$A_{m\times n}-B_{m\times n}=(a_{ij})_{m\times n}-(b_{ij})_{m\times n}=(a_{ij}-b_{ij})_{m\times n}=(c_{ij})_{m\times n}=C_{m\times n}$$

فعالیت

- که $A=\begin{pmatrix} 2 & -1 \\ 3 & 1 \end{pmatrix}$ او $B=\begin{pmatrix} -2 & -1 \\ 3 & -4 \end{pmatrix}$ وي، $A-B$ په لاس راوړئ.

(c) ketabton.com: The Digital Library

د متړیکسونو د جمعې او تفریق خاصیتونه:

1. د متړیکسونو جمع کول دبدلون خاصیت لری، خو د متړیکسونو تفریق د بدلون خاصیت نه لري، یعنې:

$A+B=B+A$

$A-B\neq B-A$

2. د متریکسونو جمع او تفریق اتحادی خاصیت لری. $(A\pm B)\pm C=A\pm(B\pm C)$

3. د عینیت عنصر (Identity Element) د متړیکسونو په جمع کې صدق کوي ،خو د متړیکسونو په تفریق کې صدق نه کوي. $A+0=0+A=A$

لومړی مثال: که $A=\begin{pmatrix}1&2&3\\2&5&4\\6&0&1\end{pmatrix}$ او $B=\begin{pmatrix}11&1&5\\0&3&0\\2&5&6\end{pmatrix}$ راکړل شوی وي، نو $A-B$ په لاس راوړئ.

حل: څرنګه چې د دواړو متړیکسونو مرتبه سره برابره (3×3) ده، نو کولای شو د تفریق حاصل یې په لاس راوړو.

$$A-B=\begin{pmatrix}1&2&3\\2&5&4\\6&0&1\end{pmatrix}-\begin{pmatrix}11&1&5\\0&3&0\\2&5&6\end{pmatrix}=\begin{pmatrix}1&-11&2-1&3-5\\2&-0&5-3&4-0\\6&-2&0-5&1-6\end{pmatrix}=\begin{pmatrix}-10&1&-2\\2&2&4\\4&-5&-5\end{pmatrix}$$

فعالیت

- د یوه مثال په واسطه وښایاست چې $A-B\neq B-A$ دی.

دویم مثال: که چیرې $A=\begin{pmatrix}1&2\\3&4\\0&6\end{pmatrix}$ او $B=\begin{pmatrix}3&1&3\\2&5&-1\end{pmatrix}$ وي، د امکان په صورت کې $A+B$ او $A-B$ په لاس راوړئ.

حل: لیدل کېږي چې د A او B متړیکسونو مرتبې سره خلاف دی، له دې امله یې جمع او تفریق امکان نه لري، ځکه د A د متړیکس مرتبه 3×2 او د B متړیکس مرتبه 2×3 ده.

پوښتنې

لاندې متړیکسونه د امکان تر حده جمع او تفریق کړئ:

$a)\ A=\begin{pmatrix}1&2&3\\4&-1&0\end{pmatrix},\quad B=\begin{pmatrix}3&-1&0\\0&-1&1\end{pmatrix}$

$b)\ A=\begin{pmatrix}2&2\\-1&-1\end{pmatrix},\quad B=\begin{pmatrix}2&2\\1&-1\end{pmatrix},\quad c)\ A=\begin{pmatrix}1&1\\2&0\\-1&3\end{pmatrix},\quad B=\begin{pmatrix}1&3&4\\-1&0&1\end{pmatrix}$

(c) ketabton.com: The Digital Library

په متریکس کې د سکالر ضرب

موږ د متریکسونو د جمعې او تفریق قاعده ولیدله،

که $A=\begin{pmatrix} a & b \\ c & d \end{pmatrix}$ یو **متریکس** او K یو سکالر وي، د هغوی د ضرب حاصل په اړه څه فکر کوئ.

$$K\cdot A=K\begin{pmatrix} a & b \\ c & d \end{pmatrix}$$
$$=\begin{pmatrix} \square & \square \\ \square & \square \end{pmatrix}$$

فعالیت

- که $A=\begin{pmatrix} a & b & c \\ d & e & f \\ g & h & i \end{pmatrix}$ یو **متریکس** او k یو سکالر وي، د $K\cdot A$ حاصل په لاس راوړئ.

$$A=\begin{pmatrix} a & b & c \\ d & e & f \\ g & h & i \end{pmatrix} \quad , \quad KA=\begin{pmatrix} & & \\ & & \\ & & \end{pmatrix}$$

- د $B=\begin{pmatrix} 5 & 0 \\ 0 & 5 \end{pmatrix}$ **متریکس** په کوم عدد کې ضرب شي، تر څوپې د ضرب حاصل یو واحد متریکس شي.

کولای شو د فعالیت له اجراء وروسته یې په لاندې ډول تعریف کړو.

تعریف: که $A=(a_{ij})_{m\times n}$ یو **متریکس** او $K\in IR$ یو حقیقي عدد وی، نو KA د C له **متریکس** څخه عبارت دی، داسې چې د C_{ij} هر عنصر د K د ضرب حاصل په a_{ij} کې دی.

$$C_{ij}=K(a_{ij})$$

لومړی مثال: که $A=\begin{pmatrix} 1 & 3 & 6 \\ 2 & 1 & 0 \\ 1 & 0 & -1 \end{pmatrix}$ او $K=2$ وي، د KA د ضرب حاصل پیدا کړئ.

حل:
$$KA=2\begin{pmatrix} 1 & 3 & 6 \\ 2 & 1 & 0 \\ 1 & 0 & -1 \end{pmatrix}=\begin{pmatrix} 2\cdot 1 & 2\cdot 3 & 2\cdot 6 \\ 2\cdot 2 & 2\cdot 1 & 2\cdot 0 \\ 2\cdot 1 & 2\cdot 0 & 2(-1) \end{pmatrix}=\begin{pmatrix} 2 & 6 & 12 \\ 4 & 2 & 0 \\ 2 & 0 & -2 \end{pmatrix}$$

(c) ketabton.com: The Digital Library

په مټریکس کې د سکالر ضرب خاصیتونه:

که چیرې A او B دواړه د یو شان مرتبې مټریکسونه، α او β دوه حقیقي عددونه وي، نو:

$a)\ \alpha(A+B)=\alpha A+\alpha B$

$b)\ (\alpha+\beta)A=\alpha A+\beta A$

$c)\ \alpha(\beta A)=(\alpha\beta)A=\beta(\alpha A)$

دویم مثال: که چیرې $A=\begin{pmatrix} 3 & 6 \\ -3 & 9 \end{pmatrix}$, $\alpha=3$, $\beta=2$ راکړل شوي وي، وښایاست چې

$$\alpha(\beta A)=(\alpha\beta)A=\beta(\alpha A)$$

حل:

$$\alpha(\beta A)=3\left[2\begin{pmatrix} 3 & 6 \\ -3 & 9 \end{pmatrix}\right]=3\begin{pmatrix} 2\cdot 3 & 2\cdot 6 \\ 2(-3) & 2\cdot 9 \end{pmatrix}=3\begin{pmatrix} 6 & 12 \\ -6 & 18 \end{pmatrix}$$

$$=\begin{pmatrix} 3\cdot 6 & 3\cdot 12 \\ 3(-6) & 3\cdot 18 \end{pmatrix}=\begin{pmatrix} 18 & 36 \\ -18 & 54 \end{pmatrix}$$

$$(\alpha\ \beta)A=(3\cdot 2)\begin{pmatrix} 3 & 6 \\ -3 & 9 \end{pmatrix}=6\begin{pmatrix} 3 & 6 \\ -3 & 9 \end{pmatrix}$$

$$=\begin{pmatrix} 6\cdot 3 & 6\cdot 6 \\ 6(-3) & 6\cdot 9 \end{pmatrix}=\begin{pmatrix} 18 & 36 \\ -18 & 54 \end{pmatrix}$$

$$\beta(\alpha\ A)=2\left[3\begin{pmatrix} 3 & 6 \\ -3 & 9 \end{pmatrix}\right]=2\begin{pmatrix} 3\cdot 3 & 3\cdot 6 \\ 3(-3) & 3\cdot 9 \end{pmatrix}=2\begin{pmatrix} 9 & 18 \\ -9 & 27 \end{pmatrix}=\begin{pmatrix} 18 & 36 \\ -18 & 54 \end{pmatrix}$$

$$\Rightarrow \alpha(\beta A)=(\alpha\beta)A=\beta(\alpha A)$$

پوښتنې

1. که چیرې $A=\begin{pmatrix} 2 & 0 \\ 1 & -1 \end{pmatrix}$, $B=\begin{pmatrix} -1 & 0 \\ 1 & 0 \end{pmatrix}$, $\alpha=2$ او $\beta=1$ راکړل شوي وي. په مټریکس کې د سکالر ضرب درې خاصیتونه تطبیق کړئ؟

2. که $A=\begin{pmatrix} 5 & 1 & 1 \\ 0 & 1 & 2 \\ 0 & 0 & 1 \end{pmatrix}$ او $K=3$ وي، KA او $\frac{1}{K}A$ پیدا کړئ.

(c) ketabton.com: The Digital Library

د دوو مټریکسونو ضرب

Multiplication of two Matrixes

آیاد دوو مټریکسونو د ضرب لپاره کوم نظر ورکولای شئ؟

تاسو د دوو مټریکسونو د جمعې لپاره پیدا کړل چې $A+B=B+A$ دی، د مټریکسونو د ضرب لپاره څه فکر کوئ؟

$$A=\begin{pmatrix}1 & 2\\ 3 & 4\end{pmatrix},\quad B=\begin{pmatrix}-1 & 0\\ 1 & 1\end{pmatrix}$$

$$A\cdot B=\begin{pmatrix}1 & 2\\ 3 & 4\end{pmatrix}\cdot\begin{pmatrix}-1 & 0\\ 1 & 1\end{pmatrix}=?$$

تعریف

دوه مټریکسونه د $A=(a_{ij})_{m\times n}$ او $B=(b_{ij})_{n\times p}$ په پام کې ونیسئ، د دې لپاره چې دا داوړه مټریکسونه یو په بل کې ضرب شي، نو باید د لومړی مټریکس د ستونونو شمېر د دویم مټریکس د سطرونو له شمېر سره برابر وي. د مټریکسونو د ضرب حاصل بیا هم یو مټریکس دی ،لکه: $C=(a_{ij})_{m\times p}$ چې د سطرونو شمېر یې د لومړي مټریکس د سطرونو په اندازه او د ستونونو شمېر یې د دویم مټریکس د ستونونو له شمېر سره برابر دی.

$$A_{m\times n}\cdot B_{n\times p}=C_{m\times p}$$

د دوو مټریکسونو د ضرب لپاره په لاندې ډول کړنه کوو:

د لومړی مټریکس لومړی سطر د دویم مټریکس په ټولو ستونو کې په وار سره ضربوو او په همغه سطر کې یې لیکو، په دویمه مرحله کې بیا هم د لومړی مټریکس دویم سطر د دویم مټریکس په ټولو ستونونو کې په وار سره ضربوو او په همغه(دویم سطر) کې یې لیکو، دغه عمل ته تر هغه دوام ورکوو، ترڅو ټول سطرونه د لومړی مټریکس په دویم مټریکس کې ضرب شي، په دغه ډول د مټریکسونو د ضرب حاصل محاسبه کېږي. دغه مطلب کولای شو په لاندې ډول وښیو.

$$(a_{ij})_{m\times n}\cdot(b_{ij})_{n\times p}=\sum_{i,j=1}^{n}a_{ij}b_{ij}=(C_{ij})_{m\times p}$$

(c) ketabton.com: The Digital Library

لومړی مثال: که چیرې $A=\begin{pmatrix} 1 & 2 & 0 \\ -1 & 0 & 1 \end{pmatrix}$ او $B=\begin{pmatrix} 1 \\ 0 \\ -1 \end{pmatrix}$ راکړل شوی وي، نو $A\cdot B$ پیداکړئ.

حل: د دوو مټریکسونو د ضرب له تعریف څخه پوهېږو:

دویم پړاو

لومړی پړاو

$$A\cdot B=\begin{pmatrix} 1 & 2 & 0 \\ -1 & 0 & 1 \end{pmatrix}\begin{pmatrix} 1 \\ 0 \\ -1 \end{pmatrix}=\begin{pmatrix} 1\cdot 1+2\cdot 0+0\cdot(-1) \\ -1\cdot 1+0\cdot 0+1\cdot(-1) \end{pmatrix}=\begin{pmatrix} 1 \\ -2 \end{pmatrix}$$

دویم مثال: که چیرې $A=\begin{pmatrix} 2 & 3 & -1 \\ -2 & 1 & 2 \end{pmatrix}$ او $B=\begin{pmatrix} 1 & 3 \\ 2 & 0 \\ -1 & 2 \end{pmatrix}$ راکړل شوي وي، نو $A\cdot B$ حاصل په لاس راوړئ.

حل: بیا هم د مټریکسونو د ضرب له تعریف څخه په کار اخېستنې لرو چې:

$$A\cdot B=\begin{pmatrix} 2 & 3 & -1 \\ -2 & 1 & 2 \end{pmatrix}_{2\times 3}\cdot\begin{pmatrix} 1 & 3 \\ 2 & 0 \\ -1 & 2 \end{pmatrix}_{3\times 2}$$

$$A\cdot B=\begin{pmatrix} \begin{pmatrix} 2 & 3 & -1 \end{pmatrix}\begin{pmatrix} 1 \\ 2 \\ -1 \end{pmatrix} & \begin{pmatrix} 2 & 3 & -1 \end{pmatrix}\begin{pmatrix} 3 \\ 0 \\ 2 \end{pmatrix} \\ \begin{pmatrix} -2 & 1 & 2 \end{pmatrix}\begin{pmatrix} 1 \\ 2 \\ -1 \end{pmatrix} & \begin{pmatrix} -2 & 1 & 2 \end{pmatrix}\begin{pmatrix} 3 \\ 0 \\ 2 \end{pmatrix} \end{pmatrix}=\begin{pmatrix} 2\cdot 1+3\cdot 2+(-1)(-1) & 2\cdot 3+3\cdot 0+(-1)\cdot 2 \\ (-2)(1)+1\cdot 2+2(-1) & -2(3)+1\cdot 0+2\cdot 2 \end{pmatrix}$$

$$=\begin{pmatrix} 2+6+1 & 6+0-2 \\ -2+2-2 & -6+0+4 \end{pmatrix}=\begin{pmatrix} 9 & 4 \\ -2 & -2 \end{pmatrix}_{2\times 2}$$

دریم مثال: $A=\begin{pmatrix} 1 & 3 \\ 5 & 2 \end{pmatrix}$ او $B=\begin{pmatrix} 3 & 2 & 0 \\ 6 & 1 & 7 \end{pmatrix}$ **وي** $A\cdot B$ پیداکړئ.

حل :

$$A\cdot B=\begin{pmatrix} 1 & 3 \\ 5 & 2 \end{pmatrix}\begin{pmatrix} 3 & 2 & 0 \\ 6 & 1 & 7 \end{pmatrix}=\begin{pmatrix} 1\cdot 3+3\cdot 6 & 1\cdot 2+3\cdot 1 & 1\cdot 0+3\cdot 7 \\ 5\cdot 3+2\cdot 6 & 5\cdot 2+2\cdot 1 & 5\cdot 0+2\cdot 7 \end{pmatrix}$$

$$=\begin{pmatrix} 3+18 & 2+3 & 0+21 \\ 15+12 & 10+2 & 0+14 \end{pmatrix}=\begin{pmatrix} 21 & 5 & 21 \\ 27 & 12 & 14 \end{pmatrix}$$

(c) ketabton.com: The Digital Library

فعالیت

- که $A=\begin{pmatrix} 2 & -1 \\ 0 & 1 \end{pmatrix}$ او $B=\begin{pmatrix} 4 & -2 & 0 \\ 0 & 1 & -3 \end{pmatrix}$ وي، د ضرب دحاصل دشتون په صورت کې AB او BA پیدا او یو له بله سره یې پرتله کړئ.

څلورم مثال: که $C=\begin{pmatrix} 2 & -1 \\ 1 & 2 \end{pmatrix}$ او $D=\begin{pmatrix} -3 & 4 \\ -4 & -3 \end{pmatrix}$ وي، CD او DC پیدا او یو له بل سره یې پرتله کړئ.

حل:

$$CD=\begin{pmatrix} 2 & -1 \\ 1 & 2 \end{pmatrix}\begin{pmatrix} -3 & 4 \\ -4 & -3 \end{pmatrix}=\begin{pmatrix} 2(-3)+(-1)(-4) & 2\cdot 4+(-1)(-3) \\ 1(-3)+2(-4) & 1\cdot 4+2(-3) \end{pmatrix}$$

$$=\begin{pmatrix} -6+4 & 8+3 \\ -3-8 & 4-6 \end{pmatrix}=\begin{pmatrix} -2 & 11 \\ -11 & -2 \end{pmatrix}$$

$$DC=\begin{pmatrix} -3 & 4 \\ -4 & -3 \end{pmatrix}\begin{pmatrix} 2 & -1 \\ 1 & 2 \end{pmatrix}=\begin{pmatrix} -3\cdot 2+4\cdot 1 & (-3)(-1)+4\cdot 2 \\ -4\cdot 2+1\cdot(-3) & -4(-1)+(-3)\cdot 2 \end{pmatrix}$$

$$=\begin{pmatrix} -6+4 & 3+8 \\ -8-3 & 4-6 \end{pmatrix}=\begin{pmatrix} -2 & 11 \\ -11 & -2 \end{pmatrix}$$

معلومېږي چې $CD = DC$ دی.

د مټریکس د ضرب خواص:

لومړی خاصیت: په عمومی ډول د دوو مټریکسونوپه ضرب کې د بدلون خاصیت صدق نه کوي.

یعنې که A او B دوه مټریکسونه او AB او BA تعریف شي، نو: $AB \neq BA$

په ځانګړي حالت کې د $m\times m$ مرتبې مټریکسونه د تبدیلی خاصیت لري.

دویم خاصیت: د مټریکسونو د ضرب د ضرب اتحادي خاصیت لري. که چیرې B, A او C د $m\times n$ مرتبې مټریکسونه وي، نو $(AB)C=A(BC)$

دریم خاصیت: د مټریکسونو ضرب توزیعي خاصیت د جمعې او ضرب لپاره لري، نو لرو:

$a)\ A(B+C)=AB+AC$

$b)\ (A+B)C=AC+BC$

$c)\ K(AB)=(KA)B=A(KB)\ ,\quad K\in IR$

$d)\ IA=AI=A$

(c) ketabton.com: The Digital Library

پوښتنې

د لاندې متریکسونو د ضرب حاصل په لاس راوړئ.

$$a)\ \begin{pmatrix} 0 & 1 \\ 2 & 0 \end{pmatrix}\begin{pmatrix} 5 & 0 \\ 0 & 1 \end{pmatrix}=?$$

$$b)\ \begin{pmatrix} -2 & 3 \\ -1 & 2 \end{pmatrix}\begin{pmatrix} 3 \\ 4 \end{pmatrix}=?$$

$$c)\ \begin{pmatrix} 3 & -2 & 1 \end{pmatrix}\begin{pmatrix} -2 \\ 1 \\ 1 \end{pmatrix}$$

$$d)\ \begin{pmatrix} 2 & 3 \\ 4 & 2 \end{pmatrix}\begin{pmatrix} -3 \\ 2 \end{pmatrix}=?$$

(c) ketabton.com: The Digital Library

د یوه مټریکس ترانسپوز مټریکس

Transpose of Matrix

که په یو مټریکس کې سطرونه په ستونونو او ستونونه په سطرونو بدل شي نوي مټریکس چې په لاس راځي په څه نوم یادېږي.

$$A=\begin{pmatrix}1 & 2 & 3\\ 0 & -1 & 4\end{pmatrix}$$

$$A^T=\begin{pmatrix}1 & 0\\ 2 & -1\\ 3 & 4\end{pmatrix}$$

فعالیت

- د $A=\begin{pmatrix}1 & -1 & 0\\ 2 & 3 & 1\\ -1 & 0 & -2\end{pmatrix}$ مټریکس په پام کې ونیسئ، سطرونه ستونونوته او ستونونه سطرونو ته ولېږدوی، هغه نوی مټریکس چې په لاس راځي ویې لیکئ.
- که چیرې د یوه مټریکس د سطرونو او ستونونو ځایونه یوله بل سره بدل کړو(افقي لیکې په عمودي او عمودي په افقي واړوو)، هغه نوی مټریکس چې لاس ته راځي، آیا له لومړی مټریکس سره مساوي دي، نوی مټریکس په څه نوم یادېږي؟

له پورتني فعالیت څخه لاندې تعریف په لاس راځي.

تعریف: که چیرې د یوه مټریکس چې مرتبه یې $(m\times n)$ وي، سطر په ستون او ستون په سطر واړول شي، هغه نوی مټریکس چې په لاس راځي، له ټرانسپوز(Transpose) مټریکس څخه عبارت دی، د A ترانسپوز مټریکس په A^T ښودل کېږي. د ترانسپوز مټریکس مرتبه $(n\times m)$ ده.

مثلاً: که چیرې $A=\begin{pmatrix}1 & 2 & 3\\ 0 & -1 & 4\end{pmatrix}_{2\times 3}$ وي، نو ترانسپوز مټریکس یې عبارت دی له: $A^T=\begin{pmatrix}1 & 0\\ 2 & -1\\ 3 & 4\end{pmatrix}_{3\times 2}$، که یو ترانسپوز مټریکس یعنې A^T له خپل ځان یعنې A سره مساوي شي، نو په دې صورت کې A مټریکس ته متناظر مټریکس (Symmetric Matrix) وایي.

مثلاً: $A=\begin{pmatrix}1 & 4 & 5\\ 4 & 2 & 3\\ 5 & 3 & 0\end{pmatrix}$ یو متناظر مټریکس دی، ځکه: $A^T=\begin{pmatrix}1 & 4 & 5\\ 4 & 2 & 3\\ 5 & 3 & 0\end{pmatrix} \Rightarrow A^T=A$

د متناظر مټریکس پیژندل: په متناظرو مټریکسونو کې عناصر نظر اصلي قطر ته متناظراو مساوي دي:

$$\begin{pmatrix}a & b & c\\ b & c & f\\ c & f & d\end{pmatrix}$$

(c) ketabton.com: The Digital Library

د ترانسپوز مټریکس خواص:

لومړی خاصیت: د یوه ترانسپوز مټریکس ترانسپوز له خپل لومړي مټریکس سره مساوي دی.

$$(A^T)^T = A \Rightarrow \left[(a_{ij})^T\right]^T = (a_{ji})^T = (a_{ij}) = A$$

دویم خاصیت: د دوو یا څو ترانسپوز مټریکسونو د جمعې او تفریق حاصل د دوی د هر یوه د جمعې او تفریق له ترانسپوز مټریکسونو سره مساوی دی. $(A \pm B)^T = A^T \pm B^T$

او یا په عمومي ډول $(A \pm B \pm C \pm \ldots)^T = A^T \pm B^T \pm C^T \pm \ldots$

دریم خاصیت: $(AB)^T = B^T \cdot A^T$

څلورم خاصیت: $(\alpha A)^T = \alpha A^T \quad , \quad \alpha \in IR$

$(-A)^T = -A^T$

فعالیت

- که چیرې $A = \begin{pmatrix} 3 & 2 \\ -2 & 1 \end{pmatrix}$ او $B = \begin{pmatrix} -2 & 3 \\ 5 & -2 \end{pmatrix}$ راکړل شوی وي، وښایاست چې:

$$(A-B)^T = A^T - B^T \quad , \quad (A+B)^T = A^T + B^T$$

مثال: د لاندې مټریکسونو ترانسپوز مټریکسونه په لاس راوړئ.

$$C = \begin{pmatrix} -1 & 5 & 7 \\ 4 & 2 & 1 \\ 0 & -6 & 3 \end{pmatrix}_{3\times3} \quad , \quad B = \begin{pmatrix} 3 & 1 & 2 \\ -1 & 0 & -3 \end{pmatrix}_{2\times3}$$

حل:

$$B = \begin{pmatrix} 3 & 1 & 2 \\ -1 & 0 & -3 \end{pmatrix}_{2\times3} \Rightarrow B^T = \begin{pmatrix} 3 & -1 \\ 1 & 0 \\ 2 & -3 \end{pmatrix}_{3\times2}$$

$$C = \begin{pmatrix} -1 & 5 & 7 \\ 4 & 2 & 1 \\ 0 & -6 & 3 \end{pmatrix}_{3\times3} \Rightarrow C^T = \begin{pmatrix} -1 & 4 & 0 \\ 5 & 2 & -6 \\ 7 & 1 & 3 \end{pmatrix}_{3\times3}$$

پوښتنې

1. د A او B مټریکسونه په پام کې ونیسئ، د هغوی ترانسپوز مټریکسونه په لاس راوړئ.

$$A = \begin{pmatrix} 1 & 2 & 3 \\ 0 & 1 & 5 \\ 0 & 2 & 3 \end{pmatrix}_{3\times3} \quad , \quad B = \begin{pmatrix} 0 & 4 & -2 \\ 4 & 5 & 3 \\ -2 & 3 & 0 \end{pmatrix}_{3\times3}$$

2. په پورتنیو مټریکسونو باندې د 3 عدد لپاره د ترانسپوز مټریکس 4 خاصیتونه وښایاست.

(c) ketabton.com: The Digital Library

دیترمینانت

Determinant

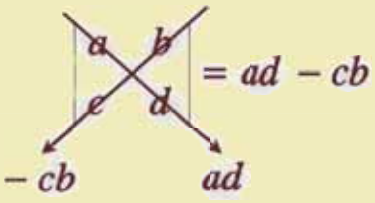

په یوه عددي مثال کې یو مربعي متریکس داسې وټاکئ چې د $ad-bc$ حاصل تفریق مساوي په صفر شي.

تعریف

که چیرې د A متریکس یوه حقیقي عدد ته نسبت ورکړل شي، د A د متریکس له دیترمینانت څخه عبارت دی، د $A=\begin{pmatrix} a_{11} & a_{12} \\ a_{21} & a_{22} \end{pmatrix}$ د متریکس دیترمینانت په $|A|$، det A او یا $\begin{vmatrix} a_{11} & a_{12} \\ a_{21} & a_{22} \end{vmatrix}$ په ډول ښوول کېږي.

په همدې ډول که چیرې د $n\times n$ مرتبې یو متریکس چې n سطرونه او n ستونونه ولري، اړوند دیترمینانت یې له n درجې څخه دی. د $A=(a_{ij})_{n\times n}$ یو مربعي متریکس په پام کې نیسو او د تعریف سره سم لرو چې:

$$|A|=\det A=\begin{vmatrix} a_{11} & a_{12}\dots a_{1n} \\ a_{21} & a_{22}\dots a_{2n} \\ \vdots & \\ a_{n1} & a_{n2}\dots a_{nn} \end{vmatrix}_{n\times n}$$

د 2×2 **مرتبې متریکسونو د دیترمینانت محاسبه**: د $A=\begin{pmatrix} a & b \\ c & d \end{pmatrix}$ متریکس دیترمینانت په لاندې ډول تعریفوو.

$$|A|=\begin{vmatrix} a & b \\ c & d \end{vmatrix}=ad-bc$$

مثال: د $A=\begin{pmatrix} 3 & 4 \\ 7 & 2 \end{pmatrix}$ متریکس دیترمینانت حساب کړئ.

حل: $|A|=\begin{vmatrix} 3 & 4 \\ 7 & 2 \end{vmatrix}=3\cdot 2-7\cdot 4=6-28=-22$

فعالیت

- د $A=\begin{pmatrix} 1 & 4 \\ 6 & -3 \end{pmatrix}$ متریکس دیترمینانت محاسبه کړئ.

(c) ketabton.com: The Digital Library

د 3×3 متریکسونو د دیترمینانت محاسبه:د $A_{3\times 3}$ متریکس، دیترمینانت په پام کې نیسو:

$$|A|=\begin{vmatrix} a_{11} & a_{12} & a_{13} \\ a_{21} & a_{22} & a_{23} \\ a_{31} & a_{32} & a_{33} \end{vmatrix}$$

حل: د $A_{3\times 3}$ دیترمینانت د محاسبې لپاره لاندې ګامونه په پام کې نیسو:

لومړی پړاو: اول ستون او دریم سطر له منځه وړو(حذفوو)، د 2×2 مرتبې دیترمینانت محاسبه او د لومړي ستون او دریم سطر د تقاطع په عنصر کې یې ضربوو:

$$\begin{vmatrix} a_{11} & a_{12} & a_{13} \\ a_{21} & a_{22} & a_{23} \\ a_{31} & a_{32} & a_{33} \end{vmatrix} \Rightarrow (a_{12}\,a_{23}-a_{13}\,a_{22})a_{31}$$

دویم پړاو: دویم ستون او دریم سطر حذف، د 2×2 مرتبې دیترمینانت محاسبه او د دویم ستون او دریم سطر د تقاطع په عنصر کې یې ضربوو ، هېره دې نه وي چې د دیترمینانت د محاسبې لپاره علامې په متناوب ډول بدلون مومي:

$$\begin{vmatrix} a_{11} & a_{12} & a_{13} \\ a_{21} & a_{22} & a_{23} \\ a_{31} & a_{32} & a_{33} \end{vmatrix} \Rightarrow -(a_{11}\,a_{23}-a_{21}\,a_{13})a_{32}$$

دریم پړاو: دریم ستون او دریم سطر له منځه وړو(حذفوو)، د 2×2 مرتبې دیترمینانت محاسبه، د دریم سطر او دریم ستون د تقاطع په عنصر کې یې ضربوو:

$$\begin{vmatrix} a_{11} & a_{12} & a_{13} \\ a_{21} & a_{22} & a_{23} \\ a_{31} & a_{32} & a_{33} \end{vmatrix} \Rightarrow (a_{11}a_{22}-a_{12}a_{21})a_{33}$$

څلورم پړاو: د 1، 2 او 3 ټول پړاوونه سره جمع کوو، په دې ډول د A دیترمینانت مقدار په لاس راځي.

$$|A|=\begin{vmatrix} a_{11} & a_{12} & a_{13} \\ a_{21} & a_{22} & a_{23} \\ a_{31} & a_{32} & a_{33} \end{vmatrix}=(a_{12}\,a_{23}-a_{13}\,a_{22})\,a_{31}-(a_{11}\,a_{23}-a_{21}\,a_{13})\,a_{32}+(a_{11}\,a_{22}-a_{12}\,a_{21})\,a_{33}$$

$$=a_{12}\,a_{23}\,a_{31}-a_{13}\,a_{22}\,a_{31}-a_{11}\,a_{23}\,a_{32}+a_{21}\,a_{13}\,a_{32}+a_{11}\,a_{22}\,a_{33}-a_{12}\,a_{21}\,a_{33}$$

(c) ketabton.com: The Digital Library

مثال: د لاندې دیترمېنانت مقدار په لاس راوړئ.

$$B=\begin{vmatrix} 2 & 6 & -3 \\ 5 & 1 & 2 \\ 4 & -1 & 7 \end{vmatrix}$$

حل: له تېرو معلوماتو څخه کار اخلو:

$$\text{I)}\ \begin{vmatrix} 2 & 6 & -3 \\ 5 & 1 & 2 \\ 4 & -1 & 7 \end{vmatrix}=\big(6\cdot 2-1(-3)\big)\cdot 4=\big(12+3\big)\cdot 4=15\cdot 4=60$$

$$\text{II)}\ \begin{vmatrix} 2 & 6 & 3 \\ 5 & 1 & 2 \\ 4 & -1 & 7 \end{vmatrix}=-(2\cdot 2-5(-3))(-1)=4+15=19$$

$$\text{III)}\ \begin{vmatrix} 2 & 6 & -3 \\ 5 & 1 & 2 \\ 4 & -1 & 7 \end{vmatrix}=(2\cdot 1-5(6))\cdot 7=(2-30)\cdot 7=-28\cdot 7=-196$$

$$\text{I}+\text{II}+\text{III}=60+19-196=-117$$

فعالیت

- د $A=\begin{vmatrix} a & 0 & 3 \\ -4 & 2 & 1 \\ 1 & -1 & 0 \end{vmatrix}$ له دیترمینانت څخه د a قیمت په لاس راوړئ.

دویمه طریقه: **د ساروس په طریقه د دیترمېنانت محاسبه:** په دغه طریقه کې د دیترمېنانت دوه لومړي ستونونه ښي لورې ته په لاندې ډول تکرار لیکو:

$$A=\begin{vmatrix} a_{11} & a_{12} & a_{13} \\ a_{21} & a_{22} & a_{23} \\ a_{31} & a_{32} & a_{33} \end{vmatrix}\begin{matrix} a_{11} & a_{12} \\ a_{21} & a_{22} \\ a_{31} & a_{32} \end{matrix}$$

فرعي قطرونه

اصلي قطرونه

د اصلي قطر عناصر یوله بل سره ضرب او جمع کوو، په همدې ډول د فرعي قطر عناصر یوله بل سره ضربوو او وروسته یې جمع کوو، همدارنګه د اصلي قطرونو د عناصرو د حاصل ضرب له مجموع څخه، د فرعي قطرونو د عناصرو د حاصل ضرب مجموع کموو، په دې ډول د A د مټریکس دیترمېنانت مقدار په لاس راځي:

$$|A|=(a_{11}\,a_{22}\,a_{33}+a_{12}\,a_{23}\,a_{31}+a_{13}\,a_{21}\,a_{32})-(a_{13}\,a_{22}\,a_{31}+a_{11}\,a_{23}\,a_{32}+a_{12}\,a_{21}\,a_{33})$$

(c) ketabton.com: The Digital Library

په دغه طریقه کې کولای شو د لومړی او دویم ستون د لېږد په ځای لومړی او دویم سطر د دیترمېنانت لاندینی برخې ته انتقال کړو او د تېر په ډول کړنه سرته رسوو.

$$\begin{array}{r|ccc|l} & a_{11} & a_{12} & a_{13} & \text{فرعي قطر} \\ & a_{21} & a_{22} & a_{23} & \text{فرعي قطر} \\ \text{اصلي قطر} & a_{31} & a_{33} & a_{32} & \text{فرعي قطر} \\ \text{اصلي قطر} & a_{11} & a_{12} & a_{13} & \\ \text{اصلي قطر} & a_{21} & a_{22} & a_{23} & \end{array}$$

دویم مثال: د لاندې دیترمېنانت قیمت د ساروس په طریقه په لاس راوړئ.

$$|M| = \begin{vmatrix} 3 & 2 & -1 \\ -4 & 3 & 0 \\ 5 & -2 & 6 \end{vmatrix}$$

حل:

$$|M| = \begin{vmatrix} 3 & 2 & -1 \\ -4 & 3 & 0 \\ 5 & -2 & 6 \end{vmatrix} \begin{matrix} 3 & 2 \\ -4 & 3 \\ 5 & -2 \end{matrix}$$

$$= \left(3\cdot 3\cdot 6 + 2\cdot 0\cdot 5 + (-1)(-4)(-2)\right) - \left((-1)\cdot 3\cdot 5 + 3\cdot 0(-2) + 2(-4)\cdot 6\right)$$

$$= (54 + 0 - 8) - (-15 + 0 - 48) = 46 + 63 = 109$$

فعالیت

- لاندې د $|A|$ دیترمېنانت د ساروس په طریقه په لاس راوړئ، په داسې حال کې چې دوه لومړني سطرونه د دیترمېنانت لاندې برخې ته ولېږدوئ او عملیه سرته ورسوئ.

$$|A| = \begin{vmatrix} -2 & 1 & 0 \\ 1 & 2 & 3 \\ -1 & 2 & -1 \end{vmatrix}$$

پوښتنې

1. د لاندې دیترمېنانتونو مقدار په لنډ ډول محاسبه کړئ.

$$a)\begin{vmatrix} 1 & 0 \\ 2 & 4 \end{vmatrix} \quad , \quad b)\begin{vmatrix} 5 & -2 \\ 3 & 7 \end{vmatrix} \quad , \quad c)\begin{vmatrix} -1 & 1 & 0 \\ 2 & 1 & 3 \\ 1 & 5 & 6 \end{vmatrix} \quad , \quad d)\begin{vmatrix} 0 & 4 & 2 \\ -5 & 1 & 3 \\ 2 & 1 & 5 \end{vmatrix}$$

2. د لاندې دیترمېنانتونو مقدار د ساروس په طریقه په لاس راوړئ.

$$a)\begin{vmatrix} 3 & 5 & 6 \\ -1 & 2 & 0 \\ -4 & 1 & 7 \end{vmatrix} \quad , \quad b)\begin{vmatrix} 1 & 2 & -3 \\ 5 & 1 & 7 \\ 1 & 2 & -3 \end{vmatrix}$$

(c) ketabton.com: The Digital Library

د دیترمېنانت خاصیتونه

که چیرې په یوه دیترمېنانت کې د سطر ځای له ستون سره بدل شي، د دیترمېنانت په قیمت کې تغیر راځي او که نه؟

$$|A|=\begin{vmatrix}1 & 0 & -1\\ 2 & 4 & 1\\ 5 & 3 & -1\end{vmatrix}$$

$$|B|=\begin{vmatrix}2 & 4 & 1\\ 1 & 0 & -1\\ 5 & 3 & -1\end{vmatrix}$$

فعالیت

- د $|A|=\begin{vmatrix}0 & 0 & 0\\ 1 & 2 & 3\\ 2 & 1 & 4\end{vmatrix}$ او $|A|=\begin{vmatrix}1 & 2 & 3\\ 1 & 2 & 3\\ 2 & 1 & 4\end{vmatrix}$ دیترمېنانتونه محاسبه کړئ.
- د $|A|=\begin{vmatrix}2 & 1 & 3\\ 4 & 2 & 6\\ 5 & 4 & 1\end{vmatrix}$ دیترمېنانت په پام کې ونیسئ، ترانسپوز یې په لاس راوړئ ، وروسته یې $|A^T|$ (دیترمېنانت) محاسبه کړئ او وښایاست چې $|A^T|=|A|$.

له پورتني فعالیت څخه لاندې پایله په لاس راځي.

که چیرې $A_{n\times n}$ یو مټریکس وي، د $|A|$ دیترمېنانت لپاره لاندې خواص صدق کوي.

1. که د $A_{n\times n}$ مټریکس د یوه سطر او یا یوه ستون ټول عناصر صفرونه وي، نو د A دیترمېنانت مساوي له صفر سره دی.

$$|A|=\begin{vmatrix}0 & 0 & 0\\ a & b & c\\ d & e & f\end{vmatrix}=0 \quad , \quad |A|=\begin{vmatrix}0 & a & b\\ 0 & c & d\\ 0 & e & f\end{vmatrix}=0$$

2. که چیرې د $A_{n\times n}$ مټریکس دوه سطرونه یا دوه ستونونه سره مساوي وي، نو اړوند دیترمېنانت یې مساوي له صفر سره دی.

$$A=\begin{pmatrix}a & b & c\\ a & b & c\\ d & e & f\end{pmatrix} \Rightarrow |A|=\begin{vmatrix}a & b & c\\ a & b & c\\ d & e & f\end{vmatrix}=0$$

3. که د $A_{n\times n}$ مټریکس د یوه سطر او یا یوه ستون عناصر د بل سطر او یا ستون د عناصرو ګډ فکتور وي، نو $|A|=0$ دی.

$$|A|=\begin{vmatrix}a & b & c\\ \lambda a & \lambda b & \lambda c\\ d & e & f\end{vmatrix}=\lambda\begin{vmatrix}a & b & c\\ a & b & c\\ d & e & f\end{vmatrix}=\lambda(0)=0$$

4. د A مټریکس دیترمېنانت او A^T مټریکس دیترمېنانت یو له بل سره مساوي دي، په همدې ډول دیترمېنانت ځینې نور خاصیتونه یا ځانګړنې هم لري، لکه:

(c) ketabton.com: The Digital Library

که چیرې په یوه دیترمېنانت کې د دوو سطرونو یا دوو ستونونو ځایونه یو له بل سره بدل شي، د دیترمېنانت اشاره بدلون مومي.

لومړی مثال: د $|A|=\begin{vmatrix} 2 & -1 & 4 \\ 1 & 2 & -2 \\ 3 & 1 & 0 \end{vmatrix}$ دیترمېنانت لومړي ستون له دویم ستون سره بدل کړئ او وروسته د دواړو دیترمېنانتونو قیمتونه سره پرتله کړئ.

حل:

$$A=\begin{vmatrix} 2 & -1 & 4 \\ 1 & 2 & -2 \\ 3 & 1 & 0 \end{vmatrix} \Rightarrow (0+6+4)-(24-4+0)=-10$$

$$B=\begin{vmatrix} -1 & 2 & 4 \\ 2 & 1 & -2 \\ 1 & 3 & 0 \end{vmatrix}=(0+24-4)-(4+6+0)=20-10=10$$

لیدل کېږي چې د A په دیترمېنانت کې دویم ستون له لومړی ستون سره بدل شوی، په ورته ډول کولای شو،دوه سطرونه هم یوله بل سره بدل کړو،نوداسې پایله په لاس راځي: $|A|=-|B|$

که د K یو ثابت عدد په دیترمېنانت کې ضرب شي، دغه عدد یوازې په یوه سطر او یا یوه ستون کې په اختیاري ډول ضربېدلای شي. په همدې ډول کولای شو د یوه دیترمېنانت ګډعامل له یوه سطر او یا یوه ستون څخه ګډ عددوټاکوچې د دیترمېنانت ګډ فکټور بلل کېږي.

دویم مثال: د $|A|$ دیترمېنانت ګډ ضربي عامل پیدا کړئ.

$$A=\begin{vmatrix} 16 & 3 & 22 \\ 8 & 2 & 21 \\ 20 & 1 & 25 \end{vmatrix}$$

حل: لیدل کېږي چې د دیترمېنانت په لومړی ستون کې د 4 عدد ګډ ضربي عامل دی چې په حقیقت کې دا عدد د دیترمېنانت ګډ ضربي عامل دی.

$$|A|=\begin{vmatrix} 16 & 3 & 22 \\ 8 & 2 & 21 \\ 20 & 1 & 25 \end{vmatrix}=4\begin{vmatrix} 4 & 3 & 22 \\ 2 & 2 & 21 \\ 5 & 1 & 25 \end{vmatrix}$$

پوښتنې

د دیترمېنانت دخواصو په مرسته د لاندې دېرمېنانتونو قیمت په لاس راوړئ.

$a)\begin{vmatrix} 0 & 1 & 2 \\ 0 & 3 & 4 \\ 0 & 5 & 6 \end{vmatrix}$ $b)\begin{vmatrix} 1 & 2 & 4 \\ 7 & 9 & 11 \\ 0 & 0 & 0 \end{vmatrix}$ $c)\begin{vmatrix} 3 & 5 & 8 \\ 0 & 4 & 2 \\ 0 & 0 & 1 \end{vmatrix}$

(c) ketabton.com: The Digital Library

د 2×2 مرتبې مټریکسونو ضربي معکوس

Multiplication inverse of 2×2 *matrixes*

آیا د حقیقي عددونودضرب قاعده مو په یاد ده؟

د a حقیقي عدد ضربي معکوس کوم عدد دی؟

$$A^{-1}=\frac{1}{|A|}\begin{pmatrix} d & -b \\ -c & a \end{pmatrix}$$

په همدې ډول د ځینو مربعي مټریکسونو لپاره هم دا خاصیت، د مټریکسونو د خاصیتونو په پام کې نیولو سره شتون لري.

فعالیت

- د $A=\begin{pmatrix} 2 & 1 \\ 3 & 2 \end{pmatrix}$ مټریکس په پام کې ونیسئ او دیترمېنانت یې محاسبه کړئ.
- د $B=\begin{pmatrix} 2 & -2 \\ -3 & 2 \end{pmatrix}$ مټریکس د A له مټریکس سره ضرب او پایله یې ولیکئ.

له پورتني فعالیت څخه لاندې پایله بیانولای شو:

تعریف: د $A=(a_{ij})_{n\times n}$ غیر صفري مربعي مټریکس په پام کې نیسو، که چیرې د B مربعي مټریکس داسې موجود وي، چې: $AB=BA=I$

په دې صورت کې د B مټریکس د A د مټریکس معکوس بلل کېږي او هغه په A^{-1} سره ښیي. له دې امله لیکلې شوچې: $AA^{-1}=A^{-1}A=I$

په یاد ولرئ: د A مربعي مټریکس ته منفرد مټریکس(Singular Matrix) ویل کېږي، کله چې $|A|=0$ وي او همدرانګه د A مربعي مټریکس ته غیر منفرد مټریکس(non singular matrix) ویل کېږي، که چیرې $|A|\neq 0$ وي.

له دې امله هغه وخت یو مټریکس د معکوس مټریکس لرونکی دی چې:

1. مټریکس مربعي وي.
2. دیترمېنانت یې د صفر خلاف وي.

لومړی مثال: وښایاست چې $A=\begin{pmatrix} -1 & 3 \\ 2 & -7 \end{pmatrix}$, $B=\begin{pmatrix} -7 & -3 \\ -2 & -1 \end{pmatrix}$ یو د بل معکوس دي.

حل:

$$A\cdot B=\begin{pmatrix} -1 & 3 \\ 2 & -7 \end{pmatrix}\begin{pmatrix} -7 & -3 \\ -2 & -1 \end{pmatrix}=\begin{pmatrix} (-1)(-7)+3(-2) & (-1)(-3)+3(-1) \\ 2(-7)+(-7)(-2) & 2(-3)+-7(-1) \end{pmatrix}=\begin{pmatrix} 7-6 & 3-3 \\ -14+14 & -6+7 \end{pmatrix}=\begin{pmatrix} 1 & 0 \\ 0 & 1 \end{pmatrix}$$

$$B\cdot A=\begin{pmatrix} -7 & -3 \\ -2 & -1 \end{pmatrix}\begin{pmatrix} -1 & 3 \\ 2 & -7 \end{pmatrix}=\begin{pmatrix} 7-6 & -21+21 \\ 2-2 & -6+7 \end{pmatrix}=\begin{pmatrix} 1 & 0 \\ 0 & 1 \end{pmatrix}$$

لیدل کېږي چې: $AB=BA=I$ دی، نو A او B یو د بل معکوس دي.

(c) ketabton.com: The Digital Library

الحاقي مټريکس(Ad joint of matrix): د 2×2 مرتبې الحاقي مټريکس د پيدا کولو لپاره د اصلي قطر د عناصرو ځايونه سره بدلوو او فرعي قطر د اشارې په بدلون سره ليکو، هغه نوی مټريکس چې لاس ته راځي، له الحاقي مټريکس (ad joint=adj) څخه عبارت دی، د مثال په ډول:

$$A=\begin{pmatrix} a & b \\ c & d \end{pmatrix} \Rightarrow Adj\ A=\begin{pmatrix} d & -b \\ -c & a \end{pmatrix}$$

$$K=\begin{pmatrix} 1 & 2 \\ 5 & 7 \end{pmatrix} \Rightarrow Adj\ K=\begin{pmatrix} 7 & -2 \\ -5 & 1 \end{pmatrix}$$

هغه وخت يو مټريکس معکوس مټريکس لري چې ديترمېنانت يې د صفر خلاف وي، يعنې $|A|\neq 0$ وي. البته د بحث موضوع 2×2 مرتبې مټريکس دی چې له لاندې فورمول څخه په لاس راځي.

$$A^{-1}=\frac{1}{|A|}\ Adj\ A \qquad |A|\neq 0$$

لومړی مثال: که چېرې $A=\begin{pmatrix} -3 & -2 \\ 5 & 6 \end{pmatrix}$ وي، معکوس مټريکس يې پيدا کړئ.

حل: $|A|=\begin{vmatrix} -3 & -2 \\ 5 & 6 \end{vmatrix}=-18+10=8\neq 0$

ليدل کېږي چې د A مټريکس ديترمېنانت د صفر خلاف دی، نو د A مټريکس معکوس مټريکس لري.

$$A^{-1}=\frac{1}{|A|}Adj\ A=\frac{1}{-8}\begin{pmatrix} 6 & 2 \\ -5 & -3 \end{pmatrix}=\begin{pmatrix} \frac{6}{-8} & -\frac{2}{8} \\ \frac{-5}{-8} & \frac{-3}{-8} \end{pmatrix}=\begin{pmatrix} -\frac{3}{4} & -\frac{1}{4} \\ \frac{5}{8} & \frac{3}{8} \end{pmatrix}$$

ازموينه:

$$\begin{pmatrix} -3 & -2 \\ 5 & 6 \end{pmatrix}\cdot\begin{pmatrix} \frac{-3}{4} & -\frac{1}{4} \\ \frac{5}{8} & \frac{3}{8} \end{pmatrix}=\begin{pmatrix} \frac{9}{4}-\frac{5}{4} & \frac{3}{4}-\frac{3}{4} \\ -\frac{15}{4}+\frac{15}{4} & -\frac{5}{4}+\frac{9}{4} \end{pmatrix}=\begin{pmatrix} 1 & 0 \\ 0 & 1 \end{pmatrix}=I$$

په عمومي ډول ويلی شو، د هر $A=\begin{pmatrix} a & b \\ c & d \end{pmatrix}$ مټريکس چې ديترمېنانت يې د صفر خلاف يعنې $|A|\neq 0$ وي، معکوس لري چې له دې فورمول څخه په لاس راځي:

$$A^{-1}=\frac{1}{|A|}\begin{pmatrix} d & -b \\ -c & a \end{pmatrix}$$

پوښتنې

1. د لاندې مټريکسونو څخه کوم يو مټريکس معکوس لري.

$a)\ A=\begin{pmatrix} 5 & 1 \\ -10 & -2 \end{pmatrix}$ $\qquad b)\ B=\begin{pmatrix} 5 & 19 \\ 4 & 15 \end{pmatrix}$

2. د لاندې مټريکسونو معکوس مټريکس په لاس راوړئ او وازموئ.

1) $A=\begin{pmatrix} 1 & 2 \\ 3 & 1 \end{pmatrix}$ $\qquad$ 2) $B=\begin{pmatrix} -1 & 2 \\ 1 & 3 \end{pmatrix}$ $\qquad$ 3) $C=\begin{pmatrix} -1 & -3 \\ 1 & 1 \end{pmatrix}$

(c) ketabton.com: The Digital Library

له معکوس متریکس څخه په کاراخېستني د خطي معادلو د سیستم حل

آیا تر اوسه مو له معکوس متریکس څخه په ګټه اخېستني د خطي معادلو د سیستم د حل په اړه فکر کړی دی؟

$$X = A^{-1} \cdot B$$

فعالیت

د خطي دوه مجهوله معادلو سیستم $\begin{cases} a_1x + b_1y = c_1 \\ a_2x + b_2y = c_2 \end{cases}$ په پام کې و نیسئ:

- د ضریبونو متریکس، د مجهولینو متریکس، د ضریبونو او مجهولینو متریکس ولیکئ.
- هر متریکس د معادلې په ډول ولیکئ.
- د لاس ته راغلي معادلې اطراف د ضریبونو د متریکس په معکوس کې ضرب کړئ.

له پورتني فعالیت څخه کولای شو لاندې پایله بیان کړو:

$$A = \begin{pmatrix} a_1 & b_1 \\ a_2 & b_2 \end{pmatrix} \quad , \quad X = \begin{pmatrix} x \\ y \end{pmatrix} \quad , \quad B = \begin{pmatrix} c_1 \\ c_2 \end{pmatrix}$$

څرنګه چې A د سیستم د چپ لوري د ضریبونو متریکس، B د ښي لوري د ثابتو عددونو ستوني متریکس او X د مجهولو عددونو ستوني متریکس دی، نو د A^{-1} په پام کې نیولو سره سیستم داسې حلېږي:

$$AX = B$$

$$A^{-1} \cdot AX = A^{-1} \cdot B \quad \Rightarrow \quad (A^{-1} \cdot A)X = A^{-1} \cdot B$$

$$IX = A^{-1} \cdot B \quad \Rightarrow \quad X = \begin{pmatrix} x \\ y \end{pmatrix} = A^{-1} \cdot B$$

(c) ketabton.com: The Digital Library

لومړی مثال: له معکوس مټریکس څخه په کار اخېستنې سره، د $\begin{cases} x+2y=5 \\ x+3y=7 \end{cases}$ خطي دوه مجهوله سیستم حل کړئ.

حل: پوهېږو چې $A=\begin{pmatrix} 1 & 2 \\ 1 & 3 \end{pmatrix}$ $X=\begin{pmatrix} x \\ y \end{pmatrix}$ او $B=\begin{pmatrix} 5 \\ 7 \end{pmatrix}$ دی.

$$\begin{pmatrix} 1 & 2 \\ 1 & 3 \end{pmatrix}\begin{pmatrix} x \\ y \end{pmatrix}=\begin{pmatrix} 5 \\ 7 \end{pmatrix}$$

$$|A|=\begin{vmatrix} 1 & 2 \\ 1 & 3 \end{vmatrix}=3-2=1\neq 0$$

څرنګه چې د A مټریکس دیترمېنانت د صفر خلاف دی، نو د A مټریکس معکوس لري او په لاندې ډول یې په لاس راوړو:

$$Adj\ A=\begin{pmatrix} 3 & -2 \\ -1 & 1 \end{pmatrix}$$

$$A^{-1}=\frac{1}{|A|}\begin{pmatrix} 3 & -2 \\ -1 & 1 \end{pmatrix}$$

$$A^{-1}=\frac{1}{1}\begin{pmatrix} 3 & -2 \\ -1 & 1 \end{pmatrix}=\begin{pmatrix} 3 & -2 \\ -1 & 1 \end{pmatrix}$$

$$X=A^{-1}B=\begin{pmatrix} 3 & -2 \\ -1 & 1 \end{pmatrix}\begin{pmatrix} 5 \\ 7 \end{pmatrix}$$

$$X=\begin{pmatrix} x \\ y \end{pmatrix}=\begin{pmatrix} 3\cdot 5-2\cdot 7 \\ -1\cdot 5+1\cdot 7 \end{pmatrix}=\begin{pmatrix} 15-14 \\ -5+7 \end{pmatrix}=\begin{pmatrix} 1 \\ 2 \end{pmatrix}\ ,\ x=1\quad ,\quad y=2$$

دویم مثال: له معکوس مټریکس څخه په کار اخیستنې سره د دغه خطي معادلو $\begin{cases} 5x-2y=2 \\ 3x-\ y=3 \end{cases}$ سیستم حل کړئ.

حل: پوهېږو چې:

$$B=\begin{pmatrix} 2 \\ 3 \end{pmatrix}\ ,\quad X=\begin{pmatrix} x \\ y \end{pmatrix}\ ,\quad A=\begin{pmatrix} 5 & -2 \\ 3 & -1 \end{pmatrix}$$

$$|A|=\begin{vmatrix} 5 & -2 \\ 3 & -1 \end{vmatrix}=-5+6=1\ \Rightarrow\ A\neq 0$$

(c) ketabton.com: The Digital Library

لیدل کېږي چې $|A| \neq 0$ دی، نو A معکوس مټریکس لري.

$$AdjA = \begin{pmatrix} -1 & 2 \\ -3 & 5 \end{pmatrix}$$

$$A^{-1} = \frac{1}{|A|} AdjA = \frac{1}{1}\begin{pmatrix} -1 & 2 \\ -3 & 5 \end{pmatrix} = \begin{pmatrix} -1 & 2 \\ -3 & 5 \end{pmatrix}$$

$$X = \begin{pmatrix} x \\ y \end{pmatrix} = A^{-1}B \quad = \begin{pmatrix} -1 & 2 \\ -3 & 5 \end{pmatrix}\begin{pmatrix} 2 \\ 3 \end{pmatrix}$$

$$X = \begin{pmatrix} x \\ y \end{pmatrix} = \begin{pmatrix} -1\cdot 2 + 2\cdot 3 \\ -3\cdot 2 + 5\cdot 3 \end{pmatrix} = \begin{pmatrix} -2+6 \\ -6+15 \end{pmatrix} = \begin{pmatrix} 4 \\ 9 \end{pmatrix}$$

$$\Rightarrow \ x = 4 \quad , \quad y = 9$$

دریم مثال: د x او y په کومو قمیتونوکې لاندې معادلې په یو وخت کې صدق کوي.

$$\begin{cases} 2x - 3y = 4 \\ 4x - 6y = 1 \end{cases}$$

د یاد شوی سیستم حل د سیستم د ضریبونو د مټریکسونو له تشکیل څخه په لاس راوړو:

$$A = \begin{pmatrix} 2 & -3 \\ 2 & -6 \end{pmatrix}, \ B = \begin{pmatrix} 4 \\ 1 \end{pmatrix}, \quad X = \begin{pmatrix} x \\ y \end{pmatrix}$$

$$|A| = \begin{vmatrix} 2 & -3 \\ 4 & -6 \end{vmatrix} = -12 + 12 = 0$$

څرنګه چې د A مټریکس دیترمېنانت صفر دی، نو د A مټریکس معکوس نه لري، په پایله کې ویلای شو چې سیستم حل نه لري.

(c) ketabton.com: The Digital Library

پوښتنې

له معکوس متړیکس څخه په ګټه اخېستنې، د لاندې خطي معادلو سیستمونه حل کړئ.

$$a)\ \begin{cases} 2x - y = 1 \\ 5x - 2y = 2 \end{cases}$$

$$b)\ \begin{cases} 3p - 5q = 7 \\ 2p - 4q = 6 \end{cases}$$

$$c)\ \begin{cases} a + b = 11 \\ 4a - b = 9 \end{cases}$$

(c) ketabton.com: The Digital Library

د خطي معادلو د سیستم حل د کرامر په طریقه

Crammer's rule

آیا کولای شو، د ضریبونو د مټریکس د دیترمینانت او لــه مجهولینــو یعنــي د z, y, x ســره د متنــاظرو مټریکسونو د دیترمینانت په واسطه د خطي معادلو د سیستم حل پیدا کړو؟

$$x = \frac{|A_x|}{|A|}$$

$$y = \frac{|A_y|}{|A|}$$

$$z = \frac{|A_z|}{|A|}$$

د خطي درې مجهوله معادلو سیستم په پام کې نیسو او د ضریبونو مټریکس یې په A سره ښیو:

$$a_{11}x + a_{12}y + a_{13}z = d_1$$
$$a_{21}x + a_{22}y + a_{23}z = d_2$$
$$a_{31}x + a_{32}y + a_{33}z = d_3$$

$$A = \begin{pmatrix} a_{11} & a_{12} & a_{13} \\ a_{21} & a_{22} & a_{23} \\ a_{31} & a_{32} & a_{33} \end{pmatrix}$$

کولای شو د y, x او z قیمتونه له لاندې اړیکو څخه په لاس راوړو، په داسې حال کې چې $|A| \neq 0$ وي.

$$X = \frac{|A_x|}{|A|} \quad , \quad y = \frac{|A_y|}{|A|} \quad , \quad z = \frac{|A_z|}{|A|}$$

په پورتنیو اړیکو کې $|A_x|$، $|A_y|$ او $|A_z|$ په ترتیب سره د y, x او z اړوند متناظرو مټریکسونو دیترمینانتونه دي. د هغوی د محاسبې لپاره په لاندې ډول کړنه کوو، د سیستم زیات شوي مټریکس لیکو:

$$\left(\begin{array}{ccc|c} a_{11} & a_{12} & a_{13} & d_1 \\ a_{21} & a_{22} & a_{23} & d_2 \\ a_{31} & a_{32} & a_{33} & d_3 \end{array}\right)$$

(c) ketabton.com: The Digital Library

د $|A_x|$ د محاسبې لپاره د لومړی ستون(د x ضریبونو) په ځای څلورم ستون(هغه ثابت مقدارونه چې د سیستم ښي لوري ته پراته دی) ځای پر ځای کوو، د 3×3 مرتبې مټریکس دیترمینانت په لاس راوړو او د $|A_y|$ د محاسبې لپاره د دویم ستون(د y ضریبونه) په ځای څلورم ستون(هغه ثابت مقدارونه چې د سیستم ښي لوري ته پراته دي) ځای پر ځای کوو او د 3×3 مرتبې د مټریکس دیترمینانت محاسبه کوو. او د $|A_z|$ د محاسبې لپاره دریم ستون(د z ضریبونو) په ځای څلورم ستون ځای په ځای کوو او د 3×3 مرتبې مټریکس دیترمینانت قیمت په لاس راوړو.

فعالیت

- له پورتنیو معلوماتو څخه په ګټې اخېستنې سره $|A_x|$، $|A_y|$ او $|A_z|$ پیدا کړئ.

لومړی مثال: د $\begin{cases} x-3y=3 \\ 2x+y=2 \end{cases}$ سیستم حل د کرامر په طریقه په لاس راوړئ.

حل: $A=\begin{vmatrix} 1 & -3 \\ 2 & 1 \end{vmatrix}=1-(-6)=1+6=7\neq0$

څرنګه چې $|A|\neq0$ دي؛ نو سیستم حل لري.

اوس زیات شوی مټریکس لیکو:

$$\left(\begin{array}{cc:c} 1 & -3 & 3 \\ 2 & 1 & 2 \end{array}\right)$$

$$x=\frac{|A_x|}{|A|}=\frac{\begin{vmatrix} 3 & -3 \\ 2 & 1 \end{vmatrix}}{|A|}=\frac{3-(-6)}{7}=\frac{3+6}{7}=\frac{9}{7}$$

$$x=\frac{|A_y|}{|A|}=\frac{\begin{vmatrix} 1 & 3 \\ 2 & 2 \end{vmatrix}}{7}=\frac{2-6}{7}=-\frac{4}{7}$$

(c) ketabton.com: The Digital Library

دویم مثال: لاندې درې مجهوله سیستم د کرامر په طریقه حل کړئ.

$$\begin{cases} 3x-2y+2z=-4 \\ x+3y+z=5 \\ 2x+2y-z=11 \end{cases}$$

حل:

$$|A|=\begin{vmatrix} 3 & -2 & 2 \\ 1 & 3 & 1 \\ 2 & 2 & -1 \end{vmatrix}\begin{matrix} 3 & -2 \\ 1 & 3 \\ 2 & 2 \end{matrix} \begin{matrix} =-9-4+4-12-6-2 \\ =-21-8=-29\neq 0 \end{matrix}$$

څرنګه چې $|A|\neq 0$ دئ نو له دې امله سیستم حل لري.

$$|A_x|=\begin{vmatrix} -4 & -2 & 2 \\ 5 & 3 & 1 \\ 11 & 2 & -1 \end{vmatrix}\begin{matrix} -4 & -2 \\ 5 & 3 \\ 11 & 2 \end{matrix} \begin{matrix} =12-22+20-(66-8+10) \\ =10-68=-58 \end{matrix}$$

$$X=\frac{|A_x|}{|A|}=\frac{-58}{-29}=2$$

$$|A_y|=\begin{vmatrix} 3 & -4 & 2 \\ 1 & 5 & 1 \\ 2 & 11 & -1 \end{vmatrix}\begin{matrix} 3 & -4 \\ 1 & 5 \\ 2 & 11 \end{matrix} \begin{matrix} =-15-8+22-(20+33+4) \\ =-23+22-57=-58 \end{matrix}$$

$$y=\frac{|A_y|}{A}=\frac{-58}{-29}=2$$

$$|A_z|=\begin{vmatrix} 3 & -2 & -4 \\ 1 & 3 & 5 \\ 2 & 2 & 11 \end{vmatrix}\begin{matrix} 3 & -2 \\ 1 & 3 \\ 2 & 2 \end{matrix} =99-20-8-(-24+30-22)$$

$$=71+16=87$$

$$z=\frac{|A_z|}{A}=\frac{87}{-29}=-3$$

(c) ketabton.com: The Digital Library

میزان:

د y, x او z په لاس راغلي قیمتونه په اصلي سیستم کې وضع کوو:

$$3(2)-2(2)+2(-3)=6-4-6=-4 \quad \Rightarrow \quad -4=-4$$
$$2+3(2)-3=2+6-3=8-3=5 \quad \Rightarrow \quad 5=5$$
$$2(2)+2(2)-(-3)=4+4+3=11 \quad \Rightarrow \quad 11=11$$

پوښتنې

د لاندې معادلو سیستمونه حل کړئ.

$$a)\ \begin{cases} x+y+z=1 \\ x-y-z=2 \\ 2x+y-2z=1 \end{cases} \qquad b)\ \begin{cases} x+y-az=0 \\ ax+2y-z=0 \\ 2x+ay+2z=0 \end{cases}$$

(c) ketabton.com: The Digital Library

د معادلو د سیستم حل دگوس(Gouse) په طریقه

آیاکولای شو له مټریکس څخه په کار اخیستنې سره د x, y او z مجهول قیمتونه پیدا کړو.

$$\begin{cases} x+2y=5 \\ x+3y=7 \end{cases}$$

دگوس په طریقه د معادلو د سیستم د حل لپاره د ضریبونو مټریکس او ثابت قیمتونه لیکو وروسته په سطرونو او ستونونو، باندې لومړنی عملیي(جمع، تفریق، ضرب او تقسیم) سرته رسوو، یا سطرونه او ستونونه په یو سکالر کې ضربوو چې په پایله کې دوه مجهوله له منځه ځي او دریم مجهول محاسبه کیږي ، وروسته د نورو مجهولونو قیمت په لاس راوړو، د مټریکس سطرونه په $R_1, R_2, R_3, ...$ ښیو:

لومړی مثال: لاندې د خطي معادلو سیستم دگوس په طریقه حل کړئ.

$$\begin{cases} x+2y=5 \\ x+3y=7 \end{cases}$$

حل:د ضریبونو مټریکس لیکو:

$$\left(\begin{array}{cc|c} 1 & 2 & 5 \\ 1 & 3 & 7 \end{array}\right) \xrightarrow[\text{لومړی سطر منفي دوم سطردتفریق حاصل په دویم سطر کې}]{R_1 - R_2 \to R_2} \begin{pmatrix} 1 & 2 & 5 \\ 0 & -1 & -2 \end{pmatrix} \xrightarrow[\text{دویم سطر په(-1) کې ضرب بدلون په دویم سطر کې}]{R_2 \cdot (-1) \to R_2}$$

$$\left(\begin{array}{cc|c} 1 & 2 & 5 \\ 0 & 1 & 2 \end{array}\right) \Rightarrow y=2, \quad \begin{array}{l} x+2y=5 \\ x+2(2)=5 \Rightarrow x=5-4=x=1 \end{array}$$

پاملرنه: $R_1 - R_2 \to R_2$ په دې معنا چې له لومړي سطر څخه دویم سطر تفریق شوی او په دویم سطر کې بدلون لیکل شوی دی.

$R_2(-1) \to R_2$ داسې مفهوم لري چې دویم سطر په (-1) کې ضرب شوی او په دویم سطر کې لیکل شوی دی.

(c) ketabton.com: The Digital Library

فعالیت

- د خطي دوه مجهوله معادلو سیستم د گوس په طریقه حل کړئ.

$$\begin{cases} x+2y=-3 \\ 2x-y=4 \end{cases}$$

دویم مثال: د لاندې درې مجهوله معادلو سیستم د گوس په طریقه حل کړئ.

$$\begin{cases} 2x+3y-z=5 \\ 3x+y+2z=11 \\ 4x-2y+z=3 \end{cases}$$

حل: لومړی د سیستم د مجهولینودضریبونو او ثابتو عددونو متریکس لیکو:

$$\begin{array}{c} R_1 \\ R_2 \\ R_3 \end{array}\left(\begin{array}{ccc|c} 2 & 3 & -1 & 5 \\ 3 & 1 & 2 & 11 \\ 4 & -2 & 1 & 3 \end{array}\right)$$

په لومړی پړاو کې د x ضریب په دویم سطر کې له منځه وړو. داسې چې لومړی سطر په -3 کې ضرب د دویم سطر له دوه چند سره جمع او په دویم سطر کې یې لیکو:

$$\left(\begin{array}{ccc|c} 2 & 3 & -1 & 5 \\ 3 & 1 & 2 & 11 \\ 4 & -2 & 1 & 3 \end{array}\right) \xrightarrow{-3R_1+2R_2 \to R_2} \left(\begin{array}{ccc|c} 2 & 3 & -1 & 5 \\ 0 & -7 & 7 & 7 \\ 4 & -2 & 1 & 3 \end{array}\right)$$

په دویم گام کې د x ضریب په دریم سطر کې له منځه وړو داسې چې لومړی سطر په -2 کې ضرب له دریم سطر سره جمع او په دریم سطر کې یې لیکو:

$$\left(\begin{array}{ccc|c} 2 & 3 & -1 & 5 \\ 0 & -7 & 7 & 7 \\ 4 & -2 & 1 & 3 \end{array}\right) \xrightarrow{-2R_1+R_3 \to R_3} \left(\begin{array}{ccc|c} 2 & 3 & -1 & 5 \\ 0 & -7 & 7 & 7 \\ 0 & -8 & 3 & -7 \end{array}\right)$$

په دریم پړاو کې د y ضریب له دریم سطر څخه حذفوو، داسې چې دویم سطر په -8 کې ضرب د دریم سطر له 7 چند سره جمع او په دویم سطر کې یې لیکو:

$$\left(\begin{array}{ccc|c} 2 & 3 & -1 & 5 \\ 0 & -7 & 7 & 7 \\ 0 & -8 & 3 & -7 \end{array}\right) \xrightarrow{-8R_2+7R_3 \to R_3} \left(\begin{array}{ccc|c} 2 & 3 & -1 & 5 \\ 0 & -7 & 7 & 7 \\ 0 & 0 & -35 & -105 \end{array}\right)$$

(c) ketabton.com: The Digital Library

له دریم سطر څخه کولای شو، د z قیمت په لاس راوړو:

$$-35z=-105 \quad \Rightarrow \quad z=3$$

د z قمیت په دویم سطر کې وضع او د y قیمت په لاس راوړو:

$$-7y+7z=7 \quad \Rightarrow \quad -7y+21=7 \quad \Rightarrow \quad -7y=-14 \quad , \quad y=2$$

په دریم پړاو کې د y او z قیمتونه په لومړي سطر کې اېږدو او x په لاس راځي.

$$2x+3y-z=5 \Rightarrow 2x+3\cdot 2-3=5 \quad \Rightarrow \quad 2x+3=5$$

$$2x=5-3=2 \quad , \quad x=1$$

د خطي معادلو د سیستم حل عبارت دی له: $(x,y,z)=(1,2,3)$

دریم مثال: د لاندې خطي معادلاتو سیستم د گوس په طریقه حل کړئ.

$$2x_1+4x_2+6x_3=18$$
$$4x_1+5x_2+6x_3=24$$
$$2x_1+7x_2+12x_3=40$$

حل:

$$\left(\begin{array}{ccc|c} 2 & 4 & 6 & 18 \\ 4 & 5 & 6 & 24 \\ 2 & 7 & 12 & 40 \end{array}\right) \xrightarrow[-2R_1+R_2\to R_2]{\text{لومړی پړاو}} \left(\begin{array}{ccc|c} 2 & 4 & 6 & 18 \\ 0 & -3 & -6 & -12 \\ 2 & 7 & 12 & 40 \end{array}\right)$$

$$\xrightarrow[-R_1+R_3\to R_3]{\text{دویم پړاو}} \left(\begin{array}{ccc|c} 2 & 4 & 6 & 18 \\ 0 & -3 & -6 & -12 \\ 0 & 3 & 6 & 22 \end{array}\right) \xrightarrow[R_2+R_3\to R_3]{\text{دریم پړاو}} \left(\begin{array}{ccc|c} 2 & 4 & 6 & 18 \\ 0 & -3 & -6 & -12 \\ 0 & 0 & 0 & 10 \end{array}\right)$$

لیدل کېږي چې په لاس راغلی متریکس کې د x_1, x_2 او x_3 ضریبونه په دریم سطر کې صفر دی، په داسې حال کې چې په یاد شوي سطر کې ثابت عدد 10 دی او دا غیر ممکن دی چې ($x_1=x_2=x_3=0=10$) نو سیستم حل نه لري.

(c) ketabton.com: The Digital Library

فعالیت

د لاندې معادلو سیستم حل او میزان کړئ.

$$\begin{cases} x_2 + x_3 = 0 \\ x_1 + x_3 = 2 \\ x_1 + x_2 = 0 \end{cases}$$

پاملرنه: که چیرې د خطي معادلو په سیستم کې یو له مجهولینو څخه موجود نه وي، د هغه ضریب صفر په پام کې نیسو، وروسته د خطي معادلو د ضریبونو او د ثابتو مقدارونو متریکس تشکیلوو:

پوښتنې

د لاندې خطي معادلو سیستمونه د گوس په طریقه حل کړئ.

$a)\ \begin{cases} 3x - y = -5 \\ x + 3y = 5 \end{cases}$

$b)\ \begin{cases} 2x + 4y - 10z = -2 \\ 3x + 9y - 21z = 0 \\ x + 5y - 12z = 1 \end{cases}$

$c)\ \begin{cases} 2x + 2y = 2 \\ x + 2y = 3 \\ -3y = -6 \end{cases}$

(c) ketabton.com: The Digital Library

د شپږم څپرکي مهم ټکي

د متریکس تعریف: یوه ګډېږ عددونه یا توري چې په سطري او ستوني ډول په یوه مستطیلي جدول کې ځای پر ځای شوي وي. د متریکس(Matrix) په نامه یادېږي.

د متریکسونو ډولونه:

- **سطري متریکس**: هغه متریکس چې یوازې یو سطر ولري.
- **ستوني متریکس**: هغه متریکس چې یوازې یو ستون ولري.
- **صفري متریکس**: هغه متریکس چې ټول عناصر یې صفرونه وي.
- **مربعي متریکس**: هغه متریکس چې د سطرونو او ستونونو شمېر یې سره برابر وي.
- **مساوي متریکسونه**: دوه متریکوسونه، هغه وخت سره مساوي دي چې ټول عناصر یې یو په یو سره برابر او مساوي وی.
- قطري متریکس هغه متریکس چې ټول عناصر یې پرته له اصلي قطر څخه صفرونه وي، قطر ي متریکس بلل کېږي.
- **سکالر متریکس**: هر قطري متریکس چې د اصلي قطر عناصر یې سره برابر وي، سکالري متریکس بلل کېږي.
- **واحد متریکس**: په هر سکالري متریکس کې که د اصلي قطر عناصر د 1 عدد وي، واحد متریکس بلل کېږي.

په متریکسونو باندې لومړني عملیات:

- **د متریکسونو جمع او تفریق**: د متریکسونو جمع او تفریق هغه وخت امکان لري چې:

$$A_{m\times n} \pm B_{m\times n} = (a_{ij})_{m\times n} \pm (b_{ij})_{m\times n} = (a_{ij} \pm b_{ij})_{m\times n} = (C_{ij})_{m\times n} = C_{m\times n}$$

د متریکسونو د جمعې او تفریق خواص:

1) $A + B = B + A$ 2) $A - B \neq B - A$

3) $(A \pm B) \pm C = A \pm (B \pm C)$ 4) $A + 0 = 0 + A = A$

5) $A + (-A) = -A + A = 0$

په متریکس کې د سکالر ضربول: که $K \in IR$ او $A = (a_{ij})_{m\times n}$ وي، نو:

$$KA = K(a_{ij})_{m\times n} = (C_{ij})_{m\times n} = C_{m\times n}$$

په متریکس کې د سکالر ضرب خواص:

$a)\ \alpha(A+B) = \alpha A + \alpha B$

$b)\ (\alpha+\beta)A = \alpha A + \beta A$

$c)\ \alpha(\beta A) = (\alpha\beta)A = \beta(\alpha A)$

د دوو متریکسونو ضرب: د دوو متریکسونو ضرب هغه وخت ممکن دی چې د لومړی متریکس د ستونونو شمېر، د دویم متریکس د سطرونو له شمېر سره برابر وي، که $A = (a_{ij})_{m\times n}$ او $B = (b_{ij})_{n\times p}$ وي، نو:

$$A \cdot B = (a_{ij})_{m\times n} \cdot = (b_{ij})_{n\times p} = (C_{ij})_{m\times p} = C_{m\times p}$$

(c) ketabton.com: The Digital Library

یعنې د دوو مټریکسونو د ضرب حاصل هغه دریم مټریکس دی چې د سطرونو شمېر یې له لومړی مټریکس سره او د ستونونو شمېر یې له دویم مټریکس سره برابر وي.

د مټریکسونو د ضرب خواص: که A او B دوه مټریکسونه وي، نو:

1) $AB \neq BA$ 2) $(AB)C = A(BC)$

3) $A(B+C) = AB + AC$ 4) $I \cdot A = A \cdot I = A$

5) $K(AB) = (KA)B = A(KB)$

د یوه مټریکس ترانسپوز مټریکس: که د یوه $A_{m\times n}$ مټریکس ستونونه په سطرونو او سطرونه په ستونونو بدل شي، هغه نوی مټریکس چې لاسته راځي ،د ترانسپوز مټریکس په نامه یادېږي. د A ترانسپوز مټریکس په A^T سره ښيي.

مثلثي مټریکس: که په یوه مټریکس کې د اصلي قطر پورتني او یا ښکتني عناصر ټول صفرونه وي، نوموړی مټریکس د مثلثي مټریکس په نامه یادېږي.

متناظر مټریکس: که د A یو مټریکس له خپل ترانسپوز A^T مټریکس سره برابر شي($A = A^T$) نو د A مټریکس ته متناظر مټریکس وايي.

دیترمېنانت: که د A مټریکس یوه حقیقي عدد ته نسبت ورکړل شي، د A د مټریکس له دیترمېنانت څخه عبارت دی، او د $|A|$ یا $\det A$ په شکل سره ښودل کېږي.

د دیترمېنانت خواص:

1. که د $A_{n\times n}$ مټریکس د یوه سطر او یا ستون ټول عناصر صفرونه وي، نو دیترمېنانت یې صفر دی، یعنې: $\det A = |A| = 0$
2. که د دیترمېنانت دوه سطرونه او یا دوه ستونونه سره برابر(مساوي) وي، نو دیترمېنانت یې صفر دی. $|A| = 0$
3. که $A_{n\times n}$ مټریکس د یوه سطر یا ستون عناصر د بل سطر یا ستون د عناصرو مضرب وي، نو دیترمېنانت یې صفر دی. $|A| = 0$
4. د A مټریکس او د A ترانسپوز مټریکس دیترمېنانتونه سره مساوي وي، یعنې: $|A^T| = |A|$

د مټریکسونو ضربي معکوس: د $A = (a_{ij})_{m\times n}$ مربعي مټریکس په پام کې نیسو ،که چیرې د B مربعي مټریکس داسې موجود وي چې $AB = BA = I$ ، په دې صورت کې د B مټریکس د A د مټریکس معکوس دی او د A د مټریکس معکوس مټریکس په A^{-1} سره ښيي: $A \cdot A^{-1} = A^{-1} \cdot A = I$

د خطي معادلو د سیستم حل:

- له معکوس مټریکس څخه په ګټه اخېستنې د خطي معادلو د سیستم حل.
- د خطي معادلو د سیستم حل د کرامر په طریقه.
- دګوس په طریقه د خطي معادلو د سیستم حل.

(c) ketabton.com: The Digital Library

د څپرکي پوښتنې

لاندې پوښتنو ته ځلور ځوابونه ورکړل شوي دي، له سم ځواب څخه کړی تاو کړئ.

1. که $|A|=3$ وي، نو $|A^{-1}|$ پیدا کړئ.

$a)\ \frac{1}{3}$ $\quad b)\ 9$ $\quad c)\ \frac{1}{9}$ $\quad d)\ 3$

2. که $A=\begin{pmatrix} 2m-3 & -1 \\ 1 & m \end{pmatrix}$ معکوس منونکی متریکس وي، نو د m قیمت به څو وي؟

$a)\ m=1,\frac{1}{2}$ $\quad b)\ m\neq 1$ $\quad c)\ m=0$ $\quad d)\ m\neq 1,\frac{1}{2}$

3. که $A=\begin{pmatrix} 3 & 1 \\ 5 & 2 \end{pmatrix}$ وي، د x هغه متریکس په لاس راوړئ چې په دغه رابطه $Ax=A^{-1}$ کې صدق وکړي.

$a)\ \begin{pmatrix} 9 & 5 \\ 25 & 14 \end{pmatrix}$ $\quad b)\ \begin{pmatrix} 9 & -5 \\ -25 & 14 \end{pmatrix}$

$c)\ \begin{pmatrix} 9 & 5 \\ -25 & -16 \end{pmatrix}$ $\quad d)\ \begin{pmatrix} -9 & 5 \\ -25 & -12 \end{pmatrix}$

4. د $\begin{pmatrix} 2 & 1 \\ -2 & 1 \end{pmatrix}$ متریکس لاندې د $y=2x$ د خط بدلون منونکي خط پیدا کړئ.

a) د y محور $\quad$ b) د x محور $\quad$ c) $y+2x=0$ $\quad$ d) $y=0$

5. د x په کومو قیمتونو دغه دیترمېنانت $\begin{vmatrix} 1 & x & x^2 \\ 1 & 2 & 4 \\ 1 & 3 & 9 \end{vmatrix}$ صفر دی؟

$a)\ x=1,2$ $\quad b)\ x=3,1$ $\quad c)\ x=\frac{1}{2},3$ $\quad d)\ x=3,2$ .6

7. د $\begin{vmatrix} 2 & -1 & 3 \\ 0 & 1 & -2 \\ 1 & 3 & 4 \end{vmatrix}$ دیترمېنانت حاصل په لاس راوړئ.

$a)\ 29$ $\quad b)\ 39$ $\quad c)\ 19$ $\quad d)\ 9$

(c) ketabton.com: The Digital Library

لاندې پوښتنې حل کړئ.

1. که $A=\begin{pmatrix}1 & 3\\ 0 & 4\end{pmatrix}$ او $B=\begin{pmatrix}-5 & 1\\ 2 & 3\end{pmatrix}$ وي، لاندې محاسبې غوښتل شوې دي:

$a)\ 3A-2B$ $\qquad$ $b)\ -4A+3B$

2. فرض کړئ که $A=\begin{pmatrix}1 & 0 & 2\\ -1 & 0 & 3\end{pmatrix}$ او $B=\begin{pmatrix}2 & 0\\ -1 & 3\\ 2 & -1\end{pmatrix}$ راکړل شوی وي، نو AB او BA محاسبه کړئ او وواياست چې $AB=BA$ دی.

3. لاندې مټريکسونه په پام کې ونيسي:

$$C=\begin{pmatrix}-2 & 4\\ 0 & -1\end{pmatrix}\ ,\quad B=\begin{pmatrix}3 & 4\\ -2 & 2\end{pmatrix}\ ,\quad A=\begin{pmatrix}2 & 4\\ 0 & 1\end{pmatrix}$$

اشتراکي خاصيت، توزيعي خاصيت او د مټريکسونو ضرب د درو مټريکسونو لپاره وښاياست.

4. لاندې ديترمېنانت په لنډ ډول محاسبه کړئ.

$$A=\begin{vmatrix}1 & 2 & -1\\ 1 & 0 & 2\\ 2 & 1 & 1\end{vmatrix}$$

5. د لاندې مټريکس معکوس مټريکس د الحاق(ad joint) په طريقه پيدا کړئ.

$$M=\begin{pmatrix}2 & -5\\ 3 & -9\end{pmatrix}$$

6. د لاندې خطي معادلو سيستمونه د کرامر په طريقه حل کړئ.

$$a)\ \begin{cases}2x+y+z=6\\ x-2y+2z=10\\ 3x-y-z=4\end{cases} \qquad b)\ \begin{cases}x_1-2x_2=4\\ 2x_1+4x_2=5\end{cases}$$

7. د لاندې خطي معادلو سيستمونه د گوس په طريقه حل کړئ.

$$a)\ \begin{cases}2x-3y+3z=0\\ 3x+2y-5z=0\\ 5x-4y-2z=0\end{cases} \qquad b)\ \begin{cases}2x+3y-7=1\\ 2y+27=-2\end{cases}$$

8. د لاندې خطي معادلو سيستمونه د معکوس مټريکس په طريقه حل کړئ.

$$a)\ \begin{cases}3x+y+1=0\\ 4x+3y-2=0\end{cases} \qquad b)\ \begin{cases}x-y=2\\ x+2y=-1\end{cases}$$

(c) ketabton.com: The Digital Library

اووم څپرکی

وکتورونه

(c) ketabton.com: The Digital Library

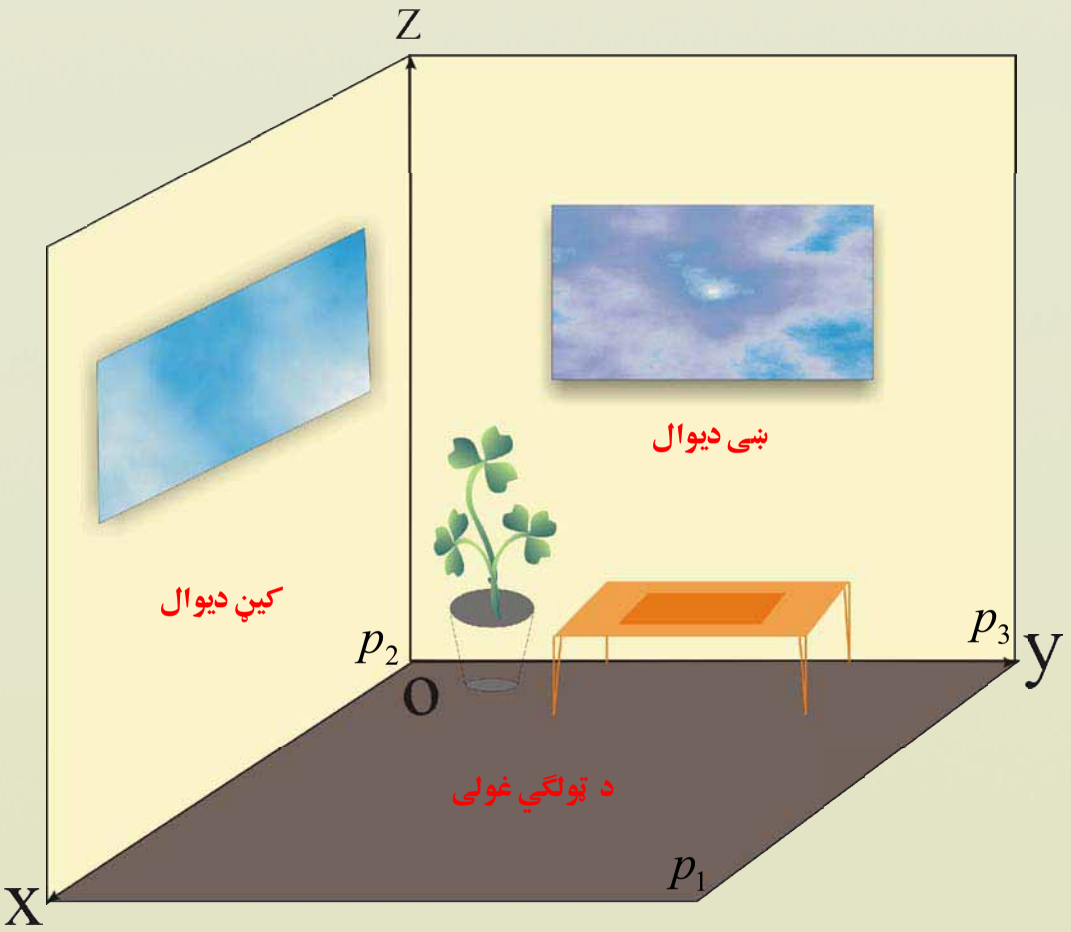

(c) ketabton.com: The Digital Library

د وضیعه کمیتونو په قایم سیستم کې وکتورونه

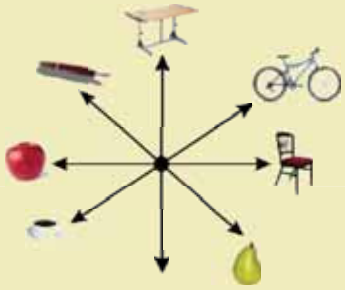

له یوه ټاکلي ټکي څخه د هغې شاوخوا بېلابېلو پرتو شیانو ته لنډه لاره په نښه کړئ.

تعریف

جهت لرونکي قطعه خط ته وکتور وايي، یا په بل عبارت هغه کمیت چې هم مقدار لري او هم جهت لري؛ لکه قوه، فاصله، تعجیل او داسې نور. هر غشی د یو وکتور ممثل دی.

هغه وکتور چې مبداء یې د وضعیه کمیتونو د قایم سیستم په مبداء کې پروت وي، د شعاع وکتور (Position Vector) په نامه یادیږي.

فعالیت

- د وضعیه کمیاتو په قایم سیستم کې شعاع وکتور داسې رسم کړئ چې د پای ټکی یې د B (5,5) مختصات ولري.
- د پورتنی راکړل شوي وکتور درې ممثل وکتورونه په راکړل شوو قایمو مخصاتو کې داسې رسم کړئ چې وکتور او شعاع وکتورونه یې توپیر سره ولري.
- یو بل وکتور رسم کړئ چې له پورتني وکتور سره مساوي او مخالف لوري او شعاع وکتور وي.

له پورتني فعالیت څخه لاندې پایله ترلاسه کېږي.

پایله: په یوه مستوي او په فضا کې هر ممثل وکتور د خپل شعاع وکتور په اندازه وي، نولرو چې:

1. د $\vec{a}$ او $\vec{b}$ دوه وکتورونه هغه وخت مساوي بلل کېږي، چې اوږدوالی یې مساوي، $(|\vec{a}|=|\vec{b}|)$ موازي او د یو جهت لرونکی وي.
2. که چېرې یو وکتور $\vec{AB}=0$ وي، په دې صورت کې د $\vec{AB}$ وکتور صفري وکتور (Zero Vector) بلل کیږي.

(c) ketabton.com: The Digital Library

3. دوه وکتورونه هغه وخت مخالف یا منفي بلل کیږي چې اوږدوالی یې مساوي او جهت یې مخالف وي، د بیلګې په توګه:

که $\vec{OA}=\vec{a}$ وي، نو $\vec{AO}=-\vec{a}$ دی، په داسې حال کې چې: $(|\vec{OA}|=|\vec{AO}|)$ وي.

تعریف: د وضعیه کمیتونو په قایم سیستم کې یو وکتور په ستوني شکل داسې ښوول کیږي $\vec{a}=\begin{pmatrix} a_x \\ a_y \end{pmatrix}$ په داسې حال کې چې a_x د x پرمحور وضعیه کمیت او a_y د y پرمحور د $\vec{a}$ وکتور فاصله او ترتیب ښیي.

لومړی مثال: د وضعیه کمیتونو په قایم سیستم کې د $\vec{a}=\begin{pmatrix} 3 \\ 2 \end{pmatrix}$ او $\vec{b}=\begin{pmatrix} 2 \\ 3 \end{pmatrix}$ وکتورونه وښایاست؟

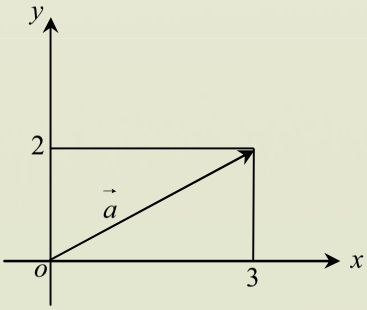

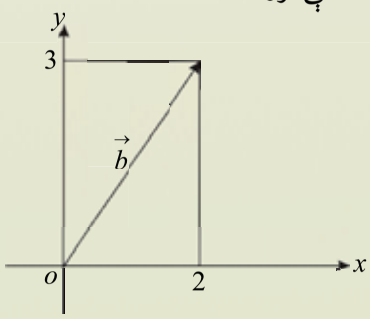

حل: د پورتني تعریف له مخې لرو:

یادونه: د یو وکتور د ښوولو لپاره یوه مستوي په دې خاطر کارول کیږي، چې د قایم مخصاتو په سیستم کې د یو ټکي د ښودلو لپاره د مختصاتو په سیستم کې یوازې یو ځای شته، په داسې حال کې چې په مستوي کې د یو وکتور د ښودلو لپاره چې هماغه وکتور په مستوي کې ځای نیولی شي، بې نهایت ځایونه شته.

پوښتنې

1. د هغو وکتورونو لپاره چې په لومړي مثال کې ورکړل شوي دي، مطلوب دي:
   a. د هر یوه وکتور درې ممثل وکتورونه رسم کړئ.
   b. دواړه وکتورونه د شعاع وکتور په موقعیت کې رسم کړئ.
   c. د هغوی مخالف وکتورونه کوم وکتورونه دي؟

(c) ketabton.com: The Digital Library

د دوو ټکو ترمنځ واټن او منځنی ټکی

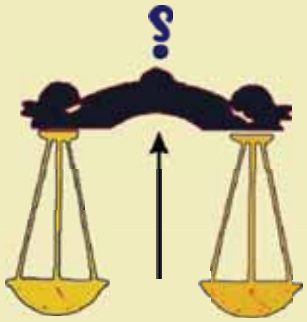

د تلې دوه یو شان او هم وزنه پلې په پام کې نیسو، چې د یو شاهین په دواړو خواوو کې تړل شوي دي. د تلې د شاهین په لاس کې نیولو لپاره کوم ټکی وټاکو چې په نیولو یې د تلې پلې تعادل غوره کړي؟

فعالیت

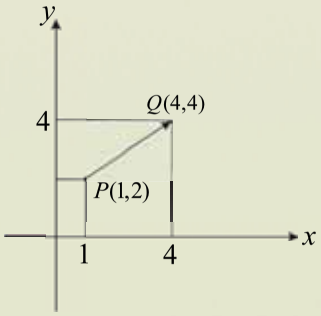

د وضعیه کمیاتو په قایم سیستم کې د لاندې شکل په څیر $P(1,2)$ او $Q(4,4)$ ټکې په پام کې ونیسئ:

- د $\overrightarrow{PQ}$ د وکتور اوږدوالی څومره دی؟
- آیا د $\overrightarrow{PQ}$ د وکتور د اوږدوالی یا د P او Q دوو ټکو ترمنځ د واټن لپاره فارمول ورکولای شئ؟
- د $\overrightarrow{PQ}$ د منځني ټکي وضعیه کمیتونه څومره دي؟
- آیا کولای شئ د دوو ټکو د واټن او د هغوی د منځني ټکي لپاره د فورمول په واسطه یو عمومي حالت څرګند کړئ؟

د پورتني فعالیت له پای څخه لاندې پایلې ته رسېږو:

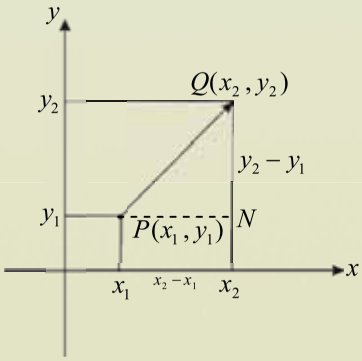

پایله: د $\vec{a}=\overrightarrow{PQ}$ وکتور د هرو دوو اختیاري ټکو لپاره چې $P(x_1,y_1)$ مبداء او $Q(x_2,y_2)$ انجام دی په دې صورت کې وکتور په $\vec{a}=\begin{pmatrix}a_x\\a_y\end{pmatrix}=\begin{pmatrix}x_2-x_1\\y_2-y_1\end{pmatrix}$ سره ښیو، د $\overset{\Delta}{PQN}$ قایم الزاویه مثلث په پام کې نیولو سره د $|\vec{a}|$ د وکتور اوږدوالی عبارت دی، له: $|\vec{a}|=\sqrt{a_x^2+a_y^2}$

- د $\overrightarrow{PQ}$ منځنی ټکی عبارت دی، له:

$$M=\begin{pmatrix}x_m\\y_m\end{pmatrix}=\begin{pmatrix}\dfrac{x_1+x_2}{2}\\[2ex]\dfrac{y_1+y_2}{2}\end{pmatrix}$$

(c) ketabton.com: The Digital Library

لومړی مثال: د $P(1,2)$ او $Q(4,4)$ د دوو ټکو ترمنځ واټن او منځنی ټکی پیدا کړئ؟

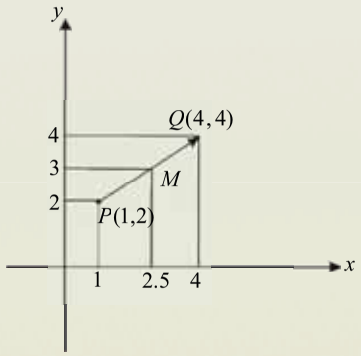

حل: د منځني ټکي د فورمول په کارولو سره لرو:

$$M=\begin{pmatrix} x_m \\ y_m \end{pmatrix}=\begin{pmatrix} \frac{1+4}{2} \\ \frac{2+4}{2} \end{pmatrix}=\begin{pmatrix} \frac{5}{2} \\ \frac{6}{2} \end{pmatrix}=\begin{pmatrix} 2.5 \\ 3 \end{pmatrix}$$

نو د منځني ټکي وضعیه کمیت له $M=\begin{pmatrix} 2.5 \\ 3 \end{pmatrix}$ څخه عبارت دی او د P او Q د دوو ټکو د واټن د پیداکولو لپاره د فیثاغورث د قضیې په پام کې نیولو سره لرو:

$$|\vec{PQ}|=\sqrt{a_x^{\,2}+a_x^{\,2}}=\sqrt{(x_2-x_1)^2+(y_2-y_1)^2}=\sqrt{(4-1)^2+(4-2)^2}=\sqrt{3^2+2^2}=\sqrt{13}$$

دویم مثال: د $A(2,4)$ او $B(5,5)$ د ټکو ترمنځ واټن او منځنی ټکی پیدا کړئ.

حل: د منځني ټکي د فورمول په کارولو سره لرو:

$$M=\begin{pmatrix} x_m \\ y_m \end{pmatrix}=\begin{pmatrix} \frac{2+5}{2} \\ \frac{5+4}{2} \end{pmatrix}=\begin{pmatrix} \frac{7}{2} \\ \frac{9}{2} \end{pmatrix}=\begin{pmatrix} 3.5 \\ 4.5 \end{pmatrix}$$

$$|\vec{AB}|=\sqrt{(x_2-x_1)^2+(y_2-y_1)^2}=\sqrt{(5-2)^2+(5-4)^2}=\sqrt{9+1}=\sqrt{10}$$

پوښتنې

د لاندې درکړ شوو ټکو ترمنځ واټن او منځني ټکي پیدا کړئ.

i) $B(2,7)$, $A(3,4)$

ii) $N(5,1)$, $M(1,5)$

iii) $Q(8,8)$, $P(1,8)$

(c) ketabton.com: The Digital Library

وکتورونه په سطح او فضا کې

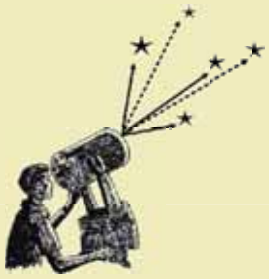

د تلسکوپ په واسطه د ستورو د تګلوري لیدل په فضا کې ځانګړې وکتورونه ښیي.

د یوې سطحې پرمخ د وکتورونو لپاره یوه بېلګه راوړلای شئ؟

فعالیت

د لاندې شکل له مخې د وضعیه کمیاتو د قایم سیستم او د $IR^2=\{(x,y)\ /\ x,y\in IR\}$ سټ په پام کې نیولو سره لاندې فعالیت سرته ورسوئ.

- د وضعیه کیماتو په سیستم کې د P یو ټکی چې وضعیه کمیتونه یې (x,y) دی، په مستوي کې وټاکئ.
- د $\vec{u}$ یو شعاع وکتور چې وضعیه کمیتونه یې $\begin{pmatrix} x \\ y \end{pmatrix}$ دي، د وضعیه کمیتونو په سیستم کې وښیئ.
- په مستوي کې د P یو ټکی چې وضعیه کمیتونه یې (x,y) دي، په مستوي کې له $\vec{u}$ یو وکتور سره څه توپیر لري چې وضعیه کمیتونه یې $\begin{pmatrix} x \\ y \end{pmatrix}$ وي؟
- د $\vec{u}=\begin{pmatrix} x \\ y \end{pmatrix}$ او $\vec{v}=\begin{pmatrix} x' \\ y' \end{pmatrix}$ دوه اختیاري وکتورونه او $a\in IR$ یو سکالر لپاره په هندسي توګه د وضعیه کمیتونو په قایم سیستم کې په جلا جلا ډول وښیئ، چې:

i) $\vec{u}+\vec{v}=\begin{pmatrix} x \\ y \end{pmatrix}+\begin{pmatrix} x' \\ y' \end{pmatrix}=\begin{pmatrix} x+x' \\ y+y' \end{pmatrix}$ (د جمعې قاعده)

ii) $a\cdot\vec{u}=a\begin{pmatrix} x \\ y \end{pmatrix}=\begin{pmatrix} ax \\ ay \end{pmatrix}$ (دسکالري ضرب قاعده)

تعریف: د هغو ټولو مرتبو جوړو سټ چې د پورته قاعدې په څېر د جمعې او سکالري ضرب قاعدې پرې تطبیق وي، د IR^2 (مستوي) د وکتورونو فضا او یا په مستوي کې د وکتور په نامه یادېږي.

له پورتني فعالیت او تعریف څخه لاندې پایله لاسته راځي:

(c) ketabton.com: The Digital Library

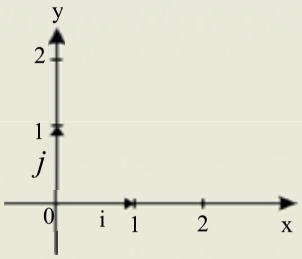

پایله: د دوو ځانګړو وکتورونو $\vec{i}=\begin{pmatrix}1\\0\end{pmatrix}$ او $\vec{j}=\begin{pmatrix}0\\1\end{pmatrix}$ په پام کې نېولو سره چې اوږدوالی یې یو واحد او $|\vec{i}|=|\vec{j}|$ دي. $\vec{u}=\begin{pmatrix}x\\y\end{pmatrix}$ هر اختیاري وکتور لپاره لرو:

$$\vec{u}=\begin{pmatrix}x\\y\end{pmatrix}=\begin{pmatrix}x\\0\end{pmatrix}+\begin{pmatrix}0\\y\end{pmatrix}=x\begin{pmatrix}1\\0\end{pmatrix}+y\begin{pmatrix}0\\1\end{pmatrix}=x\vec{i}+y\vec{j}$$

$$\Rightarrow \vec{u}=\begin{pmatrix}x\\y\end{pmatrix}=x\vec{i}+y\vec{j}$$

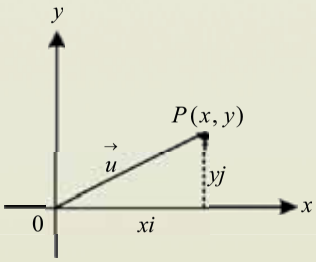

$\vec{i}$ او $\vec{j}$ واحد وکتورونه دی چې د x او y محورونو په امتداد پراته دي.

واحد وکتور(unit victor): هغه وکتور دی چې طول یې یو واحد او د مختصې د جهت د تزاید لپاره ترې کار اخلي.

لومړی مثال: که $\vec{u}=\begin{pmatrix}1\\-3\end{pmatrix}$ او $\vec{v}=\begin{pmatrix}2\\5\end{pmatrix}$ وي، د لاندې وکتورونو قیمت پیدا کړئ.

(i): $\vec{u}+\vec{v}=?$ (ii): $4\vec{u}+2\vec{v}=?$ (iii): $\vec{u}-\vec{v}=?$

(iv): $\vec{u}-\vec{u}=?$ (v): $|\vec{u}|=?$

حل:

$$i)\quad \vec{u}+\vec{v}=\begin{pmatrix}1\\-3\end{pmatrix}+\begin{pmatrix}2\\5\end{pmatrix}=\begin{pmatrix}1+2\\-3+5\end{pmatrix}=\begin{pmatrix}3\\2\end{pmatrix}=3\vec{i}+2\vec{j}$$

$$ii)\quad 4\vec{u}+2\vec{v}=4\begin{pmatrix}1\\-3\end{pmatrix}+2\begin{pmatrix}2\\5\end{pmatrix}=\begin{pmatrix}4+4\\-12+10\end{pmatrix}=\begin{pmatrix}8\\-2\end{pmatrix}=8\vec{i}-2\vec{j}$$

$$iii)\quad \vec{u}-\vec{v}=\begin{pmatrix}1\\-3\end{pmatrix}-\begin{pmatrix}2\\5\end{pmatrix}=\begin{pmatrix}1-2\\-3-5\end{pmatrix}=\begin{pmatrix}-1\\-8\end{pmatrix}=-\vec{i}-8\vec{j}$$

$$iv)\quad \vec{u}-\vec{u}=\begin{pmatrix}1\\-3\end{pmatrix}-\begin{pmatrix}1\\-3\end{pmatrix}=\begin{pmatrix}0\\0\end{pmatrix}=0$$

$$v)\quad |\vec{u}|=\sqrt{1^2+(-3)^2}=\sqrt{1+9}=\sqrt{10}$$

پوښتنه

1. که $\vec{u}=\begin{pmatrix}2\\-1\end{pmatrix}$ او $\vec{v}=\begin{pmatrix}3\\2\end{pmatrix}$ وي، $\vec{u}+2\vec{v}$، $\vec{u}-2\vec{v}$ او $2\vec{u}+4\vec{v}$ پیدا کړئ.

(c) ketabton.com: The Digital Library

په درې بعدي فضا کې د ټکي مختصات

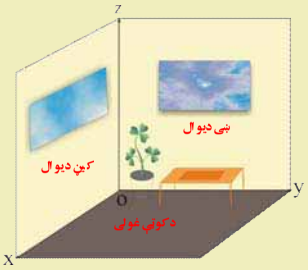

که د ټولګي په فضا کې یو ټکی وټاکئ آیا داسې یوه د حل لاره شته چې د ټکي واټن نسبت د ټولګي غولی او مجاور دیوال ته وټاکو؟

تعریف

درې بُعدي IR^3 فضا د ټولو هغو مرتبو درې ګونو (x,y,z) څخه عبارت دی چې په لاندې ډول تعریفېږي:

$$IR^3 = IR \times IR \times IR = \{(x,y,z) / x,y,z \in IR\}$$

هغه درې مستویګانې p_3, p_2, p_1 چې دوه په دوه یو په بل عمود دي، د درې بُعدي فضا د مختصاتو مستویګانې بلل کېږي.

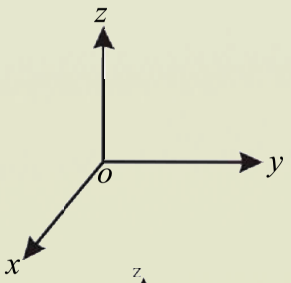

د دغو مستویګانو د دوه په دوه ګډ فصل درې قایمې زاویې جوړوي چې هغه د درې بُعدي فضا قایم مختصات بولي. د درې بعدي فضا قایم مختصات داسې نوموي چې که یو تن ودرېږي، هغه محور چې د لیدونکي د تنې په لور دی، د z محور او هغه محور چې د لیدونکی د لید په لور دی د y محور او هغه محور چې د لیدونکو د ښی لاس په لور پروت دی، د x محور دی او د دغو درې واړو محورونو د تقاطع ټکی له O ټکي څخه عبارت دی . چې د قایمو مختصاتو مبداء ښیي.

په درې بعدي فضا کې د یوه ټکي مختصات له هغه واټن څخه عبارت دی چې له درې واړو مستویګانو څخه یې لري.

د ټکی واټن د مختصاتو له مستویګانو څخه په $|x|$، $|y|$ او $|z|$ سره ښیي.

په درې بعدي فضا کې د یوه ټکي د ځای ټاکل:

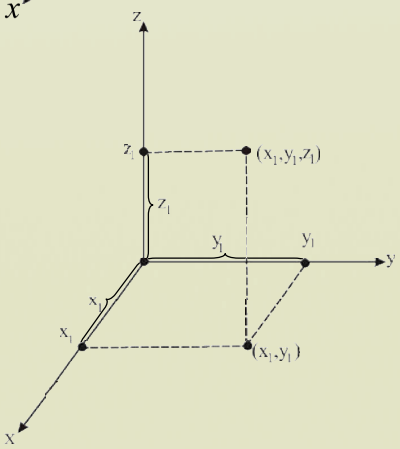

د درې بعدي فضا په قایمو مختصاتو کې د $A(x_1, y_1, z_1)$ ټکي د ټاکلو لپاره د هرې مختصې په اړوند محور باندې د مختصې د علامې په پام کې نیولو سره فاصلې جلا کوو، لومړی د x له محور څخه موازي خط د y له محور سره رسموو، د تقاطع ټکی یې چې (x,y) دی، پیدا او وروسته له یاد شوي ټکي څخه یو بل خط موازي د z له محور سره رسموو، په پایله کې د تقاطع ټکی په لاس راځي چې په دې ترتیب د ټکی ټاکل په درې بعدي فضا کې بشپړېږي.

(c) ketabton.com: The Digital Library

یادونه: په درې بعدي فضا کې د y, x او z مختصو منفي جهتونه د نوموړو محورونو له امتداد یافته څخه عبارت دی.

فعالیت

- د $A(2,4,3)$ او $B(-2,-3,3)$ ټکي د درې بعدي فضا قایم سیستم کې وښایاست.

په فضا کې د $P(x,y,z)$ یو ټکی چې د $\overrightarrow{OP}$ وکتور له $\vec{u}$ سره مساوي دی، د IR^2 د فضا په شان په درې بعدي په فضا یا IR^3 کې هم د جمعې او سکالري ضرب قاعدې د $\vec{u}$ او $\vec{v}$ دواړو وکتورونو لپاره او د a سکالر لپاره صورت نیسي:

$$\vec{u}+\vec{v}=\begin{pmatrix}x\\y\\z\end{pmatrix}+\begin{pmatrix}x'\\y'\\z'\end{pmatrix}=\begin{pmatrix}x+x'\\y+y'\\z+z'\end{pmatrix}$$ (د جمعې قاعده)

$$a\cdot\vec{u}=a\begin{pmatrix}x\\y\\z\end{pmatrix}=\begin{pmatrix}ax\\ay\\az\end{pmatrix}$$ (د سکالري ضرب قاعده)

لومړی مثال: که $\vec{v}=\begin{pmatrix}2\\1\\3\end{pmatrix}$ او $\vec{w}=\begin{pmatrix}-1\\4\\0\end{pmatrix}$ وي، $\vec{v}+\vec{w}$ ، $\vec{v}-\vec{w}$ ، $2\vec{w}$ او $\left|v-2\vec{w}\right|$ پیدا کړئ.

حل: لرو چې:

$$i)\quad \vec{v}+\vec{w}=\begin{pmatrix}2\\1\\3\end{pmatrix}+\begin{pmatrix}-1\\4\\0\end{pmatrix}=\begin{pmatrix}2-1\\1+4\\3+0\end{pmatrix}=\begin{pmatrix}1\\5\\3\end{pmatrix}$$

$$ii)\quad \vec{v}-\vec{w}=\begin{pmatrix}2\\1\\3\end{pmatrix}-\begin{pmatrix}-1\\4\\0\end{pmatrix}=\begin{pmatrix}2+1\\1-4\\3-0\end{pmatrix}=\begin{pmatrix}3\\-3\\3\end{pmatrix}$$

$$iii)\quad 2\vec{w}=2\begin{pmatrix}-1\\4\\0\end{pmatrix}=\begin{pmatrix}-2\\8\\0\end{pmatrix}$$

$$iv)\quad \left|\vec{v}-2\vec{w}\right|=\left|\begin{pmatrix}2\\1\\3\end{pmatrix}-\begin{pmatrix}-2\\8\\0\end{pmatrix}\right|=\left|\begin{pmatrix}2+2\\1-8\\3-0\end{pmatrix}\right|=\left|\begin{pmatrix}4\\-7\\3\end{pmatrix}\right|=\sqrt{4^2+(-7)^2+3^2}$$

$$=\sqrt{16+49+9}=\sqrt{74}$$

(c) ketabton.com: The Digital Library

یادونه:

A- کیـدای شـي سـطحي تـه ورتـه درې واحـد وکتورونـه $\vec{i}=\begin{pmatrix}1\\0\\0\end{pmatrix}$ ، $\vec{j}=\begin{pmatrix}0\\1\\0\end{pmatrix}$ ، $\vec{k}=\begin{pmatrix}0\\0\\1\end{pmatrix}$ چـې:

$|\vec{i}|=|\vec{j}|=|\vec{k}|=1$ دي، په درې بعدي فضا کې په پام کې نیول شوی، د z,y,x محورونو پـه امتـداد د واحـد د وکتورونو په نامه یاد کړو. د جمعې د قاعدې په پام کې نیولو سره د $\vec{v}=\begin{pmatrix}x\\y\\z\end{pmatrix}$ هر اختیـاري وکتـور د واحـد وکتور په پام کې نیولو سره په لاندې توګه ښـودلی شو:

$$\vec{v}=\begin{pmatrix}x\\y\\z\end{pmatrix}=\begin{pmatrix}x\\0\\0\end{pmatrix}+\begin{pmatrix}0\\y\\0\end{pmatrix}+\begin{pmatrix}0\\0\\z\end{pmatrix}=x\vec{i}+y\vec{j}+z\vec{k}$$

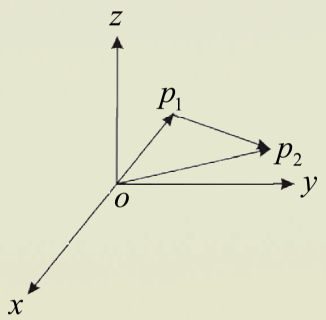

B- **پـه فـضا کـې د دوو ټکـو تـرمنځ واټـن:** کـه چېـرې $\vec{OP_1}$ او $\vec{OP_2}$ د $P_1(x_1,y_1,z_1)$ او $P_2(x_2,y_2,z_2)$ د ټکو دوه شعاع وکتورونه وي، په دې توګه لرو:

$$\overrightarrow{OP_1}+\overrightarrow{P_1P_2}=\overrightarrow{OP_2}\quad\Rightarrow\quad\overrightarrow{P_1P_2}=\overrightarrow{OP_2}-\overrightarrow{OP_1}$$

$$\Rightarrow\quad\overrightarrow{p_1p_2}=\begin{pmatrix}x_2-x_1\\y_2-y_1\\z_2-z_1\end{pmatrix}$$

نو د P_1 او P_2 د ټکو ترمنځ د واټن د پیداکولو لپاره لرو:

$$\left|\vec{P_1P_2}\right|=\sqrt{(x_2-x_1)^2+(y_2-y_1)^2+(z_2-z_1)^2}$$

پورتنی فورمول د P_1 او P_2 ټکو ترمنځ واټن ښیي.

C- که په درې بُعدي فضا کې د یو ټکي واټن لـه مبـدأ څخـه مطلـوب وي یعنـې $(x_1,y_1,z_1)=(0,0,0)$ او $(x_2,y_2,z_2)=(x,y,z)$ وي؛ نو د ټکي واټن له مبدأ څخـه د لانـدې فورمـول پـه واسـطه پیـداکـولای شو:

$$\left|\overrightarrow{p_1p_2}\right|=\sqrt{(x-0)^2+(y-0)^2+(z-0)^2}=\sqrt{x^2+y^2+z^2}$$

(c) ketabton.com: The Digital Library

دویم مثال: که $\vec{a}=(-5\ ,\ 4\ ,\ 5)$ وی؛ نو د نوموړي شعاع وکتور طول څو دی؟

حل: د شعاع وکتور موقعیت ته په کتنې څرنګه چې د شعاع وکتور مبدأ د وضعیه کمیاتو په مبدأ کې پرته ده د C جز له فورمول څخه ګټه اخلو:

$$\left|\vec{a}\right|=\sqrt{x^2++y^2+z^2}=\sqrt{(-5)^2+4^2+5^2}=\sqrt{25+16+25}=\sqrt{66}$$

دریم مثال: که $\vec{u}=2\vec{i}+3\vec{j}+\vec{k}$ ، $\vec{v}=4\vec{i}+6\vec{j}+2\vec{k}$ او $\vec{w}=6\vec{i}-9\vec{j}-3\vec{k}$ راکړل شوی وي.

ومومئ $i)\ \vec{u}+2\vec{v}=?$ $\qquad ii)\ \left|\vec{u}-\vec{v}-\vec{w}\right|=?$

حل: لرو چې:

$$i)\ \vec{u}+2\vec{v}=2\vec{i}+3\vec{j}+\vec{k}+2(4\vec{i}+6\vec{j}+2\vec{k})$$

$$=2\vec{i}+3\vec{j}+\vec{k}+8\vec{i}+12\vec{j}+4\vec{k}=(10\vec{i}+15\vec{j}+5\vec{k})$$

$$ii)\ \left|(2-4-6)\vec{i}+(3-6-9)\vec{j}+(1-2+3)\vec{k}\right|=\left|-8\vec{i}-12\vec{j}+2\vec{k}\right|$$

$$=\sqrt{(-8)^2+(-12)^2+2^2}=\sqrt{64+144+4}$$

$$=\sqrt{212}$$

پوښتنې

1. د $\vec{u}$ او $\vec{v}$ وکتورونو جهت ته واحد وکتور پیدا کړئ.
2. په دریم مثال کې چې $\vec{u},\vec{v}$ او $\vec{w}$ وکتورونه راکړل شوي دي په پام کې ونیسئ او لاندې پوښتنو ته ځوابونه ومومئ.

$a)\ 2\vec{u}-6\vec{v}+4\vec{w}=?$ $\qquad b)\ |\vec{u}-\frac{1}{3}\vec{v}-2\vec{w}|=?$

3. $\vec{u}$ او $\vec{v},\vec{v}$ او $\vec{w},\vec{w}$ او $\vec{u}$ وکتورونو ترمنځ واټن پیدا کړئ.
4. هغه وکتور واحدونه پیدا کړئ چې د $\vec{u},\vec{v}$ او $\vec{w}$ وکتورونو په جهت پراته دي؟

(c) ketabton.com: The Digital Library

د یوه وکتور د جهت زاویې او کوساینونه

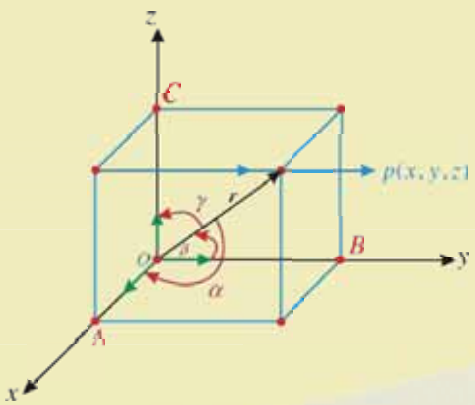

تعریف: که د $\vec{r}$ شعاع وکتور د قایمو مختصاتو له محورونو سره په ترتیب د β, α او γ زاویې جوړې کړي په دې صورت کې شکل ته په پام لیکلای شو:

$$\overrightarrow{OP} = \vec{r}$$

$$\overrightarrow{OA} = \vec{r}_x$$

$$\overrightarrow{OB} = \vec{r}_y$$

$$\overrightarrow{OC} = \vec{r}_z$$

کولای شو د $\vec{r}$ د وکتور د جهت کوساینونه په لاندې ډول ولیکو:

$$\cos\alpha = \frac{x}{r} \Rightarrow x = r\cos\alpha$$

$$\cos\beta = \frac{y}{r} \Rightarrow y = r\cos\beta$$

$$\cos\gamma = \frac{z}{r} \Rightarrow z = r\cos\gamma$$

د پورتنیو اړیکو چپ لوری مربع کوو او وروسته یې سره جمع کوو:

$$\cos^2\alpha + \cos^2\beta + \cos^2\gamma = \frac{x^2}{r^2} + \frac{y^2}{r^2} + \frac{z^2}{r^2} = \frac{x^2 + y^2 + z^2}{r^2}$$

پوهېږو چې $x^2 + y^2 + z^2 = r^2$ دی، نو:

$$\cos^2\alpha + \cos^2\beta + \cos^2\gamma = \frac{r^2}{r^2} = 1$$

فعالیت

که چېرې په یوه درې بعدي فضا کې $\vec{v} = \overrightarrow{OP} = x\vec{i} + y\vec{j} + z\vec{k}$ وکتور چې د صفر خلاف دی، ورکړ شوی وي، داسې چې د پورته شکل په شان α , β او γ په ترتیب سره د $\vec{v}$ وکتور زاویې او $\vec{i}, \vec{j}, \vec{k}$ واحد وکتورونه وي، په دې ډول لاندې فعالیت اجرا کړئ.

(c) ketabton.com: The Digital Library

- آیا ویلاي شئ چې د α , β او γ زاویې په کومه اندازه تحول کوي؟
- آیا له پورتنیو زاویو څخه یوه یې منفي کیدای شي؟
- که چیرې له زاویو څخه یوه یې صفر شي، د وکتور د موقعیت په هکله څه ویلای شئ؟
- د $\vec{v}$ د وکتور جهت زاویو کوساین لپاره یوه ګډه اړیکه پیدا کړئ؟

له پورتني فعالیت څخه لاندې پایلې ته رسیږو:

پایله: که په فضا کې د $\vec{v}$ یو وکتور، چې صفر نه وي، یعنې $\vec{v}=\begin{pmatrix} x \\ y \\ z \end{pmatrix}$ ، راکړل شوی وي، نو د جهت د زاویو د کوساینونو ترمنځ لاندې اړیکې شته:

$$\cos^2\alpha+\cos^2\beta+\cos^2\gamma=1$$

د پورتنی پایلې د ثبوت لپاره پوهیږو، چې:

$$\left|\vec{v}\right|=\left|\begin{pmatrix} x \\ y \\ z \end{pmatrix}\right|=\left|x\vec{i}+y\vec{j}+z\vec{k}\right|=\sqrt{x^2+y^2+z^2}$$

له بلې خوا د جهت د واحد وکتور یا د $\vec{v}=\vec{OP}$ مسیر عبارت دی، له:

$$\frac{\vec{v}}{\left|\vec{v}\right|}=\begin{pmatrix} \dfrac{\vec{v}_x}{\left|\vec{v}\right|} \\ \dfrac{\vec{v}_y}{\left|\vec{v}\right|} \\ \dfrac{\vec{v}_z}{\left|\vec{v}\right|} \end{pmatrix}$$

پوښتنې

1. که $\vec{u}=\vec{i}+2\vec{j}-\vec{k}$ ، $\vec{v}=3\vec{i}-2\vec{j}+2\vec{k}$ او $\vec{w}=5\vec{i}-\vec{j}+3\vec{k}$ وي، پیدا کړئ؟

$a)\ \vec{u}+2\vec{v}+\vec{w}=?$ $\qquad b)\ v-3\vec{w}=?$ $\qquad c)\ \left|3\vec{v}+\vec{w}\right|=?$

2. د α د اندازه داسې پیدا کړئ چې د $\alpha\vec{i}+(\alpha+1)\vec{j}+2\vec{k}$ وکتور اوږدوالی مساوي په 3 وي.

(c) ketabton.com: The Digital Library

د دوو وکتورونو د سکالري ضرب حاصل

د دوو وکتورونو د سکالر ضرب حاصل د انجینرۍ او فزیک په زده کړه کې په کاریږي او د هغو ترمنځ زاویې په پام کې نیولو سره له یو سکالري کمیت سره مساوي دی، که چیرې:

$$\vec{a}\cdot\vec{b}=|\vec{a}|\cdot|\vec{b}|\cdot\cos\theta$$

$\vec{a}\cdot\vec{b}=|\vec{a}|\cdot|\vec{b}|\cdot\cos\theta$ وي، نو $\vec{a}\cdot\vec{b}=\vec{b}\cdot\vec{a}$ ده، که نه؟

تعریف

$\vec{u}$ او $\vec{v}$ دوه وکتورونه چې صفر نه وي په مستوي یا فضاکې په پام کې نیسو.

د $\vec{u}$ او $\vec{v}$ سکالري ضرب حاصل په $\vec{u}\cdot\vec{v}$ سره ښیو، چې حاصل یې عبارت دی، له: $\vec{u}\cdot\vec{v}=|\vec{u}|\cdot|\vec{v}|\cos\theta$

په داسې حال کې چې θ د $\vec{u}$ او $\vec{v}$ ترمنځ زاویه جوړه کړې او $(0\le\theta\le\pi)$ سره دي.

فعالیت

د وکتورونو د سکالري ضرب د حاصل په پام کې نیولو سره وښایاست، چې:

$i)$ $\vec{i}\cdot\vec{i}=1,\quad \vec{j}\cdot\vec{j}=1,\quad \vec{k}\cdot\vec{k}=1$

$ii)$ $\vec{i}\cdot\vec{j}=0,\quad \vec{j}\cdot\vec{k}=0,\quad \vec{k}\cdot\vec{i}=0$

$iii)$ $\vec{u}\cdot\vec{v}=\vec{v}\cdot\vec{u}$

$iv)$ که $\vec{u}$ او $\vec{v}$ د صفر خلاف او $\vec{u}\cdot\vec{v}=0$ وي، نو وکتورونه یو پر بل عمود دي.

- د دوه $\vec{a}=a_1\vec{i}+b_1\vec{j}$ او $\vec{b}=a_2\vec{i}+b_2\vec{j}$ وکتورونو لپاره د $\vec{a}\cdot\vec{b}$ دضرب حاصل د $a_1a_2+b_1b_2$ له سکالري قیمت سره مساوي دی.
- په فضاکې د $\vec{a}\cdot\vec{b}$ د ضرب حاصل مطلوب یا غوښتل شوی په دې ډول چې $\vec{a}=a_1\vec{i}+b_1\vec{j}+c_1\vec{k}$ او $\vec{b}=a_2\vec{i}+b_2\vec{j}+c_2\vec{k}$ وي.

د وکتورونو د سکالري ضرب حاصل لپاره له پورتني فعالیت څخه لاندې پایله لاسته راځي.

پایله: که $\vec{u}$، $\vec{v}$ او $\vec{w}$ درې اختیاري وکتورونه او c یو حقیقي عدد وي، نو لرو:

(c) ketabton.com: The Digital Library

$$\vec{u}\cdot\vec{v}=0 \quad \Rightarrow \quad \vec{u}\perp\vec{v} \qquad (i$$

$$\vec{u}\cdot\vec{v}=\vec{v}\cdot\vec{u} \qquad (ii$$ (د ضرب تبادلوي خاصيت يا ځانګړتيا).

$$\vec{u}(\vec{v}+\vec{w})=\vec{u}\,\vec{v}+\vec{u}\,\vec{w} \qquad (iii$$ (د ضرب توزيعي خاصيت په جمع).

$$(c\cdot\vec{u})\,\vec{v}=c(\vec{u}\cdot\vec{v}) \qquad (iv$$ در ضرب توزيعي خاصيت.

لومړی مثال: که $\vec{u}=a_1\,\vec{i}+b_1\,\vec{j}+c_1\,\vec{k}$ او $\vec{v}=a_2\,\vec{i}+b_2\,\vec{j}+c_2\,\vec{k}$ دوه وکتورونه د صفر خلاف وي، د سکالري ضرب حاصل يې پيدا کړئ.

حل: د تعريف له مخې لرو چې:

$$\vec{u}\cdot\vec{v}=(a_1\,\vec{i}+b_1\,\vec{j}+c_1\,\vec{k})(a_2\,\vec{i}+b_2\,\vec{j}+c_2\,\vec{k})$$

$$=a_1\cdot a_2(\vec{i}\cdot\vec{i})+a_1b_2\cdot(\vec{i}\cdot\vec{j})+a_1c_2(\vec{i}\cdot\vec{k})+b_1a_2(\vec{j}\cdot\vec{i})+b_1b_2(\vec{j}\cdot\vec{j})+b_1c_2(\vec{j}\cdot\vec{k})$$

$$+c_1\cdot a_2(\vec{k}\cdot\vec{i})+c_1b_2(\vec{k}\cdot\vec{j})+c_1c_2(\vec{k}\cdot\vec{k})=a_1a_2+b_1b_2+c_1c_2$$

دويم مثال: که $\vec{v}=\begin{pmatrix}x_1\\y_1\end{pmatrix}$ او $\vec{w}=\begin{pmatrix}x_2\\y_2\end{pmatrix}$ د يو ې مستوي دوه وکتورونه وي، وښايا ست چې:

$$\vec{v}\cdot\vec{w}=x_1x_2+y_1y_2$$

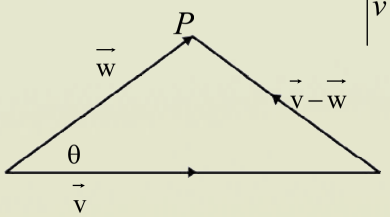

حل: د تعريف له مخې لرو: $\left|\vec{v}-\vec{w}\right|^2=\left|\vec{v}\right|^2+\left|\vec{w}\right|^2-2\vec{v}\cdot\vec{w}\cdot\cos\theta$

څرنګه چې $\vec{v}=\begin{pmatrix}x_1\\y_1\end{pmatrix}$ ، $\vec{w}=\begin{pmatrix}x_2\\y_2\end{pmatrix}$ په پايله کې $\vec{v}-\vec{w}=\begin{pmatrix}x_1-x_2\\y_1-y_2\end{pmatrix}$ دي، نو د پورتنۍ اړيکې څخه لرو:

$$\left|x_1-x_2\right|^2+\left|y_1-y_2\right|^2=\left|x_1^2+y_1^2\right|+\left|x_2^2+y_2^2\right|-2\left|\vec{v}\right|\cdot\left|\vec{w}\right|\cos\theta$$

$$\Rightarrow -2x_1x_2-2y_1y_2=-2\left|\vec{v}\right|\cdot\left|\vec{w}\right|\cos\theta\,/\div -2$$

$$\Rightarrow x_1x_2+y_1y_2=\left|\vec{w}\right|\cdot\left|\vec{v}\right|\cos\theta=\vec{v}\cdot\vec{w}$$

(c) ketabton.com: The Digital Library

دریم مثال: که چېرې د $\vec{u}=\vec{i}+2\vec{j}-\vec{k}$ او $\vec{v}=\vec{i}+2\vec{j}-\vec{k}$ وکتورونه درکړ شوي وي، د سکالري ضرب حاصل یې پیدا کړئ.

حل: د فورمول په پام کې نیولو سره لرو:

$$\vec{u}\cdot\vec{v}=(\vec{i}+2\vec{j}-\vec{k})(\vec{i}+2\vec{j}-\vec{k})=i^2+4j^2+k^2=1+4+1=6$$

څلورم مثال: وښایاست چې د $\vec{u}=2\vec{i}-4\vec{j}+5\vec{k}$ او $\vec{v}=4\vec{i}-3\vec{j}-4\vec{k}$ وکتورونه یو پر بل عمود دي.

حل: په دې هکله لرو:

$$\vec{u}\cdot\vec{v}=(2\vec{i}-4\vec{j}+5\vec{k})(4\vec{i}-3\vec{j}-4\vec{k})=(2)(4)+(-4)(-3)+(5)(-4)$$

$$=8+12-20=0 \quad \Rightarrow \vec{u}\perp\vec{v}$$

څرنګه چې د وکتورونو د سکالري ضرب حاصل مساوي په صفر شو، نو وکتورونه یو پر بل عمود دي.

پنځم مثال: د α قیمت داسې پیدا کړئ چې د $2\vec{i}+\alpha\vec{j}+5\vec{k}$ او $3\vec{i}+\vec{j}+\alpha\vec{k}$ وکتورونه یو پر بل عمود وي.

حل: د $\vec{u}$ او $\vec{v}$ وکتورونو له عمود والي څخه دې پایلې ته رسېږو چې: $\vec{u}\cdot\vec{v}=0$ دی، نو لرو:

$$\vec{u}\cdot\vec{v}=(2\vec{i}+\alpha\vec{j}+5\vec{k})\,(3\vec{i}+\vec{j}+\alpha\vec{k})=0 \quad \Rightarrow \quad 6+\alpha+5\alpha=0\ ,\ \alpha=-1$$

شپږم مثال: وښایاست چې د $2\vec{i}-\vec{j}+\vec{k}$ ، $\vec{i}-3\vec{j}-5\vec{k}$ او $3i-4j-4k$ وکتورونه د یو قایم الزاویه مثلث ضلعې دی.

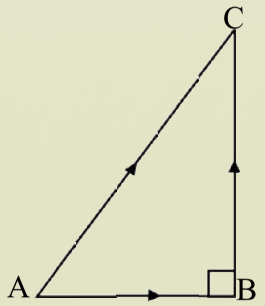

حل: که $\overrightarrow{AB}=2\vec{i}-\vec{j}+\vec{k}$ او $\overrightarrow{BC}=\vec{i}-3\vec{j}-5\vec{k}$ د مطلوب مثلث دوه ضلعې په پام کې ونیسو، نو دریمه ضلع یې د مثلث د وکتورونو د جمعې حاصل په پام کې نیولو سره چې د مثلث دریمه ضلع ټاکې عبارت دی له:

$$\vec{AB}+\vec{BC}=(2\vec{i}-\vec{j}+\vec{k})+(\vec{i}-3\vec{j}-5\vec{k})$$

(چې د مثلث له دریمې ضلعې څخه عبارت دی) $3\vec{i}-4\vec{j}-4\vec{k}$ اوس ښیو چې نوموړی مثلث قایم الزاویه دی، د دې لپاره د وکتوري ضرب حاصل $\vec{AB}\cdot\vec{BC}=0$ وي.

$$\vec{AB}\cdot\vec{BC}=(2\vec{i}-\vec{j}+\vec{k})\,(\vec{i}-3\vec{j}-5\vec{k})$$

$$=(2)(1)+(-1)(-3)+(1)(-5)=2+3-5=0$$

$$\Rightarrow \vec{AB}\perp\vec{BC}$$

(c) ketabton.com: The Digital Library

پوښتنې

1. وښایاست چې د $\vec{v}=a\vec{i}+b\vec{j}+c\vec{k}$ د وکتور مرتسمونه د $\vec{k},\vec{j},\vec{i}$ واحد کتورونو په امتداد په ترتیب سره له c,b,a سره مساوي دي.

2. وښایاست چې هر $\overset{\Delta}{ABC}$ کې لاندې اړیکې وجود لري:

$i)\ a^2=b^2+c^2-2bc\cdot\cos A$ $\qquad$ $ii)\ a=b\cdot\cos C+c\cdot\cos B$

3. ثبوت کړئ چې: $\cos(\alpha-\beta)=\cos\alpha\cos\beta+\sin\alpha\sin\beta$

(c) ketabton.com: The Digital Library

د وکتوري ضرب حاصل

The cross Product

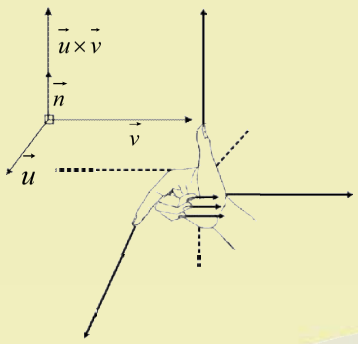

د راکړل شوي شکل له مخې د کوم لاس (ښي یا کیڼ) په واسطه د $\vec{v}\cdot\vec{u}$ او $\vec{u}\times\vec{v}$ وکتورونه داسې وښیو چې $\vec{u}$ د ورغوي په جهت، $\vec{v}$ د څنګل په جهت او $\vec{u}\times\vec{v}$ د ښی لاس د غټې ګوتې په لور واقع شي؟

تعریف

د $\vec{u}$ او $\vec{v}$ دوه وکتورونه، چې صفر نه وي، په پام کې نیسو. د $\vec{u}$ او $\vec{v}$ دوو وکتورونو د وکتوري ضرب حاصل په $\vec{u}\times\vec{v}$ چې($\vec{u}$ کرس $\vec{v}$ لوستل کیږي) عبارت دی، له: یعنې د دوو وکتورونو وکتوري ضرب له هغه دریم وکتور څخه عبارت دی چې د دوی د مبدأ په ټکي عمود وي.

$$\vec{u}\times\vec{v}=(|\vec{u}|\cdot|\vec{v}|\sin\theta)\,\vec{n}$$

په داسې حال کې چې θ د $\vec{u}$ او $\vec{v}$ $(0\le\theta\le\pi)$ وکتورنو تر منځ زاویه او $\vec{n}$ د $\vec{u}$ او $\vec{v}$ د وکتورونو په واسطه جوړه شوې مستوي له عمود واحد وکتور څخه عبارت دی، د ښي لاس قاعدې په واسطه (Right hand rule) ښودل کیږي.

د دوو وکتورونو وکتوري ضرب

مخکې له دې چې د دوو وکتورنو وکتوري ضرب توضیح کړو، لازمه ده چې د وکتورونو خطي ترکیب، وکتوري فضا، د وکتورونو خطي خپلواکي(استقلال) په لنډ ډول تر څېړنې لاندې ونیسو.

1. **د وکتورونو خطي ترکیب**: د یوه ستې د وکتورونو د سکالري مضربونو مجموعه د همغه ستې د وکتورونو د خطي ترکیب په نامه یادېږي.

که $\vec{a}_1,\vec{a}_2,\ \dots,\vec{a}_n$ د یوه ستې وکتورونه او $\alpha_1,\alpha_2,\ \dots,\alpha_n\in IR$ سکالرونه وي، په دې صورت کې د $\vec{a}$ وکتور په داسې حال کې چې $\vec{a}=\alpha_1\vec{a}_1+\alpha_2\vec{a}_2+\dots+\alpha_n\vec{a}_n$ وي، $\vec{a}$ وکتور د $\vec{a}_1,\vec{a}_2,\ \dots,\vec{a}_n$ وکتورونو د خطي ترکیب په نامه یادېږي.

لومړی مثال: که $\vec{a}_1=2i+j-3k$ او $\vec{a}_2=i+2j+2k$ وکتورونه راکړل شوی وي، د هغوی خطي ترکیب په لاس راوړئ، په داسې حال کې چې $\alpha_1=5$ او $\alpha_2=2$ وي.

(c) ketabton.com: The Digital Library

حل:

$$\vec{a} = 5\vec{a}_1 + 2\vec{a}_2 = 5(2i + j - 3k) + 2(i + 2j + 2k)$$
$$= 10i + 5j - 15k + 2i + 4j + 4k$$
$$= 12i + 9j - 11k$$

د $\vec{a}$ وکتور د $\vec{a}_1$ او $\vec{a}_2$ وکتورونو د خطي ترکیب په نامه یادیږي.

دویـــم مثـــال: کـــه $\vec{a_1} = (2,3)$ او $\vec{a_2} = (5,1)$ وکتورونـــه راکـــړل شـــوی وي، وښایاســـت چـــې د $\vec{a} = (6\ ,-5)$ وکتور د $\vec{a_1}$ او $\vec{a_2}$ وکتورونو خطي ترکیب دی.

حل: څرنګه چې $\alpha_1\ ,\ \alpha_2 \in IR$ سکالرونه دي، نو:

$$\vec{a} = (6\ ,-5) = \alpha_1(2\ ,3) + \alpha_2(5\ ,1)$$
$$= (6\ ,-5) = (2\alpha_1\ ,3\alpha_1) + (5\alpha_2\ ,\alpha_2)$$
$$= (6\ ,-5) = (2\alpha_1 + 5\alpha_2\ ,3\alpha_1 + \alpha_2)$$
$$\Rightarrow \begin{cases} 2\alpha_1 + 5\alpha_2 = 6 \\ 3\alpha_1 + \alpha_2 = -5 \end{cases}$$

له پورتني سیستم څخه د α_1 او α_2 قیمتونه په لاس راوړو:

$$\begin{array}{r} 3 \\ 2 \end{array}\begin{cases} 2\alpha_1 + 5\alpha_2 = 6 \\ 3\alpha_1 + \alpha_2 = -5 \end{cases}$$
$$6\alpha_1 + 15\alpha_2 = 18$$
$$-6\alpha_1 \pm 2\alpha_2 = \mp 10$$
$$13\alpha_2 = 28 \Rightarrow \alpha_2 = \frac{28}{13}$$
$$2\alpha_1 + 5\frac{28}{13} = 6$$
$$2\alpha_1 + \frac{140}{13} = 6 \Rightarrow 2\alpha_1 = 6 - \frac{140}{13} = \frac{78-140}{13}$$
$$2\alpha_1 = \frac{-62}{13} \Rightarrow \alpha_1 = -\frac{62}{26} = -\frac{31}{13}$$
$$\vec{a} = (6\ ,-5) = \alpha_1(2\ ,3) + \alpha_2(5\ ,1)$$
$$\vec{a} = (6\ ,-5) = -\frac{31}{13}(2\ ,3) + \frac{28}{13}(5\ ,1)$$

یعنې که α_1 او α_2 قیمتونه په $\vec{a_1}$ او $\vec{a_2}$ وکتورنو کې ضرب شي، په پایله کې د $\vec{a}$ وکتور پـه لاس راځي، نو ومولیدل چې $\vec{a_1}$ او $\vec{a_2}$ وکتورونه د $\vec{a}$ د وکتور خطي ترکیب دی.

(c) ketabton.com: The Digital Library

د طبعي واحد وکتورونو د خطي ترکیب په واسطه د یوه وکتور ښودل:

که په دوه بعدي، درې بعدي او بلاخره په n بعدي فضاکې شعاع وکتورونه راکړل شوی وي. کولای شو هغه د واحد وکتورونو د ضریبونو د مجموعې په شکل په لاندې ډول وښیو.

a) که دوه بعدي فضا وي $(x_1, x_2) = (x_1, 0) + (0, x_2)$

نو: $= x_1(1, 0) + x_2(0, 1)$

که $e_2 = (0,1)$ او $e_1 = (1, 0)$ وي.

نو: $(x_1, x_2) = e_1 x_1 + e_2 x_2$

او په بل ډول یې هم لیکلای شو:

$$(x, y) = (x, 0) + (0, y) = x(1,0) + y(0, 1)$$
$$= xe_1 + ye_2 = xi + yj$$

b) که فضا درې بعدي وي، نو په لاندې ډول کړنه کوو:

$$(x_1, x_2, x_3) = (x, y, z) = (x_1, 0, 0) + (0, x_2, 0) + (0, 0, x_3)$$
$$= x_1(1, 0, 0) + x_2(0, 1, 0) + x_3(0, 0, 1)$$

څرنګه چې $e_1 = (1,0,0)$, $e_2 = (0,1,0)$ او $e_3 = (0,0,1)$ په درې بُعدي فضاکې واحد وکتورونه دي، نو:

$$(x_1, x_2, x_3) = x_1 e_1 + x_2 e_2 + x_3 e_3$$
$$(x, y, z) = xi + yj + zk$$

c) په عمومي حالت کې که فضا n بعدي وي

$$(x_1, x_2, \ldots, x_n) = (x_1, 0, \ldots, 0) + (0, x_2, \ldots, 0) + \ldots + (0, 0, \ldots, x_n)$$
$$= x_1(1, 0, \ldots, 0) + x_2(0, 1, \ldots, 0) + \ldots + x_n(0, 0, \ldots, 1)$$
$$= x_1 e_1 + x_2 e_2 + \ldots + x_n e_n$$

په داسې حال کې چې $e_1, e_2, \ldots, e_n$ طبعي واحد وکتورونه دي.

د وکتورونو خطي خپلواکي: د $\vec{a}_1, \vec{a}_2, \ldots, \vec{a}_n$ وکتورونه په یوه وکتوري ساحه کې خطي خپلواکي(خطي استقلال) لري، که چیرې دغه خطي ترکیب $\alpha_1 \vec{a}_1 + \alpha_2 \vec{a}_2 + \ldots + \alpha_n \vec{a}_n = 0$ مساوي په صفر وي او همدارنګه $\alpha_1 = \alpha_2 = \ldots = \alpha_n = 0$ وي.

فعالیت

که $S = \{(1, 0, 0), (0, 1, 0), (0, 0, 1)\}$ وي وښایاست چې S خطي خپلواکي لري.

(c) ketabton.com: The Digital Library

غیر خپلواک خطي وکتورونه: د $\vec{a}_1, \vec{a}_2, \ldots, \vec{a}_n$ وکتورونه خطاً مربوط(خطي غیر خپلواک) یا خطي انحصار لري، که چیرې یوازې او یوازې $\alpha_1\vec{a}_1 + \alpha_2\vec{a}_2 + \ldots + \alpha_n\vec{a}_n = 0$ وي او کم ترکمه یو له ضریبونو د $\alpha_1, \alpha_2, \ldots, \alpha_n$ څخه د صفر خلاف وي.

یادونه:

ددې لپاره چې د وکتورونو یو سټ په لاس راوړو چې خطي خپلواکي ولري، نو لاندې پړاوونه په پام کې نیسو:

لومړی پړاو: د وکتورونو ترکیب په لاس راوړو او له صفر وکتور سره یې مساوي نیسو.

دویم پړاو: د وکتورونو د جمعې عملیه سرته رسوو.

دریم پړاو: د معادلاتو سیستم تشکیلوو.

څلورم پړاو: د معادلاتو سیستم د سکالرونو لپاره حلوو،په هغه صورت کې چې ټول سکالرونه صفر شي نو وایو چې نوموړی وکتورونه خطي خپلواکي لري او که چیرې له ټولو سکالرو څخه کم ترکمه یو سکالر د صفر خلاف وي، نو وکتورونه خطي خپلواکي نه لري.

مثال: د $\vec{a}_1, \vec{a}_2, \ldots, \vec{a}_n$ وکتورونه په لاندې ډول راکړل شوي دي $\vec{a}_1 = (1,2,0)$, $\vec{a}_2 = (0,3,1)$, $\vec{a}_3 = (2,3,1)$ وښایاست چې $\vec{a}_1$, $\vec{a}_2$ او $\vec{a}_3$ وکتورونه خطي خپلواکي لري او که نه؟

حل: د خطي خپلواکو وکتورونو له اړیکې څخه په ګټې اخیستنې کولای شو، ولیکو:

لومړی پړاو: $\alpha_1 a_1 + \alpha_2 a_2 + \alpha_3 a_3 = \alpha_1(1,2,0) + \alpha_2(0,3,1) + \alpha_3(2,3,1) = 0$

دویم پړاو:

$$= (\alpha_1, 2\alpha_1, 0) + (0, 3\alpha_2, \alpha_2) + (2\alpha_3, 3\alpha_3, \alpha_3) = (0,0,0)$$
$$= (\alpha_1 + 0 + 2\alpha_3, 2\alpha_1 + 3\alpha_2 + 3\alpha_3, 0 + \alpha_2 + \alpha_3) = (0,0,0)$$

دریم پړاو:

$$\begin{cases} \alpha_1 + 0 + 2\alpha_3 = 0 \\ 2\alpha_1 + 3\alpha_2 + 3\alpha_3 = 0 \\ 0 + \alpha_2 + \alpha_3 = 0 \end{cases} \Rightarrow \begin{cases} \alpha_1 + 2\alpha_3 = 0 \\ 2\alpha_1 + 3\alpha_2 + 3\alpha_3 = 0 \\ \alpha_2 + \alpha_3 = 0 \end{cases}$$

څلورم پړاو: اوس د معادلاتو سیستم د α_1 ، α_2 او α_3 لپاره حلوو:

$$\alpha_2 = -\alpha_3$$
$$2\alpha_1 + 3(-\alpha_3) + 3\alpha_3 = 2\alpha_1 - 3\alpha_3 + 3\alpha_3 = 0 \Rightarrow 2\alpha_1 = 0 \,,\ \alpha_1 = 0$$
$$\alpha_1 + 2\alpha_3 = 0$$
$$0 + 2\alpha_3 = 0 \ \Rightarrow \alpha_3 = 0$$
$$2\alpha_1 + 3\alpha_2 + 3\alpha_3 = 0$$
$$0 + 3\alpha_2 + 0 = 0 \ \Rightarrow 3\alpha_2 = 0 \quad , \qquad \alpha_2 = 0$$

(c) ketabton.com: The Digital Library

څرنګه چې $\alpha_1 = \alpha_2 = \alpha_3 = 0$ دي، نو نوموړی وکتورونه خطي خپلواکي لري.

فعالیت

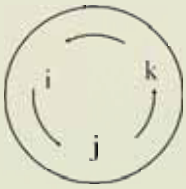

د تعریف لـه مخې د ښـي لاس د قاعـدې پـه واسـطه د $\vec{u}\times\vec{v}$ او $\vec{v}\times\vec{u}$ مسیر او یا جهت په مخامخ شکل کې وښیي.

- وښایاست چې $\vec{i}\times\vec{i}=0$ او $\vec{i}\times\vec{j}=\vec{k}$ دی.
- د پورتنیو څیړنو له مخې د $\vec{j}\times\vec{j}$ ، $\vec{k}\times\vec{k}$ ، $\vec{j}\times\vec{k}$ او $\vec{k}\times\vec{i}$ وکتورونو د ضـربونو حاصـل پـه هکلـه څه ویلای شئ؟
- وښایاست چې: $\vec{u}\times\vec{v}=-\vec{v}\times\vec{u}$ او $\vec{u}\times\vec{u}=0$ دی.
- **په عمومي ډول ویـلای شـو چې د $\vec{i}$, $\vec{j}$ او $\vec{k}$ وکتورونـو د ضـرب حاصل په دایروي ډول د لومړنی او دویم وکتور د ضرب له حاصل څخه دریم وکتور، لکه د ورکړل شوي دایرې په څېر لاس ته راځي.**

له پورتني فعالیت څخه لاندې پایلې لاس ته راځي:

پایله: د $\vec{u}$ او $\vec{v}$ دوو وکتورونو (چې صفر نـه وي). د وکتـوري ضـرب لـه حاصـل څخـه او د ښـي لاس د قاعدې په کارولو سره لرو:

i) $\vec{u}\times\vec{u}=0$

ii) $\vec{u}\times\vec{v}=-\vec{v}\times\vec{u}$

iii) $\vec{u}\times(\vec{v}+\vec{w})=\vec{u}\times\vec{v}+\vec{u}\times\vec{w}$

iv) $\vec{u}\times(k\vec{v})=(k\vec{u})\times\vec{v}=k\,(\vec{u}\times\vec{v})\ ,\quad k\in IR$

د وکتوري ضرب د حاصل د تعریف له مخې د پورته پایلې ثبوت دې زده‌کوونکو ته پرېښودل شي.

لومړی مثـال: کـه چېرې $\vec{u}=a_1\vec{i}+b_1\vec{j}+c_1\vec{k}$ او $\vec{v}=a_2\vec{i}+b_2\vec{j}+c_2\vec{k}$ وکتورونـه صـفر نـه وي، نو وښایاست چې:

$$\vec{u}\times\vec{v}=\begin{vmatrix}\vec{i} & \vec{j} & \vec{k}\\ a_1 & b_1 & c_1\\ a_2 & b_2 & c_2\end{vmatrix}=(b_1c_2-c_1b_2)\vec{i}-(a_1c_2-c_1a_2)\vec{j}+(a_1b_2-b_1a_2)\vec{k}$$

(c) ketabton.com: The Digital Library

حل: د تعریف په کارولو لرو، چې:

$$\vec{u}\times\vec{v}=(a_1\vec{i}+b_1\vec{j}+c_1\vec{k})\times(a_2\vec{i}+b_2\vec{j}+c_2\vec{k})$$

$$=a_1a_2(\vec{i}\times\vec{i})+a_1b_2(\vec{i}\times\vec{j})+a_1c_2(\vec{i}\times\vec{k})+b_1a_2(\vec{j}\times\vec{i})+b_1b_2(\vec{j}\times\vec{j})+b_1c_2(\vec{j}\times\vec{k})$$

$$+c_1a_2(\vec{k}\times\vec{i})+c_1b_2(\vec{k}\times\vec{j})+c_1c_2(\vec{k}\times k)$$

$$\left.\begin{array}{l}\vec{i}\times\vec{j}=\vec{k}\\ \vec{i}\times\vec{k}=-\vec{j}\\ \vec{j}\times\vec{i}=-\vec{k}\end{array}\right\}\quad,\quad\left.\begin{array}{l}\vec{j}\times\vec{k}=\vec{i}\\ \vec{k}\times\vec{i}=\vec{j}\\ \vec{k}\times\vec{j}=-\vec{i}\end{array}\right\}\quad,\quad\left.\begin{array}{l}\vec{i}\times\vec{i}=0\\ \vec{j}\times\vec{j}=0\\ \vec{k}\times\vec{k}=0\end{array}\right\}$$

$$=a_1b_2\cdot\vec{k}-a_1c_2\cdot\vec{j}-b_1a_2\cdot\vec{k}+b_1c_2\cdot\vec{i}+c_1a_2\vec{j}-c_1b_2\cdot\vec{i}$$

$$=(b_1c_2\cdot\vec{i}+c_1a_2\cdot\vec{j}+a_1b_2\cdot\vec{k})-(c_1b_2\cdot\vec{i}+a_1c_2\vec{j}+b_1a_2\cdot\vec{k}$$

$$=(b_1c_2-c_1b_2)\cdot\vec{i}+(c_1a_2-a_1c_2)\cdot\vec{j}+(a_1b_2-b_1a_2)\cdot\vec{k}$$

$$=(b_1c_2-c_1b_2)\cdot\vec{i}-(a_1c_2-c_1a_2)\cdot\vec{j}+(a_1b_2-b_1a_2)\cdot\vec{k}$$

$$\Rightarrow\quad\vec{u}\times\vec{v}=\begin{vmatrix}\vec{i}&\vec{j}&\vec{k}\\ a_1&b_1&c_1\\ a_2&b_2&c_2\end{vmatrix}=(b_1c_2-c_1b_2)\cdot\vec{i}-(a_1c_2-c_1a_2)\cdot\vec{j}+(a_1b_2-b_1a_2)\cdot\vec{k}$$

دویـم مثـال: وښایاست چې د $\vec{a}=2\vec{i}+\vec{j}+\vec{k}$ او $\vec{b}=4\vec{i}+2\vec{j}-\vec{k}$ لپاره د $\vec{a}\times\vec{b}$ حاصل له $(-\vec{i}+6\vec{j}+8\vec{k})$ سره مساوي دی.

حل: د لومړي مثال په کارولو سره پوهېږو، چې:

$$\vec{a}\times\vec{b}=(2\vec{i}+\vec{j}+\vec{k})\times(4\vec{i}+2\vec{j}-\vec{k})=8(\vec{i}\times\vec{i})+4(\vec{i}\times\vec{j})-2(\vec{i}\times\vec{k})$$

$$+4(\vec{j}\times\vec{i})+2(\vec{j}\times\vec{j})-(\vec{j}\times\vec{k})+4(\vec{k}\times\vec{i})+2(\vec{k}\times\vec{j})-(\vec{k}\times\vec{k})$$

$$=0+4\vec{k}+2\vec{j}-4\vec{k}+0-\vec{i}+4\vec{j}-2\vec{i}-0=-3\vec{i}+6\vec{j}$$

د مخلوط ضرب حاصل(درې گونې ضرب) Triple Product

تعریف: د دوو یا څو وکتورونو د ضرب لپاره څو امکانه شته چې هر یو یې په لاندې ډول تر څېړنې لاندې نیسو:

i) د $(\vec{a}\cdot\vec{b})\vec{c}$ دضرب حاصل.

(c) ketabton.com: The Digital Library

د پورتنیو $\vec{a}$ او $\vec{b}$ وکتورونو د ضرب حاصل چې په سکالري ډول ضرب شوی، یو سکالر دی. وروسته نوموړی سکالر د $\vec{c}$ په وکتور کې ضرب شوی چې له پایله یې وکتور په لاس راځي دغه وکتور له $\vec{c}$ د وکتور سره هم جهت دی.

په پورتني ضرب کې لاندې قانون شته: $(\vec{a}\cdot\vec{b})\vec{c} \neq (\vec{b}\cdot\vec{c})\vec{a} \neq (\vec{c}\cdot\vec{a})\vec{b}$

د $(\vec{b}\cdot\vec{c})\vec{a}$ وکتور جهت د $\vec{a}$ د وکتور هم جهت او د $(\vec{c}\cdot\vec{a})\vec{b}$ وکتور جهت د $\vec{b}$ د وکتور هم جهت دی.

i) $\vec{a}(\vec{b}\times\vec{c}) = \begin{vmatrix} a_1 & a_2 & a_3 \\ b_1 & b_2 & b_3 \\ c_1 & c_2 & c_3 \end{vmatrix}$

ii) $\vec{a}(\vec{b}\times\vec{c}) = \vec{b}(\vec{c}\times\vec{a}) = \vec{c}(\vec{a}\times\vec{b})$

iii) $\vec{a}(\vec{a}\times\vec{b}) = 0$

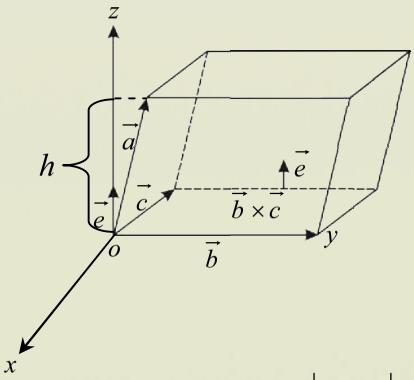

iv) د $\vec{a}(\vec{b}\times\vec{c})$ اړیکه د هغه متوازي السطوح له حجم څخه عبارت دی چې a, b او c د متوازي‌السطوح اضلاع دی، څرنګه چې په شکل کې لیدل کېږي $\left|\vec{b}\times\vec{c}\right|$ د متوازي‌السطوح قاعده او h د متوازي‌السطوح جګوالی دی، نو له دې امله:

$$\text{د متوازي‌السطوح حجم} = v = \left|\vec{b}\times\vec{c}\right|(\vec{a}\cdot\vec{e}) = \vec{b}\,|\,\vec{a}\times\vec{c}\,|\,\vec{e}$$

$$v = \vec{b}(\vec{a}\times\vec{c}) = \left|\vec{b}\times\vec{c}\right| h$$

تطبیقاتي مسئلې:

1- که چیرې $\vec{a} = 4\vec{i}+3\vec{j}+\vec{k}$ او $\vec{b} = 2\vec{i}-\vec{j}+2\vec{k}$ وکتورونه راکړل شوي وي، هغه وکتور مطلوب او غوښتل کیږي چې پر دواړو وکتورونو عمود وي، ایا دغه وکتور یوازنی وکتور دی، که څنګه؟ دلیل مو څه دی؟

حل: د ښي لاس د قاعدې په کارولو پوهېږو چې د $\vec{a}\times\vec{b}$ وکتور پر هغو وکتورونو عمود دی، نو لرو:

$$\vec{a}\times\vec{b} = \begin{vmatrix} \vec{i} & \vec{j} & \vec{k} \\ 4 & 3 & 1 \\ 2 & -1 & 2 \end{vmatrix} = 7\vec{i}-6\vec{j}-10\vec{k}$$

(c) ketabton.com: The Digital Library

نو د $\vec{a}\times\vec{b}=7\vec{i}-6\vec{j}-10\vec{k}$ وکتور پر $\vec{a}$ او $\vec{b}$ وکتورونه یوازینی عمود وکتورونه دي، بلکې $\vec{b}\times\vec{a}$ وکتور هم د $\vec{a}$ او $\vec{b}$ په وکتورونو عمود دي، یعنې لرو:

$$\vec{b}\times\vec{a}=\begin{vmatrix}\vec{i} & \vec{j} & \vec{k}\\ 2 & -1 & 2\\ 4 & 3 & 1\end{vmatrix}=-7\vec{i}+6\vec{j}+10\vec{k}=-(7\vec{i}-6\vec{j}-10\vec{k})=-\vec{a}\times\vec{b}$$

2-

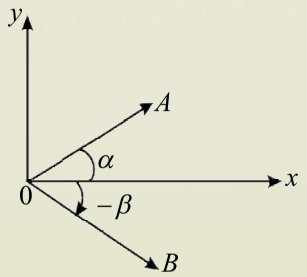

ثبوت کړئ چې د α او β د هرې اختیاري زاویې لپاره $\sin(\alpha+\beta)=\sin\alpha\cos\beta+\cos\alpha\sin B$.

حل: که $\vec{OA}$ او $\vec{OB}$ دوه وکتورونه د x,y په مستوي کې داسې راکړل شوي دي چې د x له محور سره د α او β زاویې جوړې کړي، له شکل څخه پوهیږو: $A\hat{O}B=\alpha+\beta$

له بلې خوا پوهیږو چې $\vec{OA}=\cos\alpha\,\vec{i}+\sin\alpha\,\vec{j}$ او $\vec{OB}=\cos(-\beta)\,\vec{i}+\sin(-\beta)\,\vec{j}$ نو لرو:

$$\overrightarrow{OA}\times\overrightarrow{OB}=(\cos\alpha\,\vec{i}+\sin\alpha\,\vec{j})\times(\cos\beta\,\vec{i}-\sin\beta\,\vec{j})=\begin{vmatrix}\vec{i} & \vec{j} & \vec{k}\\ \cos\alpha & \sin\alpha & 0\\ \cos\beta & -\sin\beta & 0\end{vmatrix}$$

$$=\vec{k}(-\sin\beta\cos\alpha-\sin\alpha\cos\beta)=-\vec{k}\sin(\alpha+\beta)$$

$$\Rightarrow\ \left|\vec{OA}\right|\times\left|\vec{OB}\right|=\left|-\vec{k}\right|\cdot\sin(\alpha+\beta)=\sin(\alpha+\beta)$$

3-

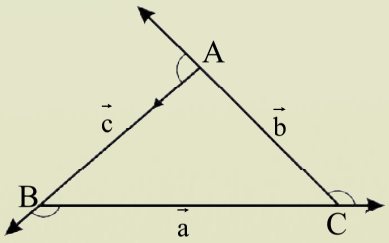

په یوه کیفي مثلث کې وښیئ، چې: $\dfrac{a}{\sin A}=\dfrac{b}{\sin B}=\dfrac{c}{\sin C}$

حل: فرضوو چې د لاندې شکل له مخې د $\vec{a}$، $\vec{b}$ او $\vec{c}$ وکتورونه د $\overline{BC}$، $\overline{CA}$ او $\overline{AB}$ د مثلث د ضلعو په امتداد راکړل شوي دي، نو لرو: $\vec{a}+\vec{b}+\vec{c}=0$

$$\Rightarrow\ \vec{b}+\vec{c}=-\vec{a}\quad\text{.....}\ (i)$$

(c) ketabton.com: The Digital Library

که د مساوات دواړه خواوې په $\vec{c}$ وکتور کې وکتوري ضرب کړو، لاسته راځي، چې:

$$(\vec{b}+\vec{c})\times\vec{c}=-\vec{a}\times\vec{c}$$

$$(\vec{b}\times\vec{c})+(\vec{c}\times\vec{c})=-\vec{a}\times\vec{c}=\vec{c}\times\vec{a}$$

$$\vec{c}\times\vec{c}=0 \quad\Rightarrow\quad \vec{b}\times\vec{c}=\vec{c}\times\vec{a} \quad\Rightarrow\quad \left|\vec{b}\times\vec{c}\right|=\left|\vec{c}\times\vec{a}\right|$$

دپورتینو مساواتو د تعریف له مخې داسې لیکلای شو:

$$|\vec{b}|\,|\vec{c}|\sin A=|\vec{c}|\,|\vec{a}|\,\sin B$$

$$\Rightarrow\quad |\vec{b}|\,|\vec{c}|\sin A=|\vec{c}|\,|\vec{a}|\sin B \quad\Rightarrow\quad b\sin A=a\sin B\ /\div AB$$

$$\frac{\sin B}{b}=\frac{\sin A}{a} \quad ..... \ (ii) \qquad \text{یا} \qquad \frac{b}{\sin B}=\frac{a}{\sin A} \quad ..... \ (ii)$$

د پورته په شان که چیرې د (i) د رابطې دواړه خواوې په $\vec{b}$ وکتور کې په وکتوري ډول ضرب شي، لاسته راځي چې:

$$(\vec{b}+\vec{c})\times\vec{b}=-\vec{a}\times\vec{b}=\vec{b}\times\vec{a}$$

$$(\vec{b}\times\vec{b})+(\vec{c}\times\vec{b})=\vec{b}\times\vec{a}$$

$$\vec{b}\times\vec{b}=0 \quad\Rightarrow\quad (\vec{c}\times\vec{b})=\vec{b}\times\vec{a}$$

$$|\vec{c}||\vec{b}|\sin A=|\vec{b}||\vec{a}|\sin C$$

$$c\sin A=a\sin C\ /\div ac$$

$$\frac{a}{\sin A}=\frac{c}{\sin C} \quad ..... \ iii \qquad \text{یا} \qquad \frac{\sin A}{a}=\frac{\sin C}{c}$$

د (ii) او (iii) معادلو له پرتلې (مقایسې) څخه د ساین قضیه لاسته راځي: $\frac{a}{SinA}=\frac{b}{SinB}=\frac{c}{SinC}$

4-

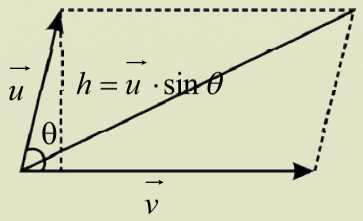

د یوې متوازي الاضلاع مساحت: د $\vec{u}$ او $\vec{v}$ دوه وکتورونه چې صفر نه وي، د دوی ترمنځ زاویه θ د لاندې شکل په څیر په پام کې نیسو. گورو چې $\vec{u}$ او $\vec{v}$ د متوازاي الاضلاع ضلعې دي چې د هغې د مساحت د پیدا کولو لپاره کولای شو، ولیکو:

ارتفاع × قاعده = د متوازي الاضلاع مساحت

څرنگه چې: $|\vec{v}|$ = قاعده او $h=|\vec{u}|\sin\theta$ = ارتفاع ده

$|\vec{u}||\vec{v}|\sin\theta=|\vec{u}\times\vec{v}|$ = د متوازي الاضلاع مساحت

(c) ketabton.com: The Digital Library

یعنې د یوې متوازي الاضلاع مساحت، د یوې متوازي الاضلاع د ضلعو د وکتوري ضرب له حاصل څخه عبارت دی چې د متوازي الاضلاع ضلعې هم دي.

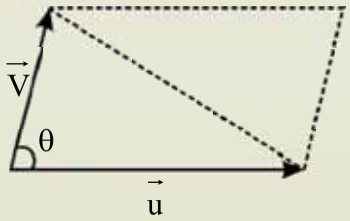

پایله: څرنګه چې د یوه مثلث مساحت د متوازي الاضلاع مساحت نیمایي دی، نو د مثلث مساحت د لاندې شکل په پام کې نیولو سره عبارت دی، له:

$$\text{د مثلث مساحت} = \frac{1}{2}\,(\text{د متوازي الاضلاع مساحت}) = \frac{1}{2}\,|\vec{u}\times\vec{v}|$$

پوښتنې

1. که $\vec{a}_1 = t^2+t+2$, $\vec{a}_2 = 2t^2+t$ او $\vec{a}_3 = 3t^2+2t+2$ وي وښایاست چې نوموړی وکتورونه خطي خپلواکي لري؟
2. وښایاست چې $\vec{a} = 2i+3j+4k$ او $\vec{b} = 4i+6j+8k$ وکتورونه یو له بل سره کوم ډول خطي اړیکه لري؟
3. ثبوت کړئ چې $\vec{a}_1 = 2i$, $\vec{a}_2 = 5j$ او $\vec{a}_3 = 9k$ وکتورونه خطي خپلواکي لري.
4. د هغه مثلث مساحت پیدا کړئ چې راسونه یې د $A(1,-1,1)$ ، د $B(2,1,-1$ او $C(-1,1,2)$ وکتورونو په واسطه درکړل شوي وي. همدارنګه هغه واحد وکتور چې پر ABC مستوي عمود وي، مطلوب دي.
5. د هغه متوازي الاضلاع مساحت پیدا کړئ چې: د $P(0,0,0), Q(-1,2,4)$ ، $R(2,-1,4)$ او $S(1,1,8)$ وکتورونو په واسطه ځانګړی شوي وي.
6. که $\vec{u} = 2i-j+k$ ، $\vec{v} = 4i+2j-k$ سره وي، د لاندې وکتورونو د ضرب حاصل پیدا کړئ؟

i) $\vec{u}\times\vec{u}$ ii) $\vec{u}\times\vec{v}$ iii) $\vec{v}\times\vec{u}$

(c) ketabton.com: The Digital Library

د څپرکي مهم ټکي

د وضعیه کمیتونو په قایم سیستم کې وکتورونه: هغه کمیتونه چې هم جهت اوهم مقدار ولري وکتور نومېږي. هغه وکتورونه چې اوږدوالی یې مساوي او عین جهت ولري، یو له بله سره د ممثلو وکتورونو په نامه یادیږي. هغه وکتور چې مبداء یې د وضعیه کمیتونو د قایم سیستم په مبداء کې پرته وي شعاع وکتور (Position Vector) بلل کیږي. یو وکتور په مستوي کې د $\vec{a}=\begin{pmatrix} a_x \\ a_y \end{pmatrix}$ په څیر ښودل کیږي. چې a_x د x او a_y د y محور پرمخ له فاصلې او ترتیب څخه عبارت دی.

د دوو ټکو ترمنځ واټن او منځنی ټکی: که $P(x_1,y_1)$ وکتور مبداء او $Q(x_2,y_2)$ د پای ټکی د $\vec{a}=\vec{PQ}$ وکتور وي. په دې ډول $\vec{a}$ وکتور په $\vec{a}=\begin{pmatrix} a_x \\ a_y \end{pmatrix}=\begin{pmatrix} x_2-x_1 \\ y_2-y_1 \end{pmatrix}$ ښیو او د $\overset{\Delta}{PQN}$ قایم الزاویه مثلث او $|\vec{a}|$ وکتور اوږدوالي له مخې لرو چې:

د P او Q ټکو ترمنځ واټن، $=|\vec{a}|=\sqrt{a_x^2+a_y^2}=\sqrt{(x_2-x_1)^2+(y_2-y_1)^2}$ د $\vec{a}$ اوږدوالې د P او Q منځنې ټکی $M=\begin{pmatrix} x_m \\ y_m \end{pmatrix}=\begin{pmatrix} \frac{x_1+x_2}{2} \\ \frac{y_1+y_2}{2} \end{pmatrix}$ د $\vec{PQ}$ د منځنې ټکې وضعیه کمیتونه یا مختصات دی.

واحد وکتور: هغه وکتور چې د راکړل شوی وکتور په عین جهت پروت او یو واحد اوږوالی ولري، د واحد وکتور په نامه یادیږي.

مثال: $\vec{i}=\begin{pmatrix} 1 \\ 0 \end{pmatrix}$ او $\vec{j}=\begin{pmatrix} 0 \\ 1 \end{pmatrix}$ په قایم سیستم کې د x او y د یوې مستوي د محورونو په جهت واحد وکتورونه دي، په داسې حال کې چې $\vec{i}=\begin{pmatrix} 1 \\ 0 \\ 0 \end{pmatrix}$ ، $\vec{j}=\begin{pmatrix} 0 \\ 1 \\ 0 \end{pmatrix}$ او $\vec{k}=\begin{pmatrix} 0 \\ 0 \\ 1 \end{pmatrix}$ په فضاکې د وضعیه کمیتونو په قایم سیستم کې د x ، y او z محورونو په جهت واحد وکتورونه دي.

د وکتورونو سکالري ضرب: د $\vec{u}$ او $\vec{v}$ دوه وکتورونه، چې صفر نه وي، د سکالري ضرب حاصل یې په مستوي او فضاکې عبارت دی له: $\vec{u}\cdot\vec{v}=|\vec{u}|\,|\vec{v}|\,Cos\theta$

(c) ketabton.com: The Digital Library

په داسې حال کې چې θ د $\vec{u}$ او $\vec{v}$ ترمنځ زاویه ده. او د وکتوري ضرب حاصل یې یو وکتور دي چې د $\vec{u}\times\vec{v}$ په واسطه ښودل کیږي، عبارت دی، له: $\vec{u}\times\vec{v}=|\vec{u}|\cdot|\vec{v}|\,Sin\theta\cdot\vec{n}$

په داسې حال کې چې د $\vec{u}\times\vec{v}$ وکتور د $\vec{u}$ او $\vec{v}$ پر وکتورونو عمود دی او $\vec{u}$ او $\vec{v}$ وکتورونه سره د ښی لاس قاعدې په واسطه ټاکل کیږي.

د ښي لاس قاعده: که د شهادت ګوته په قایم ډول کږه شي، لکه د لاندې شکل په شان، په دې صورت کې د شهادت ګوته د $\vec{u}$ محور په جهت، د څنګل په جهت د $\vec{v}$ محور او غټه ګوته د $\vec{u}\times\vec{v}$ وکتور حاصل ضرب ښیي.

په فضا کې د دوو وکتورونو وکتوري ضرب:

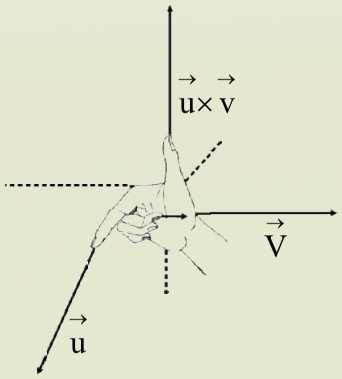

که $\vec{a}=a_1\vec{i}+b_1\vec{j}+c_1\vec{k}$ او $\vec{b}=a_2\vec{i}+b_2\vec{j}+c_2\vec{k}$ ورکړل شوی وي، په دې صورت کې وکتوري حاصل ضرب یعنې $\vec{a}\times\vec{b}$ عبارت دی له:

$$\vec{a}\times\vec{b}=\begin{vmatrix} i & j & k \\ a_1 & b_1 & c_1 \\ a_2 & b_2 & c_2 \end{vmatrix}$$

$$=\vec{i}\begin{vmatrix} b_1 & c_1 \\ b_2 & c_2 \end{vmatrix}-\vec{j}\begin{vmatrix} a_1 & c_1 \\ a_2 & c_2 \end{vmatrix}+\vec{k}\begin{vmatrix} a_1 & b_1 \\ a_2 & b_2 \end{vmatrix}$$

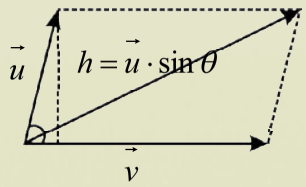

مساحت او د وکتوري ضرب حاصل: د $\vec{a}$ او $\vec{b}$ دوه وکتورونه، چې صفر نه وي، د وکتوري ضرب قیمت یې د متوازي الاضلاع له مساحت څخه عبارت دی، چې د وکتورونو په واسطه په لاندې شکل کې تشکیلیږي.

د متوازي الاضلاع مساحت $=\left|\vec{u}\times\vec{v}\right|$

(c) ketabton.com: The Digital Library

د څپرکي پوښتنې

1): که $\vec{a}=3\vec{i}-\vec{j}+5\vec{k}$ او $\vec{b}=4\vec{i}+3\vec{j}-2\vec{k}$ وي:

a): $\vec{a}\cdot\vec{b}$ b): $\vec{b}\cdot\vec{a}$ مطلوب دی

2): که چېرې د $P(2,3)$ او $Q(6,-2)$ ټکي د $\vec{op}$ او $\vec{OQ}$ شعاع وکتورونو پای وي، په دې صورت کې د P او Q په مستوي کې د $xi+yj$ په څېر ولیکئ.

3): که چېرې $A(1,-1)$ ، $B(2,0)$ ، $C(-1,3)$ او $D(-2,2)$ درکړل شوي وي، د $\vec{AB}$ او $\vec{CD}$ وکتورونو حاصل جمع مطلوب ده.

4): که چېرې $A(2,5)$ ، $B(-1,1)$ او $C(2,-6)$ درکړل شوي وي، مطلوب دی:

$i)\ \vec{AB}=?$ $\quad ii)\ 2\vec{AB}-\vec{CB}=?$ $\quad iii)\ 2\vec{CB}-2\vec{CA}=?$

5): که چېرې $\vec{u}=\vec{i}+2\vec{j}-\vec{k}$ ، $\vec{v}=3\vec{i}-2\vec{j}+2\vec{k}$ او $\vec{w}=5\vec{i}-\vec{j}+3\vec{k}$ ورکړل شوی وي، مطلوب دی:

$i)\ \vec{u}+2\vec{v}+\vec{w}$ $\quad ii)\ \vec{v}-3\vec{w}$ $\quad iii)\ \left|3\vec{v}+\vec{w}\right|=?$

$iv)$: د $\vec{u}$ ، $\vec{v}$ او $\vec{w}$ راکړل شوو وکتورنو په جهت واحد وکتورونه پیدا کړئ

6): د $\vec{a}$ او $\vec{b}$ درکړل شوو وکتورونو لپاره سکالري ضرب حاصل د $\vec{a}\cdot\vec{b}$ ، $\vec{b}\cdot\vec{a}$ او وکتوري ضرب حاصل د $\vec{a}\times\vec{b}$ او $\vec{b}\times\vec{a}$ پیدا او دوه په دوه یې پرتله کړئ، که چېرې $\vec{a}$ او $\vec{b}$ په لاندې توګه وي:

$i)\ \begin{cases}\vec{a}=2i+j-k\\ \vec{b}=i-j+k\end{cases}$ $\quad ii)\ \begin{cases}a=i+j\\ b=i-j\end{cases}$

$iii)\ \begin{cases}\vec{a}=3i-2j+k\\ \vec{b}=i+j\end{cases}$ $\quad iv)\ \begin{cases}\vec{a}=-4i+j-2k\\ \vec{b}=2i+j+k\end{cases}$

(c) ketabton.com: The Digital Library

7): د هغو مثلثونو مساحت مطلوب دی چې راسونه یې د لاندې ټکو په واسطه ټاکل کیږي:

$i): \quad P(0,0,0), \quad Q(2,3,2), \quad R(-1,1,4)$

$ii): \quad P(1,-1,-1), \quad Q(2,0,-1), \quad R(0,2,1)$

8): د هغه متوازي الاضلاع مساحت مطلوب دی چې راسونه یې د لاندې ټکو په واسطه ټاکل شوي وي.

$i): \quad A(0,0,0), \quad B(1,2,3), \quad C(2,-1,1), \quad D(3,1,4)$

$ii): \quad A(1,2,-1), \quad B(4,2,-3), \quad C(6,-5,2), \quad D(-3.5,-4)$

$iii): \quad A(1,-1,1), \quad B(-1,2,2), \quad C(-3,4,-5), \quad D(-3,5,-4)$

9): کوم وکتورونه عمود او کوم موازي دي؟

$i): \quad \vec{u} = 5i - j + k, \quad \vec{v} = j - 5k, \quad \vec{w} = -15i + 3j - 3k$

$ii): \quad \vec{u} = i + 2j - k, \quad \vec{v} = i + j + k, \quad \vec{w} = -\frac{\pi}{2}\vec{i} + \frac{\pi}{2}\vec{j}$

(c) ketabton.com: The Digital Library

اتم ثپرکی
احصائیه

(c) ketabton.com: The Digital Library

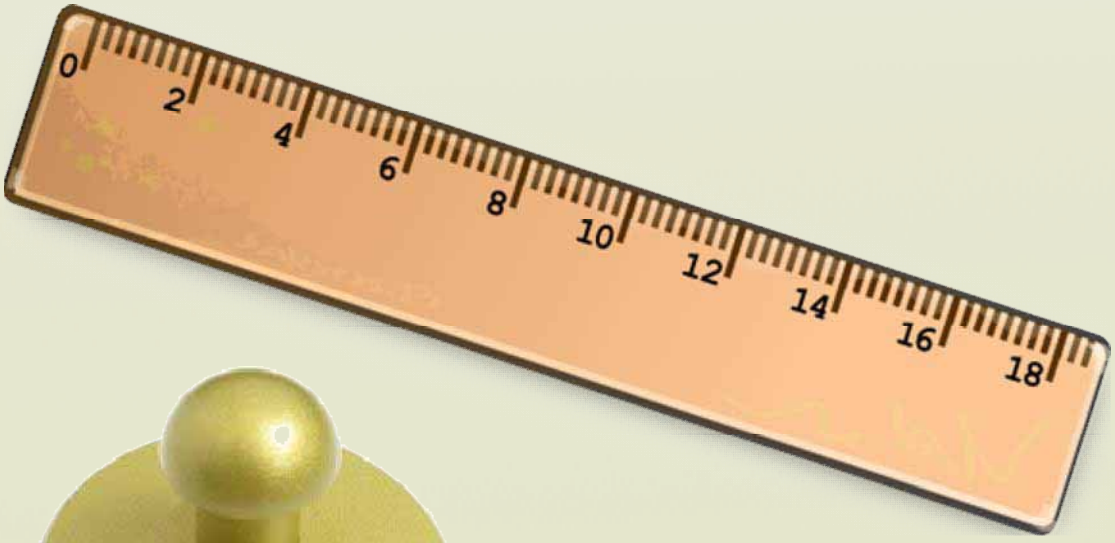

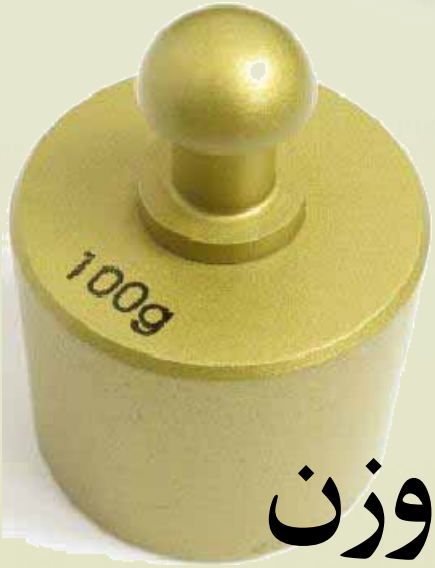

$$\frac{\text{وزن}}{\text{ونه}} = \frac{150kg}{170cm} = ?$$

(c) ketabton.com: The Digital Library

دبدلونونو ضریب

Coefficient Variations

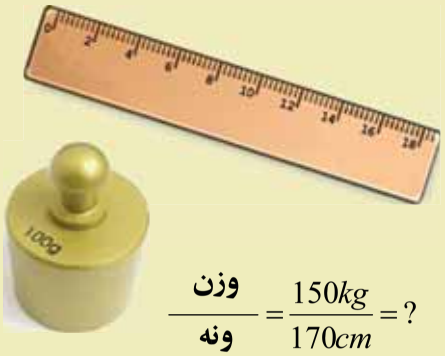

که چیرې د یوې ټولنې پراګنده ګي په متر او د بلې ټولنې په کیلوګرام ښودل شوې وي. آیا فکر کولای شئ چې دغه دواړه پراګندهګي په دواړو ټولنوکې د پرتلې وړ دي او که نه؟

$$\frac{\text{وزن}}{\text{ونه}} = \frac{150kg}{170cm} = ?$$

فعالیت

10 تنه زده کوونکي له خپل ټولګي څخه په تصادفي ډول وټاکئ؟

- د زده کونکو ونه او وزن تشخیص کړئ.
- د زده کوونکو د ونې او وزن واریانس او معیاري انحراف محاسبه کړئ.
- آیا فکر کولای شئ چې د دې دواړو متحولینو د پراګندګي د میزان پرتله د واریانس او معیاري انحراف له لارې امکان لري؟ ولې؟
- که چیرې معیاري انحراف په اوسط ووېشل شي، نو د په لاس راغلي مقدار یا عدد واحد به څه وي؟
- د بدلونونو یا تغییراتو ضریب یا نسبي پراګنده ګي داسې کارونې لري، چې واریانس او معیاري انحراف هغه نه لري. یو له دغو کارونو څخه د دوو نا متجانسو ټولنو پرتله ده چې د یادولو وړ ده.

دبدلونونو یا تغییراتو ضریب چې په $C \cdot V$ ښودل کېږي عبارت له هغه خارج قسمت څخه دی، چې د معیاري انحراف پر اوسط مطلق بې واحده عدد دی په لاس راځي یعنې:

$$\text{دبدلونونو یا تغییراتو ضریب} = \frac{\text{معیاري انحراف}}{\text{اوسط}} \quad \text{یا} \quad C \cdot V = \frac{S}{\bar{x}}$$

که د تغیراتو ضریب په 100 کې ضرب شي، د تحول ضریب په لاس راځي:

$$C \cdot V = 100 \cdot \frac{S}{\bar{x}}$$

- د بدلون ضریب یوازې د مثبتو ډېټاوو لپاره تعریف شوي وي.
- که چیرې ټوله ډېټا سره برابره وي، د بدلون ضریب مساوي په صفر دی.
- که ټوله ډېټا په یو مثبت عدد کې ضرب شي، د بدلون ضریب تغیر نه کوي.

(c) ketabton.com: The Digital Library

- که په ټوله ډېټا یو مثبت عدد ورزیات شي، د بدلون نوی ضریب چې په لاس راځي له لومړي ضریب څخه کوچنی دی.

لومړی مثال: د لاندې ډېټا د بدلون ضریب محاسبه کړئ:

$$\{1,3,5\}$$

حل: د فورمول له مخې لیکلای شو:

$$\bar{x} = \frac{\sum x_i}{n} = \frac{1+3+5}{3} = \frac{9}{3} = 3$$

$$S^2 = \frac{\sum (x_i - \bar{x})^2}{n} = \frac{(1-3)^2 + (3-3)^2 (5-3)^2}{3} = \frac{4+4}{3} = 2.67$$

$$S = \sqrt{2.67}$$

$$C \cdot V = \frac{S}{\bar{x}} = \frac{\sqrt{2.67}}{3} = 0.543$$

دویم مثال: د تصویري تلویزوني لامپونو یو تولیدونکی دوه ډوله لامپونه A او B تولیدوي، په داسې حال کې چې د A متوسط عمر مساوي په 1495 او د B متوسط عمر مساوي په 1875 ساعته دی او معیاري انحرافونه یې په ترتیب سره 280 او 310 دي، تولیدوي.

د کوم یوه تصویر لامپ تصویر له پاسینو ډولونو څخه د نسبي پراګنده ګي(یا دبدلون ضریب) قیمت زیات دی؟

حل: د فورمول له مخې لرو چې:

$$C \cdot V_A = \frac{S_A}{\bar{x}_A} = \frac{280}{1495} \cdot 100 = 18.7\%$$ د A لامپونو د بدلون ضریب

$$C \cdot V_B = \frac{S_B}{\bar{x}_B} = \frac{310}{1875} \cdot 100 = 16.5\%$$ د B لامپونو د بدلون ضریب

څرنګه چې $C \cdot V_A > C \cdot V_B$ څخه دی، له دې کبله د A لامپ ډیره پراګنده ګي لري، ولې ټینګښت یې کم دی.

پوښتنې

1. دلاندې ډېټا د بدلون یا تغیراتو ضریب حساب کړئ؟

1 3 4 5 6

2. که چیرې اوسط مساوي په 4 او معیاري انحراف مساوي په 6 وي، د بدلون یا تغییراتو ضریب څو دي؟
3. ستاسو د ټولګي د زده‌کوونکو د سن دبدلون ضریب 10 کاله وروسته څومره تغییر یا بدلون کوي؟ کمېږي او که ډېرېږي؟

(c) ketabton.com: The Digital Library

په نورمال منحني کې پراګنده ګي(تېتوالی)

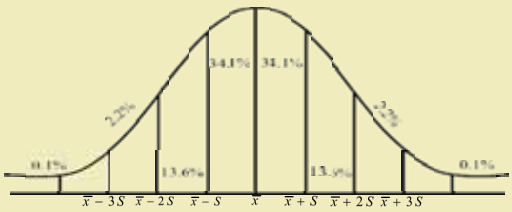

اوریدلي به مو وي چې وايي: یو ښه تصویر د زر کلمیو ارزښت لري.

لاندي شکل ته وګورئ، د هغه په اړوند فکر او بحث وکړئ.

فعالیت

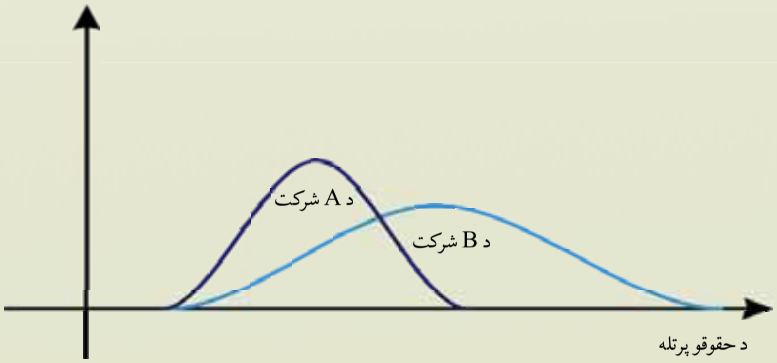

لاندې دوه ګرافونو د دوه A او B شرکتونو د حقوقو تأدیه ښیي.

- کوم شرکت په اوسط ډول د حقوقو تادیه ډیره لري؟
- کوم شرکت د حقوقو د تأدیې په میزان کې خپلو کارمندانو ته لږه پراګنده ګي لري؟
- د دواړو شرکتونو د حقوقو تأدیات سره پر تله کړئ.

لاندې ټکي د اوسط او معیاري انحراف په نورمال منحني کې صدق کوي.

- که چیرې $\bar{x}$ اوسط او S معیاري انحراف وي؛ نو 68% دپلټنې موارد د $(\bar{x}-S\ ,\ \bar{x}+S)$ په فاصله کې یعنې د اوسط په شا او خوا د معیاري انحراف په فاصله کې ځای لري.
- 96% د پلټنې موارد د $(\bar{x}-2S\ ,\ \bar{x}+2S)$ په فاصله کې یعنې د اوسط په شاوخوا د دوه معیاري انحرافونو په فاصله کې ځای لري .
- 99% د پلټنې موارد $(\bar{x}-3S\ ,\ \bar{x}+3S)$ په فاصله کې یعنې د اوسط په دواړو خواوو درې معیاري انحرافونو په فاصله کې قرار لري.

(c) ketabton.com: The Digital Library

- په یوه نورمال منحني کې له $2S$ څخه ډېر انحراف غیر عادي او له $3S$ څخه زیات انحراف زیات غیر عادي شمېرل کېږي.

هغه ډېټا چې د $3S$ په اندازه له اوسط څخه فاصله یا واټن ولري؛ نو باید د پراګنده ګي یا تیتې ډېټا په نامه وګڼل شي.

مثال: که د یوې مؤسسې د کارکوونکو د معاش اوسط 12500 افغانۍ او معیاري انحراف یې مساوي په 700 افغاني وي نو:

الف: له نورمال توزیع څخه د فیصدي په ګټه اخېستو، د ورکړل شوي معاش توزیع تشریح کړئ؟

ب: آیا ویلای شي چې د 1400 افغاینو معادل معاش یو غیر عادي معاش دي؟

د الف حل: لومړی د $\bar{x} \pm S$ ، $\bar{x} \pm 2S$ ، $\bar{x} \pm 3S$ قیمتونه په لاس راوړو.

فاصله د S له مخې	فاصله د افغانیو له مخې	فیصدي
$\bar{x} \pm S$	11800 – 13200	68%
$\bar{x} \pm 2S$	11100 – 13900	96%
$\bar{x} \pm 3S$	10400 – 14600	99.6 %

د ب حل: لومړي $\bar{x} - 1400$ په لاس راوړئ چې مساوي په 1500 کېږي؛ یعنې 1400 افغانیو په اندازه 1500 افغانۍ له اوسط څخه ډېرې دي، که چېرې اوس دغه رقم په S ووېشو په لاس را ځي:

$$\frac{1500}{700} = 2.1$$

په دې ډول د 1400 افغانیو معاش غیر عادي معاش دی، ځکه چې د 2S له اندازې څخه زیات او له $\bar{x}$ څخه پورته دی.

پوښتنه

که چیرې 62.28% فیصده مشاهدات د $(\bar{x} - S , \bar{x} + S)$ په فاصله کې پراته وي، آیا ویلای شئ، چې 95.45% او 99.73% مشاهدات په کومه فاصله کې قرار لري؟ انټروالونه له نورمالې منحني سره وښایاست؟

(c) ketabton.com: The Digital Library

دنورمال توزیع دډول شاخصونه

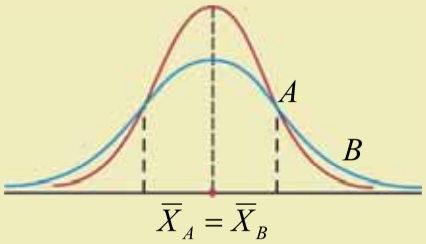

د مرکزي پراگنده‌گي دوه شاخصونه یو زیات شمېر د یوې احصایوي مجموعې اطلاعاتو ته په لنډ ډول انعکاس ورکوي.

ددې لپاره چې د یوې احصایوي مجموعې اطلاعات، تناظر او د مثبت او منفي اشارو لرونکي وي؛ نو له کوم ډول منحني څخه باید گټه واخلو.

فعالیت

- په یو ه نورماله توزیع کې وسط، اوسط او د موډ شاخصونه څه وخت سره مساوي دي؟
- که توزیع د اوسط په اطراف کې متناظره نه وي، د وسط اوسط او موډ د کمیتونو په اړه څه فکر کوي؟
- که چیرې یوه توزیع متناظر ه وي؛ نو د اوسط او وسط تفاضل څو ده؟
- که چیرې دواړه توزیع گانې یو شان اوسط او تناظر ولري؛ نو د جگوالي او ټیټوالي له اړخه به څه وضعیت ولري؟

دتوزیع د ډول شاخصونه په دوو لاندې حالتونو څېړل کېږي:

1- **د خیمېدلو**(skewness)(**خمیده‌گي**) **شاخص**: هغه توزیع چې د اوسط په دواړو خواوو متناظره نه وي، خمېدل نومېږي، چې په دوو لاندې ضریبونو ښودل کېږي.

الف: **د خمېدلو ضریب**: دا هغه شاخص دی چې د خمېدلو د میزان د ټاکلو لپاره کارول کېږي، چې په لاندې ډول تعریف شوی دی:

$$\alpha_3 = \frac{\frac{1}{n}\sum(x_i-\bar{x})^3}{S^3}$$

هغه عدد دی چې یوازې د پرتله کولو لپاره ترې کار اخېستل کېږي.

که $\alpha_3 = 0$ وي؛ نو توزیع متناظره ده.

که $\alpha_3 > 0$ وي؛ توزیع مثبت خمېدل (possitve skewness)لري، یعنې ښې لورې ته خمېده‌گي لري.

او که $\alpha_3 < 0$ وي؛ توزیع منحني منفي خمېدل (negative skewness)لري یعنې کیڼ لورې ته خمېده‌گي لري.

که چیرې د کثرت جدول موجود وي، خمېده‌گي(عدم تناظر) یې د $\alpha_3 = \frac{\sum f_i(x_i-\bar{x})^3}{S^3}$ فورمول په واسطه پیدا کېږي. چې f_i فریکونسي ښیي.

ب: **د پیرسون د خمېدلو ضریب**: د پیرسون ضریب په لاندې ډول تعریف شوی دی.

$$S\,k_{(p)} = \frac{3(\bar{x}-med)}{S}$$

په مناظره توزیع کې د پیرسون د خلمیدلو ضریب مساوي په صفر دی. د پیرسون د خمېدلو د لو ضریب مثبت او منفي قیمتونه په ترتیب سره د توزیع د منحني مثبت یا منفي خمېدل ښیي.

(c) ketabton.com: The Digital Library

2- **د پړسوب kurtosis شاخص**: د پړسوب شاخص ددې ښودونکی دی چې د توزیع یوه منحني څه وخت جګه او څه وخت ټیټوالي لري.

د پړسوب شاخص هغه معمولي شاخص دی چې د یوې منحني د پړسېدلو د اندازه کولو لپاره په کار اچول کېږي او په لاندې ډول تعریف شوی دی:

$$\alpha_4 = \frac{\frac{1}{n}\sum_{i=1}^{n}(x_i - \bar{x})^4}{S^4}$$

که د کثرت جدول په لاس کې ولرو، نو د پړسوب شاخص فورمول $\alpha_4 = \frac{\frac{1}{n}\sum_{i=1}^{n} f_i(x_i - \bar{x})^4}{S^4}$ دی چې دلته f_i فریکونسي، x_i ډېټا او $\bar{x}$ د x_i اوسط او S معیاري انحراف دی.

د پړسوب شاخص د توزیع په ځای او پراګنده ګي پورې اړه نه لري. دغه شاخص د پرتله کیدو لپاره په کار لوېږي.

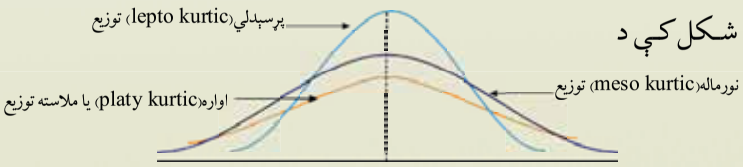

مثال: مخامخ شکل په پام کې ونیسئ د α_4 ضریب د درې ډوله خمېدلو او پړسوب ډولونه چې په شکل کې د هغوي توزیع ښودل شوې ده ښیي.

حل: د نورمالې توزیع د پړسوب د درجې او میزان د پرتله کېدو لپاره لکه یو سټنډرډ په کار اچول کېږي.

د نورمالې توزیع لپاره د α_4 قیمت مساوي په 3 دی، په داسې حال کې چې که چیرې α_4 له 3 څخه زیاته وي نظر نورمال منحني ته د منحني پړسوب زیات دی.

یا په بل عبارت یوه پړسیدلي توزیع چې څوکه لري او که چیرې α_4 له 3 لږ وي، نظر نورمالې منحني ته یې پړسوب کم دی چې د ملاستې یا اوارې توزیع په نامه یادېږي.

پوښتنې

د یوه ټولګي د زده‌کوونکو د احصایې د مضمون نمرې په لاند ې ډول ورکړ شوي دي، د پیرسون د پړسوب ضریب حساب کړئ.

د زده‌کوونکو شمېر	نمرې
4	40-50
6	50-60
10	60-70
4	70-80
4	80-90
2	90-100

(c) ketabton.com: The Digital Library

څو متحوله ټولنې

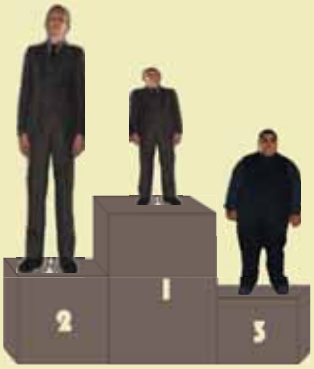

کـه چیـرې د خپـل یـوه ټولګیـوال د ونـې پـه انـدازه وپوهېږئ، کولای شئ هغه ته پـه پـام د هغـه د وزن پـه انداره پوه او په دې اړوند فکر وکړئ.

فعالیت

آیا په تېرو درسونو کې مو د اشخاصو د ونې او وزن په اړوند یو ځای مطالعه او څېړنه کړې ده.

- فکر کولای شئ چې د یوه سړي د ونې او وزن مقدار د یو متحول په توګه کولای شو چې ارائه کړو؟
- که وغواړو چې د یوه ټولګي د زده کوونکو د ونې او وزن مقدار یو ځای وڅېړو، نو دغه یوه ټولنه ده.
- دخپلو 10 تنو ټولګیوالو ونې او وزن اندازه کړئ.
- په لاس راغلې ډېټا د مرتبو جوړو په توګه ولیکئ.
- هغه ټکی چې د مرتبو جوړو په مرسته په مستوي کې ټاکل کېږي، څه ډول شکل لري؟د یوه خط په واسطه یې وصل کړئ.
- آیا ویلای شئ هغه ټکي چې په مستوي کې وصل شي، کوم شکل لري؟

له پاسني فعالیت څخه پوهېږو چې د بحث موضوع، دوه ډوله متحولین دي. تر اوسه مو په تېرو درسونو کې داسې ټولنې پلټلې چې ټولنو په هغوی کې یوازې یو متحول درلوده اوس غواړو داسې ټولنې ولټوو چې دوه او یا له هغو څخه زیات متحولین ولري، دکار دآساني لپاره معمولاً د یو یا څو متحولینو تر منځ دریاضیکي اړیکې په مرسته د قایمو مختصاتو په قایم سېستم کې جوړېږي.

په لومړي ګام کې په دې منظور د معادلو د جوړېدو لپاره لازم معلومات را ټول شي او په دویم ګام کې را ټول شوي معلومات د ارزښت لرونکو متحولینو په څېر په یوه مستوي کې راټول او په نښه کېږي، هغه شکل چې د دغو ټکو له وصلېدو څخه لاس ته راځي، مونږ ته یو ګراف را ښيي.

مثال: یو متخصص د غذايي رژیم یو ډول تأثیر په یو شمېر موږکانو څېړلی دی. په دې ډول یې د هر موږک لومړنۍ وزن اندازه کړی او بیا یې د عملیې په تطبیق پیل کړي چې په پای کې یې بیا د موږکانو وزن اندازه کړی چې لاندې ډېټا په لاس راغلې ده: $(2,4),(3,5),(1,7),(2,3),(1,8)$

(c) ketabton.com: The Digital Library

په دې ډول لومړی مختصه د موږک لومړنی او دویمه مختصه د موږک وزن دغذايي رژیم له تطبیق څخه وروسته ښيي.

- ډېټا په یوه سطري او ستوني جدول کې ترتیب کړئ؟
- که چیرې ډېټا د یوې ټولنې په څېر وګڼل شي، نو دغه ټولنه به څو متحولین ولري؟

حل: لاندې سطري جدول په پام کې نیسو:

د موږکانو شمیر	1	2	3	4	5
د موږکانو لومړني وزن	1	2	1	3	2
د غذايي رژیم له تطبیق څخه وروسته د موږکانو وزن	8	3	7	5	4

لاندې ستوني جدول په پام کې نیسو.

د موږکانو شمیر	د موږکانو لومړني وزن	د غذايي رژیم له تطبیق څخه وروسته د موږکانو وزن
1	1	8
2	2	3
3	1	7
4	3	5
5	2	4

پاسنی ډېټا یوه دوه متحوله ټولنه معرفي کوي.

پوښتنه

د زراعتي محصولاتو دلوړوالي لپاره فکتورنه، لکه اوبه کود د کود ډول لمر او د خاورې ډول موثر ګڼل کېږي، آیا ویلی شئ چې په دغه ټولنه کې لږ تر لږه له څو ډوله متحولینو سره سروکار لرئ؟

(c) ketabton.com: The Digital Library

د پراگنده گي گراف

Scatter diagram

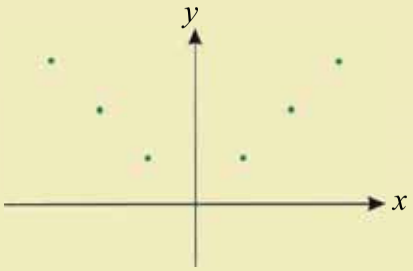

مخامخ شکل ته په پام ، هغه ټکي چې په مستوي کې په نښه شوي دي، د مرتبو جوړو په ډول ترتیب او ریاضیکي معادله یې ولیکئ:

فعالیت

لاندې مرتبې جوړې ورکړل شوي دي:

(1,2) (2,3) (3,4) (4,5)

- د ورکړل شوو مرتبو جوړو گراف په دقیق ډول رسم کړئ.
- مشخص شوي ټکي سره ونښلوئ او ریاضیکي معادله یې پیدا کړئ.
- په لاندې ډول د دغې ډېټا د هر یوه، دویمه مختصه په لاندې ډول بدلوو.
- د هر ټکي لپاره یوه سکه پورته وغورځوئ، که شېر راغله په y یو واحد اضافه او که خط راغی له y څخه یو واحد کم کړئ، د په لاس راغلو ټکو یا تغییراتو گراف رسم کړئ.
- دغه عملیه څو ځلې تکرار، خو دا ځل کله چې قیمتونه زیات یا کموي، بدلون مه ورکوئ په x او y پورې تړلي قیمتونه څنگه تغیر کوي؟

مثال: لاندې مرتبې جوړې چې پر موږکانو دغذایي رژیم تأثیراتو څخه مو په لاس راوړي دي، په پام کې ونیسئ: (2,4) (3,5) (1,7) (2,3) (1,8)

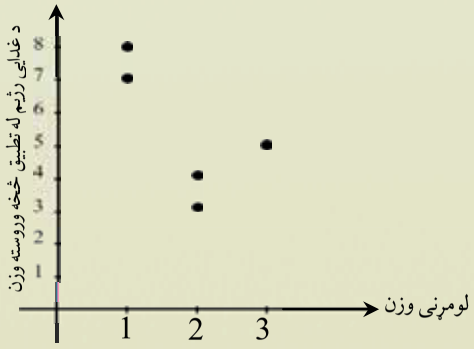

دغه مرتبې جوړې د مخامخ شکل په څېر په یوه مستوي کې ښودل شوي دي.

پاسنی گراف چې د موږکانو وزن راښیي، د هغو پاشلو ټکو مجموعه په مستوي کې ده چې د اړوندې ډېټا په اندازه کیدلو په یوه دوه متحوله ټولنه کې د مختصاتو په سیستم کې لاسته راځي.

(c) ketabton.com: The Digital Library

مثلاً: لاندې ګرافونه په پام کې ونیسئ:

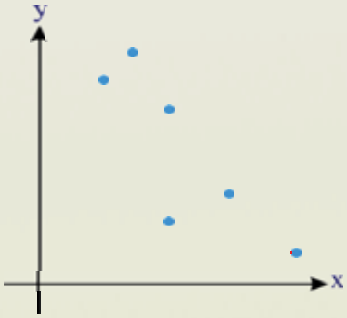

(ب)

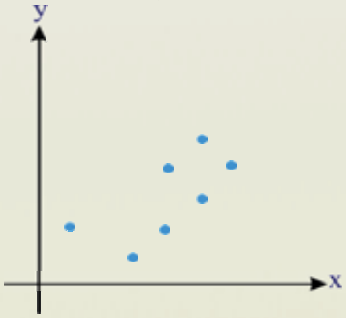

(الف)

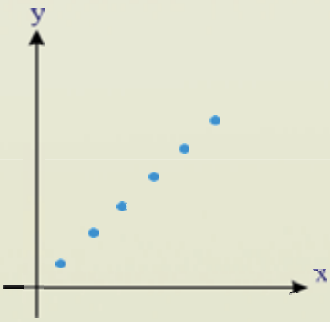

(هـ)

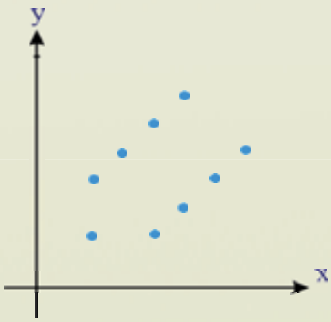

(د)

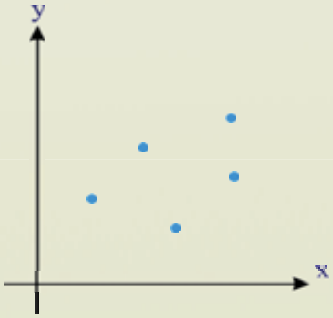

(ج)

د(الف) په ګراف کې لیدل کېږي چې که چیرې د x قیمتونه زیات شي؛ نو د y قیمتونه هم زیاتېږي، خو د (ب) په ګراف کې بر عکس د x د قیمتونو په زیاتوالي د y قیمتونه کمېږي.

د(ج) په ګراف کې د x په قیمت کې تغییرات هیڅ ډول اطلاع د y دبدلونونوپه اړوند نه ورکوي ځکه د x قیمت په درلودلو سره په ډېر پام په دې ګراف کې د(الف) او (ب) ګرافونو په پرتله زیاته ده، د ( )پـه ګـراف کې د y د قیمت حدس په ډېرې پاملرنې صورت مومي.

پوښتنې

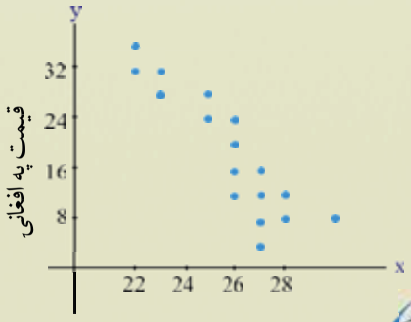

لاندې ګراف دیو شمیر تراکترونو عمر راښیي، آیا ددې دوو متحولینو تر منځ کومه اړیکه یا ارتباط وینـي؟ توضیح یې کړئ.

د تراکتورونو عمر په کال

(c) ketabton.com: The Digital Library

پیوستون او دپیوستون ضریب

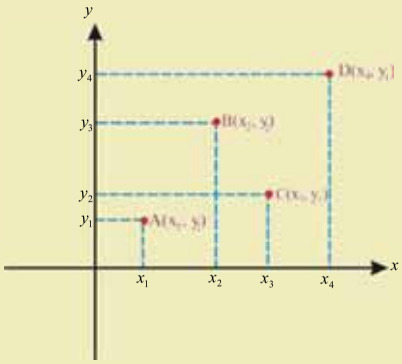

د A, B, C او D ټکي لکه مخامخ شکل راکړل شوي دي، آیا شوني ده چې ټکي په یوه مستقیمه کرښه سره وصل شي، ولې؟

فعالیت

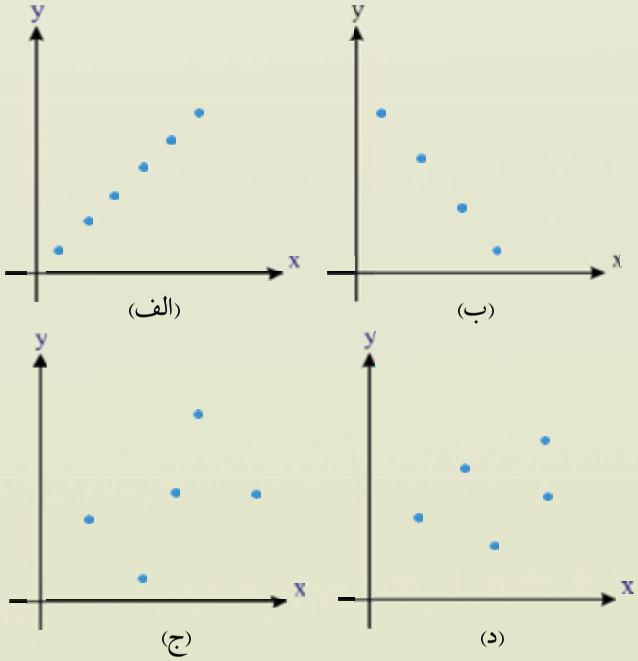

لاندې شکلونه په پام کې ونیسئ:

- د (الف) او (ب) په شکلونو کې کولای شو چې د y متحول د هغې کرښې په مرسته چې له دغو ټکو تېرېږي وټاکو.
- د (الف) او (ب) په شکلونو کې د x او y تر مینځ څه ډول اړیکه ده؟
- آیا کولای شو چې د(ج) او(د) په شکلونو کې داسې یوه کرښه وټاکو چې ټول ټکي پرې پراته وي؟
- د(ج) او (د) په شکلونو کې د x او y ترمنځ اړیکې په څه ډول دي؟
- د (الف) او (ب) د شکلونو اړیکې د(ج) او(د) د شکلونو له اړیکو سره پرتله او ووایئ چې د y د متحول خطا د x د متحول په مرسته په کوم شکل کې ډېره ده؟

(c) ketabton.com: The Digital Library

له پاسني فعاليت څخه داسې پوهېږو چې که چيرې ټکي په مستوي کې يوې مستقيمې کرښې ته نږدې پراته وي؛ نو په دې صورت کې y د متحول خطا نظر x ته لږ ده او برعکس هر څومره چې ټکي له کرښې لرې پراته وي، نو په هم هغه اندازه د y خطا ډېره ده.

له دې کبله داسې معيار غواړو در وپېژنو چې د ټکو پيوستون مونږ ته اندازه کړي.

هغه فورمول چې د پيوستون د محاسبې لپاره ورکړ شوې ده، د پيوستون د ضريب په نامه ياد او په r سره ښودل کېږي چې عبارت دی له:

$$r=\frac{\text{د } x \text{ او } y \text{ د ضرب د حاصل مجموعه}/n-(\text{د } x \text{ ونو اوسط})(\text{د } y \text{ ګانو اوسط})}{(\text{د } x \text{ ونو معياري انحراف})(\text{د } y \text{ ګانو معياري انحراف})}=\frac{\frac{\sum xy}{n}-\bar{x}\,\bar{y}}{S_x\,S_y}$$

مثال: دموږکانو د لومړني وزن او غذايي رژيم څخه وروسته ډېټا لکه لاندې جدول په پام کې ونيسئ.

د موږکانو شميره	لومړني ورن X	له عمليې څخه وروسته وزن y	د x او y دضرب حاصل
1	1	8	8
2	2	3	6
3	1	7	7
4	3	5	15
5	2	4	8
	$\sum 9$	$\sum 27$	$\sum 44$

دلومړني او وروسته د غذايي رژيم د وزنونو تر منځ د پيوستون ضريب محاسبه کړئ.

حل: که چيرې x لومړني وزنونه او y د غذايي رژيم له تطبيق څخه وروسته وزنونه او $n=5$ د موږکانو شمېر په پام کې ونيسو، نو د x او y اوسطونه عبارت دي له:

$$\bar{x}=\frac{9}{5}=1.8 \qquad , \qquad \bar{y}=\frac{27}{5}=5.4$$

$$S_x^2=\text{د } x \text{ ونو واريانس}=\frac{(1-1.8)^2+(2-1.8)^2+(1-1.8)^2+(3-1.8)^2+(2-1.8)^2}{5}$$

$$=\frac{0.64+0.04+0.64+1.44+0.04}{5}=\frac{2.8}{5}=0.56$$

$$S_y^2=\text{د } y \text{ ګانو واريانس}=\frac{(8-5.4)^2+(3-5.4)^2+(7-5.4)^2+(5-5.4)^2+(4-5.4)^2}{5}$$

$$=\frac{6.76+5.76+2.56+0.16+1.96}{5}=\frac{17.2}{5}=3.44$$

$$\frac{\text{د } x \text{ او } y \text{ ګانو د ضرب د حاصل مجموعه}}{\text{د ډېټا شمېر}}=\frac{\sum x\cdot\sum y}{n}=\frac{(1\cdot 8)+(2\cdot 3)+(1\cdot 7)+(3\cdot 5)+(2\cdot 4)}{5}=\frac{44}{5}=8.8$$

(c) ketabton.com: The Digital Library

په دې ډول په پایله کې د پیوستون ضریب په لاندې ډول لاس ته را ځي:

$$r = \text{د پیوستون ضریب} = \frac{8.8-(1.8)(5.4)}{\sqrt{0.56}\cdot\sqrt{3.44}} = \frac{-0.92}{1.36} = -0.67$$

اوس داسې سوال را منځ ته کېږي چې د پیوستون د -0.67 ضریب د x او y ترمنځ د ډېر پیوستون ښودونکی ده او که نه؟ د دې سوال د ځواب د پیدا کېدو لپاره د پیوستون ضریب له لاندې مثالونو څخه په څو مرحلو کې په لاس راوړو:

مثال: لاندې جدولونه په پام کې و نیسئ:

x	y
1	2.5
2	5.5
3	6.5
4	8.5

x	y
1	2
2	6
3	6
4	10

x	y
1	3
2	5
3	7
4	9

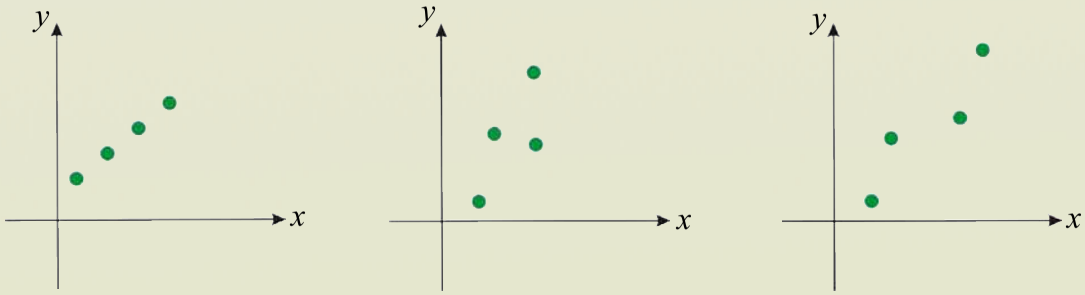

(ج) (ب) (الف)

د (الف) په شکل کې ټکي ټول په یوه کرښه پراته دي، نو په دې ډول د ټکو ترمنځ د پیوستون ضریب ډېر لوړ قیت لري.

د (ب) په شکل کې ټکي د یوې مستقیمي کرښې په شاخوا پراته دي، نو له دې کبله نظر د(الف) حالت ته د ټکو تر منځ د پیوستون ضریب لږ دی د (ج) په شکل کې څرنګه چې ټکي د مستقیمې کرښې د(ب) د حالت په اندازه نږدې پراته دي، نو باید ضریب یې په دې حالت کې د(ب) له حالته زیات، خو د(الف) له حالته لږ دی، د دې خبرې د پخلي لپاره موضوع په لاندې ډول څېړو، د پیوستون ضریب د(الف) حالت لپاره:

$$\bar{x} = \frac{10}{4} = 2.5 \qquad \bar{y} = \frac{24}{4} = 6$$

$$x \text{ د ونو واریانس} = \frac{(-1.5)^2+(-0.5)^2+(0.5)^2+(1.5)^2}{4} = \frac{2.25+0.25+0.25+2.25}{4} = \frac{5}{4} = 1.25$$

$$y \text{ د ګانو واریانس} = \frac{(-3)^2+(-1)^2+1^2+3^2}{4} = \frac{9+1+1+9}{4} = \frac{20}{4} = 5$$

$$x \text{ د او } y \text{ ګانو دضرب حاصل} = (1\cdot 3)+(2\cdot 5)+(3\cdot 7)+(9\cdot 4) = 70$$

(c) ketabton.com: The Digital Library

$$r = \text{دپیوستون ضریب} = \frac{\frac{70}{4} - (2.5)(6)}{\sqrt{1.25} \cdot \sqrt{5}} = \frac{17.5 - 15}{\sqrt{6.25}} = \frac{2.5}{2.5} = 1$$

د پیوستون ضریب د (ب) په حالت کې:

$$\bar{x} = 2.5 \quad , \quad \bar{y} = \frac{24}{4} = 6$$

$$\text{د } x \text{ ونو واریانس} = 1.25 \quad ، \quad \text{د } y \text{ ګانو واریانس} = \frac{16+0+0+16}{4} = 8$$

د x او y ګانو د ضرب د حاصل مجموعه $= 2+12+18+40 = 72$

$$\text{د پیوستون ضریب} = \frac{\frac{72}{4} - (2.5)(6)}{\sqrt{1.25} \cdot \sqrt{8}} = \frac{3}{\sqrt{10}} = 0.9486$$

د (ج) په حالت کې د پیوستون ضریب: $\bar{y} = \frac{23}{4} = 5.75 \quad , \quad \bar{x} = 2.5$

$$\text{د } x \text{ ونو واریانس} = 1.25 \quad ، \quad \text{د } y \text{ ګانو واریانس} = 4.6875$$

$$\frac{\text{د } x \text{ او } y \text{ ګانو د ضرب د حاصل مجموعه}}{4} = 16.75$$

$$\text{د پیوستون ضریب} = \frac{16.75 - (2.5)(5.75)}{\sqrt{1.25}\sqrt{4.6875}} = \frac{2.375}{\sqrt{5.858}} = 0.9812$$

په یاد ولرئ چې په هغو شرایطو کې چې y لږ خطا و لري(د x او y مقدارونه خط ته نژدې پراته دي) که چیرې د پیوستون ضریبونه 1او -1 وي، x او y پر یوه مستقیمه کرښه پراته دي. غیر له هغه څخه د پیوستون ضریب د دغو دوو مقدارونو تر منځ پروت دی.

پوښتنې

1- لاندې ډېټا راکړل شوې ده.

x	1	2	3	4	5
y	4	3	2	1	0

د ډېټا دپیوستون ضریب محاسبه کړئ.

2- د خپلو ټولګیوالو د ونې او وزن تر منځ د پیوستون ضریب حساب کړئ؟

(c) ketabton.com: The Digital Library

د خطي میلان معادله

The linear regression equation

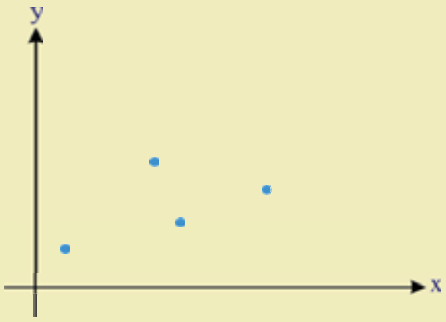

فرض کړئ چې یو پاشلي ګراف په لاندې ډول راکړل شوی وي. یوه مستقیمه کرښه چې معادله یې د $y = ax + b$ په ډول ورکړل شوي وي، پیدا کړئ چې ګراف یې ټولو ټکو ته نږدې فاصله یا واټن ولري.

فعالیت

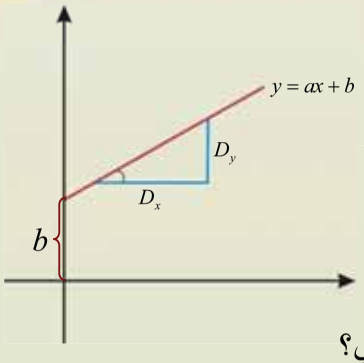

په مخامخ شکل کې یوه خطي تابع(لومړی درجه) چې ګراف یې مستقیمه کرښه ده، رسم شوې ده.

- د $y = ax + b$ خطي تابع کې a او b څه ډول مقدارونه دي؟
- د $y = ax + b$ په تابع کې د x او y متحولین په کوم نوم یادیږي؟
- د $y = ax + b$ مستقیمې کرښې میل پیدا کړئ؟
- د $y = ax + b$ په معادله کې د y بدلون ، د یو واحد په اندازه په x کې و ټاکئ؟
- د $y = ax + b$ معادله کې که چیرې $a > 0$ وي؛ د تابع ګراف متزاید او که متناقص دی؟

همدغه راز که چیرې $a < 0$ سره وي، د تابع ګراف څه شکل لري؟

او که چیرې $a = 0$ وي، د تابع دګراف شکل و ټاکئ؟

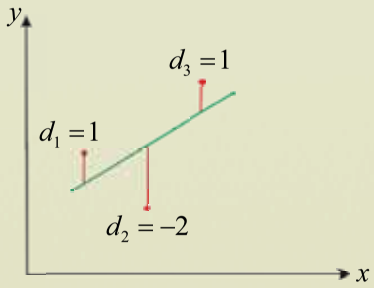

مخامخ شکل په پام کې ونیسئ:

د فاصلو مجموع $d_1 + d_2 + d_3$ او $d_1^2 + d_2^2 + d_3^2$ محاسبه کړئ.

(c) ketabton.com: The Digital Library

له پاسني فعاليت څخه پوهېږو چې د $y = ax + b$ معادله يوه خطي تابع ده چې د a ضريب ددې معادلې ميل جوړ وي او کله چې a مثبت وي، مستقيمه کرښه متزايد او که چيرې a منفي وي، نو کرښه متناقصه ده.

پاملرنه وکړئ چې که د (x, y) جوړه د $y = ax + b$ په معادله کې صدق وکړي، په دې صورت کې نوموړې ټکي د مستقيمې کرښې په ګراف پروت دی.

هر څومره چې د ټکو پاشل مستقيمې کرښې ته نژدې وي، نو د پيوستون ضريب به -1 او $+1$ ته ورنژدې وي، که چيرې د يوې مستقيمې کرښې معادله ولرو او پوه شو چې د پيوستون ضريب مناسب او کولای شو د y د متحول په مرسته متحول وټاکو او که چيرې مستقيمه کرښه ونلرو، کولای شو چې دغه کرښه په داسې يوه تګلاره چې د لږکيو(ميتود اصغري سازي)[1] مربعو په نامه يادېږي، په لاندې ډول په لاس راوړو.

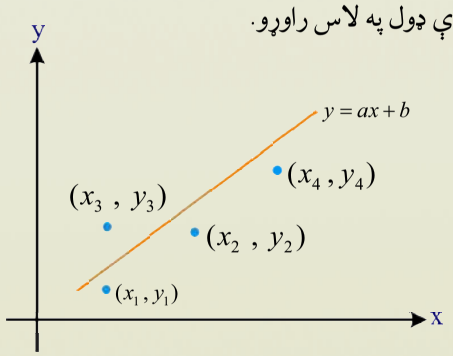

فرض کوو چې د پاشلو ټکو ګراف(متفرقه ديـاګرام يا Scatrter diagram) په دې ډول راکړل شوی وي.

او غواړو داسې يوه کرښه چې معادله يې $y = ax + b$ وي، د ټکو له منځ څخه داسې تيره کړو چې ټولو ټکو ته نږدې وي. په دې تګلاره کې بايد په مناسب ډول د کرښې معادله داسې جوړه شي چې د عمودي انحرافونو د دويم توان مجموع له مستقيمې کرښې څخه لږ تر لږه اصغري وي، مخ کې له فورمول څخه لاندې مثال په پام کې نيسو:

x	1	5	9
y	6	5	7

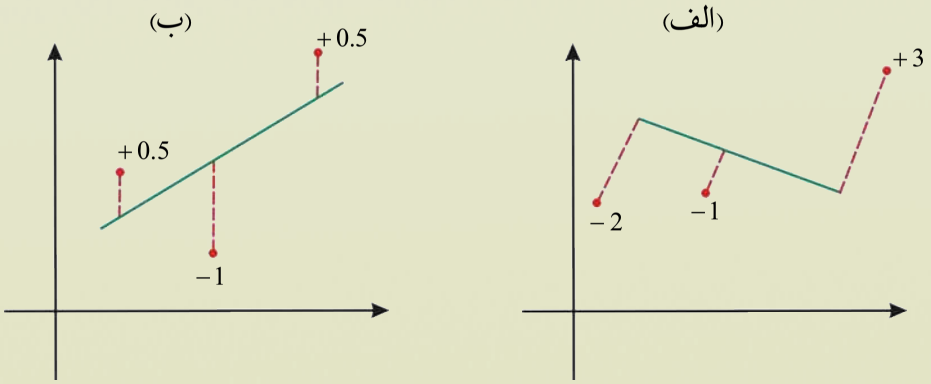

لاندې شکلونه د دغې ډېټا لپاره رسموو او د کرښو خطاوې له مشاهدو څخه تشخيصوو.

[1]- the method of least square

(c) ketabton.com: The Digital Library

ښکاره ده چې رسم شوې کرښه د (ب) په حالت کې په مرتبو د(الف) له حالته ښه ده.

په دواړو حالتونو کې د کرښو د خطاګانو الجبري جمع صفر ده.

د (الف) حالت: $0 = 3 + (-1) + (-2) =$ د کرښې د خطاګانو الجبري جمع.

د (ب) حالت: $0 = 0.5 + (-1) + (0.5) =$ د کرښې د خطاګانو الجبري جمع.

څرنګه چې په دواړو حالتونو کې د جمعې حاصل مساوي په صفر ده، نو له دې کبله ویلای نشو چې کومه کرښه یوه مناسبه کرښه ده. ددې لپاره چې خطاوې مثبت او منفي یو بل له منځه یو نسي، نو هره کرښه وروسته له مربع کولو جمع کوو:

$14 = (3)^2 + (-1)^2 + (-2)^2 =$ د خطاګانو د دویم توان مجموع

$1.5 = (0.5)^2 + (-1)^2 + (0.5)^2 =$ د خطاګانو ددویم توان مجموع

له دې کبله د کرښې د خطاګانو د دویم توان مجموع څرنګه چې د(ب) په حالت کې نظر له(الف) حالت څخه یې قیمت لږ دی، نو ویلی شوچې:

مناسبه کرښه هغه ده چې د خطاګانو د مربعګانو مجموع یې له نورو کرښو کمه وي، دغه راز کرښو ته د ریګریشن کرښې وایي.

که چیرې د ریګریشن کرښې د مقدار او هغو مشاهداتو تر منځ د مقدارونو توپیرچې منځ ته راځي په $\bar{y}$ وښیو، په دې صورت کې د دویمو توانونو د مجموع د لا کوچني والي په خاطر په لاندې ډول عمل کوو:

$$\text{د خطاګانو ددویمو توانونو مجموع} = \sum (y-\bar{y})^2 = \sum [y-(ax+b)]^2$$
$$= \sum (y-b-ax)^2$$
$$= (ax_1+b-y_1)^2 + (ax_2+b-y_2)^2 + ...$$

په دې حالت کې x او y ثابت، a او b متحولین دي.

پرته له دې مونږ هغه تګلاره چې د a او b د محاسبې او په لاس راوړلو لپاره په کار لویدلی، ورننو څو، یوازې د هغوی د محاسبې خطا په پام کې نیسو:

$$b = \text{د پیوستون ضریب} \times \frac{\text{د } y \text{ معیاري انحراف}}{\text{د } x \text{ معیاري انحراف}}$$

د a او b د محاسبې دغه لاره چې د لږکیو مربعګانو تګلارې په نامه یادېږي.

پایله: د ریګریشن کرښه هغه وسیله ده چې د یو متحول د مقدار د وړاندوینې لپاره د بل متحول په حسابولو چې ورسره تړلی دی، د استفادې وړ ګرځي.

(c) ketabton.com: The Digital Library

مثال: لاندې ډېټا په پام کې ونیسئ.

x	1	2	3	4	5
y	4	3	2	1	0

د y د ریګریشن کرښه نظر x ته په لاس راوړئ.

حل: څرنګه چې:

$$\bar{x}=\frac{\sum x_i}{n}=\frac{1+2+3+4+5}{5}=\frac{15}{5}=3$$

$$\bar{y}=\frac{\sum y_i}{n}=\frac{4+3+2+1+0}{5}=\frac{10}{5}=2$$

$$S_x^2=\frac{\sum (x_i-\bar{x})^2}{2}=\frac{4+1+0+1+4}{5}=\frac{10}{5}=2 \quad \Rightarrow S_x=\sqrt{2}$$

$$S_y^2=\frac{\sum (y_i-\bar{y})^2}{n}=\frac{4+1+0+1+4}{5}=\frac{10}{5} \quad \Rightarrow S_y=\sqrt{2}$$

$$\frac{\sum x\,y}{n}=\frac{4+6+6+4+0}{5}=\frac{20}{5}=4$$

$$r=\frac{\frac{1}{n}\sum xy-\bar{x}\cdot\bar{y}}{S_x\cdot S_y}=\frac{4-3\cdot 2}{\sqrt{2}\sqrt{2}}=\frac{-2}{2}=-1$$

له دې کبله:

$$b=\bar{y}-b\bar{x}=2-b\cdot 3$$

$$a=r\frac{S_y}{S_x}=-1\frac{\sqrt{2}}{\sqrt{2}}=-1$$

$$b=\bar{y}-b\bar{x}=2-(-1)(3)=2+3=5$$

په دې ډول د ریګریشن معادله عبارت ده له: $y=ax+b=-x+5$

پوښتنه

که چیرې $y=2x+3$ د y د ریګریشن معادله نظر x ته او د x اوسط مساوي په 2 راکړل شوي وي، د y اوسط څومره وي؟

(c) ketabton.com: The Digital Library

د بدلون ضریب: د بدلون ضریب د معیاري انحراف له اوسط څخه عبارت دی چې مطلق بې واحده عدد دی؛ لکه:

$$\text{د بدلون ضریب} = \frac{\text{معیاري انحراف}}{\text{اوسط}} \quad \text{یا} \quad C \cdot V = \frac{S}{\bar{x}}$$

دغه ضریب ډېر ځلې د فیصدي په ډول ښودل کېږي چې د تحول د ضریب په نامه یادېږي.

$$\text{د تحول ضریب} \quad C \cdot V = 100 \cdot \frac{S}{\bar{x}}$$

د بدلون ضریب د مثبتې ډېټا لپاره تعریفېږي، په یاد یې ولرئ که چیرې ډېټا سره مساوي وي، نو د پراګنده‌ګي ټول شاخصونه مساوي له صفر سره دي.

په نورمال منحني کې پراګنده‌ګي: نورمال منحني د احصایوي مجموعې یوه داسې توصیفي وسیله ده چې په نورمال منحني کې ډېټا په نورمال توزیع او کثرت منحني کې متناظر پراته دي؛ نو واریانس عمده نقش لري، په حقیقت کې د دوو پارامترو مشخص کیدل او معیاري انحراف په نورمال توزیع کې په عمومي ډول مشخص او د هر ډول شاخص د محاسبې زمینه برابره ده.

د نورمال توزیع شکل شاخصونه: د اوسط او معیاري انحراف په مرسته کولای شو د لید څرنګوالی د کږېدو(خمېدو) او پړسېدو(اوج) په ډول په ښه توګه څرګند او وړاندې کړو.

د کږېدلو شاخص د کږېدو او پیوستون ضریبونو په مرسته چې د اندازه کولو او اندازو د پرتله کولو لپاره پکارېږي په لاندې ډول لیکل کېږي:

$$\alpha_3 = \frac{\frac{1}{n}\sum(x_i - \bar{x})^3}{S^3} \quad , \quad \alpha_3 = \frac{\frac{1}{n}\sum f_i(x_i - \bar{x})^3}{S^3} \quad , \quad SK_{(p)} = \frac{3(\bar{x} - med)}{S}$$

د پړسېدو(جګېدلو) شاخص د پړسېدو د ضریب α_4 په مرسته اندازه او پرتله کېږي.

$$\alpha_4 = \frac{\sum_{i=1}^{n}(x_i - \bar{x})^4}{S^4} \quad , \quad \alpha_4 = \frac{\sum_{i=1}^{n} f_i(x_i - \bar{x})^4}{S^4}$$

څومتحوله ټولنې: په احصایوي څېړنو کې تر ټولو لویه موخه(هدف) وړاندوینه او د یو متحول ټاکل د بل متحول له مخې دی. کله چې د دوو شیانو ترمنځ اړیکې څېړل زموږ مقصد وي، په حقیقت کې هدف یوه دوه متحوله ټولنه ده؛ لکه د یو غاز د حجم او فشار ترمنځ اړیکه د صحت او حرکت د میزان ترمنځ اړیکه، د کرنې او د حاصل د مقدار ترمنځ اړیکه او یا هم د یوې دایرې د شعاع او مساحت ترمنځ اړیکه چې ټولې دغه راز اړیکې دوه متحوله ټولنې بیانوي. د آسانتیا لپاره معمولاً د دوه یا څو متحولینو ترمنځ اړیکه د ریاضي معادلو په مرسته وړاندې کوي.

(c) ketabton.com: The Digital Library

د پراگنده‌گي گراف: د پراگنده‌گي گراف د رسمولو لپاره ډېټا د مرتبو جوړو په شکل په یوه مستوي کې د قایمو مختصاتو په سېستم کې ښوول کېږي. کیدای شي د ټکو او پراگنده‌گي گراف په مرسته درې ډوله اطلاعات زموږ په اختیار کې راکړي.

الف: آیا داسې نمونه چې د څېړنو ترمنځ اړیکه ښیي، شته او که نه؟

ب: د یو ډول اړیکې د شتون په صورت کې دغه اړیکه خطي ده او که نه؟

ج: که چیرې اړیکه خطي وي، نو څه ډول اړیکه ده؟

پیوستون او د پیوستون ضریب: پیوستون د متحولینو ترمنځ د اړیکو د مېندلو درجه ده، کله کله دواړه متحولین په یوه لورې بدلون کوي یعنې x او y دواړه په یوه کرښه لوی او یاهم کوچني شي، چې پیوستون یې مستقیمه کرښه ده. که چیرې د دوو متحولینو اندازه یو د بل پر خلاف بدلون وکړي یعنې که چیرې x لوی شي y کوچنی کېږي. او یا هم برعکس صورت نیسي.

د پېژندنې ډېر ښه معیار د پیوستون شتون او نه شتون دی او حتا د خطي پیوستون ډول، جهت او میزان د پیوستون ضریب دی، چې د لاندې فورمول په واسطه ښوول کېږي:

$$r = \frac{\frac{1}{n}\sum xy - (\bar{x}\,\bar{y})}{S_x \cdot S_y}$$

په پورتنیو اړیکو کې $\sum xy$ د x ونو او y گانو د ضرب د حاصل مجموع، $\bar{x}$ د x ونو اوسط او $\bar{y}$ د y گانو اوسط دی، همداراز S_x د x ونو معیاري انحراف او S_y د y گانو معیاري انحراف دی.

د ریگریشن کرښه: ریگریشن(تخمیني) د تابع د یوه متحول له قیمت لاسته راوړل او سنجش څخه عبارت دی، چې د یو یا څو مستقلو متحولینو له ارزښت څخه په لاس راځي.

هغه معادله چې د متحولینو ترمنځ اړیکې افاده کوي، د ریگرېشن معادلې په نامه یادېږي.

کولای شو دغه معادله د ډېرو لږو مربعگانو د محاسبې په طریقه حساب او همدارنگه د a او b ضریبونه د دغې طریقې په مرسته په لاندې ډول په لاس راوړو:

$$a = \bar{y} - b\bar{x} \qquad , \qquad b = r\frac{S_y}{S_x}$$

چې S_y د y معیاري انحراف او S_x د x معیاري انحراف دی، په داسې حال کې چې r د پیوستون ضریب، $\bar{x}$ د x ونو اوسط او $\bar{y}$ د y گانو اوسط دی.

(c) ketabton.com: The Digital Library

د څپرکي پوښتنې

1-که چیرې په یوه ټولنه کې چې اوسط یې $\bar{x} = 50$ او واریانس یې $S^2 = 64$ سره وي، د بدلون ضریب y چې له $y = 2x + 10$ رابطې سره سم بدلون مومي څو دی؟

2-که چیرې د هر زده کوونکی په نمرو کې 20% نمبرې ورزیاتې شي، نو د نمبرو د بدلون په ضریب څه اغیزه کوي؟

3-

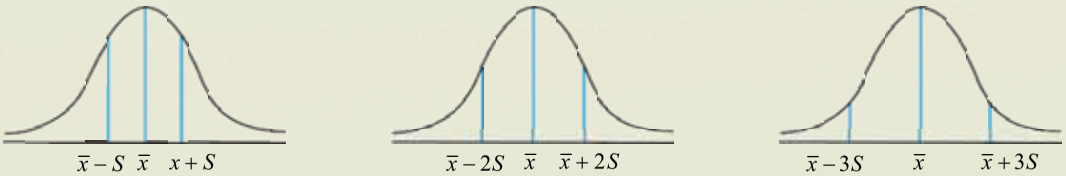

د هغو ټولنو فیصدي چې په لاندې درکړل شوو منحني ګانو کې پرته ده، ولیکئ؟

4- لاندې اړیکو ته په پاملرنې ووایاست چې کومه یوه له دغو اړیکو څخه یو متحوله، دوه متحوله او درې متحوله اړیکې دي.

الف: ستاسو د ټولګیوالو د ونو اندازه؟

ب: د یو شی د عمومي مصرف او جنس ترمنځ اړیکه؟

ج: د یوې استوانې د حجم، جګوالي او د قاعدې د مساحت تر منځ اړیکې؟

5- د یو ټولګی د مصرف شوو ساعتونو د شمېر او د زد کوونکو د نمبرو تر منځ چې د 20% له مخې اخېستل شوی دی، د مرتبو جوړو په شکل په لاندې ډول دی:

(2,10) , (3,10) , (3,14) , (4,10) , (4,14)

(5,14) , (5,16) , (6,12) , (6,16) , (6,18)

(7,14) , (7,18) , (7,20) , (8,16) , (8,18)

د زده کونکو د مصرف شوو ساعتونو او نمبرو تر منځ د اړیکو له مخې ګراف رسم او خپلې پایلې وڅېړئ؟

6- مخامخ ډېټا په پام کې ونیسئ:

x	1	1	2	3
y	1	5	4	2

په ورکړ شوې ډېټا کې د پیوستون ضریب حساب کړئ؟

7- که چیرې د پیوستون ضریب صفر ته نژدې وي، نو خطا ډېره، که لږه ده؟

8- که چیرې د پیوستون ضریب د $+1$ او -1 عدد ته نژدې وي، نو د y د خطا په اړوند څه وایئ؟

9- د سروې له مخې چې د یوه ښوونځي په دو A او B ټولګیو کې شوې ده، لاندې عددونه د کیلوګرام په حساب د زده کوونکو د وزن لپاره راټول شوي دي:

A:	65	63	67	64	62	70	66	68	67	78	69	71
B:	68	66	68	65	69	66	68	65	71	67	68	70

(c) ketabton.com: The Digital Library

د پاسنیو اعدادو په پام کې نیولو سره:

الف: د ډېټا د پراګندګي ګراف رسم کړئ؟

ب: د اړوندې مستقیمې کرښې معادله په لاس راوړئ a او b وټاکئ؟

ج: اړونده مستقیمه کرښه نظر د ریګرېشن معادلې ته رسم کړئ؟

10- که چیرې x او y سره بشپړ پیوستون او معکوس ولري، یعنې $S_x = S_y$، نو د y نسبت x ته د ریګرېشن خط کوم دی؟

1) $y = -\frac{1}{2}x + b$ 2) $y = \frac{1}{2}x + b$ 3) $y = x + b$ 4) $y = -x + b$

11- د 20 تنو زده کوونکو د ریاضي او فزیک د مضمون 20% د آزموینې پایلې چې په لاندې ډول ورکړ شوي، رسم کړئ؟

زده‌کوونکي	1	2	3	4	5	6	7	8	9	10	11
د ریاضي نمرې	18	8	12	18	16	6	10	6	16	10	12
د فزیک نمرې	16	10	8	18	14	10	10	6	10	14	10

زده‌کوونکي	12	13	14	15	16	17	18	19	20
د ریاضي نمرې	12	10	16	18	12	6	14	14	12
د فزیک نمرې	6	12	16	12	12	8	12	14	16

_ د ریګریشن د کرښې معادله په لاس راوړئ؟

_ آیا د دوو آزموینو د پایلو تر منځ اړیکې شتون لري؟

12- پر چنګښو د خوراک د مالګې د 5 او یو فیصده محلول اغیزې د یون پلازما پر میزان د هغوی په بدن کې په لاندې جدول کې ثبت شوي دي؟

د مالګې په محلول کې د پاتېکېدو وخت	50	40	30	20	10	5	0
د یون پلازما میزان(mm)	136	132	126	122	118	110	90

_ په پاسنی جدول کې متحولین وڅېړئ؟

_ په پورتنیو متحولینو کې کوم یو خپلواک او کوم یو ناخپلواک متحول دی؟

_ یو داسې ګراف رسم کړئ چې د دواړو متحولینو ترمنځ اړیکه وښیي؟

_ د دې ګراف په رسم کې خپلواک متحول په افقي محور وښایاست؟

(c) ketabton.com: The Digital Library

نهم ثپرکی

احتمالات

(c) ketabton.com: The Digital Library

(c) ketabton.com: The Digital Library

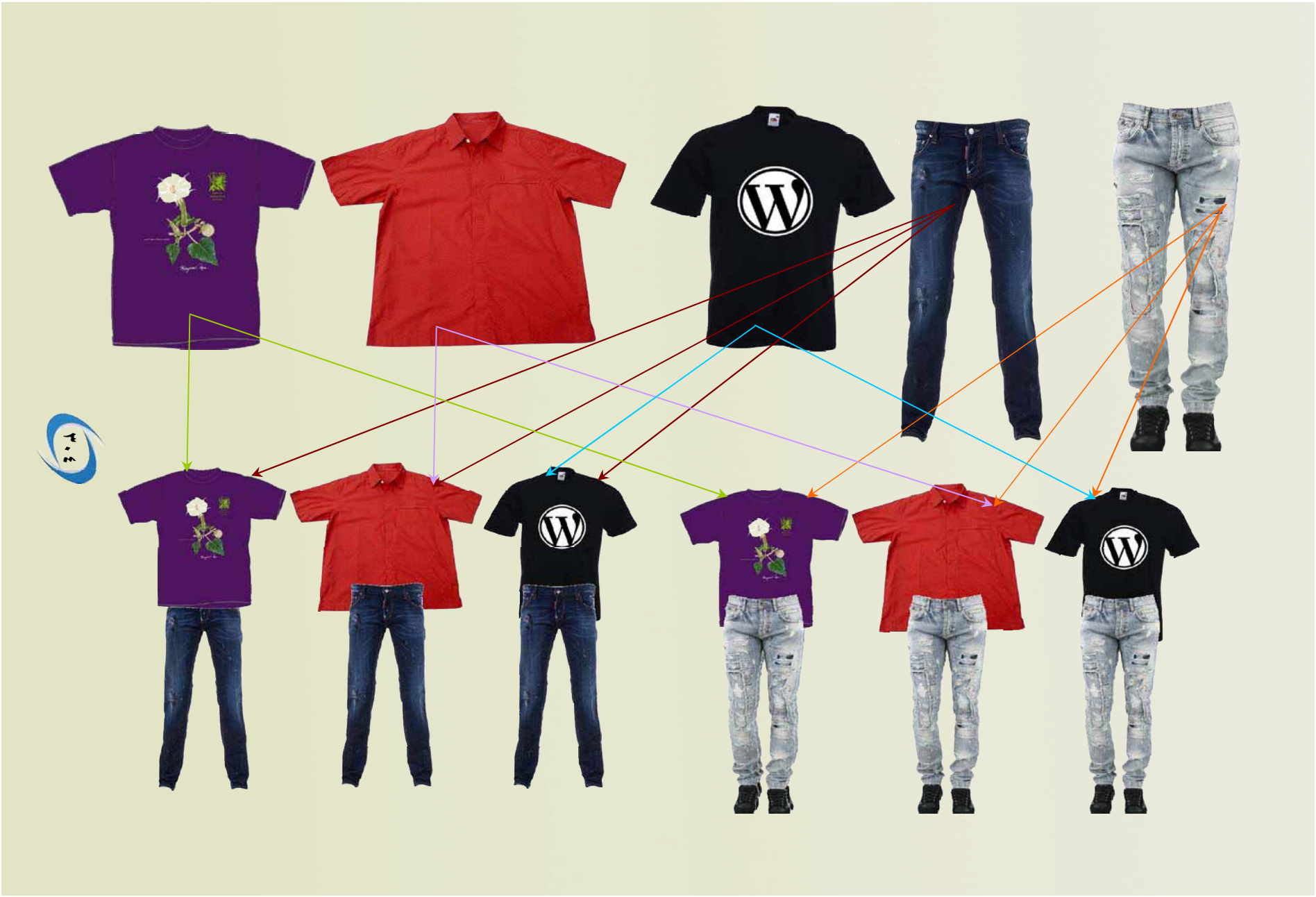

پرموټېشن یا ترتیب

Permutation

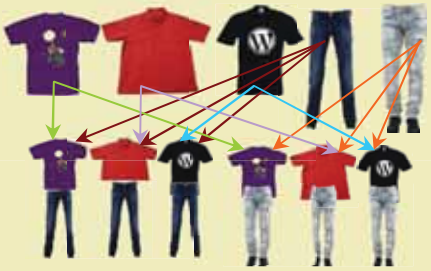

که چېرې دری بیلابیل کمیسونه او دوه پطلونونه ولرو، په څو ډوله کولای شو هغه سره جوړه جوړه واغوندو؟

فعالیت

خپل درې تنه ملګري وآزموئ چې په څو ډوله کولای شي په یو کتار کې و درېږي؟

- له درې یو رقمي اختیاري عددونو څخه څو درې رقمي عددونه کولای شو جوړ کړو.
- له پورتنیو عددونو څخه چې پورته مو د درې رقمي عددونو د جوړولو لپاره ټاکلي دي څو درې رقمي عدونه جوړولای شو، په دې شرط چې په عددکي رقم تکرار نه وی.
- د پاسني فعالیت د اول، دویم او دریم پاراګراف پایلې سره پرتله او ووایي چې څه اړیکی سره لري؟

له پاسني فعالیت څخه لاندي پایله په لاس راځي:

پایله

د n شیانو د ترتیب د شمېر ډولونه چې سره خوا په خوا راشي عبارت دي له:

- که تکرار مجاز نه وي مساوي په $n\cdot(n-1)\ \dots\ 2\cdot 1$ سره دي.
- که تکرار مجاز وي مساوي په $\underbrace{n\cdot n\cdot\ \dots\ \cdot n}_{n\text{ځلې } n}=n^n$ سره دي.

تعریف: د یوه طبیعي عدد لپاره د $(1\cdot 2\cdot 3\cdot\ \dots\ \cdot n)$ حاصل ضرب په لنډ ډول په n! (n – فکتوریل) ښودل کیږي. او د تعریف له مخې $0!=1$, $1!=1$ سره دي.

2: د n عنصرونو د ترتیب ډولونه چې د n غړو د پرموټېشن(Permutation) په نامه هم یادېږي په P_n سره ښودل کېږي.که چیرې تکرار په ترتیب کي ناشوني او یا مجازنه وي.

نو د پاسني تعریف په پام کي نیولو سره $P_n=n!$ سره کیږي.

(c) ketabton.com: The Digital Library

که چیرې په ترتیب تکرار شوني او یا مجاز وي، نو په دې صورت کې د ترتیب ډولونه او یا پرموټېشنونه په مجاز تکرار کې $(k \le n)$, $P_n^{(k)} = \frac{n!}{k!}$

لومړی مثال:

(i) : د لاندې عددونو قیمت پیدا کړئ.

$$3!, 8!, 5!$$

(ii): د هر یو طبیعي عدد لپاره وښیئ چې $n! = n(n-1)!$ سره ده؟

حل (i):د تعریف له مخې لرو چې:

$$3! = 1 \cdot 2 \cdot 3 = 6$$
$$5! = 1 \cdot 2 \cdot 3 \cdot 4 \cdot 5 = 120$$
$$8! = 1 \cdot 2 \cdot 3 \cdot 4 \cdot 5 \cdot 6 \cdot 7 \cdot 8 = 40320$$

(ii) پوهېږو چې: $n! = 1 \cdot 2 \cdot 3 \cdot \ \dots \ \cdot n = (1 \cdot 2 \cdot 3 \cdot \ \dots \ \cdot n-1)(n) = n(n-1)!$

دویم مثال: د آزموینې لپاره په یوسالون کې 16 زده کوونکي له بېلابېلو ټولګیو د سویې آزموینې لپاره راغونډ شوې دي.

په څو ډوله کولای شو د 16 مېزونو تر شا په لیکه کښېنئ چې د هر یو د ځای تغییر د ناستې یو حالت وشمېرل شي.

حل: پوهېږو چې ځواب !16 دي چې تکرار پکې ناشونی دی. که چیرې تکرار مجاز وي، په دې صورت کې مسئله عبارت له ترتیب د n شیانو چې k عدده یې د مثال په ډول په تکراري ډول راښکارېږي، نو په دې صورت کې لرو چې: $(k \le n)$, $P_n^k = \frac{n!}{k!}$

مثلاً په پاسني مثال کې، که چیرې 16 زده کوونکي وغواړي خپل ځایونه په خپلو لاسي بکسونو ونیسي او له دې څخه 4 تنه یو ډول لاسي بکسونه ولري، نو لرو چې:

$$P_{16}^{(4)} = \frac{16!}{(16-4)!} = \frac{16!}{12!} = 13 \cdot 14 \cdot 15 \cdot 16 = 43680$$

که چیرې د دې مسئلې عمومي حالت په پام کې ونیسو، نو په دې صورت کې د n $P_n^{(k_1, k_2, \ \dots \ , k_n)}$ ترتیبه یا پرموټېشنونه چې په هغه کې تکرار مجاز نه او په حقیقت کې، m ګروپه شیان چې هر یو یې په ترتیب سره د $k_1!, k_2! \cdot \ \dots \ \cdot k_n!$ په اندازه سره یو شان دي، لرو چې:

$$P_n^{(k_1, k_2, \ \dots \ , k_n)} = \frac{n!}{k_1! \cdot k_2! \cdot k_3! \cdot \ \dots \ \cdot k_n!}$$

(c) ketabton.com: The Digital Library

دریم مثال: له پنځه $(5,5,5,4,4)$ عددونو څخه په څو ډوله کولای شو، پنځه رقمي عددونه جوړ کړو.

حل: پوهېږو چې د فورمول له مخې د عددونو شمیر عبارت دي له: $P_3^{(2,3)} = \frac{5!}{2!.3!} = 10$

چې په خپله عددونه په لاندې ډول دي:

55544 , 55454 , 54554 , 45554 , 45545

45455 , 44555 , 54545 , 55445 , 54455

څلورم مثال: د سبا کاروان ټرانسپورټي شرکت د کابل جلال‌آباد په لین کې 5 لوی سروېسونه او د جلال‌آباد- کنړ په لاره 3 مېنې بسه لري. په څو ډوله کولای شو، د نوموړي ټرانسپورټ په سروېسونو او مېنې بسونو کې له کابله- کنړ ته سفر وکړو؟

حل:پوهېږو له کابله تر جلال‌آباد پورې د نوموړي شرکت له سروېسونو څخه یوازې 5 امکانه وجود لري، چې د هر یوه امکان په وړاندې 3 امکانه د مېنې بس د انتخاب چانس له جلال‌آباد څخه تر کنړه، د نوموړي شرکت وجود لري.

په دې ډول ټول امکانات مساي دي په: $5 \times 3 = 15$

پنځم مثال: د $8,7,2$ او 5 عددونو په مرسته څو درې رقمي عددونه(پرته له تکراره) جوړولای شو.

حل: دې خبرې ته په پاملرنې سره چې عددونه درې رقمي دي، نو درې خالي ځایونه لرو، چې په لاندې ډول د هغو ډکول په عددونو امکان لري:

2	3	4 دامکاناتو ډولونه
د دریم رقم ځای	د دویم رقم ځای	د لومړي رقم ځای

پوهېږو چې د لومړي رقم د ځای د ډکولو لپاره 4 امکانه شتون لري، په دې ډول د دویم رقم د ځای د ډکولو لپاره 3 امکانه پاتې کېږي، ځکه چې له څلور عددونو څخه یو د لومړي رقم لپاره نیول شوی دی، او بلې خواته څرنګه چې تکرار مجاز نه دی، نو یوازې 3 امکانه د دویم رقم د ځای د ډکولو لپاره شته او د دریم رقم د ځای د ډکولو لپاره دوه امکانه شته چې ټول حالتونه عبارت دي له: $4 \cdot 3 \cdot 2 = 24$ او د فورمول له مخې لروچې: $p_4^{(3)} = \frac{4!}{(4-3)!} = 24$

(c) ketabton.com: The Digital Library

پوښتنې

1. څو پنځه رقمي عددونه وجود لري چې لومړی رقم يې 2 او وروستی رقم يې مساوي په 4 وي، په عدد کې هيڅ رقم تکراري نه وي؟
2. په څو ډوله 10 نفره کولای شي، د يوه گردی ميز په شاوخوا کښيني چې له دې جملې څخه 2 تنه غواړي په هر حالت کې سره خوا په خوا کيني.
3. په څو ډوله کولای شئ 3 سره توپونه، 2 آسماني او څلور زيړ توپونه سره خوا په خوا په يو کتار کې کېږدو. (د هم رنگه توپونو په کتار کې د هم رنگه توپونو ځای بدلول بل حالت نه شمېرل کېږي.)

(c) ketabton.com: The Digital Library

ترکیب یا کمبېنیشن

Combination

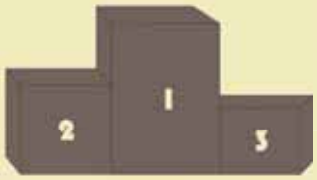

د 1 او 2 عددونو ترکیب څه دی؟

د 1 او 2 عددونو ترتیب کوم دی؟

ستا سو له نظره ترکیبونه او ترتیبونه څه سره توپیرلري؟

مخکي له دې چې لاندې فعالیت سرته ورسوو، لاندې تعریف چې په فعالیت کې به له هغه څخه کار واخلو په پام کې نیسو.

تعریف

د $\binom{n}{k}$ لیکدود چې n د k له پاسه ویل کېږي او په حقیقت کې د بینوم د ضریبونو په نامه یادېږي چې k د بینوم توان ښیي او په لاندې ډول دی:

$$\binom{n}{k}=\frac{n!}{k!(n-k)!} \quad , \quad 0\le k\le n \quad , \quad k\wedge n\in IN$$

فعالیت

د پاسني تعریف په پام کې نیولو سره، د بینوم د $(a+b)^2$ د دوه حدي په انکشاف کې د بینوم ضرایب چې مساوي په $\binom{2}{k}$ ، $k=0,1,2,$ سره دی، پرتله کړئ:

$$(a+b)^2=\square\, a^2+\square\, ab+\square\, b^2$$

- د بینوم ضریبونه چې په پاسني انکشاف کې، په چوکاټونو کې نیول شوي، د $\binom{2}{k}$ $k=0,1,2$ له قیمتونو سره پرتله کړئ؟
- څرنګه چې $\binom{2}{2}=\binom{2}{0}=1$ سره دي، ویلای شئ چې د هر $n\in IN$ لپاره $\binom{n}{n}$ او د $\binom{n}{0}$ قیمتونه هم سره برابر او مساوي په 1 دي؟
- د $(a+b)^n$ په انکشاف کې د بنیوم د ضریب د دویم حد قیمت د $\binom{n}{k}$ له مخې حساب کړئ.
- د $\binom{4}{k}$ ، $k=0,1,2,3,4,$ قیمتونه د بېنوم د انکشاف له کومو ضریبونو سره مساوي دی، وېې لیکي؟

له پاسني فعالیت څخه لاندې پایله په لاس راځي:

پایله: د هر n او k طبیعي عددونو لپاره، په داسې حال کې چې $0\le k\le n$ سره دی لرو:

(c) ketabton.com: The Digital Library

(i) $\binom{n}{n}=1 \quad , \quad \binom{n}{0}=1$

(ii) $\binom{n}{r}+\binom{n}{r-1}=\binom{n+1}{r}$

(iii) له n څخه د r شیانو ترکیبونه عبارت د یو n عنصره سټ د غړو د ترکیب یا کمبینیشن د r له n شیانو څخه ده چې په C_r^n سره ښودل کېږي او قیمت یې عبارت دی له: $C_r^n=\binom{n}{r}=\frac{n!}{r!(n-r)!}$

لومړی مثال: په یوه ښوونځي کې د لسم 7 ټولګي شتون لري. د ښوونځي اداره غواړي چې لسم ټولګي له 7 تنو اول نمره ګانو، 4 تنه و ټاکي. په څو ډوله دغه انتخاب کیدلای شي؟

حل: لیدل کېږي چې له 7 تنو څخه د 4 تنو په ټاکنه کې هیڅ ډول برلاسي او ترتیب په پام کې نشته؛ یعنې دا چې، مهمه نه ده زده کوونکي د کوم ټولګي دي؛ نو دا ډول مسئله عبارت له ترکیب څخه ده چې له 7 تنو څخه 4 تنه و ټاکو؛ نو لرو چې: $C_4^7=\binom{7}{4}=\frac{7!}{4!(7-4)!}=\frac{7\cdot6\cdot5\cdot4!}{3!\cdot4!}=\frac{5\cdot6\cdot7}{6}=35$

دویم مثال: که له 7 تنو زده کوونکو 4 تنه د لسم ټولګي د زده کوونکو د اتحادیې د مشرتابه لپاره، داسې چې لومړی تن رئیس، دویم معاون، دریم منشي او څلورم تن د مالي مسؤول په توګه و ټاکل شي، په دې صورت کې لرو چې:

څرنګه چې لیدل کیږي په دې ټاکنه کې ترتیب مهم دی، ځکه چې د ABCD د انتخاب ترتیب په داسې حال کې چې A رئیس، B معاون، C منشي او D مالي مسؤول دی، په داسې حال کې چې د CABD په ترکیب کې C رئیس، A معاون، B منشي او D مالي مسؤول ګڼل کېږي.

دا ډول مسئله عبارت له ترتیب یا پرموټیشن څخه ده چې له 7تنو څخه د 4 تنو په ترتیب انتخاب دي؛ یعنې لرو چې: $P(7,4)=\frac{7!}{(7-4)!}=\frac{7!}{3!}=\frac{7\cdot6\cdot5\cdot4\cdot3!}{3!}=120\cdot7=840$

پوښتنې

1- له اوو حرفونو څخه لکه A,B,C,D,E,F او G څو 4 حرفي کلمې، پرته له تکراري حرفه جوړولای شو؟

2- د والیبال په یوه لیګ کې، 7 ټیمونه ګډون لري. په څو ډوله ټیمونه کولای شي لومړی، دویم او دریم مقام لاس ته راوړي؟

3- له 4 نارینه‌وو او 6 مېرمنو څخه 2 نارینه او 3 ښځې داسې ټاکو چې نارینه په کې یو رئیس او دویم یې مالي مسؤول وي.

(c) ketabton.com: The Digital Library

ترکیب
Combination

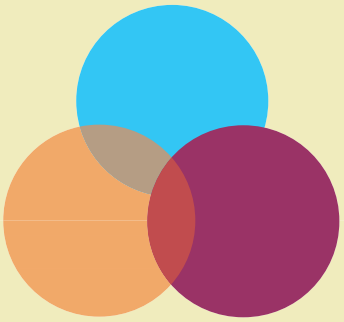

آیا پوهېږئ چې اصلي رنګونه کوم دي؟

د نارنجي او بنفش رنګ ترکیب کوم رنګ دی؟

ستاسو په نظر ژیړ رنګ د کومو رنګونو له ترکیبه جوړېږي؟

آسماني رنګ، بنفش رنګ، نارنجي رنګ.

فعالیت

د خپلو 5 تنو ټولګیوالو څخه 3 تنه په څو ډوله ټاکلی شئ؟

- موضوع په عملي توګه په ټولګي کې تجربه او حالتونه یې و شمېرئ؟
- که چیرې له 5 تنو زده‌کوونکو څخه 3 تنه داسې و ټاکل شي چې، لومړی کس سرګروپ، دویم د سرګروپ مرستیال او دریم تن منشي وي، د درې تنو ګروپ، د ټاکلو ټول ډولونه څو دي؟
- د پورتني فعالیت لومړی او وروستی جزء یو تربله څه توپیر لري؟
- آیا فکر کولای شئ د پاسنیو ګروپونو د ټاکلو شمېر مساوي له کوم عدد سره دی؟

له پاسني فعالیت څخه لاندې پایله په لاس راځي:

پایله: دلته د k په شمېر غړو یو ګروپ له یو سټ څخه چې n غړي لري، په عمومي ډول په دوه ډوله صورت نیسي چې په یوه کې ترتیب په پام کې دی، خو په بل کې ترتیب مهم نه شمېرل کېږي، یوازې د هغوي ترکیب د پام وړ دی.

په دې ترتیب د یو ترکیب یا کمبینیشن چې k شیان له n بېلابېلو شیانو څخه مطلب دی، چې په لاندې تعریف کې بیانېږي.

تعریف: د k شیانو ترکیب له یوه n عنصره سټ څخه چې په C_k^n ښودل کېږي او عبارت له $\binom{n}{k}$ ترکیبي امکاناتو څخه دی چې د k په شمېر غړي یې پرته له ترتیب څخه ټاکل کېږي، عبارت دي له:

$$C_k^n = \binom{n}{k} = \frac{n!}{k!(n-k)!} \quad , \quad 0 \le k \le n$$

(c) ketabton.com: The Digital Library

لومړی مثال: له 30 تنو څخه د 4 تنو ټاکل چې ترتیب په کې مهم نه دی، حساب کړئ؟

حل: پوهېږو چې مسئله عبارت له 30 تنو څخه د 4 تنو دی چې د فورمول له مخې په لاندې ډول په لاس راځي:

$$C_4^{30} = \binom{30}{4} = \frac{30!}{4!(30-4)!} = \frac{30\cdot 29\cdot 28\cdot 27\cdot 26!}{26!\cdot 4!} = 27405$$

دویم مثال: له $A = \{1,2,3,4,5\}$ سټ څخه څو 3 عنصره فرعي سټونه په لاس راځي؟

حل: پوهېږو چې مسئله په حقیقت کې له 5 غړو څخه د 3 غړو ټاکل دي چې شمیر یې په لاندې ډول په لاس راځي:

$$C_3^5 = \binom{5}{3} = \frac{5!}{3!(5-3)!} = \frac{1\cdot 2\cdot 3\cdot 4\cdot 5}{1\cdot 2\cdot 1\cdot 2\cdot 3} = 10$$

پوښتنې

1- که چیرې په یوه آزموینه کې له 10 پوښتنو څخه 7 پوښتنو ته ځواب مطلوب وي، په څو ډوله کولای شو چې له 10 پوښتنو څخه 7 پوښتنې د حل لپاره وټاکو؟

2- په یوه مستوي کې پنځه ټکي چې په یوه کرښه پراته نه دي، په پام کې ونیسئ د دې ټکو په نښولولو سره په څو ډوله مثلث جوړولای شو.

3- که چیرې $P(n,2) - C_2^n = 36$ سره وي، د n قیمت پیدا کړئ؟

(c) ketabton.com: The Digital Library

تبـدیـل

Variation

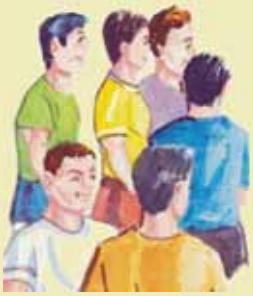

په یوه المپیاکي لـه 10 ورزشـي ټیمونـو څخـه پـه څـو ډولونو د سرو زرو، سپینو زرو او برونزو مډالونه شـتون لري؟

فعالیت

- د n بیلابیلو شیانو په پام کې نیولو سره د k په شمیر شیان ټاکو،د هغوی مجموعي شمېر څو دی؟
- که چیرې د k شیانو په ټاکلو کې ترتیب داسې وي، چې په هغوی کې لومړی، دویـم، دریـم او ... شـتون ولري، ټول مجموعي حالات به څو وي؟
- د پاسنیو دواړو ډولونو ترمنځ توپیر په کومه اندازه ده؟

پایله: د هغو ترکیبونو شمېر چې د k غړو د پرله پسې ترتیب په انتخاب کې له n غړو څخه پـه پـام کـې وي، نو په دې صورت کې یې شمېر مساوي په $k!\cdot C_k^n$ سره کېږي.

دغه ترکیب د وریشن Variation یا تبدیل په نامه یاد او په V_k^n سره ښودل کېږي چې عبارت دی له:

$$V_k^n = k!\cdot C_k^n = k!\cdot\frac{n!}{k!\cdot(n-k)!} = \frac{n!}{(n-k)!} \quad \Rightarrow V_k^n = \frac{n!}{(n-k)!}$$

مثال: څو امکانه وجود لري چې په یوه انتخاباتي غونډه کې له 30 تنو ګډون کوونکو څخه 4 تنه د مـشرتابه لپاره په داسې حال کې چې یو تن رئیس، یو لومړی مرستیال، یو دویم مرستیال او څلورم تن د منشي په توګـه دنده ترسره کړي؟

حل:مسـئله په حقیقت کې د 4 تنو تبدیل له 30 تنو څخـه ده، چـې د تعریـف لـه مخـې لـه لانـدې فورمـول څخه په لاس راځي:

$$V_4^{30} = \frac{30!}{(30-4)!} = \frac{30\cdot 27\cdot 29\cdot 28\cdot 26!}{26!} = 657520$$

پورتني حالات چې تر اوسه مو د ترتیبونو، ترکیبونو او تبدیلونو لپاره تر بحث لاندې و نیول په لانـدې جـدول کې را ټول شوي دي.

(c) ketabton.com: The Digital Library

د ټاکنو ډول k غړي لـه n غـړو څخه	د امکاناتو شمیر	
	پرته له تکراره $k \le n$	له تکرار سره $k \le n$
ترتیب یا پرموټیشن	$P(n,k) = n! \quad , \quad n = k$	$P(n,k) = \frac{n!}{k!}$
ترکیب یا کمبینیشن	$C_k^n = \binom{n}{k} = \frac{n!}{k!(n-k)!}$	$C_k^n = \binom{n+k-1}{k}$
تبدیل یا وریشن	$V_k^n = k!\binom{n}{k} = \frac{n!}{(n-k)!}$	$V_k^n = n^k$

پوښتنې

1- په یوه ورزشي سیالۍ کې د فوټبال 12 ټیمونه، په څو ډوله لومړی، دویم او دریم مقام ګټلی شي؟

2- د یوولسم ټولګي له 20 تنو زده‌کوونکو څخه په څو ډوله 2 تنه د ټولګي د استازي او د استازي د مشر مرستیال په توګه ټاکلی شو؟

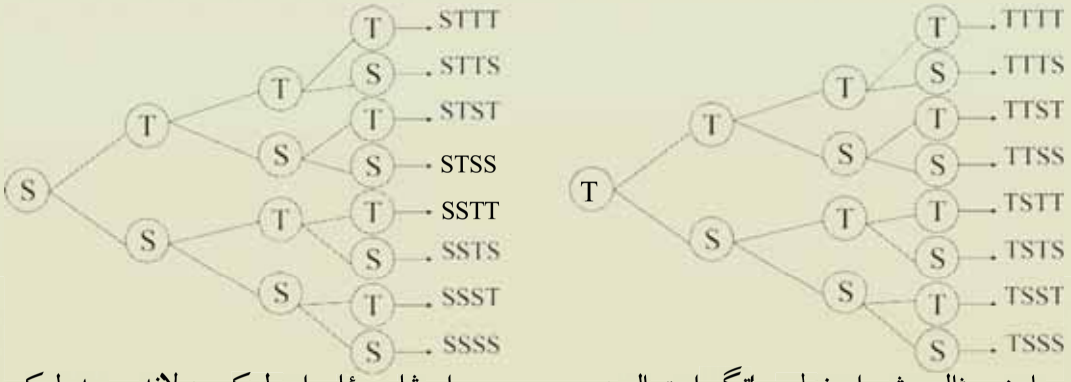

مثال: د یوې سکې په اچولو سره چې د راتګ امکان یې، شیر یا خط ممکن دی او د هرې خوا د راتګ احتمال یې مساوي په $\frac{1}{2}$ دی، په پام کې وینسئ، که چیرې سکه 2 ځلې، درې ځلې، شپږ ځلې، اته ځلې او یا 16 ځلې وغور ځوو، پوهېږو چې د هم چانسو لومړنیو پېښو په نمونه‌یي فضا کې په یوه ونه‌ییز ګراف کې لاندې حالت لرو: (شیر = S او خط = T) دی.

S
T
S
T
S
T

د سکې غورځوول	هېڅ ځل		یوځل		دوه ځله		دري ځله		څلورځله	
	خط	احتمال	خط	احتمال	خط	احتمال	خط	احتمال	خط	احتمال
د خط د راتګ شمېر	0	1	0	$\frac{1}{2}$	0	$\frac{1}{4}$	0	$\frac{1}{8}$	0	$\frac{1}{16}$
							1	$\frac{3}{8}$	1	$\frac{4}{16}$
					1	$\frac{2}{4}$	2	$\frac{3}{8}$	2	$\frac{6}{16}$
			1	$\frac{1}{2}$	2	$\frac{1}{4}$	3	$\frac{1}{8}$	3	$\frac{4}{16}$
									4	$\frac{1}{16}$

که چیرې جدول ته په ځیر سره پاملرنه وکړئ، د هر وار د احتمال د کسرونو په صورت کې یو نظم وینو چې د بنیوم په انکشاف کې په ترتیب سره د حدونو ثابت غړي دي چې د لومړي ځل لپاره د پاسکال له خوا راوپېژندل شول او تر اوسه د هغه په نامه یادېږي.

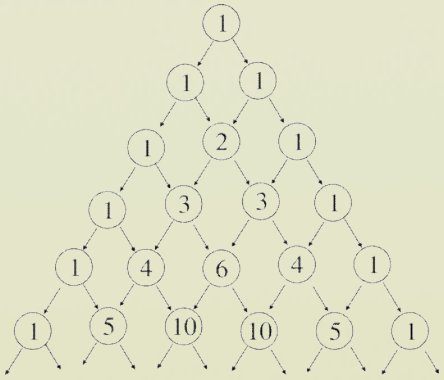

دغه نظم مثلاً په مخامخ مثلث کې په یوه لیکه کې اعداد د کینې او ښي خوا د عددونو سره په پورته لیکه کې له جمعې لاس ته راغلي دي.

په دې ډول کولای شو چې مثلث ته تر بینهایت پورې دوام ورکړو، چې که چیرې هغوی د یو دوه جملهیي له انکشاف سره پرتله کړو، لکه د راکړل شوي پاسکال مثلث عددونه دي؛ مثلاً پاملرنه وکړئ چې د دوه

(c) ketabton.com: The Digital Library

جمله‌یي په انکشاف کې له هغو عددونو څخه مو حلقه تاو کړې ده د مثلث له اعدادو سره چې حلقه ترې تاوشوې ده یو شان ده:

$$(a+b)^0 = 1$$
$$(a+b)^1 = 1a + 1b$$
$$(a+b)^2 = 1a^2 + 2ab + 1b^2$$
$$(a+b)^3 = 1a^3 + 3a^2b + 3ab^2 + 1b^3$$
$$(a+b)^4 = 1a^4 + 4a^3b + 6a^2b^2 + 4ab^3 + 1b^3$$

1
1 2 1
1 3 3 1
1 4 6 4 1

چې دغه ضریبونه د $(a+b)^n$ په انکشاف کې n د k له پاسه د ضریبونو استعمال په لاندې ډول لیکلی‌شو:

$$(a+b)^n = \binom{n}{0}a^n + \binom{n}{1}a^{n-1}b + \cdots + \binom{n}{n-1}ab^{n-1} + \binom{n}{n}b^n = \sum_{k=0}^{n}\binom{n}{k}a^{n-k}b^k$$

د " $\sum$ " علامه د پاسنی مجموع لپاره استعمال شوې ده.

په دې ډول د خط راتللو احتمال په k– امه مرتبه کې عبارت دي له: $P(\text{خط راتگ}) = \dfrac{\binom{n}{k}}{2^n}$

پوښتنې

1. د فوټبال په یوه سیالۍ کې 12 ټیمونه گډون لري، په څو ډوله کولای شو گټونکي لومړی، دویم او دریم مقام ته وټاکو.
2. د یوولسم ټولگي له 20 تنو زده‌کوونکو څخه په څو ډوله دوه تنه، د ټولگي د استازې او د استازې د مرستیال په توگه وټاکو.

(c) ketabton.com: The Digital Library

د بینوم قضیه

د پاسکال د مثلث له مخې د بینوم د انکشاف ضریبونه وټاکئ.

$$\begin{array}{c} 1 \\ 1 \quad 1 \\ 1 \quad 2 \quad 1 \\ 1 \quad 3 \quad 3 \quad 1 \\ 1 \quad 4 \quad 6 \quad 4 \quad 1 \\ 1 \quad 5 \quad 10 \quad 10 \quad 5 \quad 1 \end{array}$$

$$(a+b)^2 = \bigcirc a^2 + \bigcirc ab + \bigcirc b^2$$

$$(a+b)^3 = \bigcirc a^3 + \bigcirc a^2b + \bigcirc ab^2 + \bigcirc b^3$$

$$(a+b)^4 = \bigcirc a^4 + \bigcirc a^3b + \bigcirc a^2b^2 + \bigcirc ab^3 + \bigcirc b^4$$

فعالیت

- په یوه ناڅاپي تجربه کې چې یوازې دوه ناڅاپي پیښې د A او $\overline{A}$ پیښېږي، یعنې د $\{A, \overline{A}\}$ نمونوي فضا لري. د A د پیښې احتمال عبارت دی له:
- که چیرې $P(A) = P$ د A د پیښې احتمال وي، د هغې د مکمله پیښې احتمال یعنې $\overline{A}$ څو دی $P(\overline{A}) = ?$
- د پورتنی تجربې له بیا بیا تکرار څخه که چیرې د A حادثې پیښېدو ته 1 او د نه پیښېدو حالت ته یې 0 ووایو لاندې جدول د تجربې د بیا بیا تکرار یعنې $n = 2$ لپاره بشپړ کړئ.

د بینوم د ضریبونو ارایه	احتمال	ممکنې پایلې	k
$\binom{2}{0}.p^0.(1-p)^2$	$(1-p)^2$		0
	$2p(1-p)$	10	1
$\binom{2}{2}p^2(1-p)^2$		11	2
$\sum\binom{n}{k}p^k(1-p)^{n-k} = ?$	$(p+(1-p))^2$		

د بینوم د حدونو د انکشاف مجموع یعنې $\sum_{k=0}^{n}\binom{n}{k}p^k(1-p)^{n-k}$ پیدا کړئ؟

له پورتني فعالیت څخه لاندې پایله په لاس راځي:

(c) ketabton.com: The Digital Library

پایله: په یوه ناڅاپي تجربه کې چې د نمونې فضا غړي یې په مساوي احتمال په تجربه کې بیابیا د تکرار وړ وي، نو د تجربې په n څله تکرار کې د بینوم د انکشاف k – ام حد کې لاندې احتمال لري:

$$\binom{n}{k}.p^k(1-p)^{n-k}$$

پورتنۍ بینوم په $B(n,p,k)$ ښودل کېږي، د برنولي د پرابلم د احتمال په نامه یادېږي او لیکو:

$B(n,p,k)=\binom{n}{k}p^k(1-p)^{n-k}$ سره کېږي.

مثال: له n تنو څخه د 10 تنو په شمېر په ناڅاپي ډول ټاکو، د k تنو انتخاب شوو خلکو له جملې څخه 2 تنه ټاکو، پیدا کړئ د دې احتمال چې دواړه تنه په یوه ورځ زېږېدلي وي. $P(k\le n)=?$

حل: په دې ډول د Ω په نمونه‌یي فضا کې داسې فرضوو چې د هرې ورځې احتمال $\frac{1}{365}$ او د زېږېدنې ورځ د سوال وړ ده نه، د زېږېدنې کال.

په دې ډول Ω په نمونه‌یي فضا کې ټول امکانات له 365 ورځونه څخه د k شمېر لپاره عبارت دی له:

$|\Omega|=(365)^k$

په دې ډول اوس که چیرې د A ناڅاپي پېښه چې لږترلږه دوه تنه په یوه ورځ زېږېدلي وي، په ساده ډول داسې د محاسبې وړ ده، چې د A د حادثې مکمله په پام کې نیسو، په دې ډول $\overline{A}$ عبارت له هغې نا څاپي پېښې څخه ده چې k تنه په بېلابېلو ورځو کې زېږېدلي دي. په دې ډول $\overline{A}$ عبارت د k پرموټېشن له 365 څخه ده چې لرو: $P(\overline{A})=(365,k)=\frac{365!}{(365-k)!}$

په دې ډول: $P(A)=1-P(\overline{A})=1-\frac{|\overline{A}|}{|\Omega|}=1-(365,k)=1-\frac{365!}{(365-k)!}\cdot\frac{1}{(365)^k}$

پوښتنې

وښیئ چې:

$$\binom{n}{0}-\binom{n}{1}+\cdots+(-1)^n\binom{n}{n}=0 \qquad (I)$$

$$\binom{n}{0}+\binom{n}{1}+\cdots+\binom{n}{n}=2^n \qquad (II)$$

(c) ketabton.com: The Digital Library

دوه جمله يي احتمال

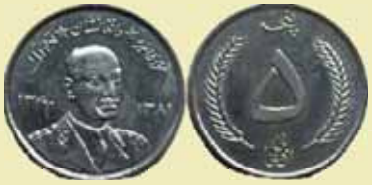

آیا کولای شو چې د هرې نمونه‌يي فضا پایلې په دوه ناڅاپي پیښو چې له یو بل سره هیڅ ګډ عنصر نه‌لري، ترتیب کړو.

موضوع د ستې د تیوري له مخې په یوه اختیاري نمونه‌يي فضا کې، دوه ناڅاپي پیښو ته چې اتحاد يې نمونه‌يي فضاوي په مثال کې يې تشریح کړي.

فعالیت

- د هغو تجربو څخه چې تر اوسه يې پیژنئ یا دونه وکړئ او یوه نمونه‌يي فضا د دوه اتفاقي یا ناڅاپي پیښو په ارایه چې ټوله نمونه‌يي فضا يې یوازې دوه غړي ولري.
- آیا هغه ناڅاپي تجربې چې نمونه‌يي فضاګانې يې له 2 څخه زیات غړي لري. کولای شو په داسې نمونه‌يي فضاګانو واړوو چې یوازې 2 غړي ولري؟ مثال راوړئ.
- په عمومي ډول څه ډول کولای شو چې یوه نمونه‌يي فضا چې ډیر غړي لري، په یوه داسې نمونه‌يي فضا چې 2 غړي لري، واړوو؟
- که چیرې د دا ډول فضاګانو د یو غړي د پیښې احتمال p وي، د بلې پیښې د احتمال قیمت به څو وي؟
- که چیرې تجربه n ځلې سرته ورسوو، او د k په شمیر له n ځلې ($0 \le k \le n$) وړل او نور يې بایلودل وي، د k ځلې بریالیتوب (P) په n ځلې تکرار کې پیدا کړئ؟

له پورتني فعالیت څخه لاندې پایله په لاس راځي:

پایله: د هرې ناڅاپي تجربې نمونه‌يي فضا کولای شو چې په داسې یوې نمونه‌وي فضا واړوو چې دوه غړي ولري.

- که چیرې د دا ډول نمونه‌وي فضا د یو غړي احتمال (P) وي، نو هرو مرو د بل حالت احتمال $1-p$ او بایلل دي.
- که چیرې دا ډول تجربې n ځلې تکرار شي، نو د k – ام ځلې وړل په n ځلې تکرار کې او د بایللو احتمال به $q=1-p$ سره دي، یعنې لرو چې:

$$\text{k، – ام ځلې وړل په n ځلې تکرار کې} = \binom{n}{k} p^k (1-p)^{n-k} \quad , \quad 0 \le k \le n$$

(c) ketabton.com: The Digital Library

لومړی مثال: پاملرنه وکړئ چې که چیرې په یوه تجربه کې د وړلو احتمال $\frac{1}{2}$، د بایللو احتمال هم مساوي په $\frac{1}{2}$ سره وي، په دې ډول ناڅاپي پیښو کې پورتنی اړیکه په لاندې ډول حسابېږي:

$$\binom{n}{k} p^k (1-p)^{n-k}$$

$$\binom{n}{k}.(\frac{1}{2})^k.(1-\frac{1}{2})^{n-k} = \binom{n}{k}.\left(\frac{1}{2}\right)^k.\left(\frac{1}{2}\right)^{n-k} = \frac{\binom{n}{k}}{2^n}$$

پورتنی پایله د یوې تجربې په n ځله تکرار کې چې له هغې جملې څخه k ځلې یې وړل وي، یوې دوه عنصره نمونه‌یي فضا ته وځیږئ؟

دویم مثال: په یو 5 اولاده فامیل کې، د دې احتمال چې له اولادونو څخه 2 تنه هلکان او پاتې نجونې وي، څو دی؟

حل: که چیرې د اولادونو د هلک او نجلی زیږېد برابر په پام کې ونیسو لرو چې:

څرنګه چې په دې مثال کې $p = \frac{1}{2}$ او $q = 1 - \frac{1}{2} = \frac{1}{2}$ سره دی، نو لیکلای شو:

$$= \frac{\binom{5}{2}}{2^5} = \frac{10}{2^5} = \frac{5}{16} = 0.3125 = 31.25\%$$ د دې احتمال چې دوه هلکان او درې نجونې وي.

دریم مثال: د رمل یوه دانه 6 ځلې غورځوو، د دې احتمال پیدا کړئ چې په 4 ځلې غورځیدو کې راغلي خالونه له دریو څخه لږ وي؟

حل: که چیرې له 3 څخه لږ راتلل حالت وړل په پام کې ونیسو؛ نو:

$$p = \frac{2}{6} = \frac{1}{3} = 0.3333 = 33.33\%$$

$$q = 1 - \frac{1}{3} = \frac{2}{3} = 0.6666 = 66.66\%$$

$$= \binom{6}{4}.\left(\frac{1}{3}\right)^4.\left(\frac{2}{3}\right)^2 = \frac{20}{243} = 0.0823 = 8.23\%$$ (د دې احتمال چې په 4 ځله غورځېدو کې له 6 ځلې څخه، خالونه له 3 څخه لږ وي)

(c) ketabton.com: The Digital Library

څلورم مثال: یوه فلزي سکه داسې جوړه شوې ده چې د خط راتلو احتمال یې مساوي په $\frac{1}{3}$ وي، که چیرې دغه سکه 4 ځلې وغورځول شي، د دې احتمال چې لږ تر لږه 3 ځلې شېر راشي، مطلوب دی.

حل: که چیرې د سکې د خط راتللو حالت ته وړل او احتمال یې p په پام کې ونیسو، نو د خط د نه راتللو یا شېر راتګ مساوي په $1-p$ سره دی؛ یعنې: $1-p=\frac{1}{3}p$

له دې څخه $p=\frac{3}{4}$ او $q=\frac{1}{4}$ په لاس راځي:

$$\left\langle \begin{array}{c}\text{د دې احتمال چې په 4 ځله غورځېدوکې}\\ \text{لږ تر لږه 3 ځله شېر راشي.}\end{array}\right\rangle = \binom{4}{3}\cdot\underbrace{\left(\frac{1}{4}\right)^3}_{\text{3ځلې شېر}}\cdot\left(\frac{3}{4}\right)+\underbrace{\left(\frac{4}{4}\right)}_{\text{1 ځل خط}}\cdot\underbrace{\left(\frac{1}{4}\right)^4}_{\text{4 ځلې شېر}}=\frac{3}{64}+\frac{1}{256}=\frac{13}{256}$$

پنځم مثال: یوه نورماله سکه څو ځلې وغورځوو چې لږ تر لږه د خط راتلو احتمال یې له 0.99 څخه ډېر وي؟

حل: داسې فرضوو چې سکه n ځلې غورځوو د دې احتمال چې لږتر لږه یو ځل سکه خط راشي مساوي ده په:

(د هر n ځلې شیر راتګ احتمال) $-1=$ دی، لږ تر لږه یو ځل خط راتلو احتمال

$$=1-\binom{n}{n}\cdot\frac{1}{2^n}=1-\frac{1}{2^n}$$

په دې ډول ددې شرط $1-\frac{1}{2^n}>0.99$ یا $\frac{1}{2^n}<0.01$ سره دی چې $2^n>100$ یا $n\geq 7$ سره کېږي.

په دې ډول باید سکه 7 ځلې وغورځوو چې لږتر لږه یو ځل خط راشي، احتمال به یې له 0.99 څخه لوي وي.

(c) ketabton.com: The Digital Library

پوښتنې

یوه سکه څو ځله غورځوو، د دې احتمال پیداکړي چې:

(i): په 4 ځله غورځیدو کې، 2 ځلې خط راشي.

(ii): په 6 ځله غورځیدلي، 3 ځلې خط راشي

(iii): په 8 ځله غور ځیدو کې، 4 ځلې خط راشي.

(iv): فکر وکړئ چې که سکه 2n ځلې وغورځول شي او n ځلې خط راشي، د n په ډېریدو، د p بدلون په څه ډول دي؟

(c) ketabton.com: The Digital Library

د څپرکي مهم ټکي

فکټوریـــل: د هــر طبیعــي n عــدد لپــاره د $n \cdot \ldots \cdot 3 \cdot 2 \cdot 1$ د ضــرب حاصــل پــه لنــډ ډول پــه n!(n فکټوریل) ښودل کېږي، د تعریف له مخې $0! = 1$ سره دی.

پرموټیشن یا ترتیب: د n غړو ترتیب په p_n ښودل کېږي که چیرې:

- په ترتیب کې تکرار مجاز او ممکن نه وي: $P_n = n!$

خو که چیرې تکرار مجاز وي، د ترتیبونو شمېر مساوي په P_k^n سره ده او داسې معنا ورکوي چې k ځلې په n ځلې ترتیبونو کې تکرار وجود لري. چې د پورتني حالت په پام کې نیولو سره ټول حالتونه مساوي دی په:

$$P_k^n = \frac{n!}{k!} \quad , \quad k \le n$$

$\binom{n}{k}$, د n د k **له پاسه**: د n, $\binom{n}{k}$ له پاسه، د بینوم هغه ضریبونه دي چې k د بینوم د توان په ټاکلو سره، د ضریبونو لپاره داسې صورت نیسي:

$$\binom{n}{k} = \frac{n!}{k!(n-k)!} \text{ ، } n,k \in IN \text{ ، } 0 \le k \le n$$

- له n شیانو څخه د r شیانو ترکیبونه په:

$$C_r^n = \binom{n}{r} = \frac{n!}{r!(n-r)!} \quad , \quad r \le n$$

وریشن یا تبدیلونه: په ترتیبونو کې چې پر له پسې ترتیب د k انتخابي غړو له n غړو څخه مطلوب وي، په نامه دی، n په k بدیلونو یاد او لیکو:

$$V_k^n = k! \cdot C_k^n = k! \frac{n!}{k!(n-k)!} = \frac{n!}{(n-k)!}$$

$$V_k^n = \frac{n!}{(n-k)!}$$

دبینوم قضیه: د $(a+b)^n$ دو جملهیي انکشاف عبارت دی له:

$$(a+b)^n = \sum_{k=0}^{n} \binom{n}{k} \cdot a^k \cdot b^{n-k}$$

د یوې تجربې په n ځلې تکرار کې، چې هر حالت یې p او د $q = 1 - p$ احتمال لري.

د k – ام ځلې وړلو یعنې p له n ځلې څخه او نور پاتې حالتونه چې بایلول ګڼل کېږي؛ یعنې $q = 1 - p$ سره دي اوصورت نیسي:

$$\left\langle \begin{array}{c} \text{د k ځلې وړلو د احتمال قیمت د تجربې} \\ \text{د n ځلې په پای کې} \end{array} \right\rangle = \binom{n}{k} \cdot p^k \cdot (1-p)^{n-k} \text{ ، } 0 \le k \le n$$

(c) ketabton.com: The Digital Library

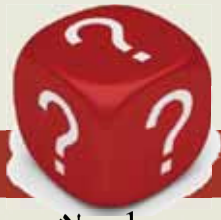

د څپرکي پوښتنې

1- د لاندې عددونو سټ په پام کې ونیسئ:

$$S=\{0,1,2,3,4,5,6\}$$

(i): په څو ډوله کولای شو له پاسنیو عددونو څخه 3 رقمي عددونه جوړ کړو.

(ii): ټول 3 رقمي جفت عددونه به څو وي؟

2- په څو ډوله 6 تنه زده‌کوونکي په یوه کتار کې څنګ په څنګ دریدلي شي؟

3- په څو ډوله ابوبکر، زبیر، یاسر، هنزله او خبیب کولای شي، په یو کتار کې خوا په خوا د یو یادګاري تصویر د اخېستلو لپاره ودریږي؟

4- په څو ډولونو کولای شو چې 9 تنه په درې 3 ګروپونو ووېشو؟

5- د پاسکال د مثلث له مخې د $(a+b)^7$ انکشاف په لاس راوړئ؟

(c) ketabton.com: The Digital Library

Get more e-books from www.ketabton.com
Ketabton.com: The Digital Library